Этапы решения задач на части

Найти:

1)Сколько всего частей

2)Сколько приходится на 1 часть.

3)Ответить на вопрос

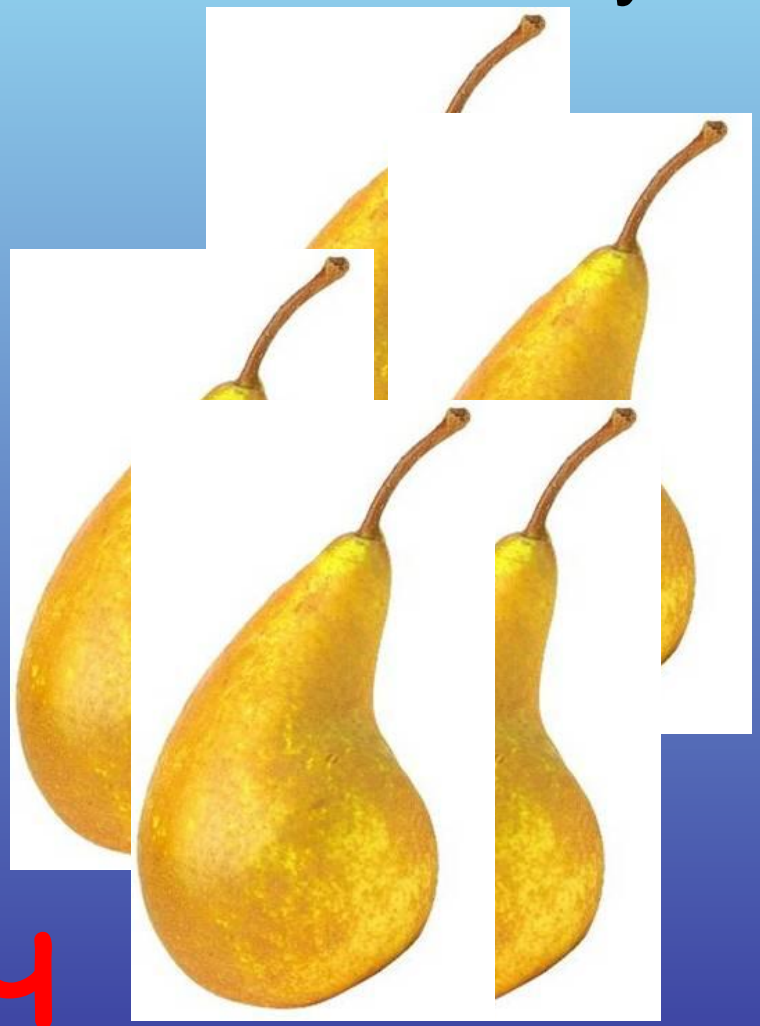

В магазине купили 16 кг фруктов. Найдите в отдельности сколько купили яблок и груш?

5ч

3ч

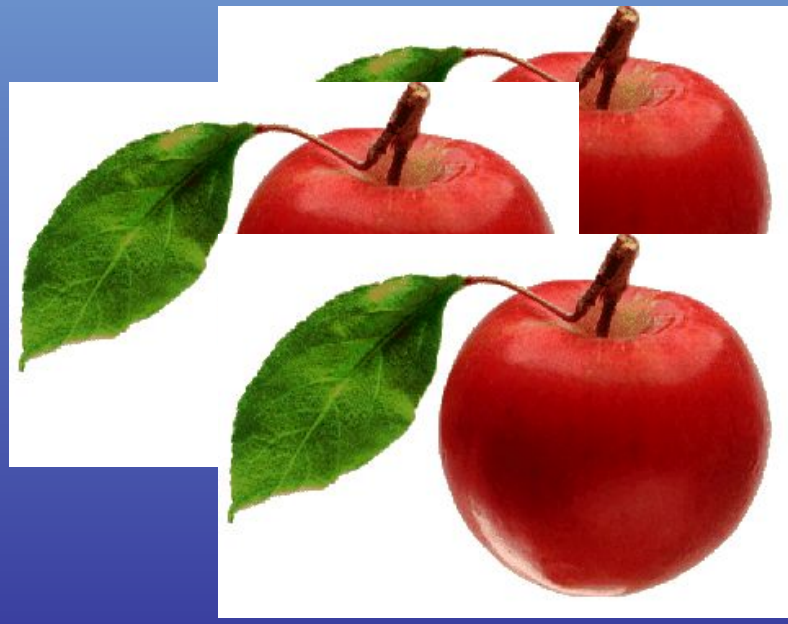

Для того, чтобы сварить варенье надо взять 1200 г клубники, 5 частей малины и 3 части вишни. Сколько всего надо ягод?

5ч

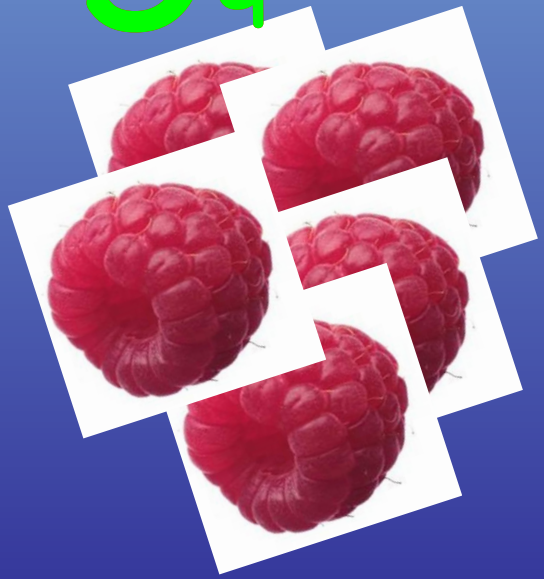

6ч

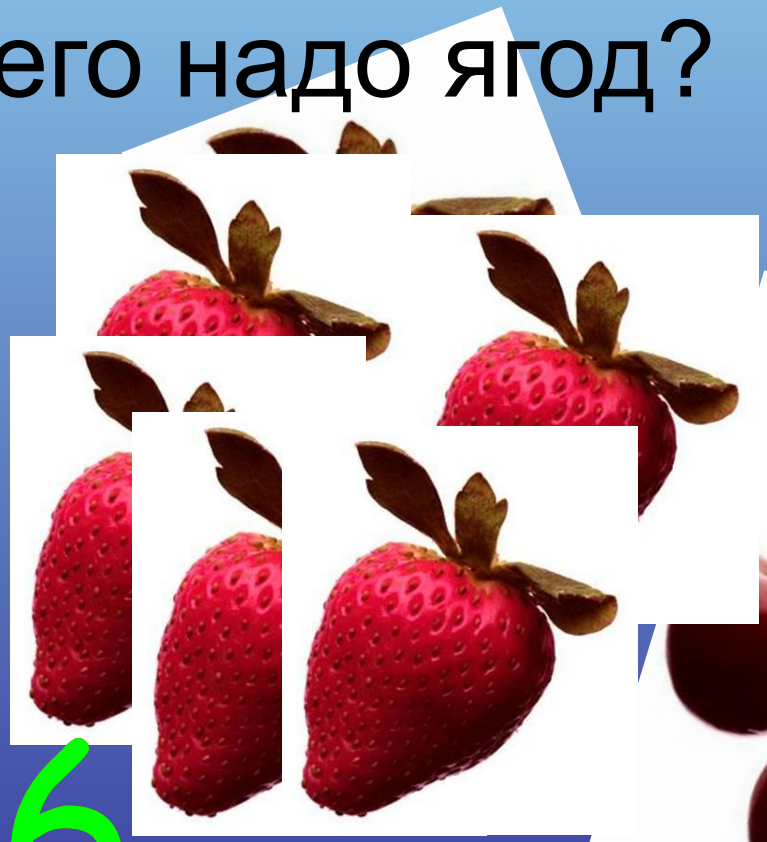

3ч

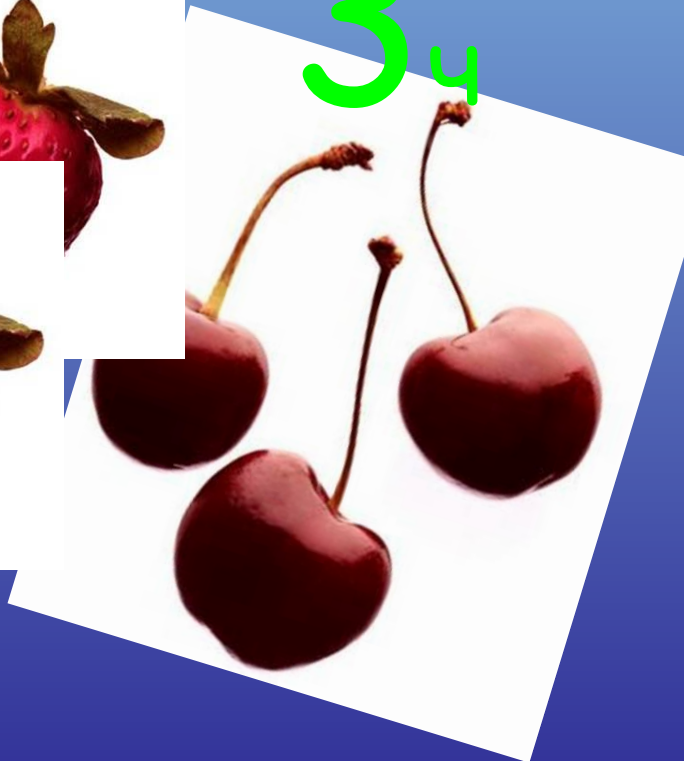