МАТЕМАТИЧЕСКИЕ ЗАГАДКИ И ЗАДАЧИ

Ученицы 6 а класса
Сафонкиной Анастасии

Представь, что ты машинист и ведешь поезд. В нем 16 вагонов: 2 вагона с дровами, 3 – с нефтью, остальные с углем. Сколько лет машинисту?

Я сегодня рано встала
Кукол всех своих считала
Три матрёшки на окошке
Две Маринки на перинки
Пупсик с Катей буратино
И петрушка в колпачке
Я считала я трудилась но потом
со счёта сбилась
Помогите мне опять
Кукол всех считать

Две дочери, две матери, да бабушка с внучкой. Сколько всех?

- 22 совы скучали
- На больших сухих суках
- 22 совы мечтали
- О 7 больших мышах
- О мышах довольно юрких
- в аккуратных серых шкурках
- Слюнки капали с усов
- У огромных серых сов
- Сколько было сов

У кошки Мурки родились щенята: один черненький и два беленьких. Сколько щенят у Мурки?

- Как можно одним мешком пшеницы, смолов её, наполнить два таких же мешка?

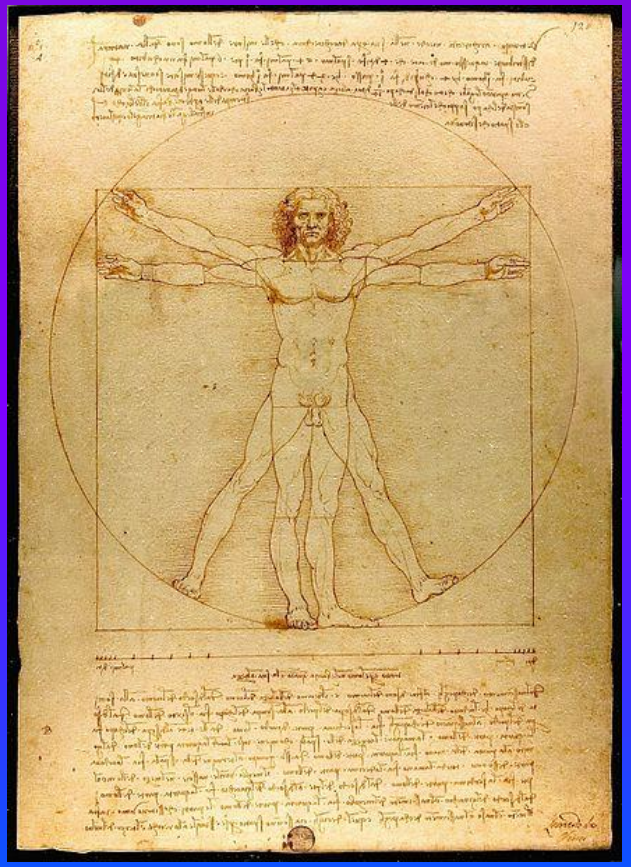

- В семье 5 сыновей и у каждого есть сестра. Сколько детей в этой семье?

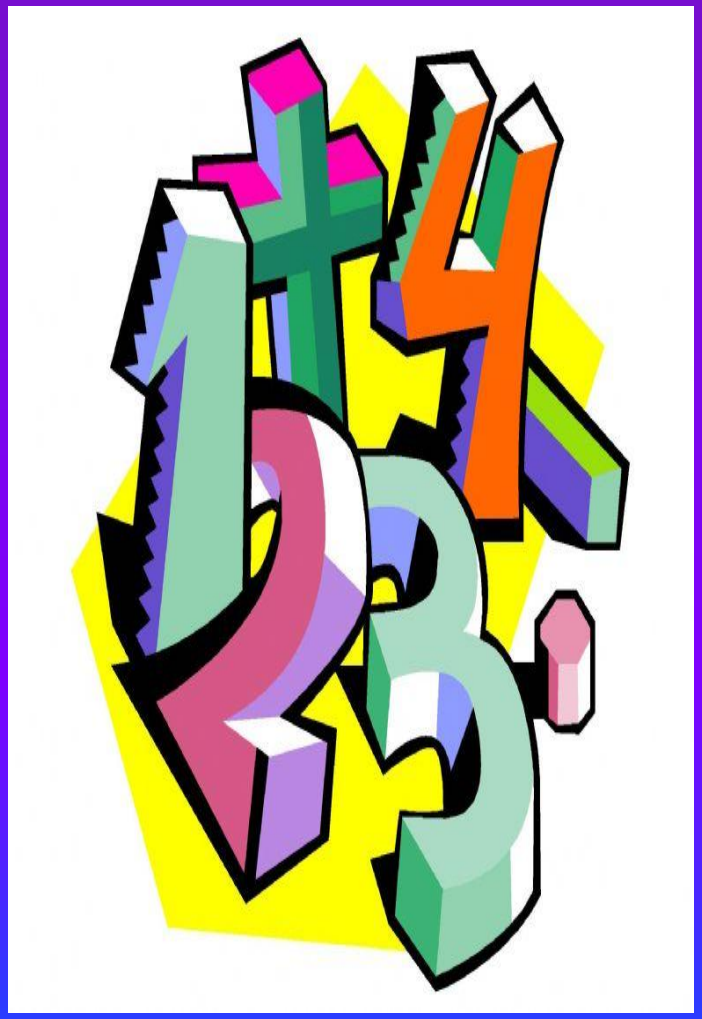

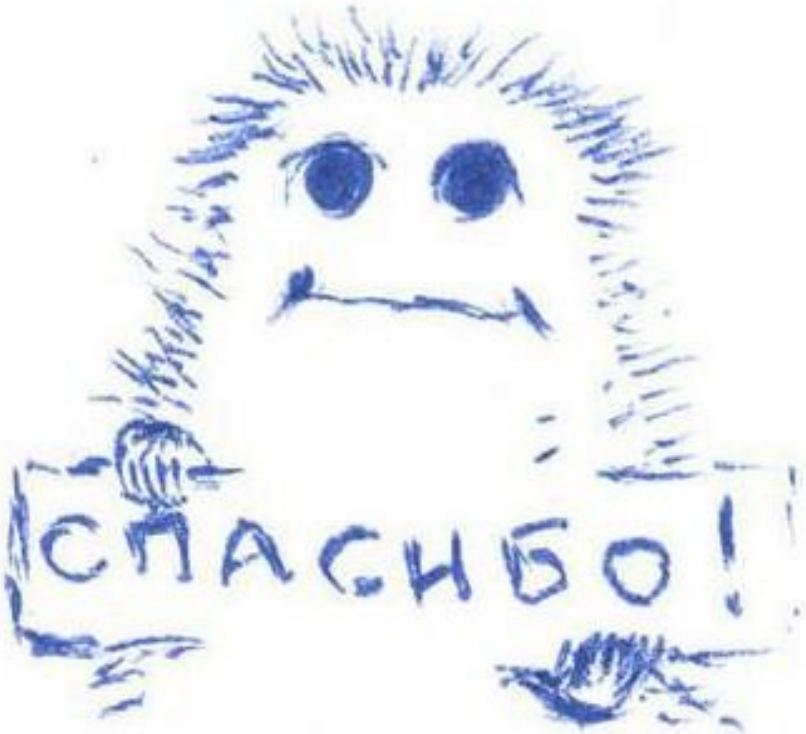

- Какие часы два раза в сутки показывают верное время?

СПАСИБО!