Тест по теме «Движения»

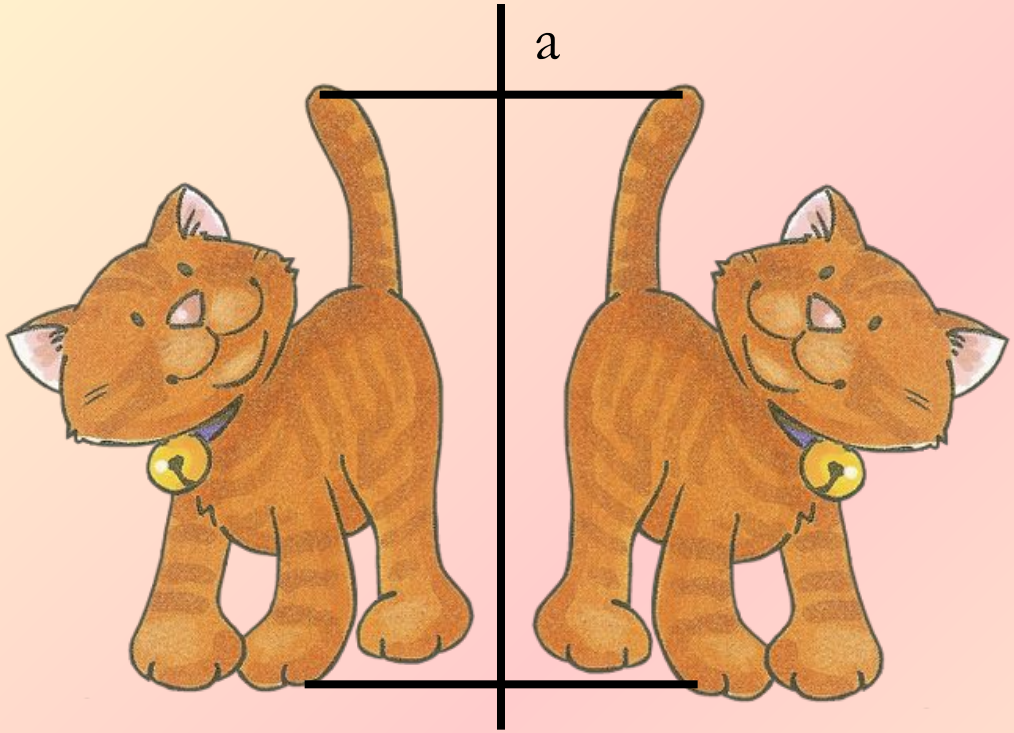

- Попова О.А.
- моу Ромненская сош

№1.

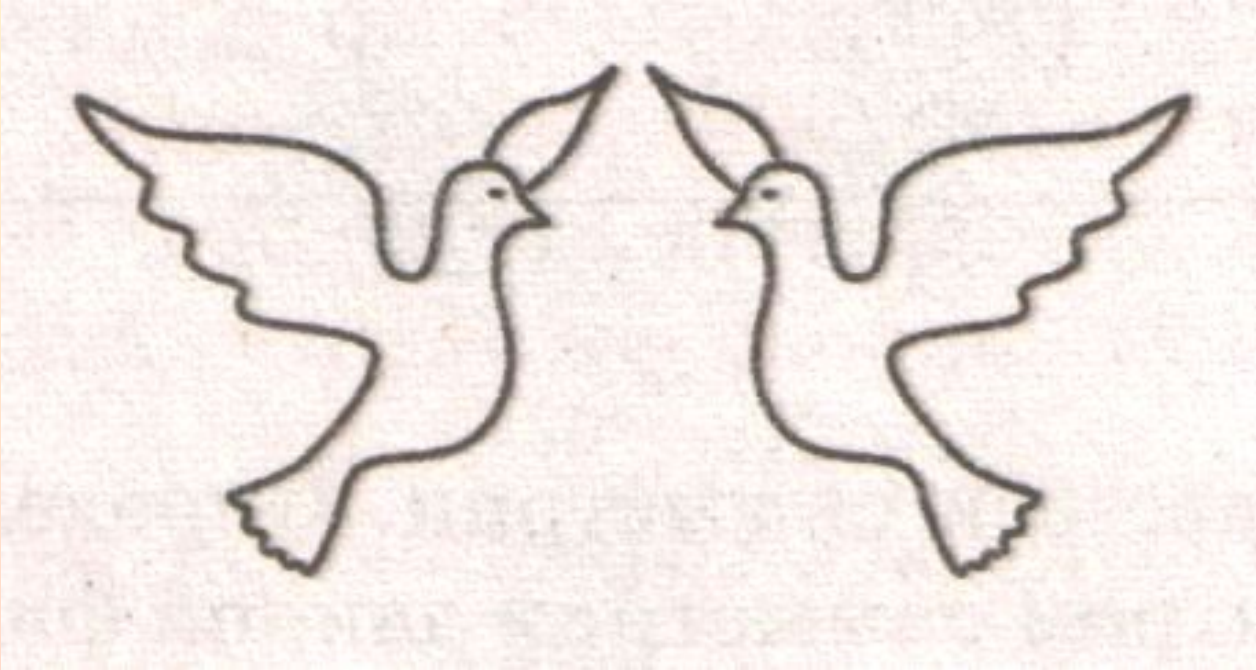

По рисунку определите вид движения.

Ответ: а) центральная симметрия;

б) поворот; в) осевая симметрия;

г) параллельный перенос.

- №2.

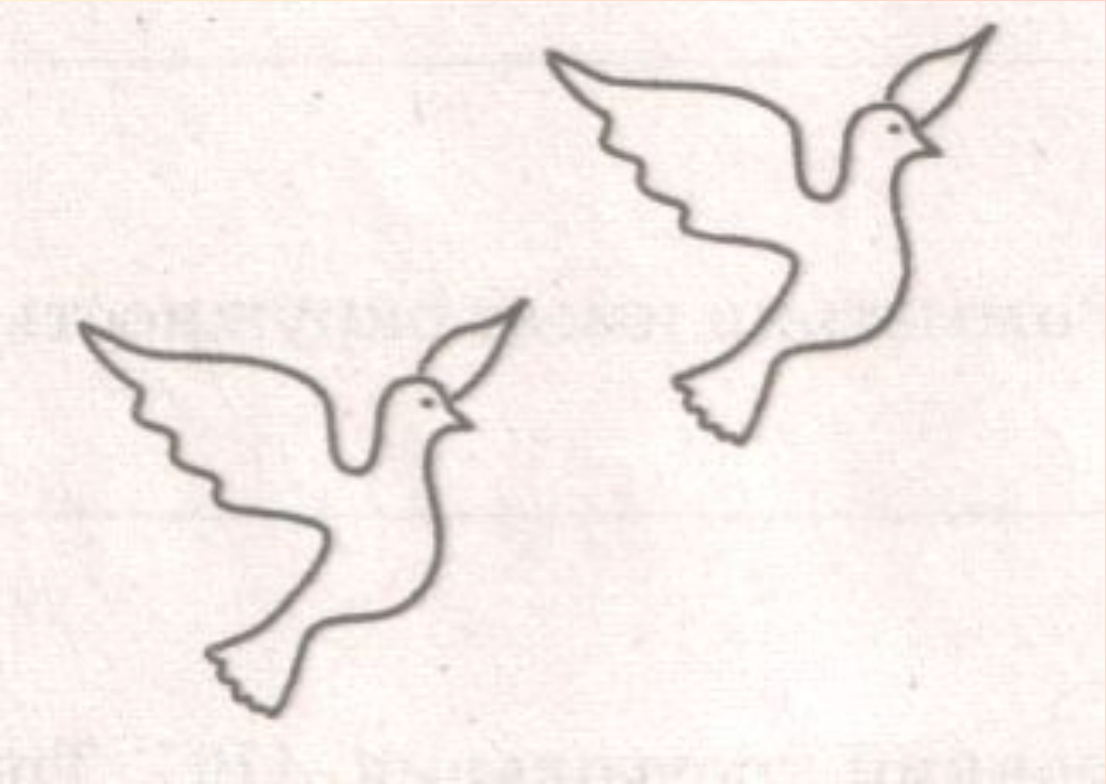

Определите по рисунку вид движения.

Ответ: а) центральная симметрия;
б) поворот; в) осевая симметрия;
г) параллельный перенос.

№3.

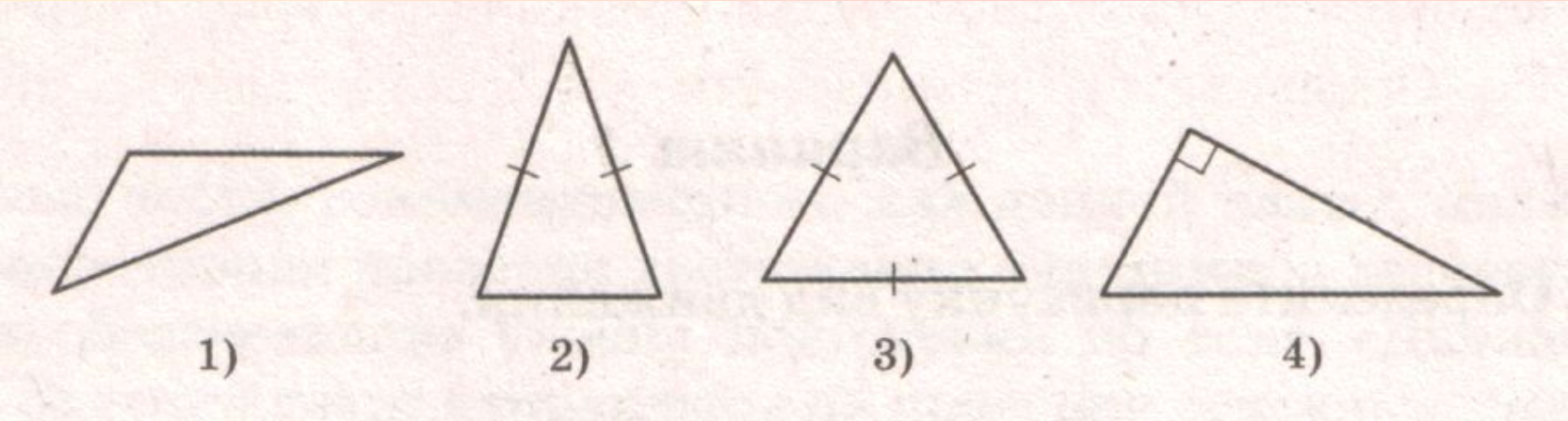

Какие из приведенных ниже треугольников имеют оси симметрии?

Ответы: а) 1 и 2; б) 2 и 3; в) 3 и 4; г) 1 и 4.

№4.

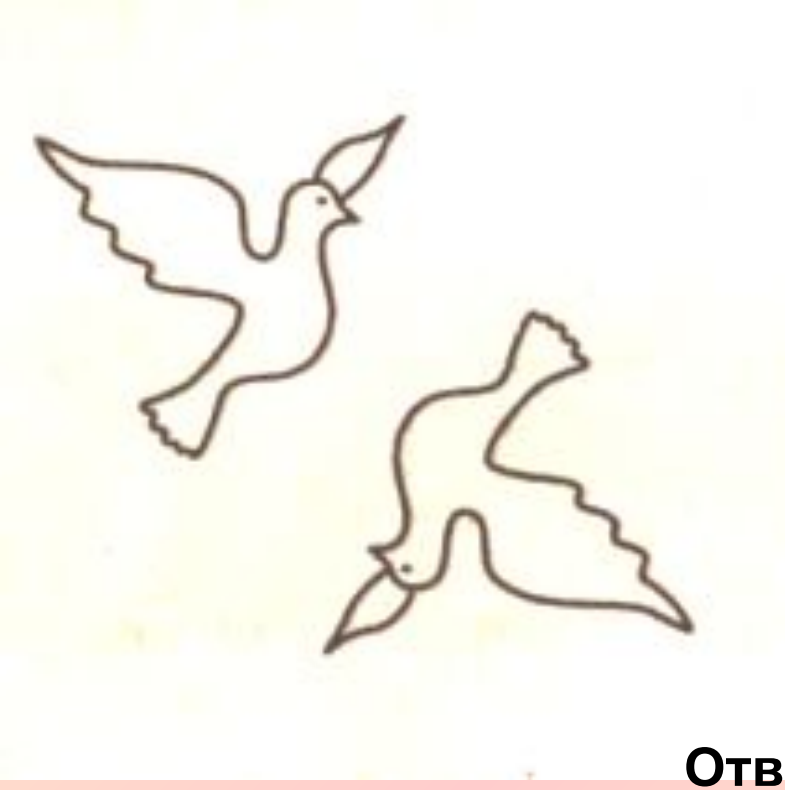

Определите по рисунку вид движения.

Ответ: а) центральная симметрия; б) поворот; в) осевая симметрия; г) параллельный перенос.

№5

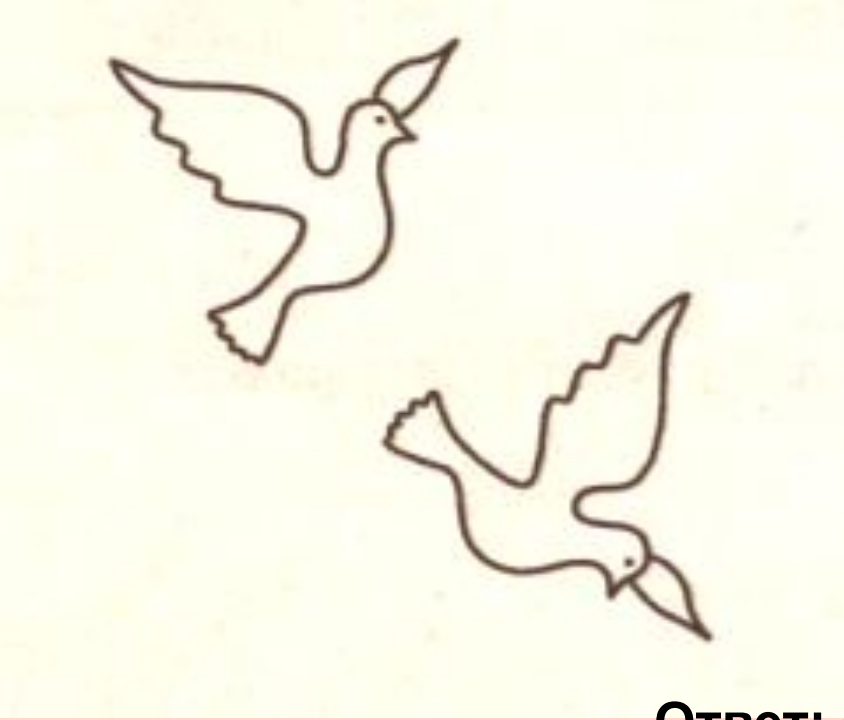

Определите по рисунку вид движения.

Ответ: а) центральная симметрия;
б) поворот; в) осевая симметрия;
г) параллельный перенос.

- №6. Определите, имеет ли центр симметрии правильный шестиугольник.

а) да; б) нет.

ответы: 1) в; 2) г; 3) б; 4) а; 5) б; 6) а.