Логические задачи

1 класс

Задача 1

Кто выше из детей:Аня выше Славы; Катя ниже Славы?

- **Аня**
- **Слава**
- **Катя**

Неправильно!

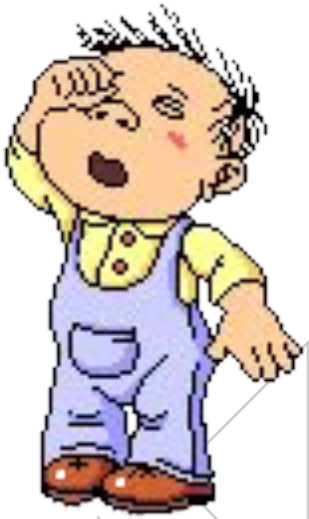

Вернуться!

Правильно!

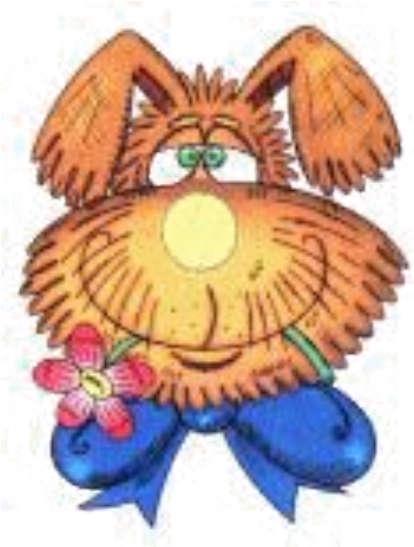

Дальше!

Задача **2**

Кто умнее всех: черепашка умнее слона; обезьяна умнее черепашки?

- **Черепашка**
- **Слон**
- **Обезьяна**

Правильно!

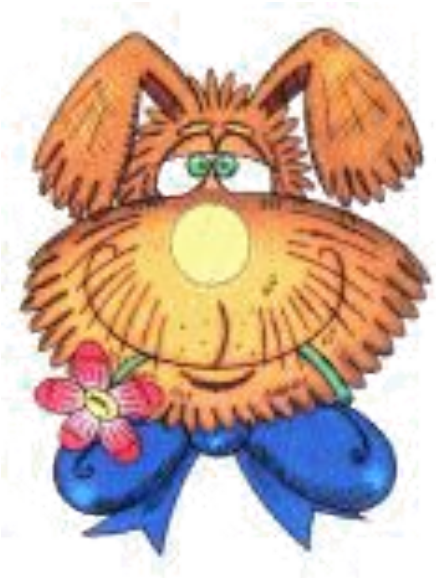

Дальше!

Неправильно!

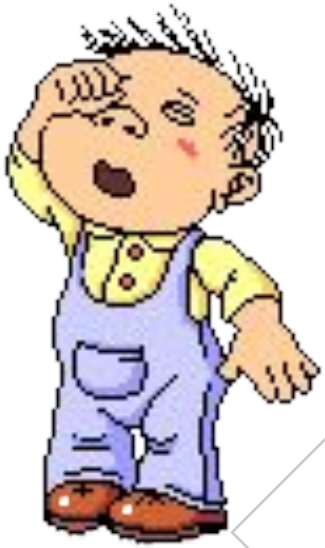

Вернуться!

Задача 3

Какая из девочек самая быстрая: Ира медлительнее Маши; Маша медлительнее Оли?

- **Ира**
- **Маша**
- **Оля**

Неправильно!

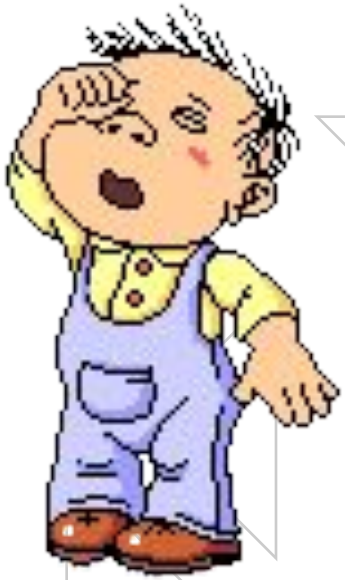

Вернуться!

Правильно!

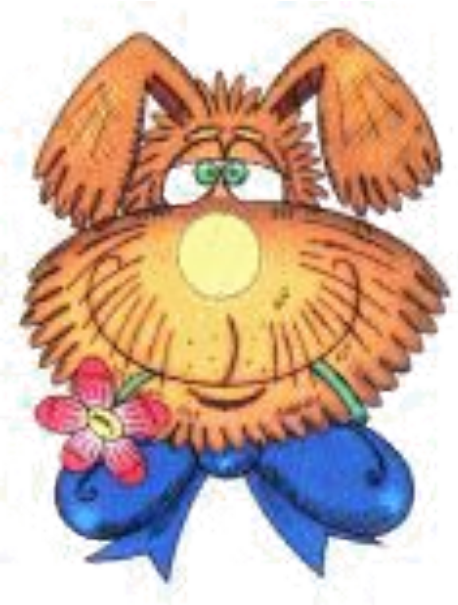

Дальше!

Задача 4

Задача 4

Открыток больше, чем марок.

Открыток больше, чем марок.

Марок больше, чем значков.

Марок больше, чем значков.

Чего больше?

Чего больше?

- Открыток
- Марок
- Значков

Правильно!

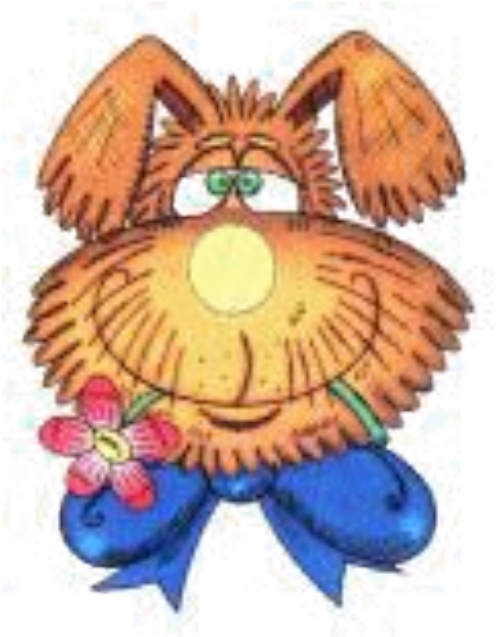

Дальше!

Неправильно!

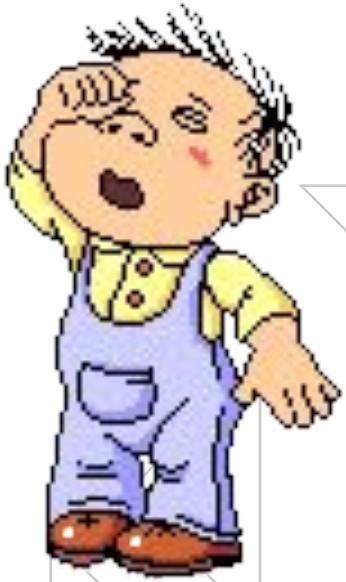

Вернуться!

Задача 5

Школьники сделали к Новому году пять гирлянд. Эти гирлянды нужно соединить вместе. В скольких местах нужно соединить (склеить) гирлянды, что бы получилась одна большая гирлянда?

- в 3
- в 4
- в 5

Неправильно!

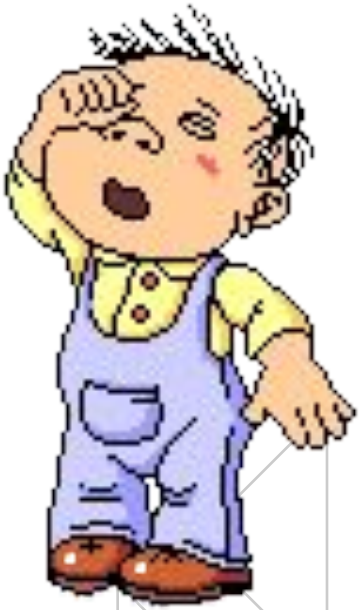

Вернуться!

Правильно!

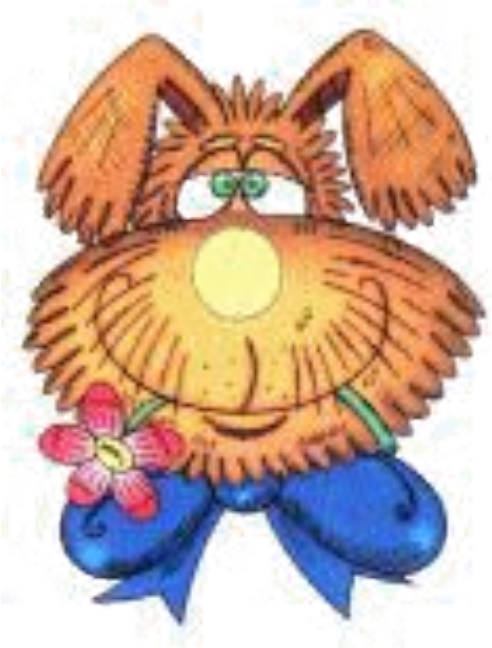

Дальше!

Молодец!

Ты справился с тестом!