«ЭКЗАМЕН ВЕЛОСИПЕДИСТА»

(тестовые задания)

Задание:

прочитайте вопрос, выберите ОДИН вариант ответа

Вопрос 1

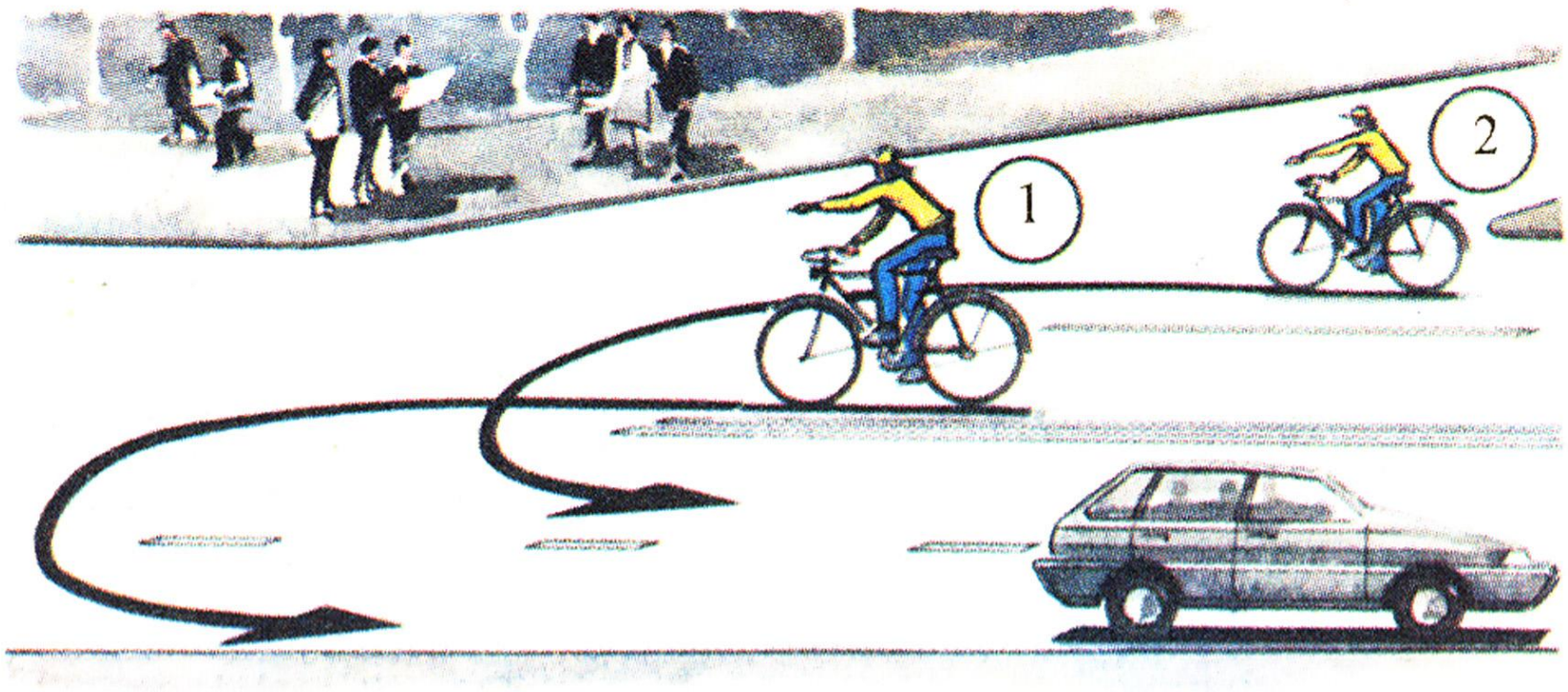

Кто из велосипедистов нарушил правила дорожного движения для велосипедистов?

1. Второй.
2. Первый.
3. Оба велосипедиста нарушили правила.

Вопрос 2

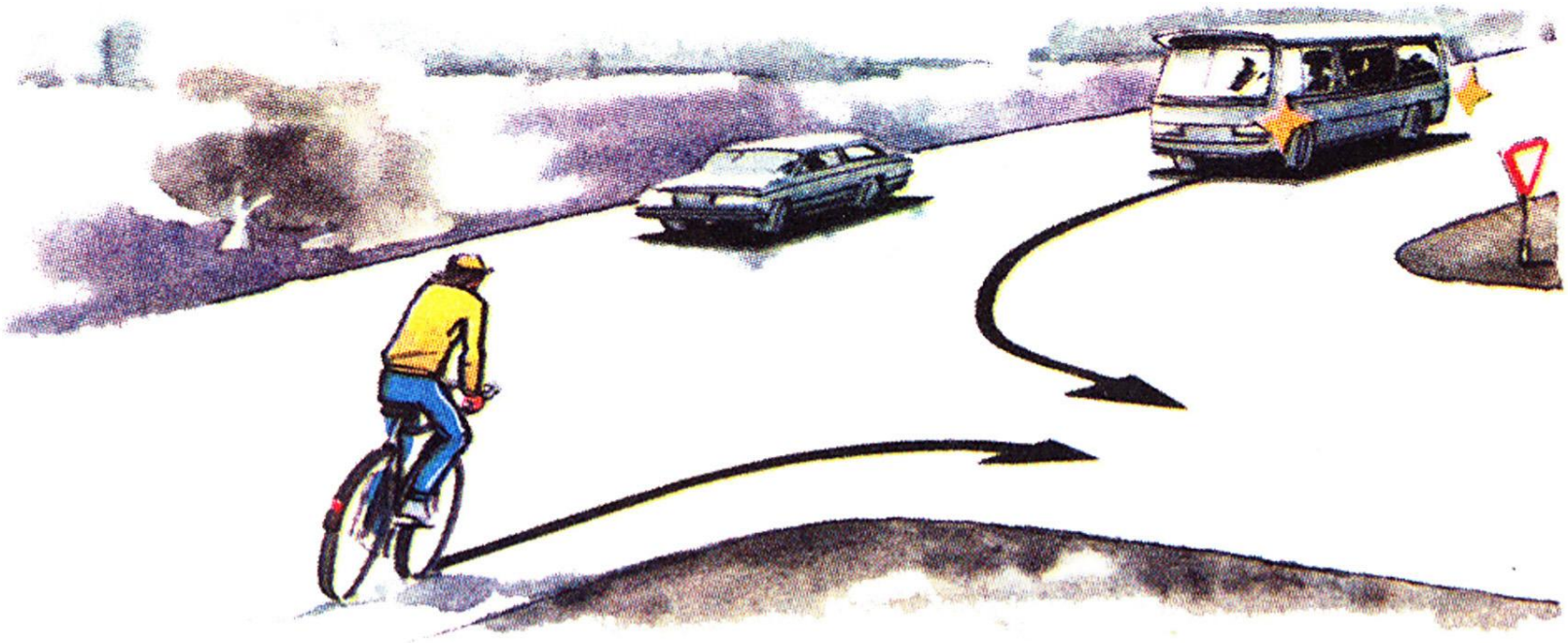

Кто из участников дорожного движения проедет перекресток первым?

1. Водитель автобуса.
2. Водитель велосипеда.

Вопрос 3

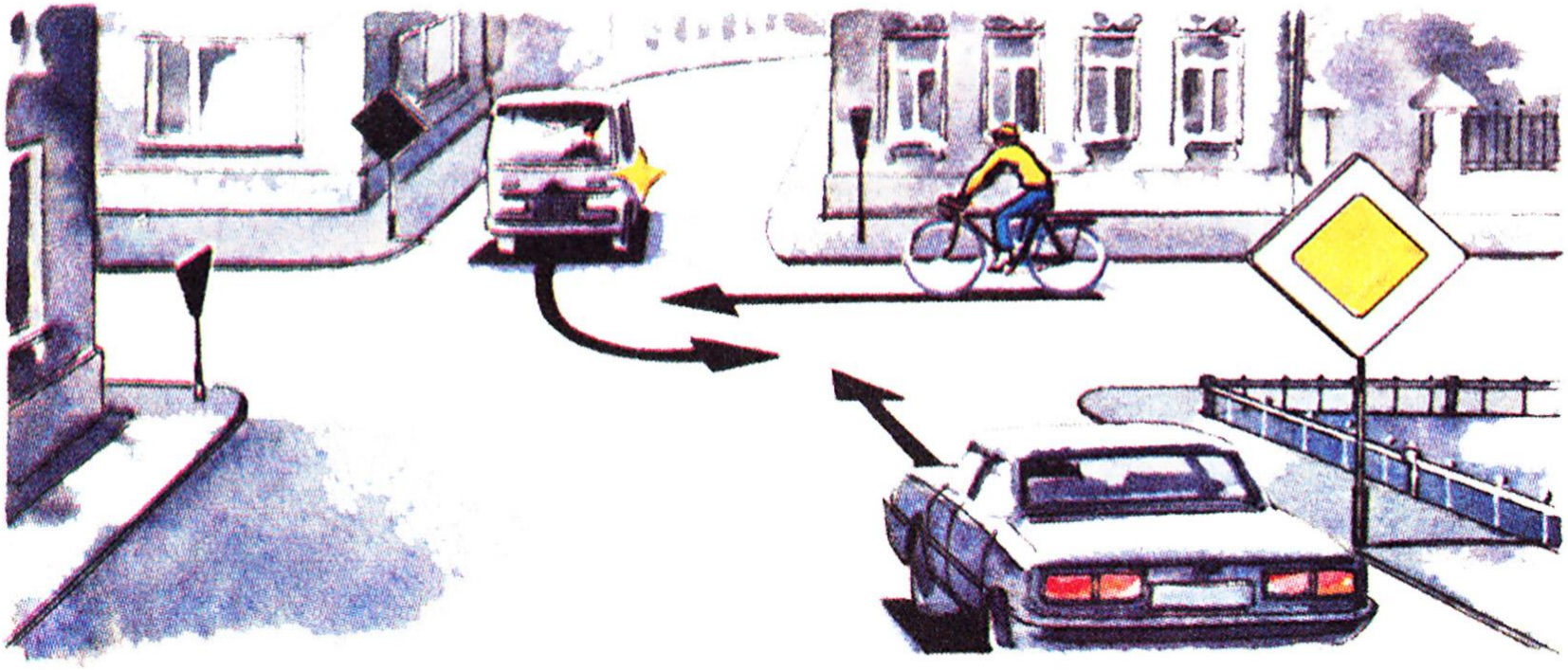

В какой последовательности транспортные средства проедут перекресток?

1. Легковой автомобиль, автобус, велосипед.
2. Автобус, велосипед, легковой автомобиль.
3. Автобус, легковой автомобиль, велосипед.

Вопрос 4

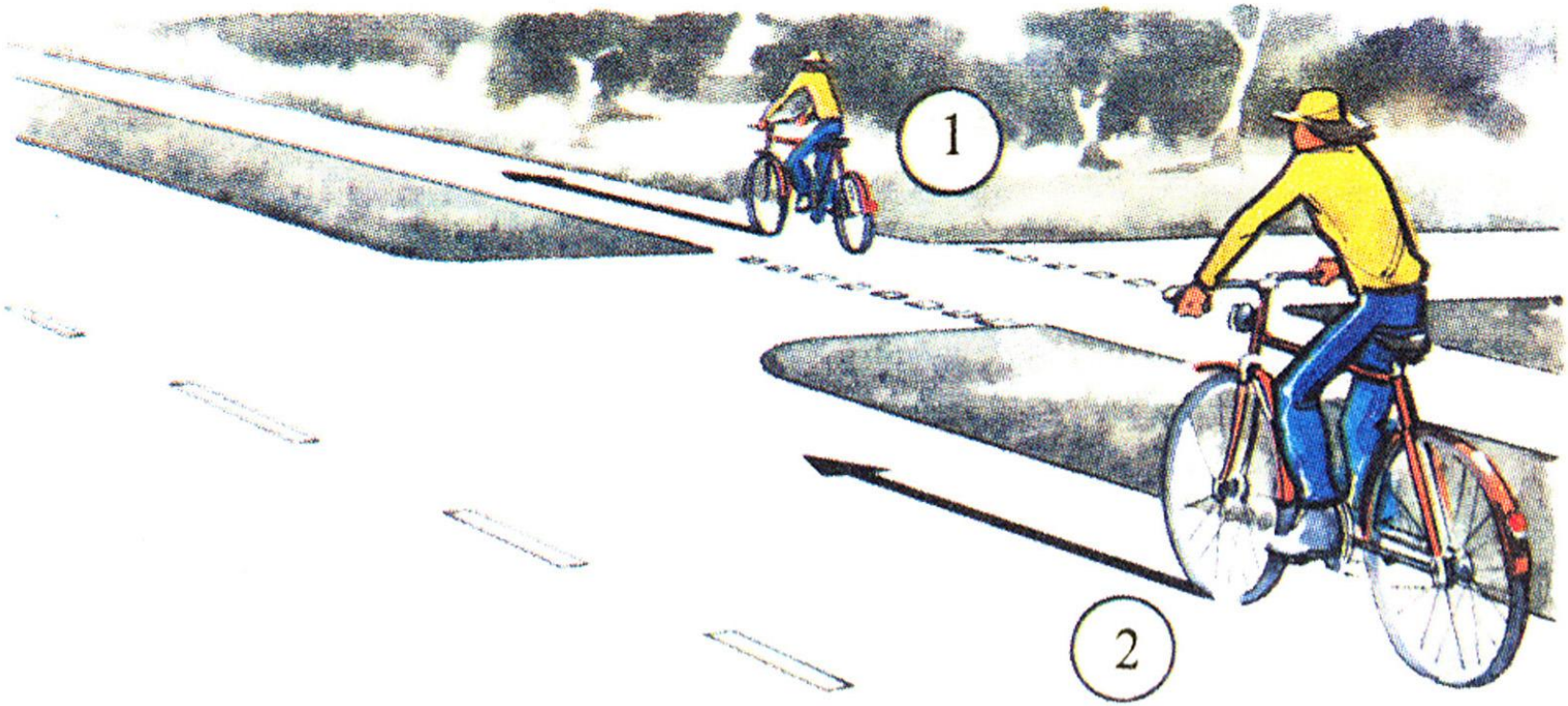

Кто из велосипедистов нарушил требования Правил дорожного движения?

1. Первый.
2. Второй.
3. Оба велосипедиста нарушили Правила.

Вопрос 5

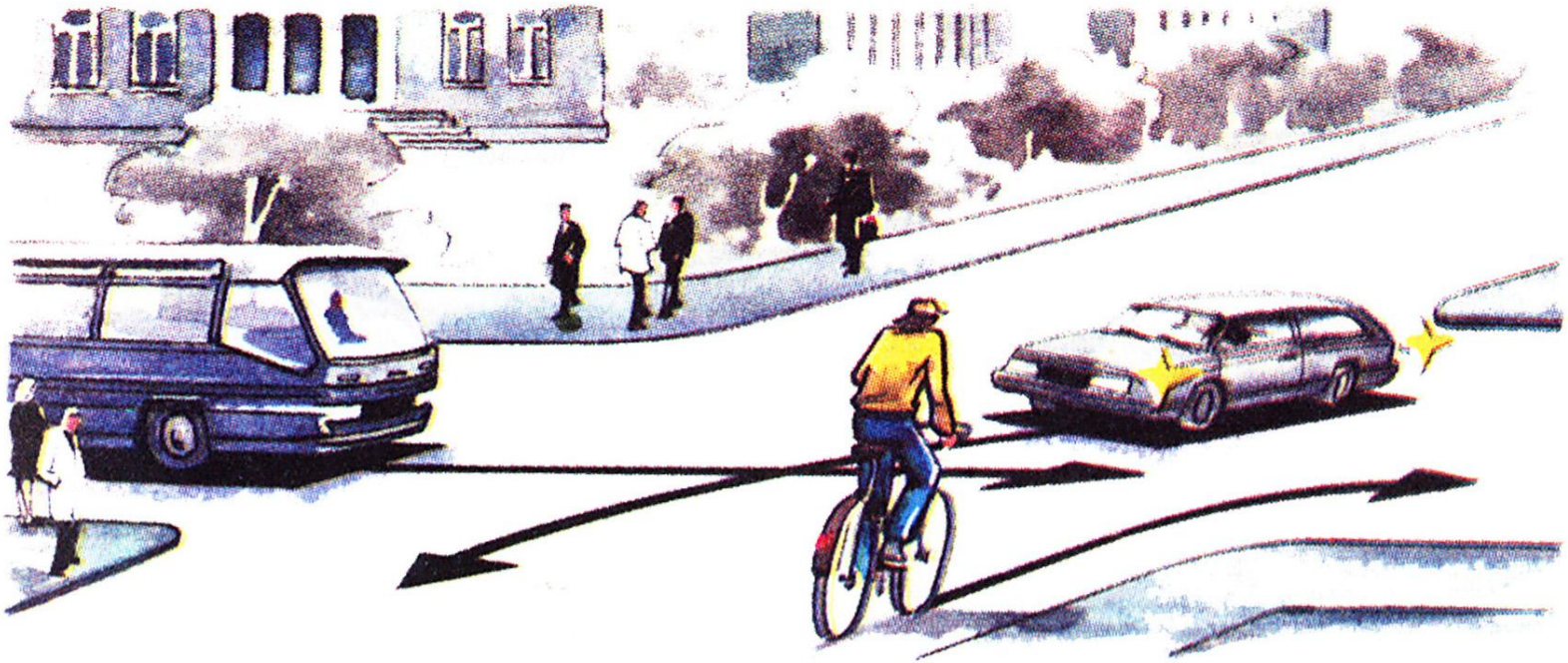

В какой последовательности транспортные средства проедут перекресток?

1. Автобус, легковой автомобиль, велосипед.
2. Велосипед, автобус, легковой автомобиль.
3. Легковой автомобиль, велосипед, автобус.

Вопрос 6

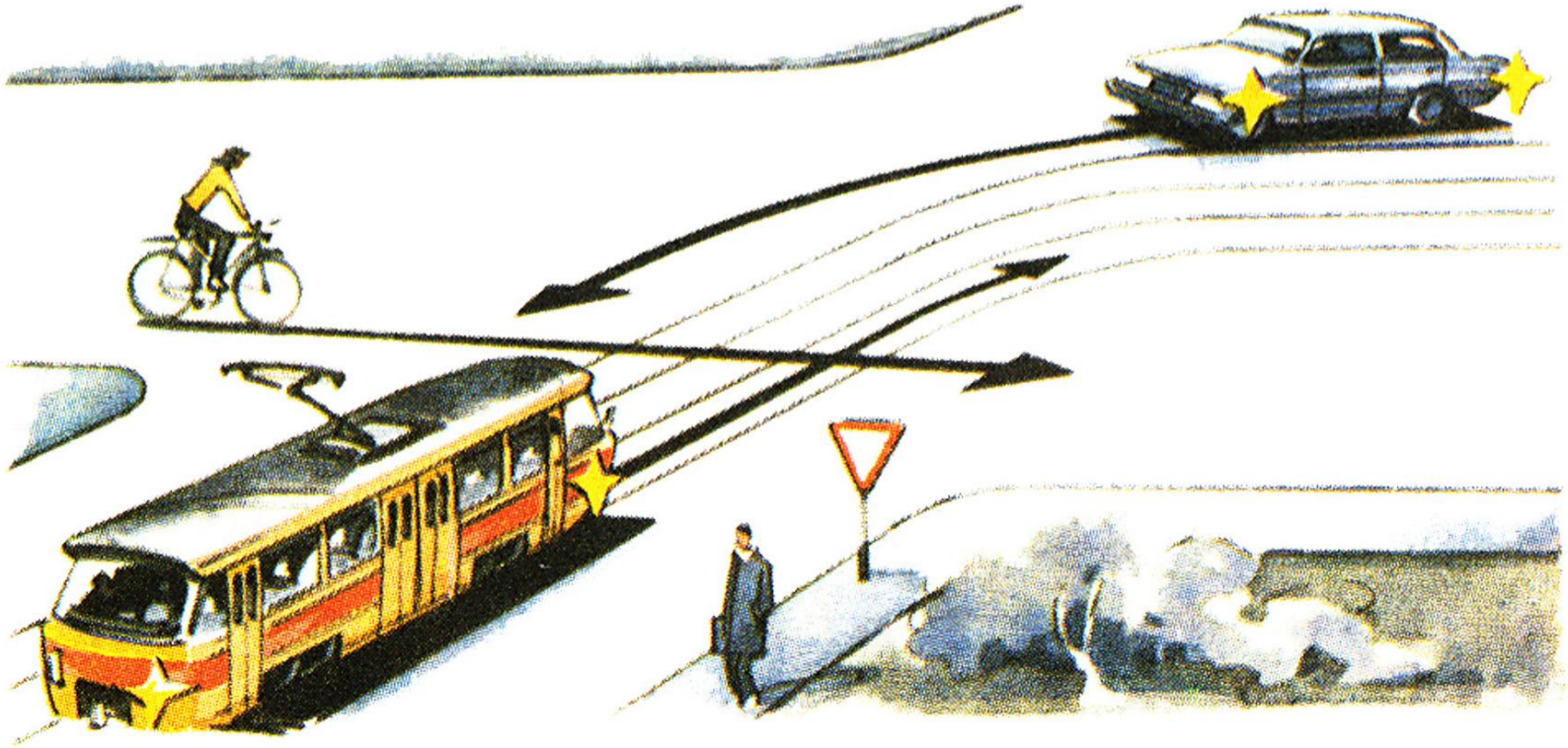

В каком порядке должны проехать перекресток транспортные средства?

1. Велосипед, автомобиль, трамвай.
2. Автомобиль, трамвай, велосипед.

Вопрос 7

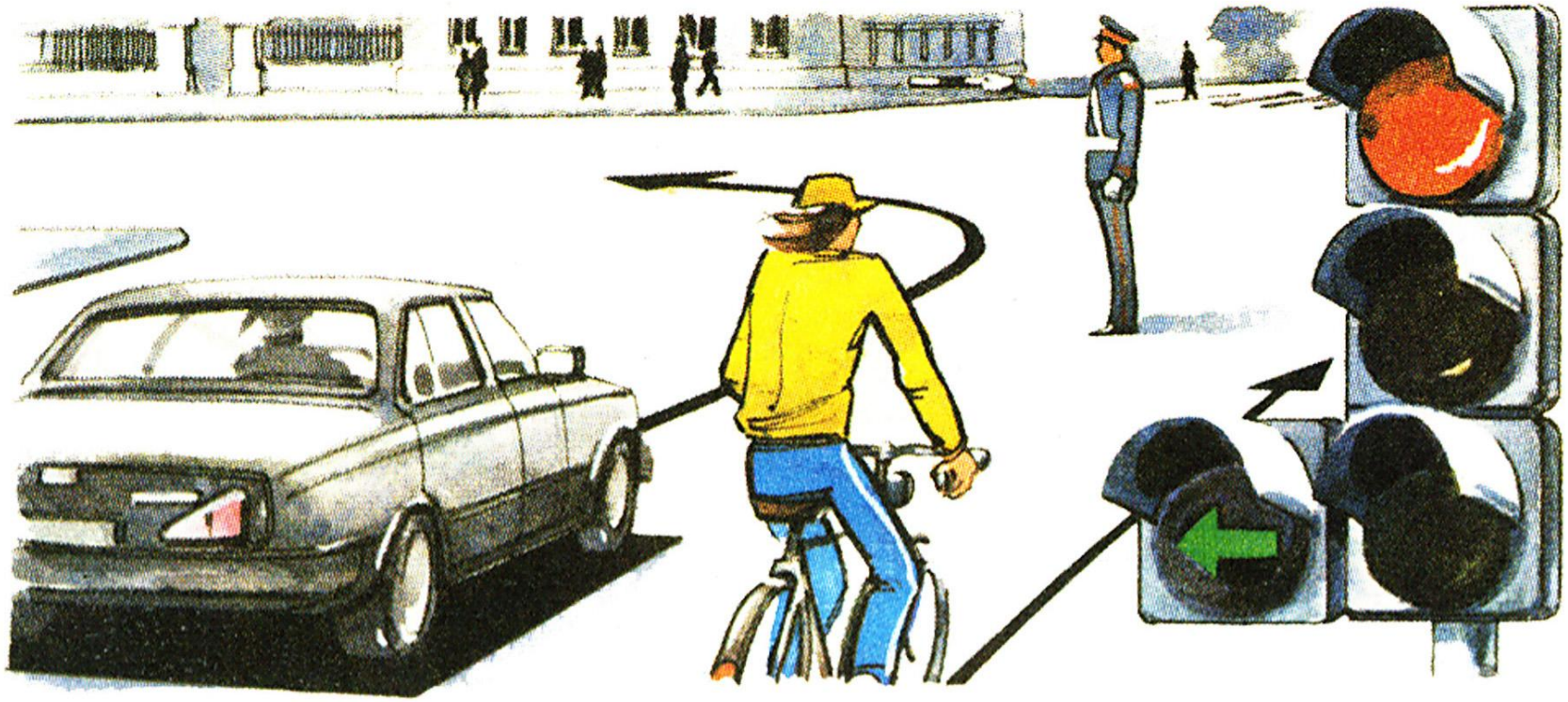

В каком направлении разрешено движение велосипедисту?

1. Налево.
2. Прямо и направо.
3. Движение запрещено.

Вопрос 8

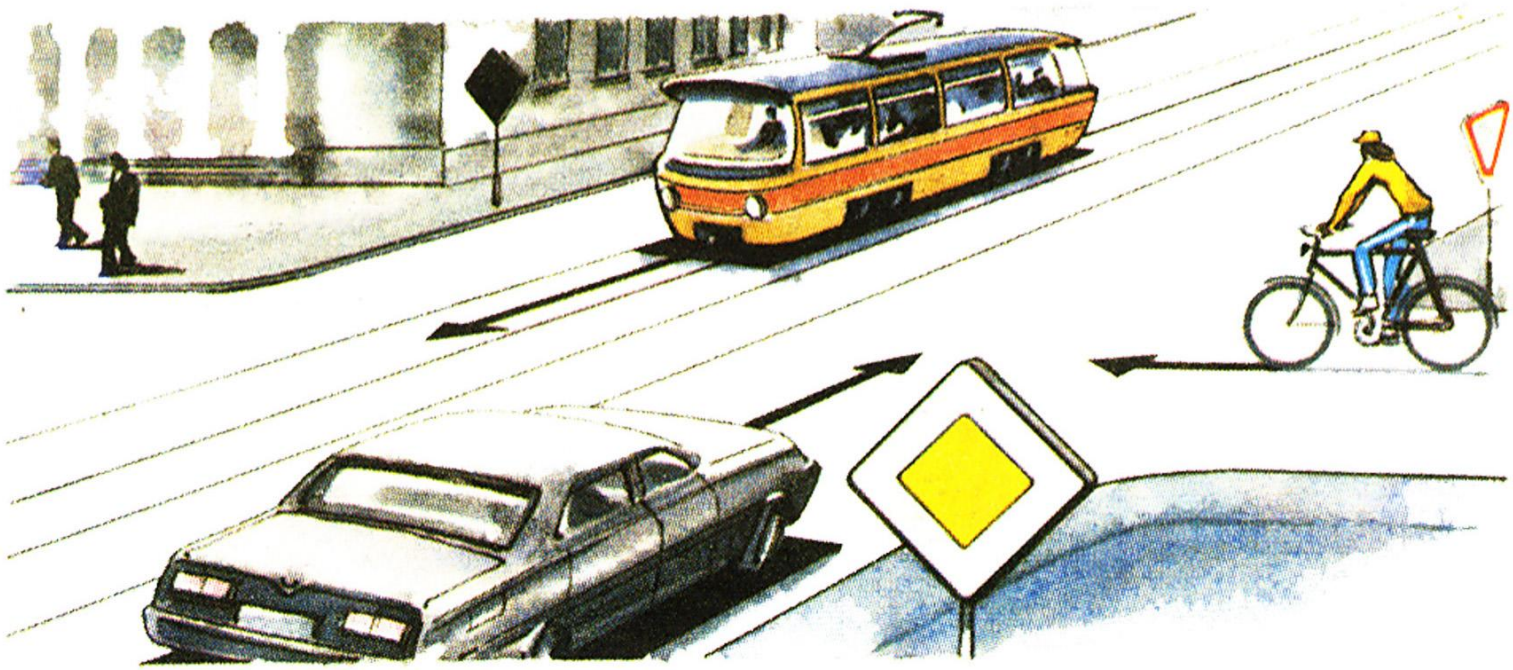

В какой последовательности транспортные средства проедут перекресток?

1. Велосипедист, трамвай, легковой автомобиль.
2. Легковой автомобиль и трамвай проедут одновременно, так как у них равные преимущества, затем велосипедист.

Вопрос 9

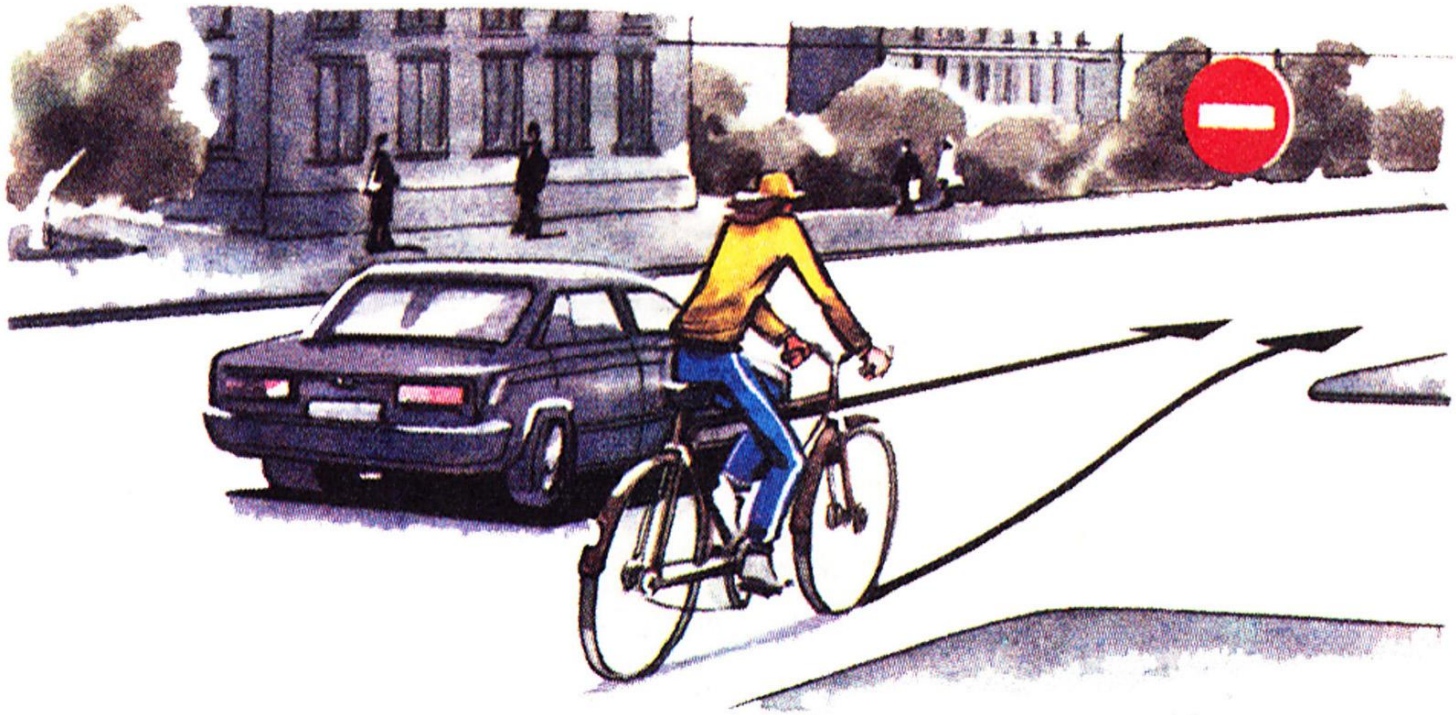

Кто из участников движения имеет право двигаться в указанном направлении?

1. Никто.
2. Только водитель автомобиля.

Вопрос 10

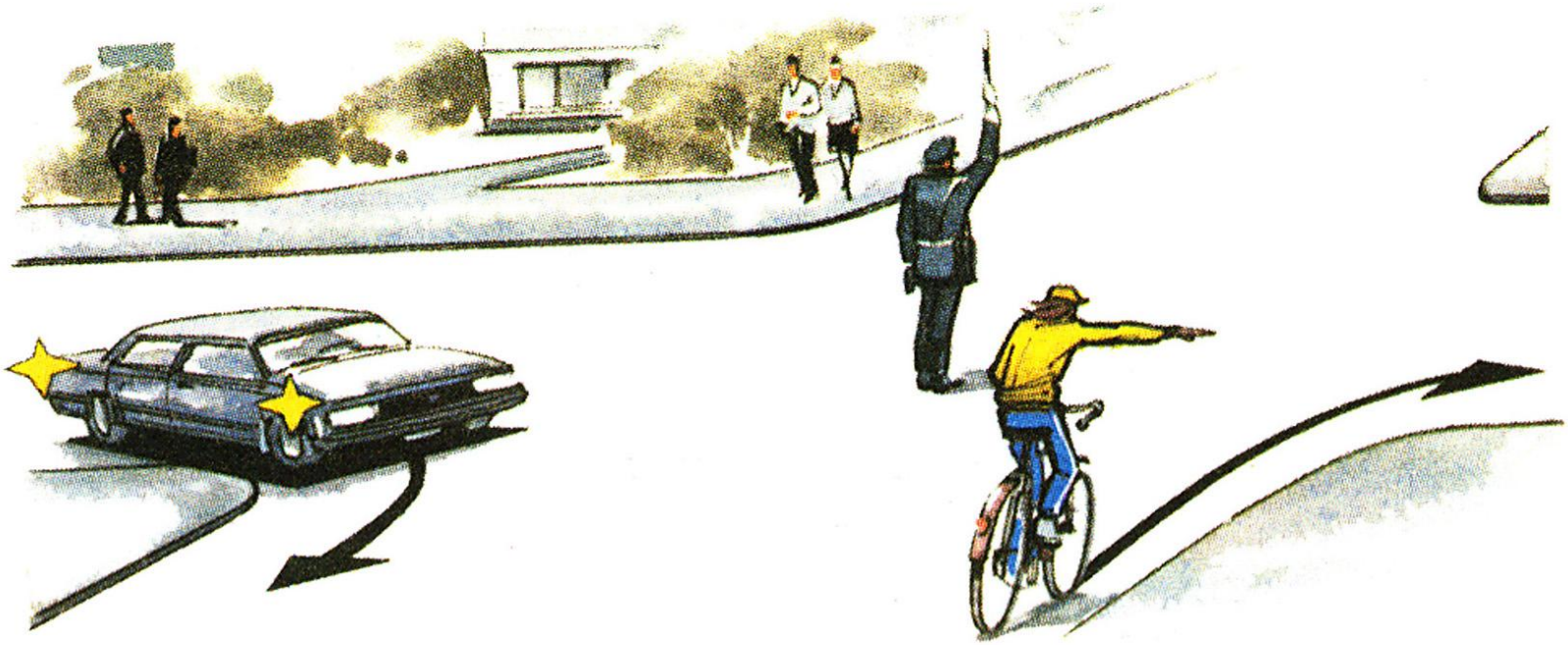

Кому из водителей разрешено проехать через перекресток на данный сигнал регулировщика?

1. Водителю легкового автомобиля.
2. Велосипедисту.
3. Никому.

КЛЮЧ К ТЕСТУ
«Экзамен велосипедиста»

ВОПРОС / ОТВЕТ
1 – 3
2 – 2
3 – 1
4 – 2
5 – 2
6 – 1
7 – 2
8 – 2
9 – 1
10 – 3