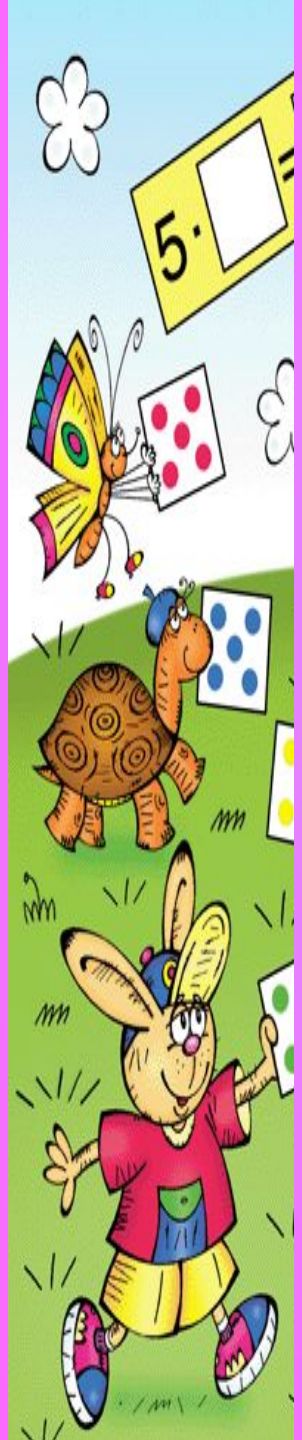

Математика Л.Г. Петерсон 2 класс

Автор: учитель начальных классов Федорова Л.В.

Вычисли и расшифруй героя. Что ты замечаешь?

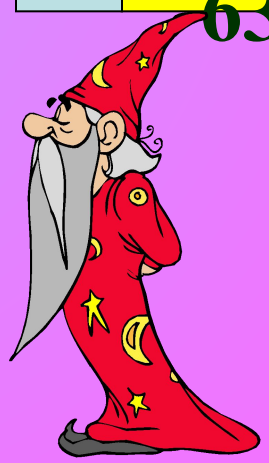

Я	29 + 1	30	М	5 + 45	50	И	37 + 3	40
Ь	8 + 52	60	Ы	71 + 9	80	Е	12 + 6	18
М	86 + 4	90	Н	36 – 4	32	Ш	7 + 63	70

90	80	70	60	50	40	30
М	ы	ш	ь	М	и	я

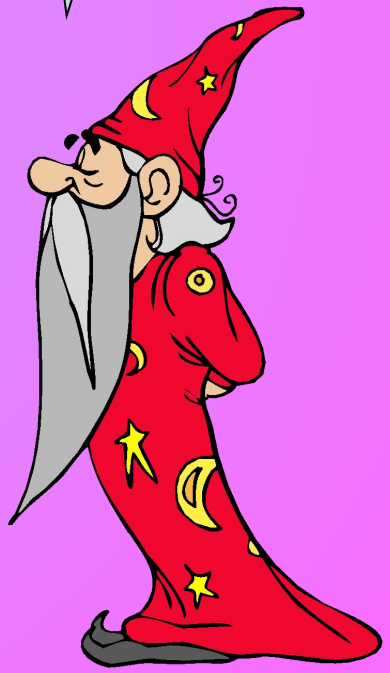

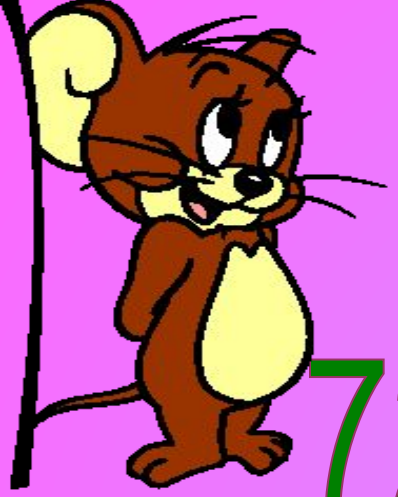

В каких числах сумма цифр равна 18?

495

680

78

954

230

108

336

460

Вырази:

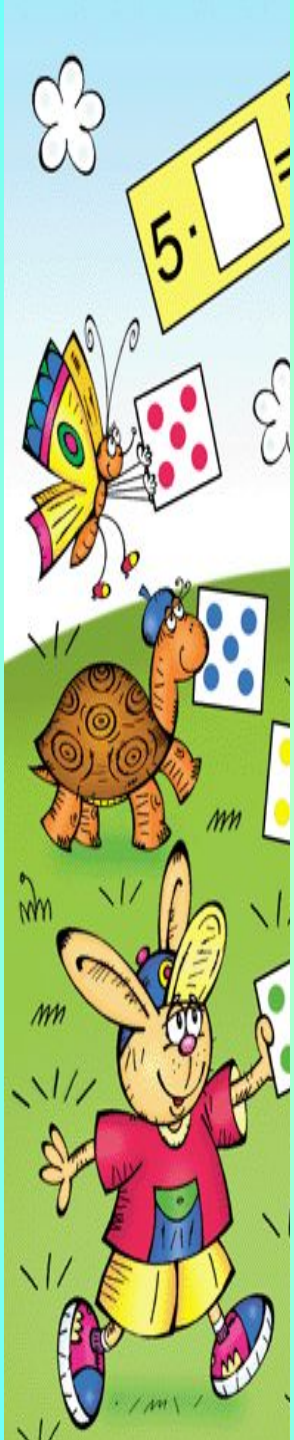

720см = 7 м 2 см

5м 4дм = 54 дм

8м 3см = 803 см

73дм = 7 м 3 дм

Зарядка для глаз

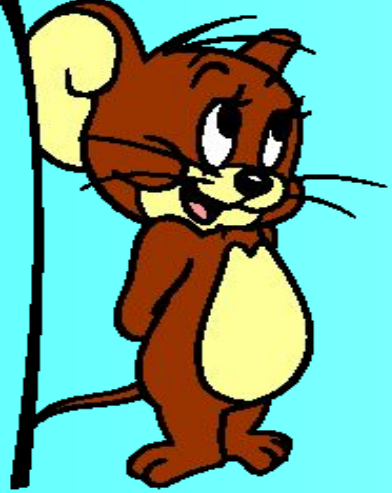

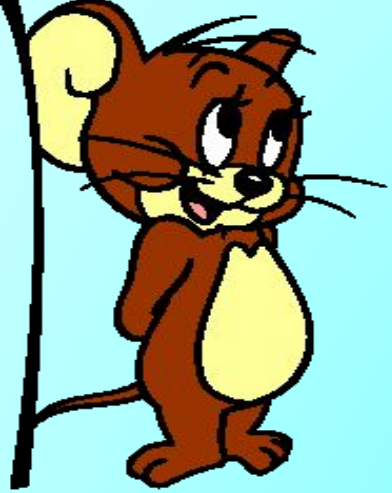

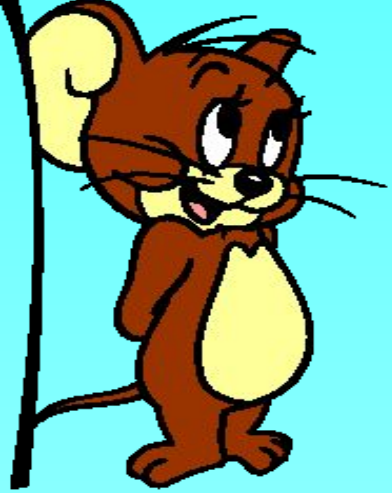

Выполни действия:

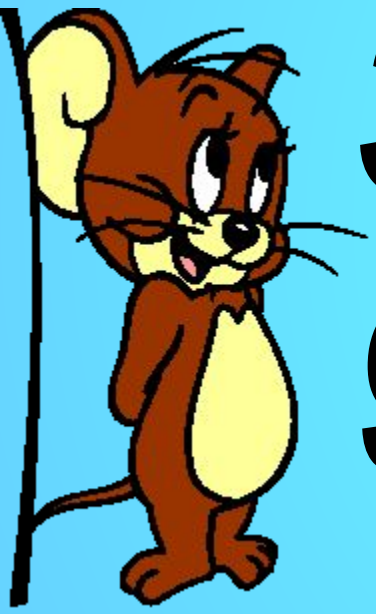

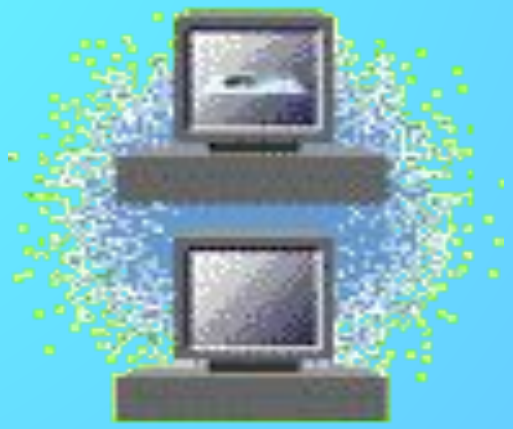

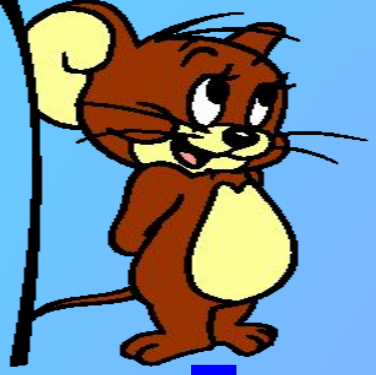

3 м 6 дм+4м 2 дм=

9м 8дм-4м 2 дм=

Решите задачу №10, стр. 39

Ежу надо пройти до домика 80 м. Он прошел сначала 26 м, потом на 9 м больше и решил передохнуть. Сколько метров ему осталось пройти?

сначала потом осталось

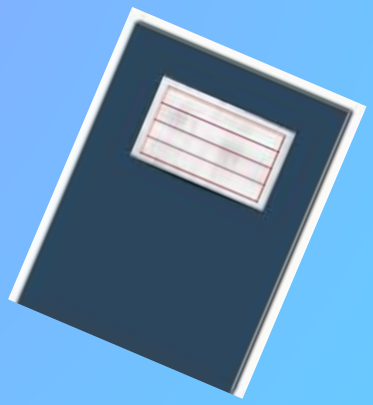

Пришло время отдохнуть!

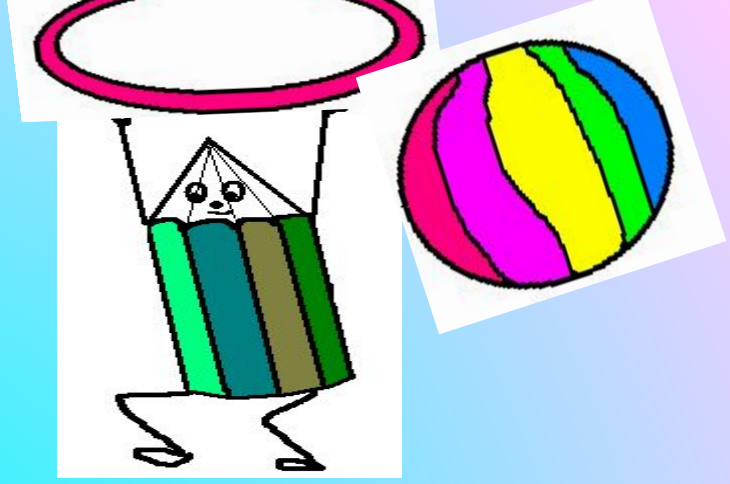

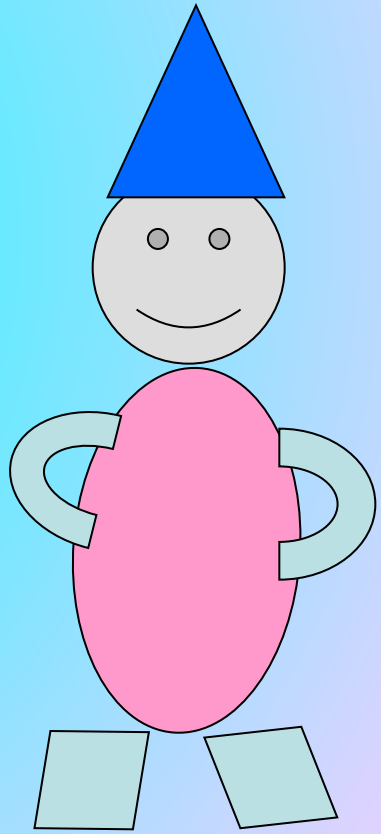

Много надо ль нам, ребята,
Для умелых наших рук?

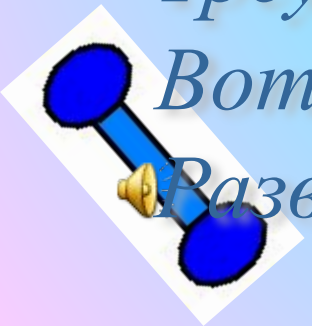

Нарисуем 2 квадрата
А на них огромный круг.
А потом еще кружочек,
Треугольный колпачок.

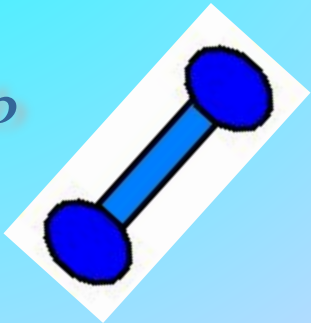

Вот и вышел очень, очень
Развеселый чудачок.

Может «злополучный» вирус выскочит из уравнения?

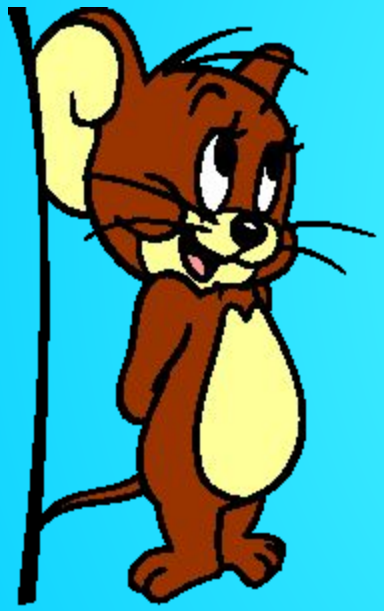

$$X - 42 = 38$$

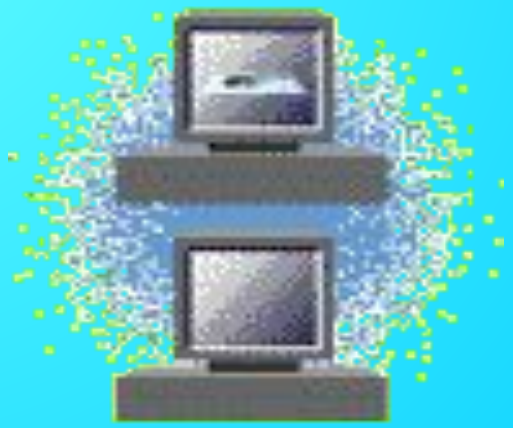

Проведем исследование

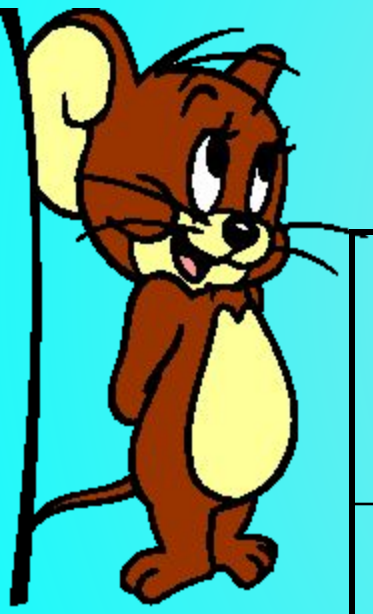

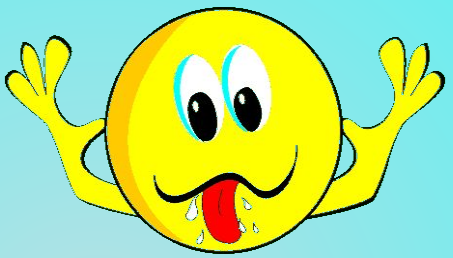

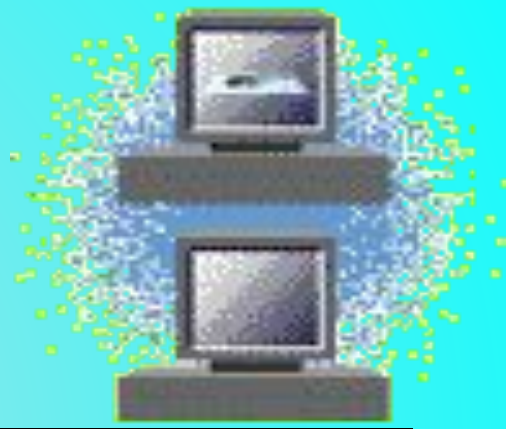

1 7м 2 см	2 54дм	3 803 см	4 7м3дм
5 78 дм	6 56 дм	7 45 м	8 80

Домашнее задание:

Стр. 43, №8.

Молодцы