Тренажёр

Чепасов Толя, ученик 1 б класса гимназии № 13 г. Ульяновска

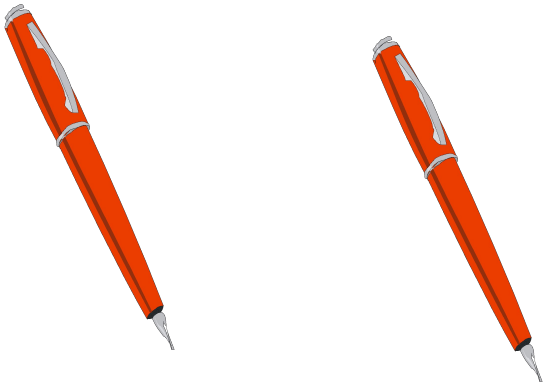

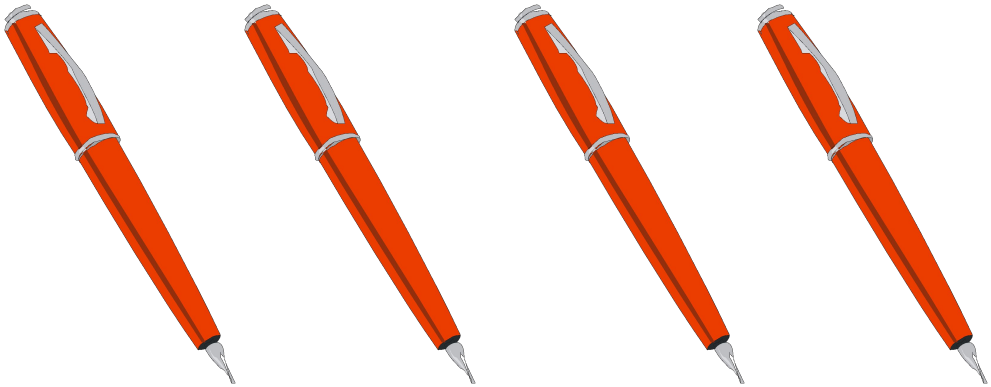

1 + 1 =

3 2

4 – 2 =

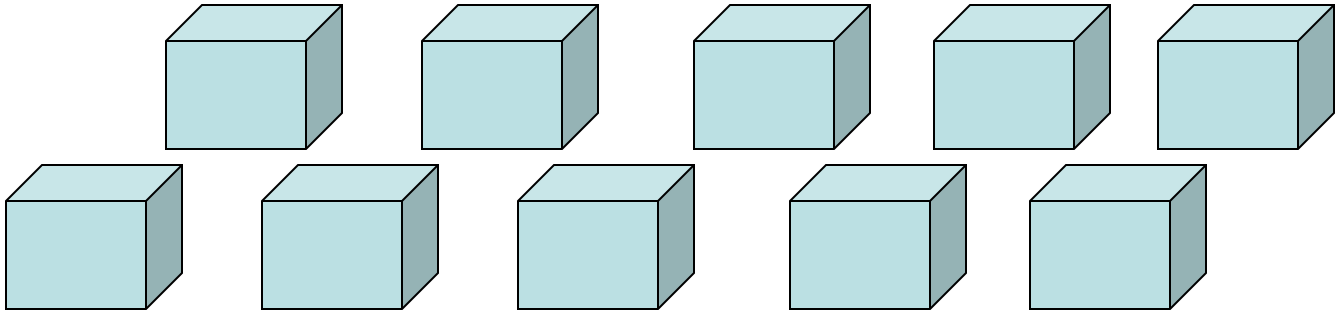

2

6

сосчитай
все кубики

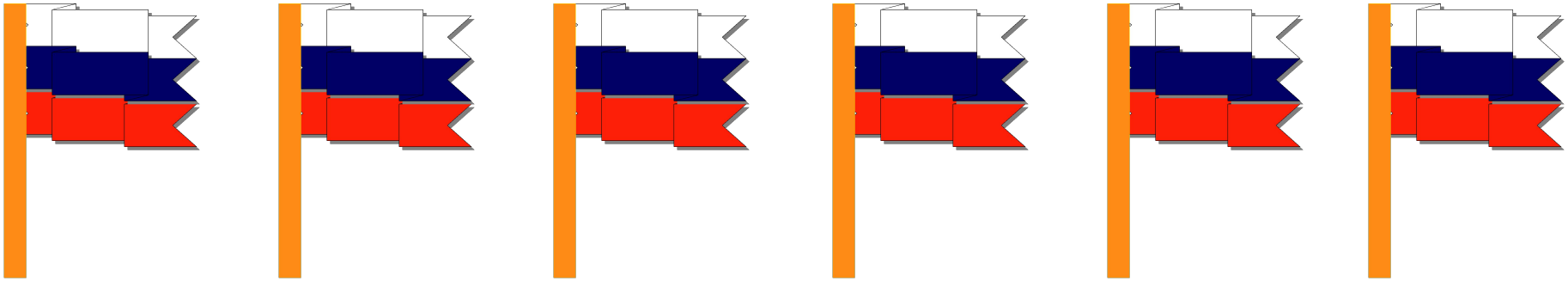

5 + 5=

7

10

6 - 4=

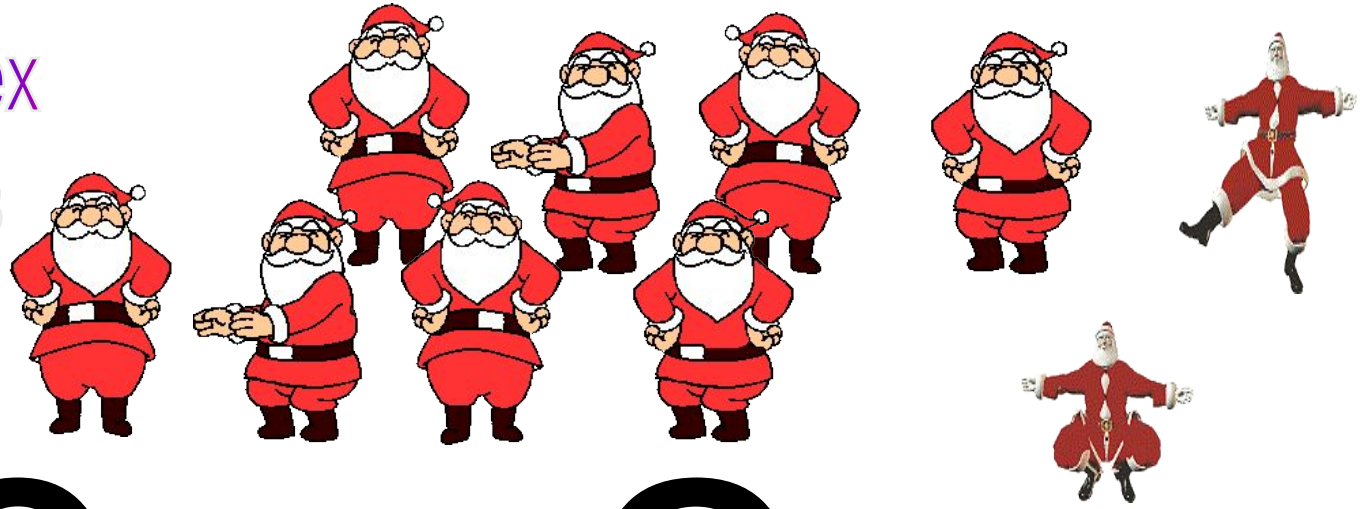

2 10

сосчитай всех
дед Морозов

8 + 2=

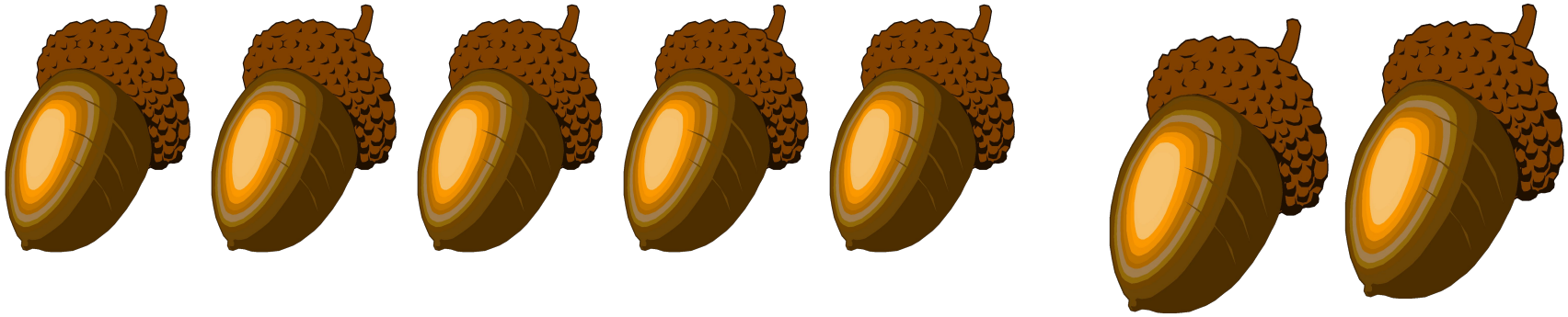

10 6

5 + 2=

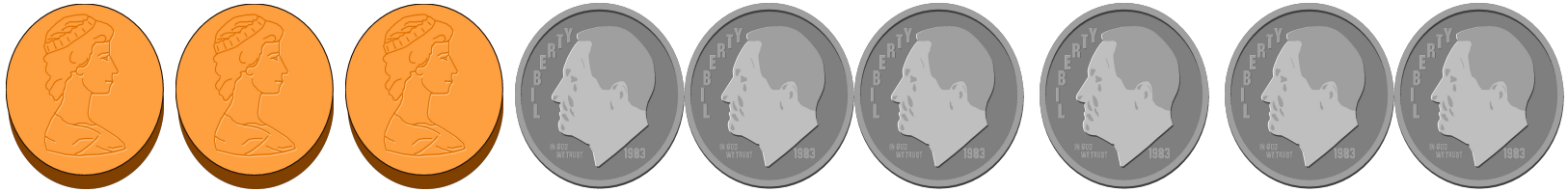

7

3

сосчитай монетки

3 + 6=

9

3

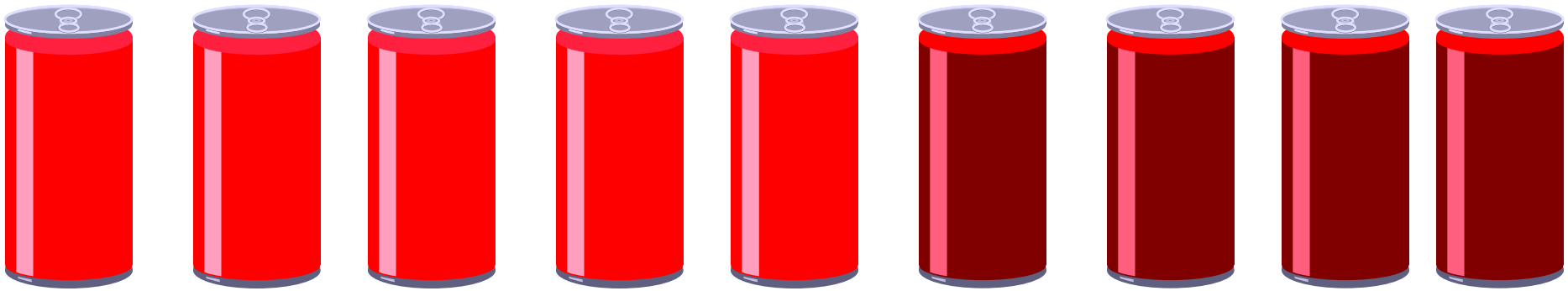

5 + 4=

сосчитай банки с водой

4

9

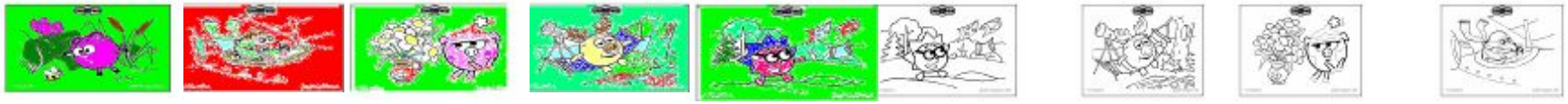

сосчитай рисунки

9 - 8=

6

1

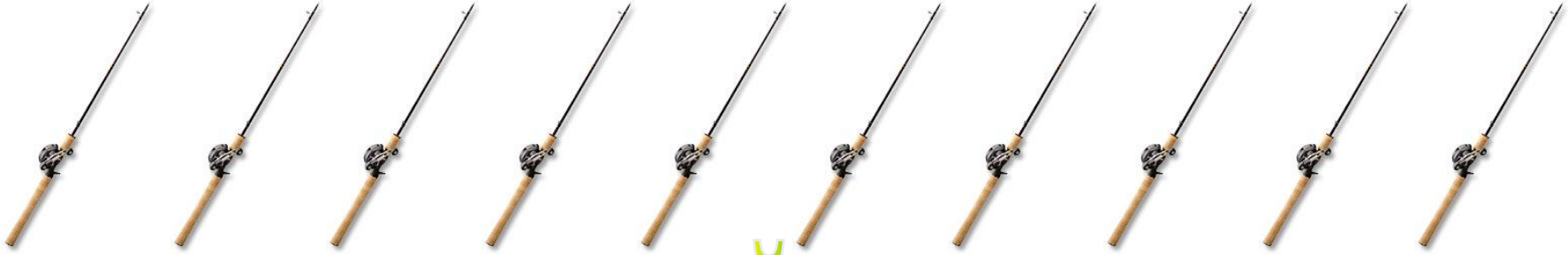

сосчитай удочки

10 - 8=

10

2

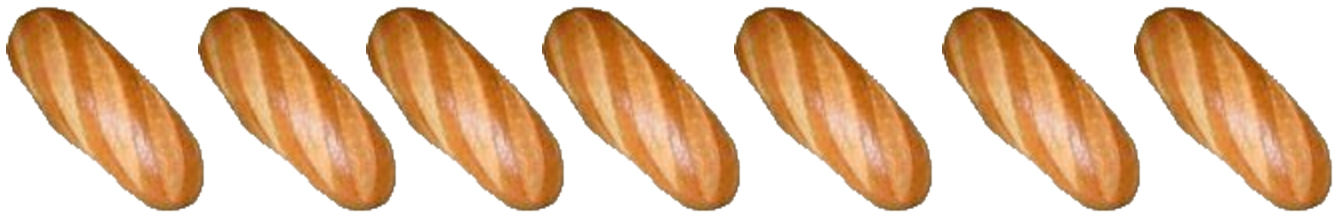

сосчитай батоны

7 - 7=

5 0

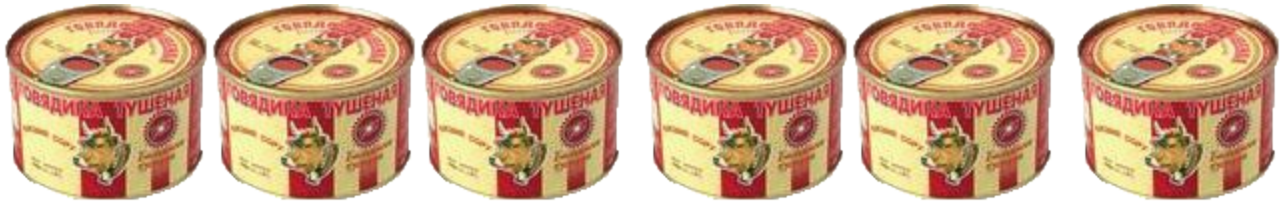

сосчитай сколько банок

3 + 3=

6

3

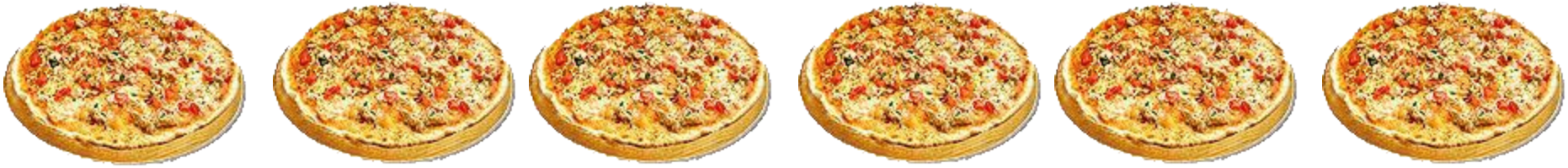

сосчитай сколько пицц

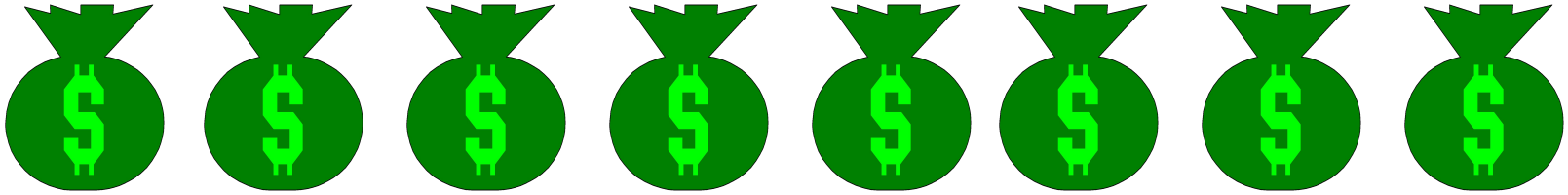

6 – 5=

1

2

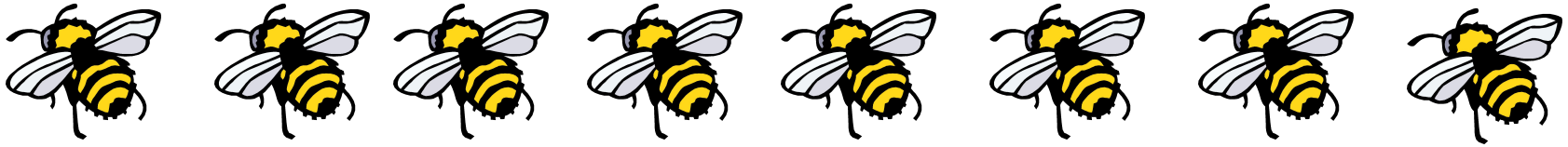

сколько мешков с деньгами

8 - 3=

5 0

сосчитай сколько пчёл

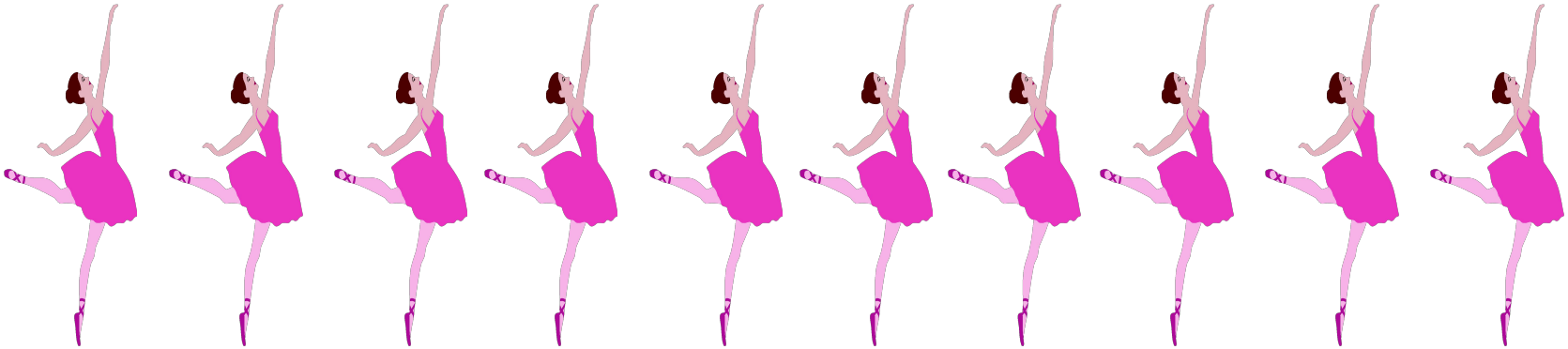

7 + 1 =

6

8

10 + 0=

Сколько балерин?

7

10

Сколько птиц?

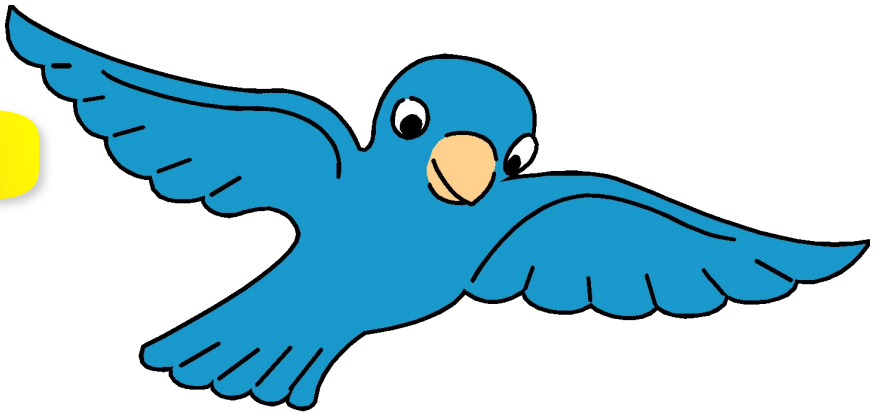

1 - 1 =

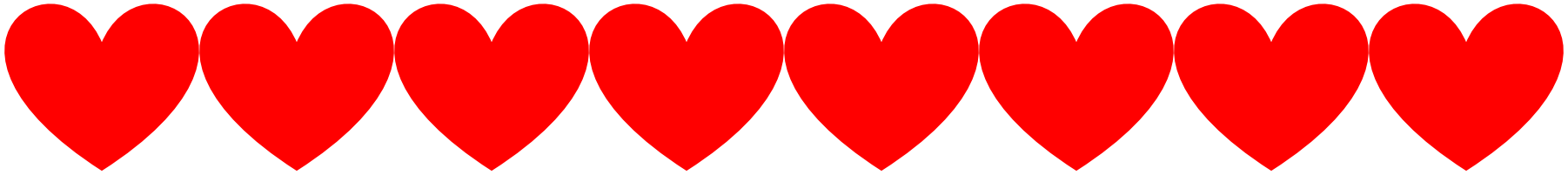

2 0

сколько сердечек

2 + 6=

4

8

СКОЛЬКО МЫШИЛОВОК

6 - 2=

4 8

9 - 3=

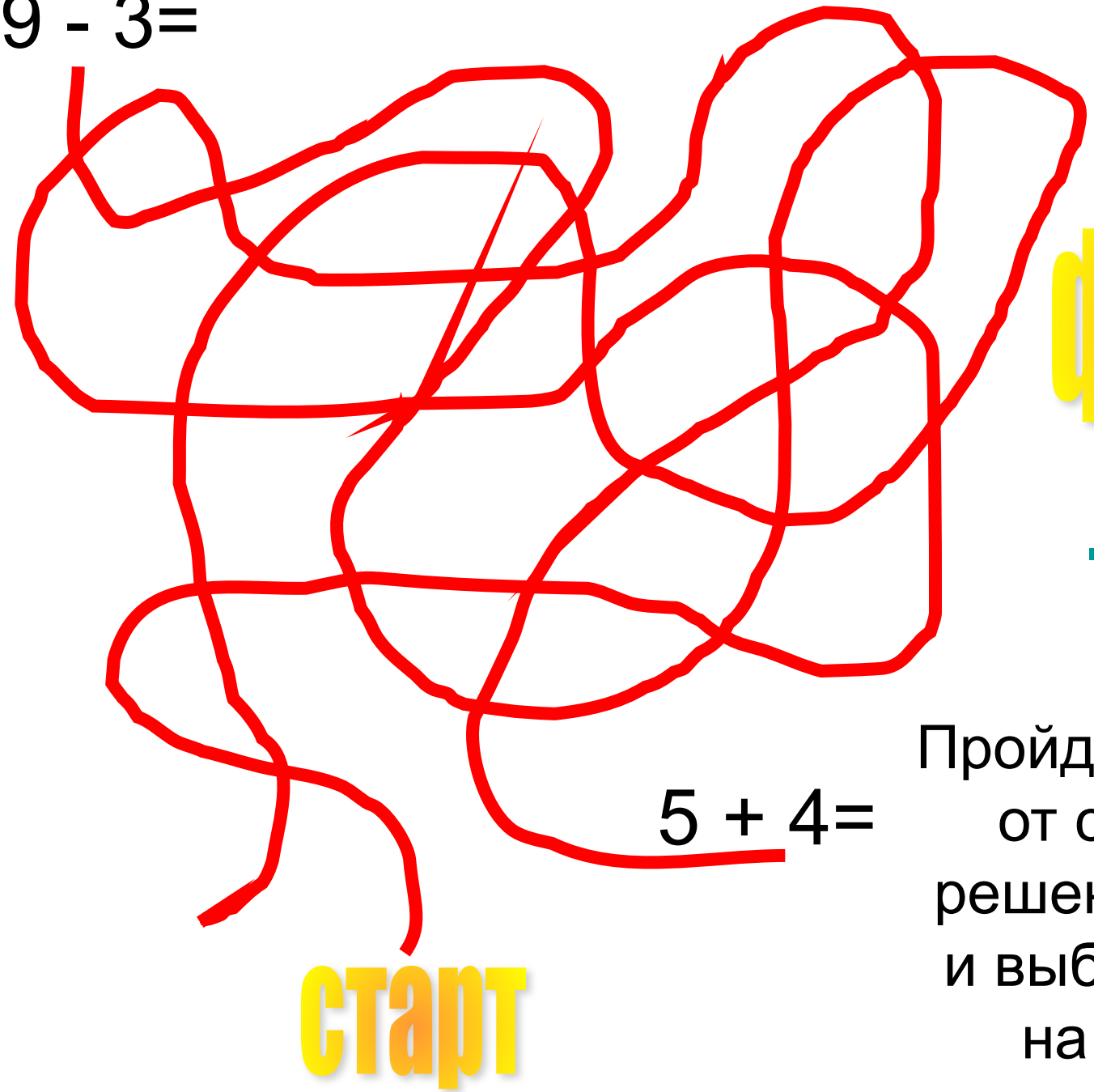

Пройдите по линии от старта для решения примера и выберите ответ на финише.

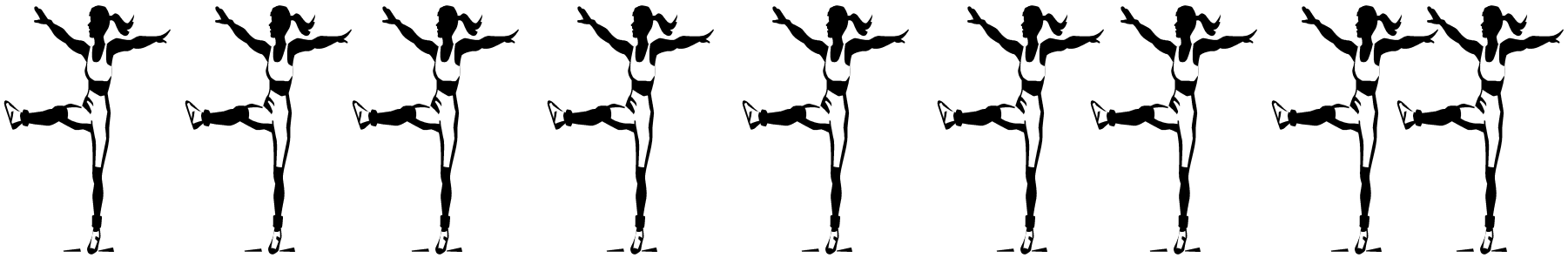

Сколько женщин?

5

9

Поздравляем!

ты справился

с заданием!

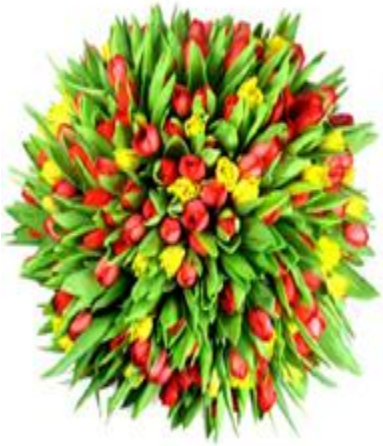