ТЕСТ по математике

- vofem.ru

Цель – проверить усвоение материла.

1. Ваня моложе Саши на 3 года и старше Коли на 5 лет. На сколько лет Саша старше Коли?

- **на 8 лет**
- **на 2 года**
- **на 5 лет**

2. Выбери знак, пропущенный в записи: 40 мин … 1 ч.

- =
- >
- <

3. Сколько воды в трёх бочках, если в каждой по 10 вёдер?

- **13 вёдер**
- **30 вёдер**
- **20 вёдер**

Вы скачали эту презентацию на сайте - viki.rdf.ru

4. Найди сумму длин трёх отрезков, если первый имеет длину 5 см, второй – 4 см, а третий на 3 см длиннее второго.

- **1 дм 6 см**
- **12 см**
- **1 дм 7 см**

Вы скачали эту презентацию на сайте - viki.rdf.ru

5. Какой знак пропущен в записи: 8 · 7 + 8 … 8 · 9 – 8?

- >
- <
- =

Вы скачали эту презентацию на сайте - viki.rdf.ru

6. В коробке было 2 десятка больших и маленьких пуговиц. К пиджаку пришили больших и 8 маленьких пуговиц. Сколько пуговиц осталось в коробке?

- **16 пуговиц**
- **14 пуговиц**
- **6 пуговиц**

Вы скачали эту презентацию на сайте - viki.rdf.ru

7. Разгадай правило, по которому составлен ряд чисел: 207, 308, 409, 510, 611, … . Выбери число, которым нужно продолжить этот ряд.

- **712**
- **721**
- **702**

Вы скачали эту презентацию на сайте - viki.rdf.ru

8. Выбери выражение, которое имеет наибольшее значение.

- 18 · 2
- 5 · 18
- 18 · 3

Вы скачали эту презентацию на сайте - viki.rdf.ru

9. После того как из бочки взяли воду для полива двух яблонь, по 6 вёдер на каждую яблоню, в ней осталось 8 вёдер воды. Сколько вёдер воды было в бочке?

- **12 вёдер**
- **14 вёдер**
- **20 вёдер**

Вы скачали эту презентацию на сайте - viki.rdf.ru

10. Уменьши 4 м на 3 дм. Какая величина получится?

- **43 м**
- **1 м**
- **37 дм**

Вы скачали эту презентацию на сайте - viki.rdf.ru

11. Вычисли разность, в которой уменьшаемое меньше, чем 43: 34 – 7, 15 + 9, 43 – 5.

- **24**
- **27**
- **38**

Вы скачали эту презентацию на сайте - viki.rdf.ru

12. Выбери цифру, пропущенную в записи: …3 + 7 = 60

- 5
- 6
- 4

Вы скачали эту презентацию на сайте - viki.rdf.ru

13. Выбери знаки арифметических действий, пропущенные в записи:

70 < 48 … 4 … 30.

- -, +
- +, -
- -, -

14. Увеличь 35 на 4 сотни. Какое число получится?

- **39**
- **75**
- **435**

15.

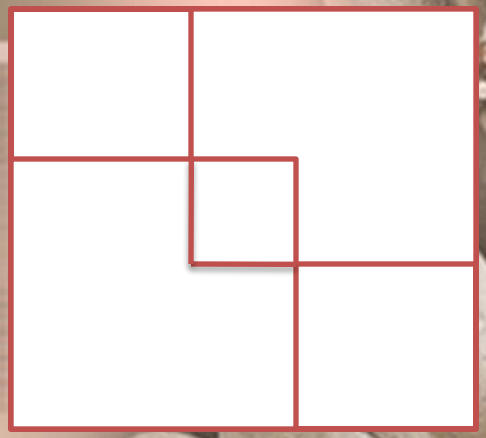

Сколько квадратов на чертеже?

- **3 квадрата**
- **6 квадратов**
- **5 квадратов**