Тема:

Табличное сложение

(Закрепление пройденного)

1 класс

12,11,16,18,20,15,10.

ТАБЛИЧНОЕ СЛОЖЕНИЕ

1 Модели каких чисел нарисовал Петя? А Катя? Запиши эти числа.

П.

Разряд десятков	Разряд единиц

К.

Разряд десятков	Разряд единиц

20-апр-09 18

20,9,19,16,3,17,14,10.

3,9,10,14,16,17,19,20.

20,19,17,16,14,10,9,3.

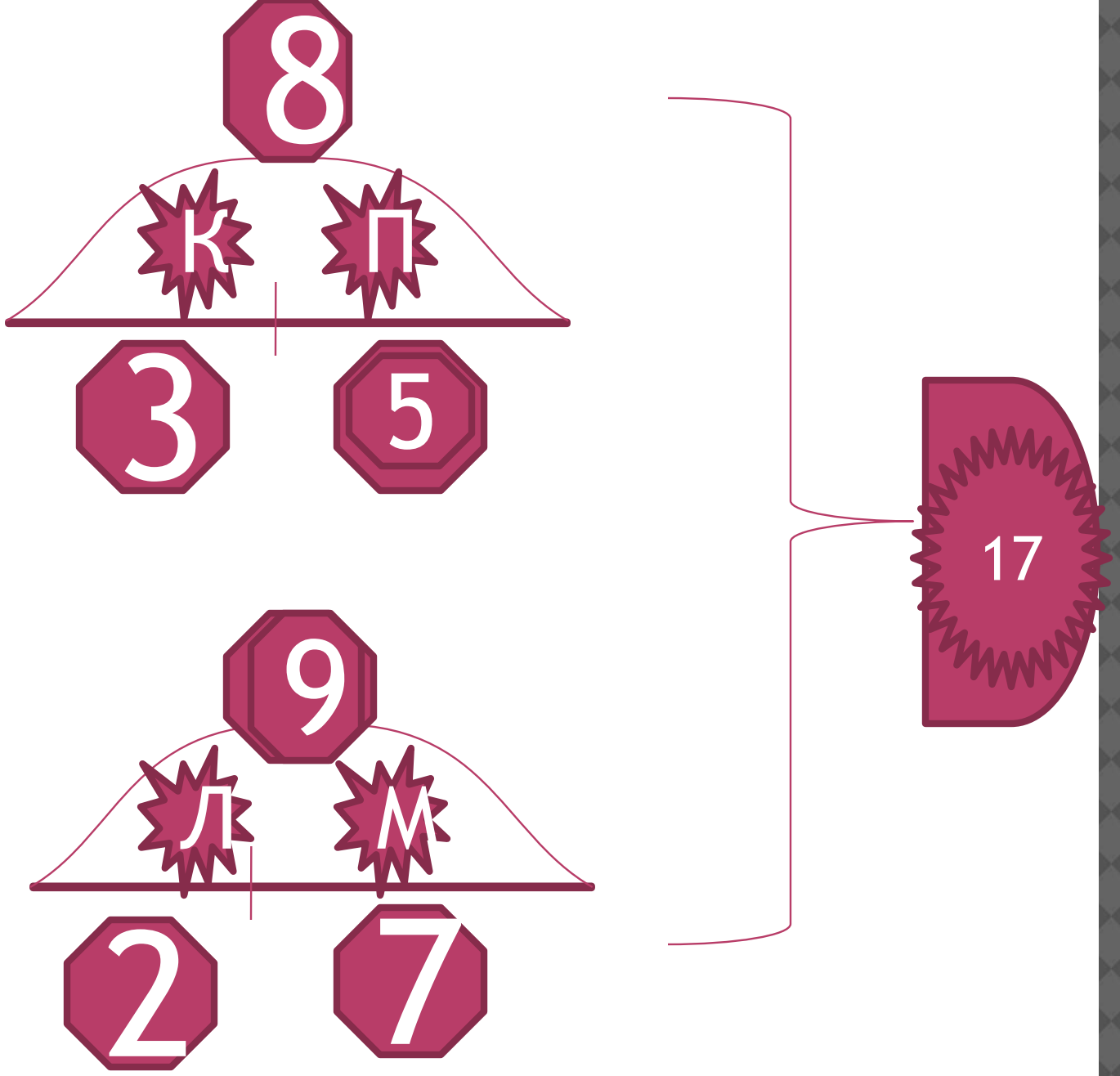
8
К
П
3
5
9
Л
М
2
7
17

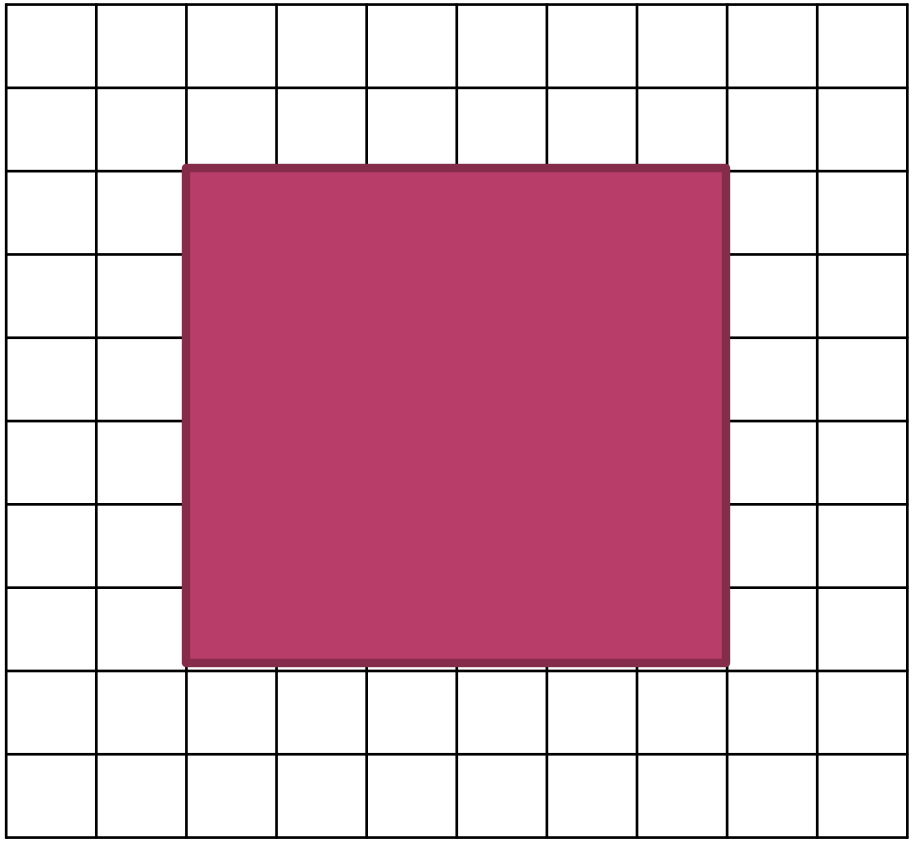

Найди сумму длин всех сторон.
Вырази её в сантиметрах;
в дециметрах и сантиметрах.