Проверка знаний по математике

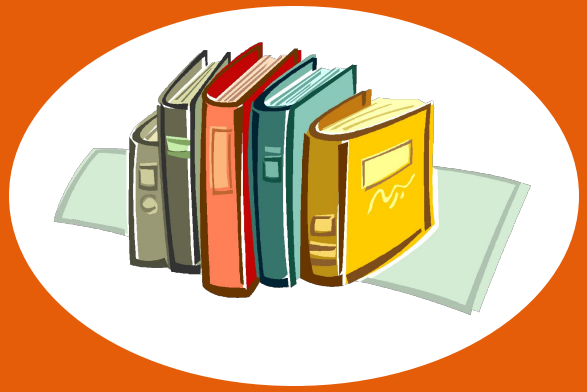

СКОРО В ШКОЛУ

Автор: Филимонова Т. А., учитель начальных классов МОУ СОШ №20

СКОЛЬКО?

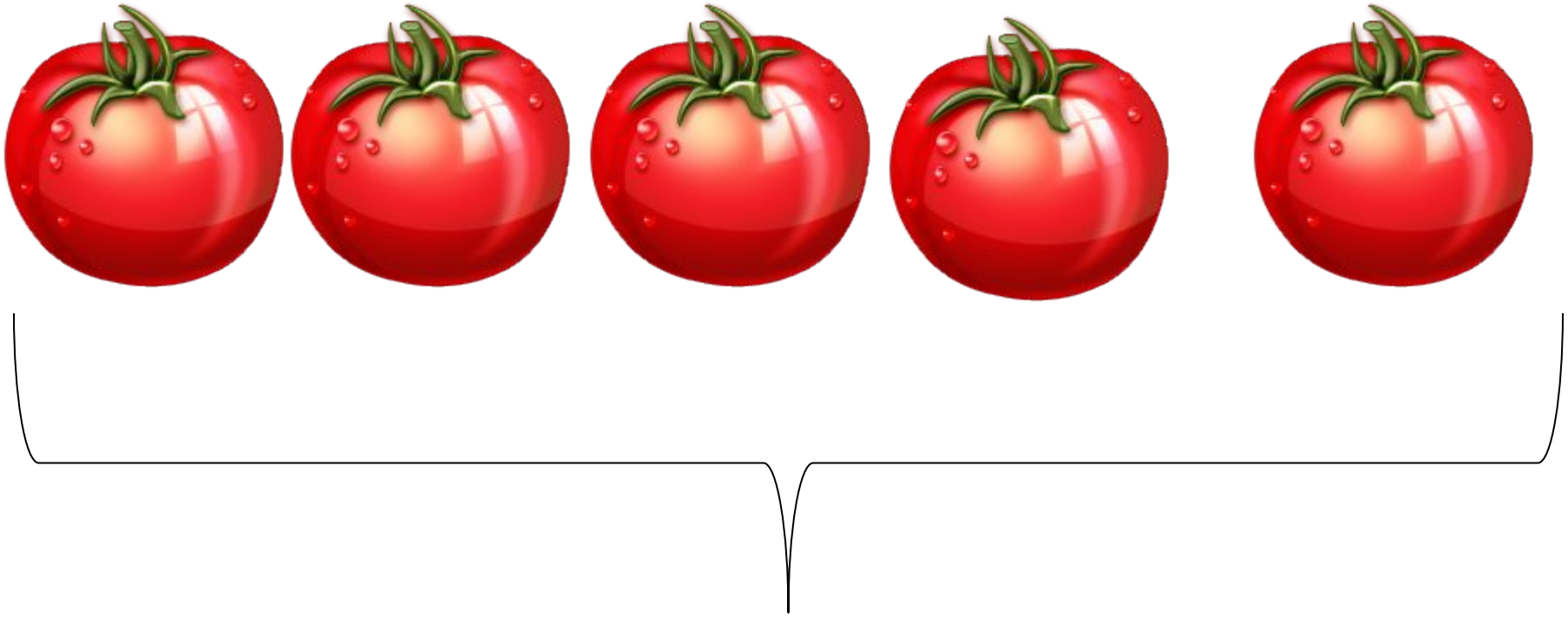

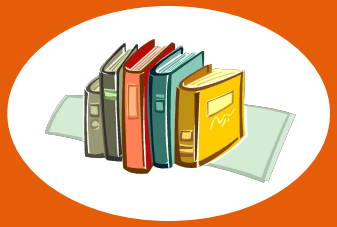

?

СКОЛЬКО?

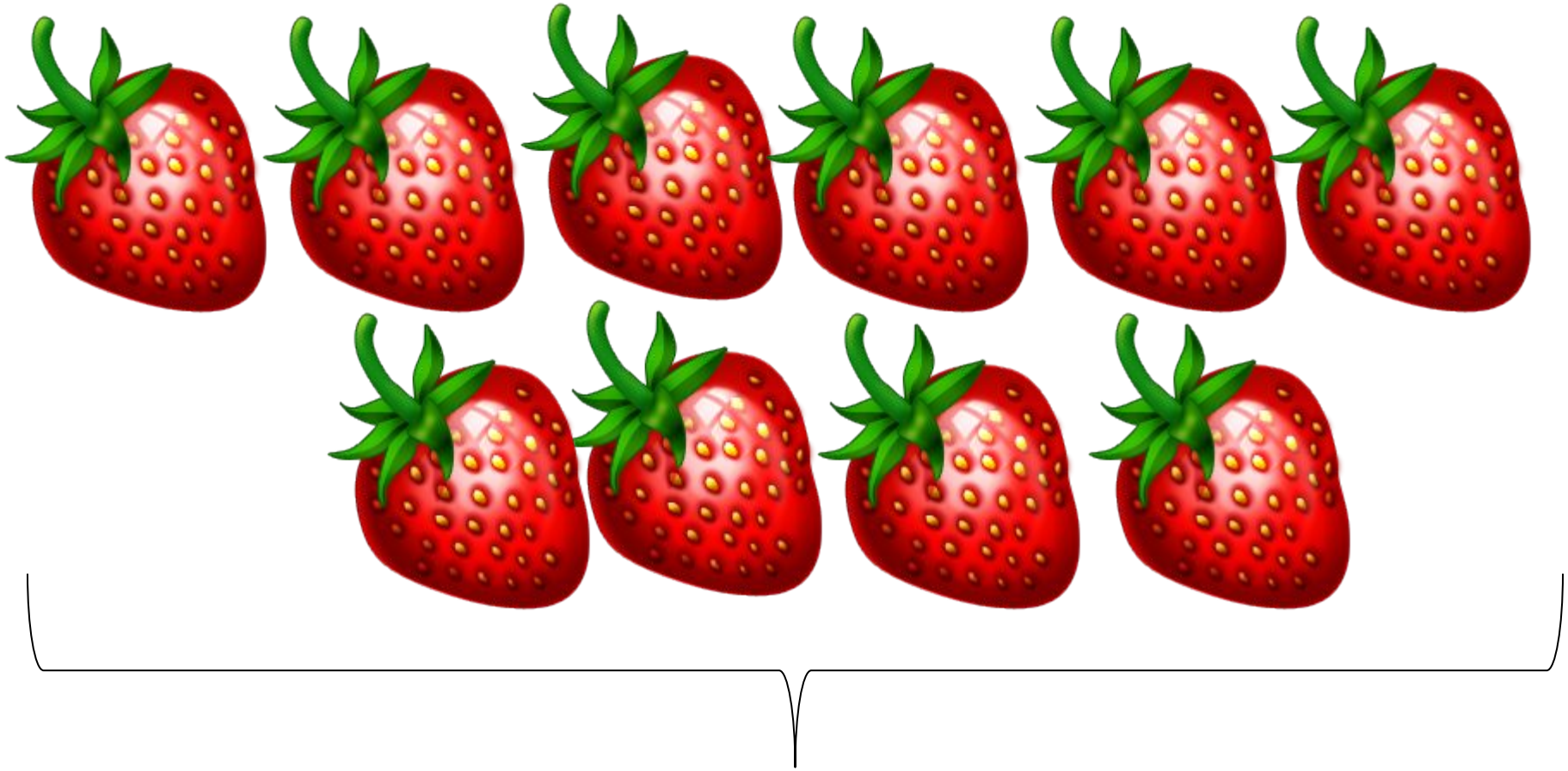

?

СКОЛЬКО?

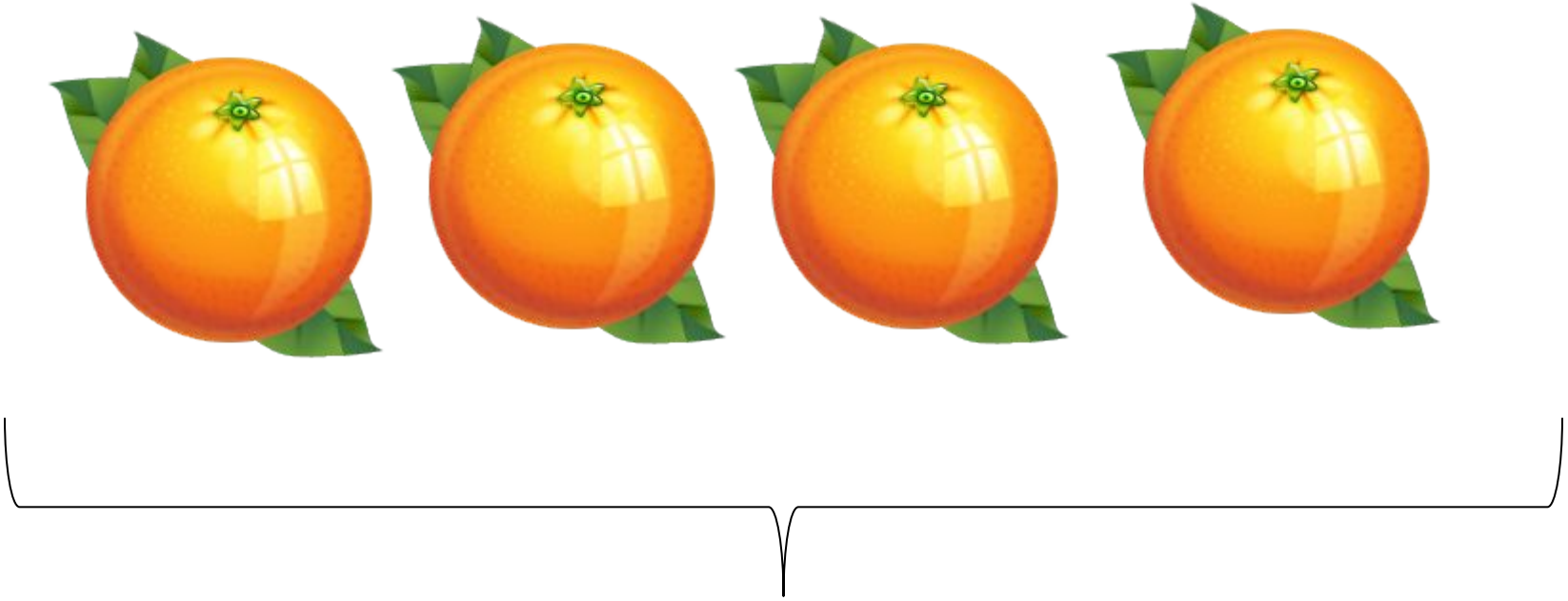

?

ЧЕГО БОЛЬШЕ?

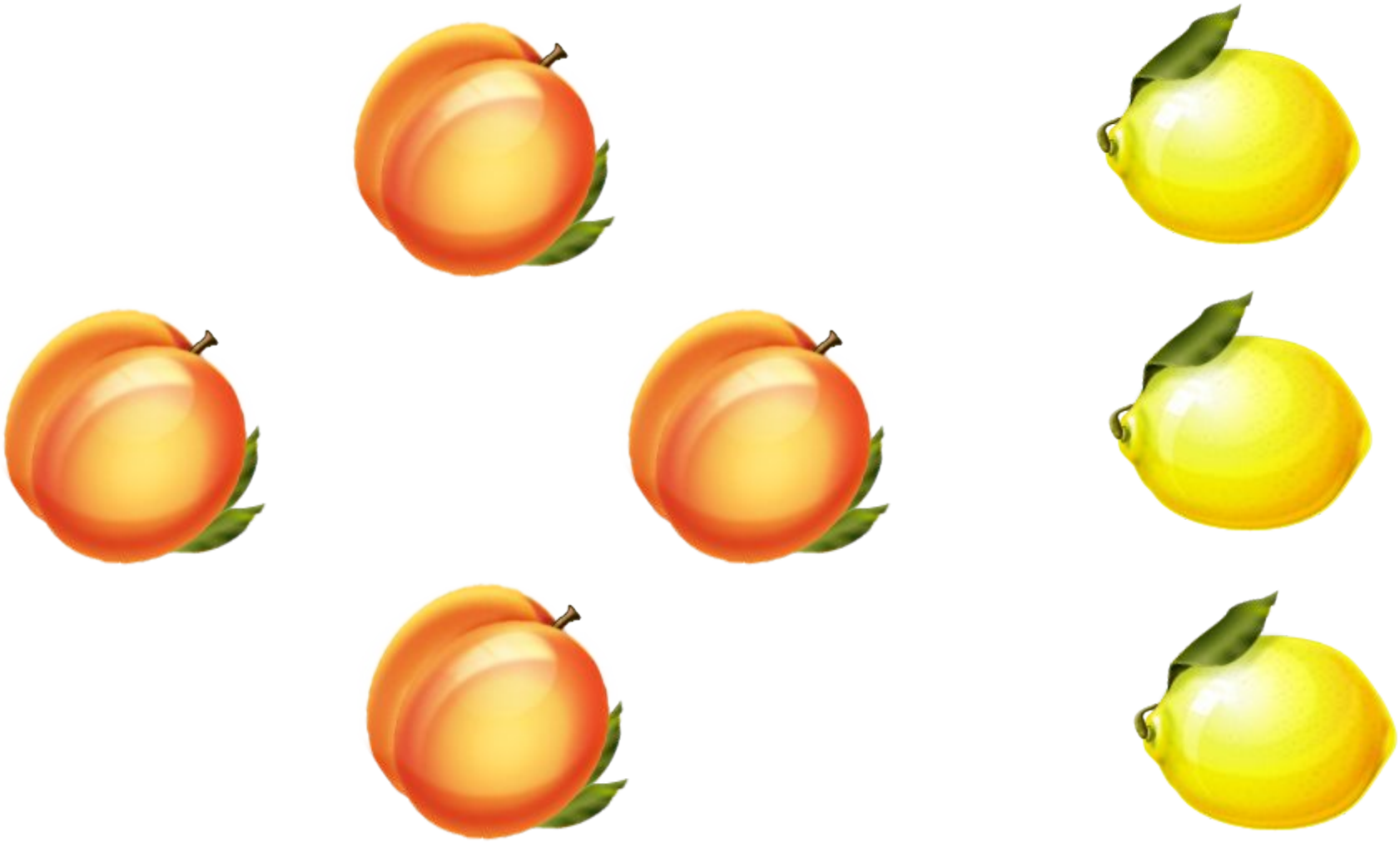

СРАВНИ

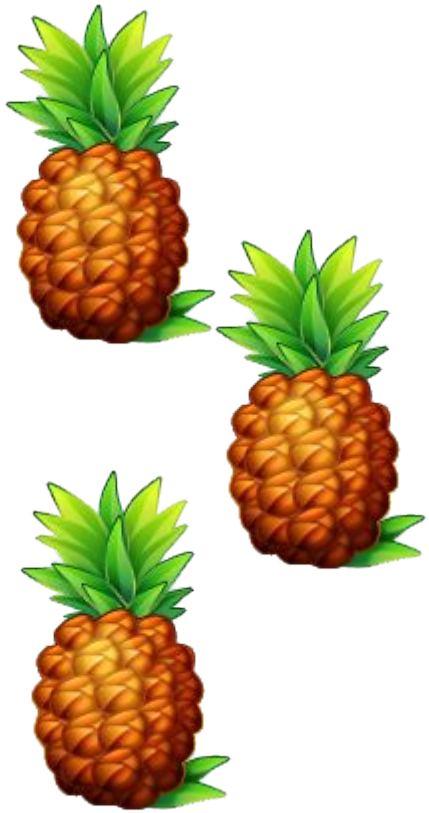

На сколько больше?

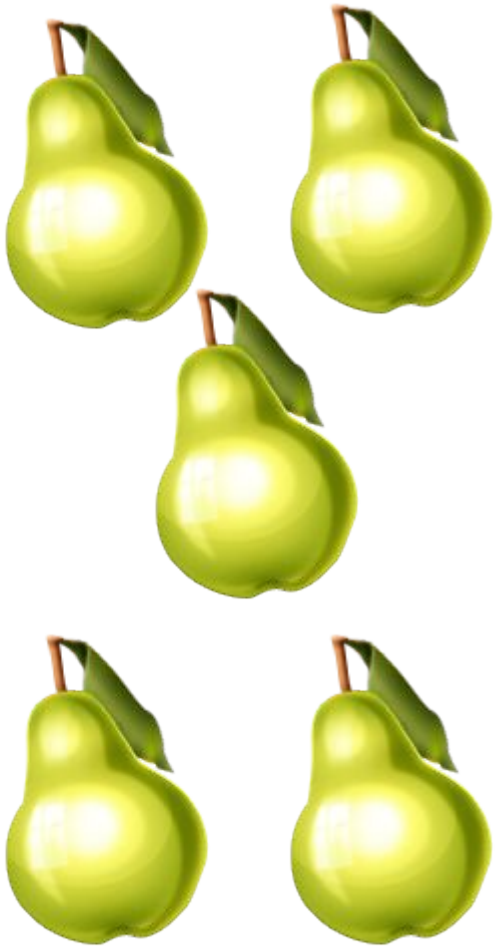

СРАВНИ

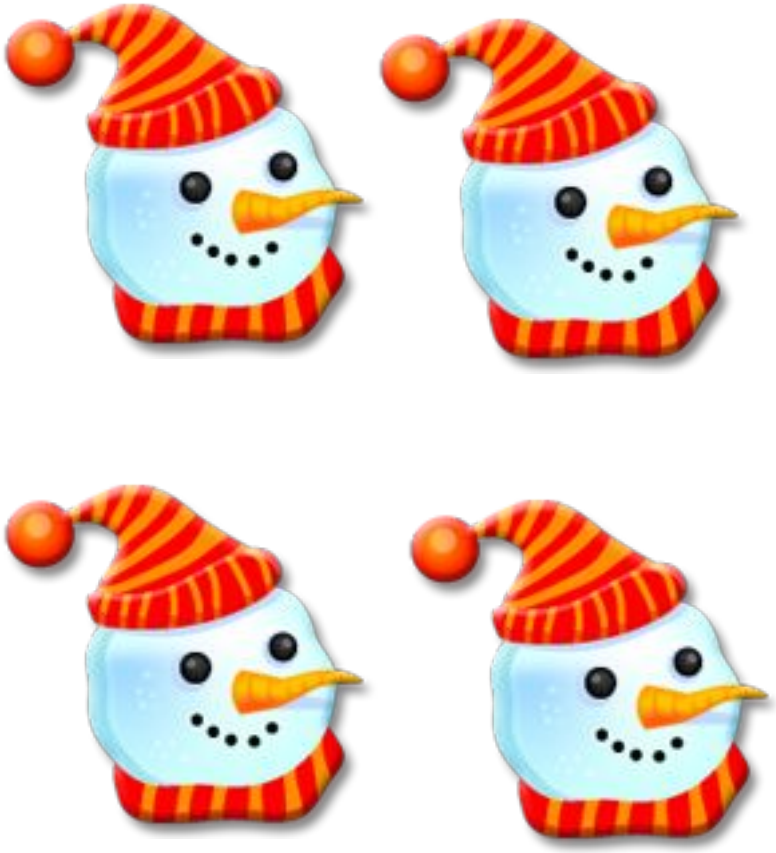

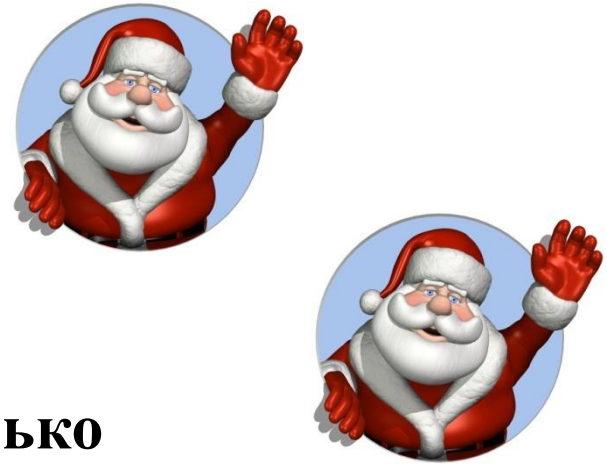

На сколько меньше ?

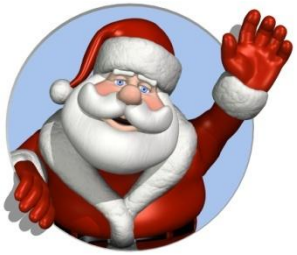

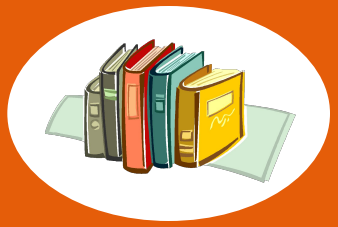

ПОДУМАЙ!

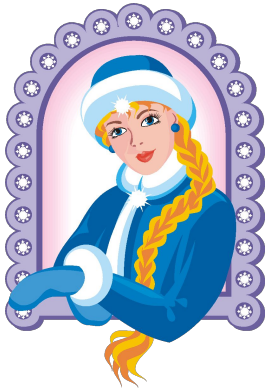
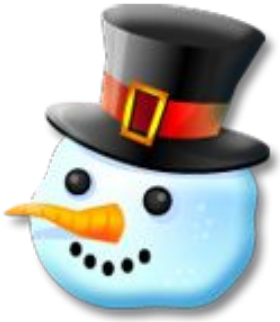
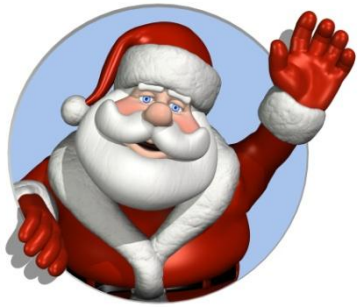
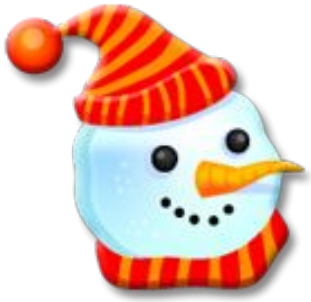
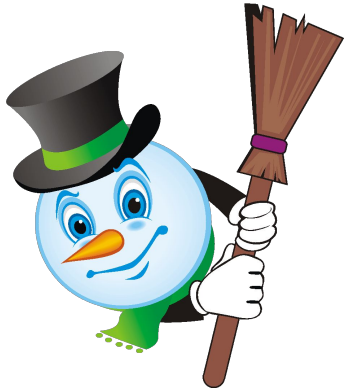

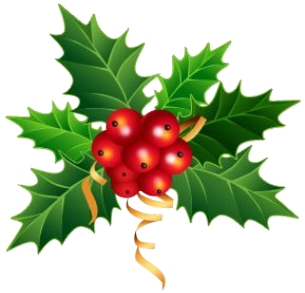

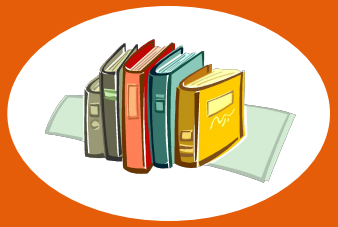

- Кто стоит первым?
- Кто стоит последним?
- Кто находится между Снегурочкой и Дедом Морозом?
- Кто стоит перед Дедом Морозом?
- Кто стоит после Деда Мороза?
- Кто стоит после снеговика в оранжевой шапочке?
- Кто стоит перед Снеговиком в чёрной шляпе?
- Кто стоит перед Снеговиком в оранжевой шапочке?

ПОДУМАЙ!

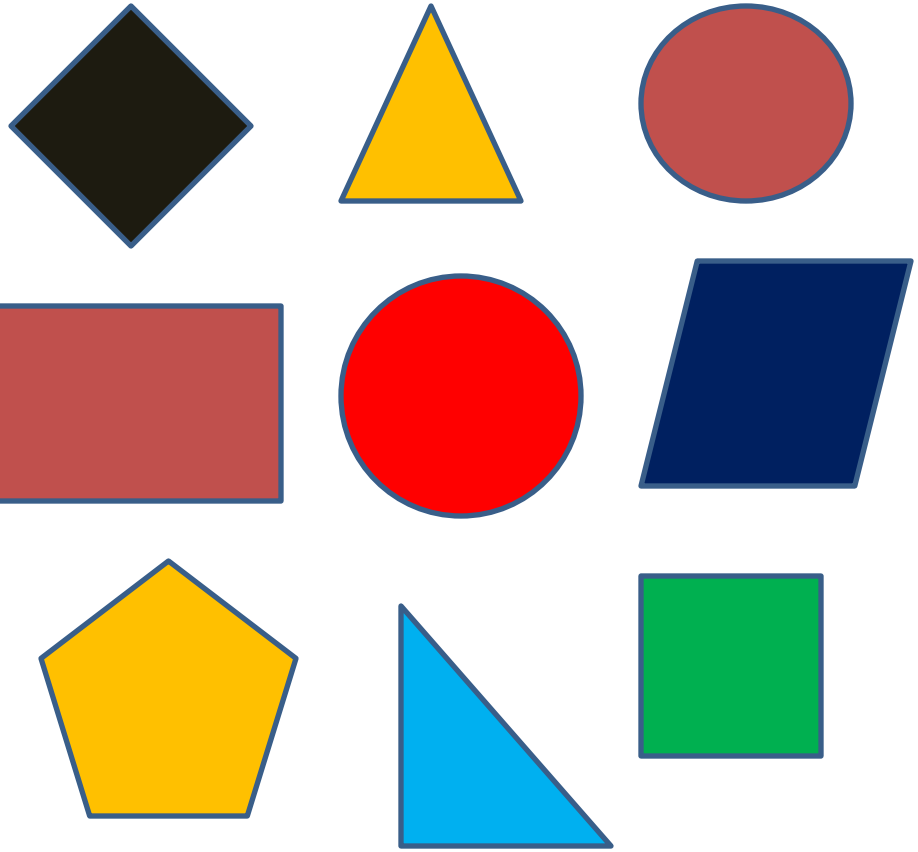

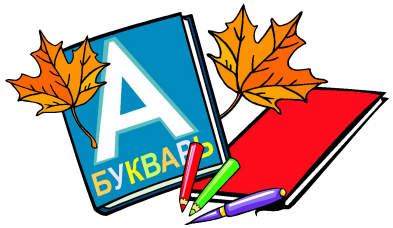

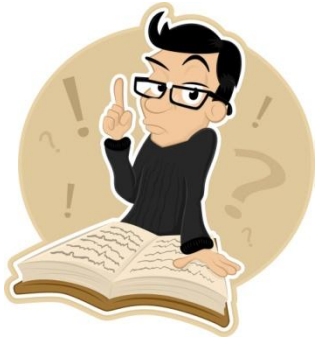

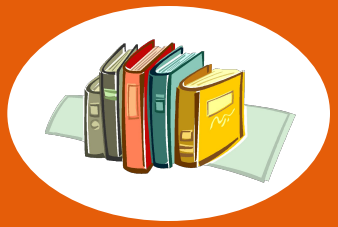

Какого цвета треугольники?

Сколько здесь кругов?

Назови четырёхугольники?

Каких фигур больше?

РЕШИ ЗАДАЧУ

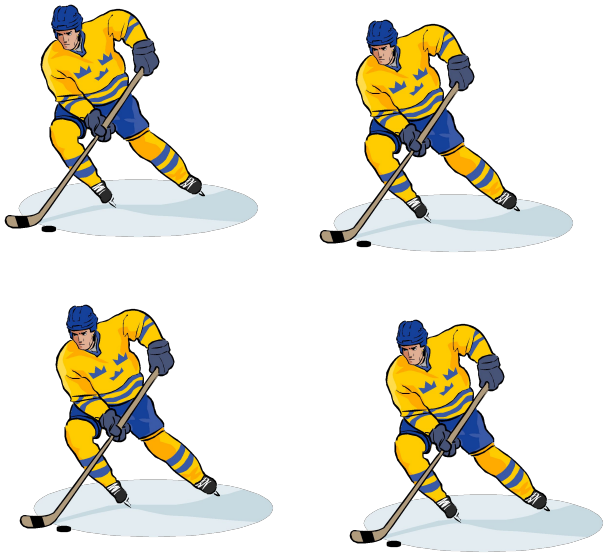

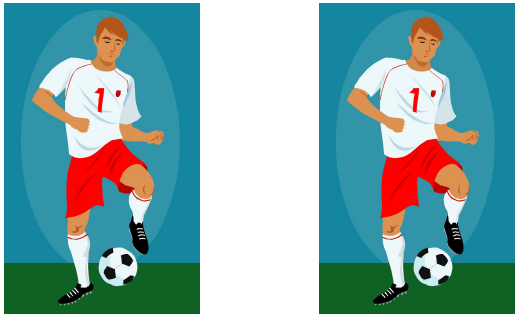

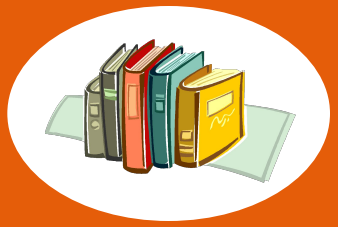

На стадионе было 4 хоккеиста и 2 футболиста. Сколько всего спортсменов было на стадионе?

СОСТАВЬ ЗАДАЧУ ПО РИСУНКУ И РЕШИ ЕЁ

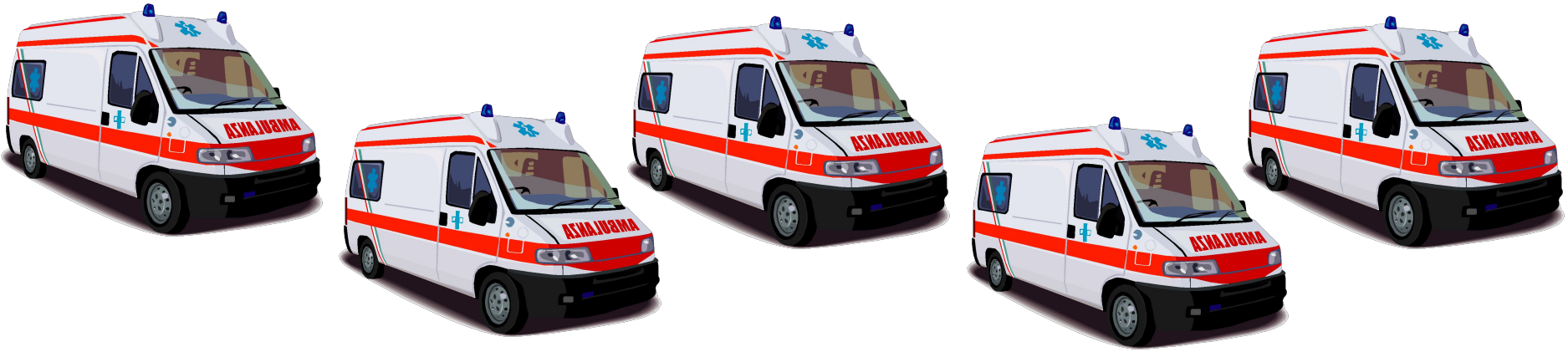

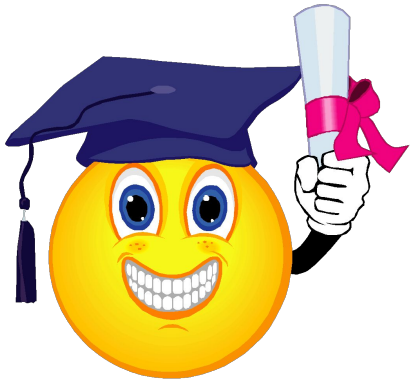

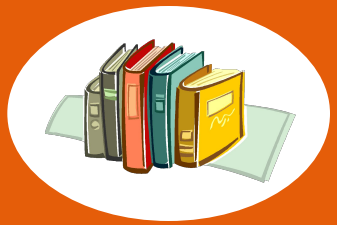

Было – 5 машин

Уехали – 2 машины

Стало - ?

РЕШИ ЗАДАЧУ

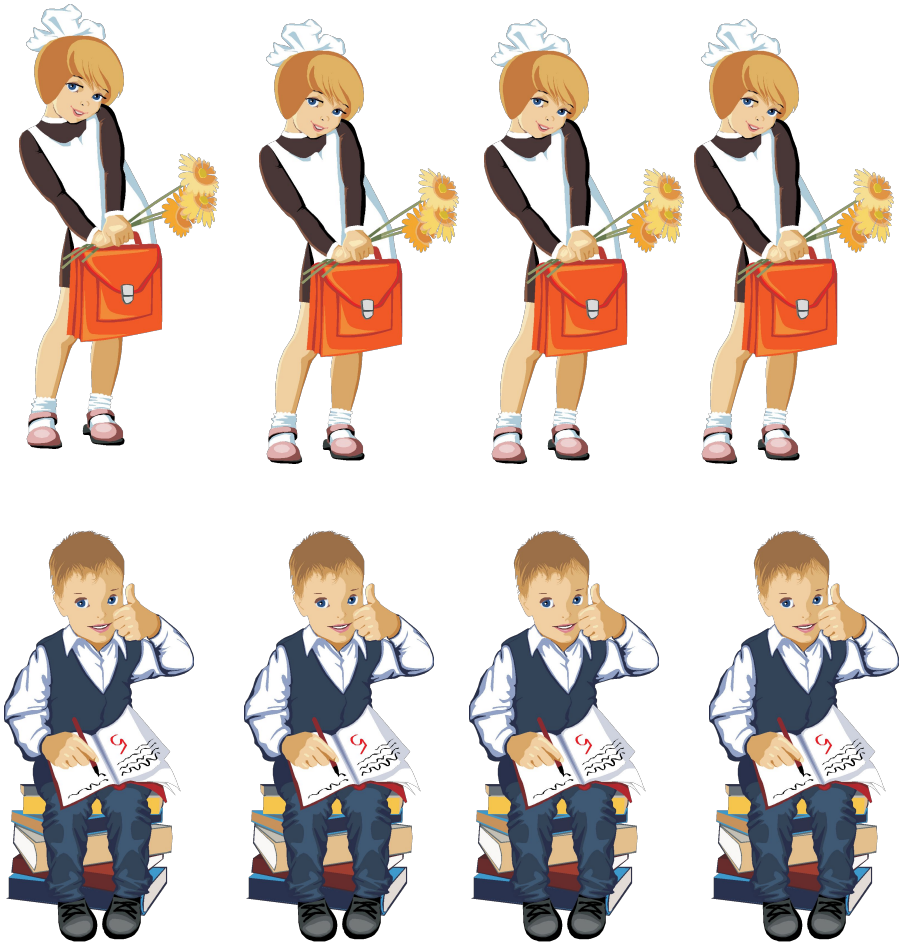

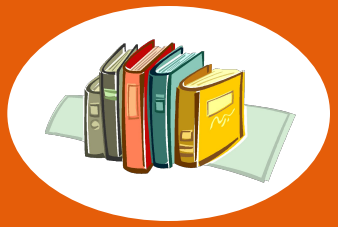

Сколько всего детей?

ДОБРО ПОЖАЛОВАТЬ В ШКОЛУ!

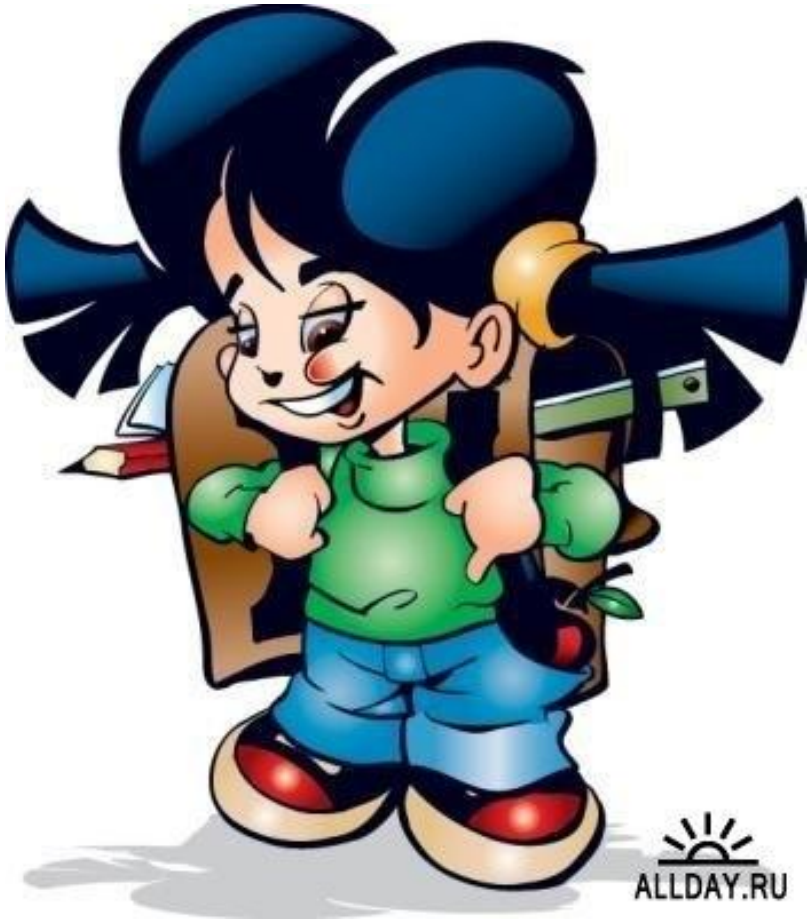