Математика.

1 класс.

РЕШЕНИЕ ЗАДАЧ.

ПЛАН ОТВЕТА:

1. Что надо узнать? (Целое, часть, большее число, разницу.)
2. Правило. (Чтобы найти ..., надо …)
3. Выражение.

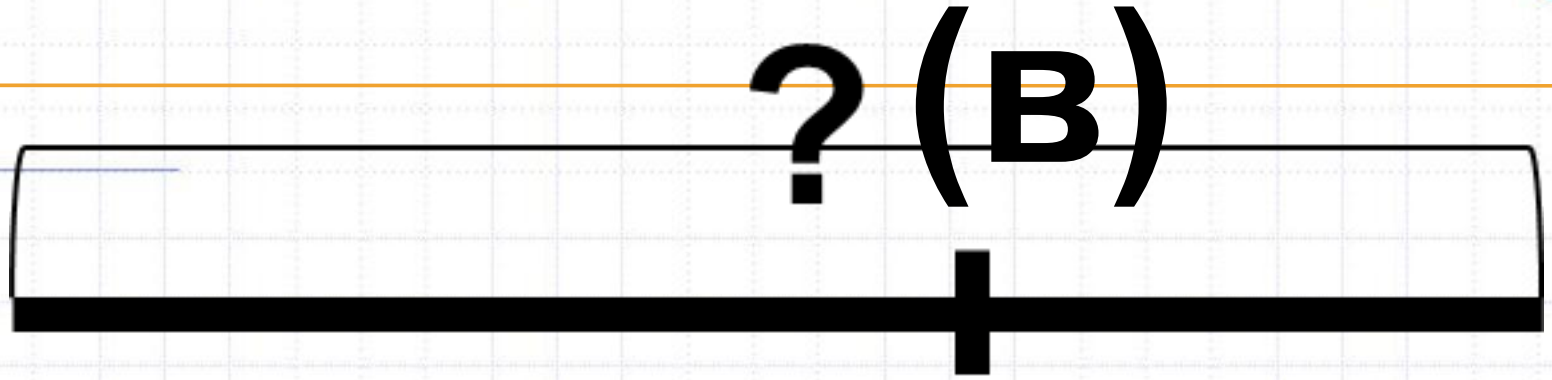

а б

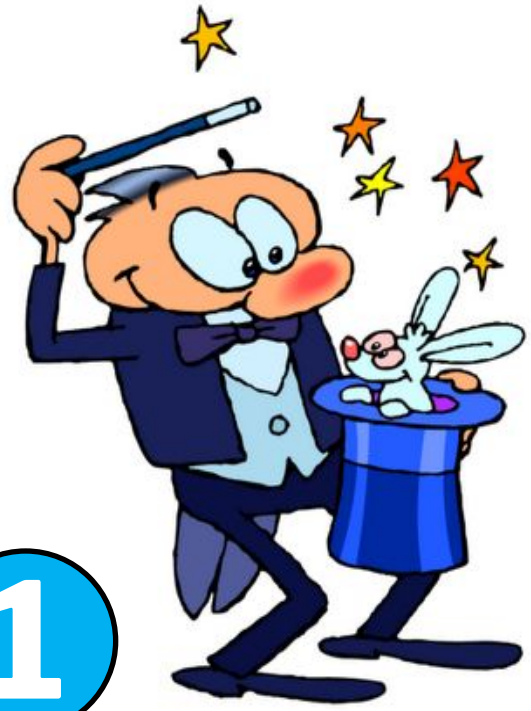

1

в

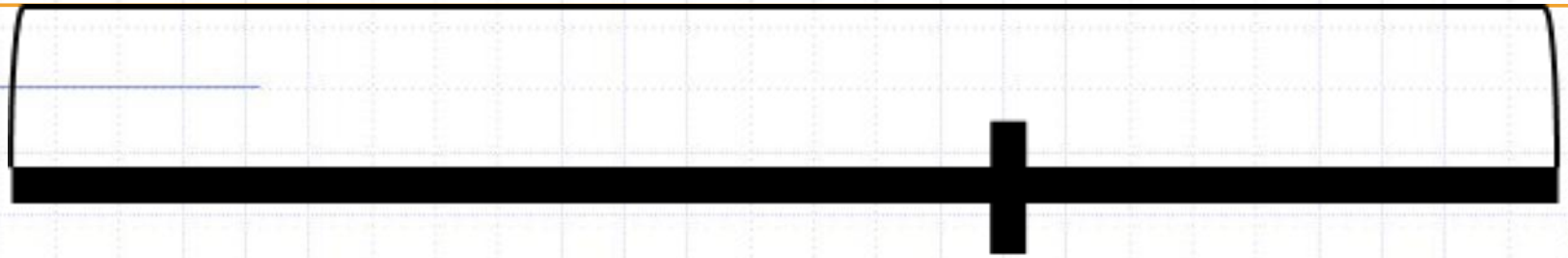

а ?(б)

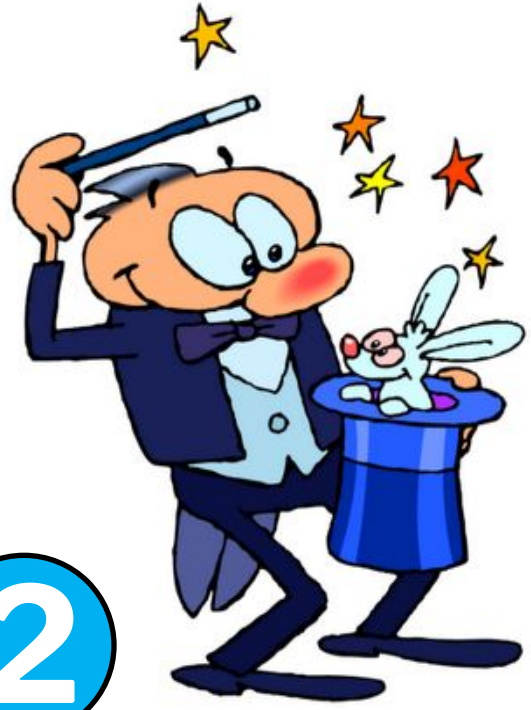

2

в

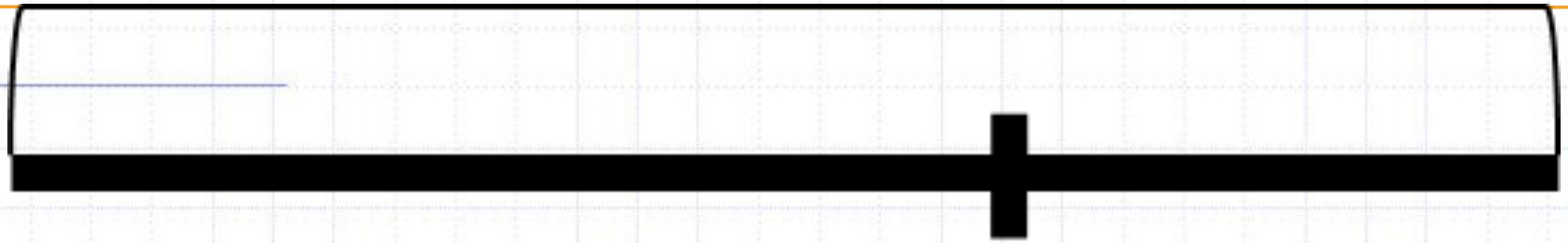

?(а) б

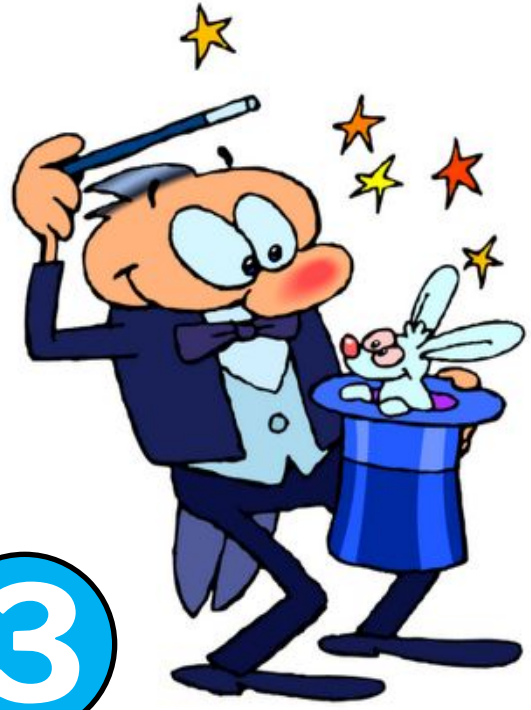

3

а

?(в)

б

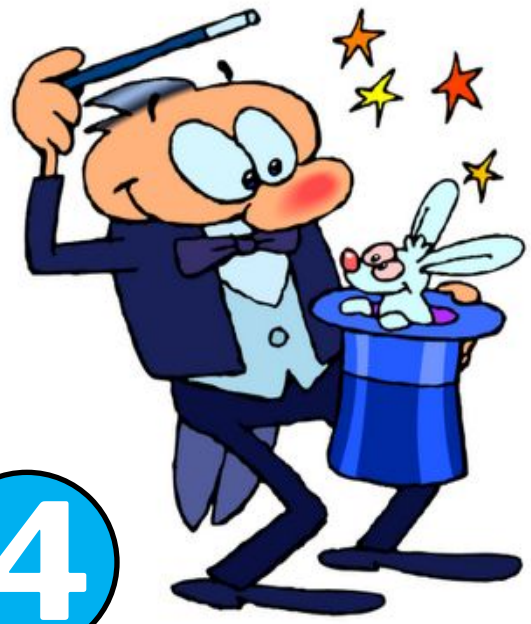

4

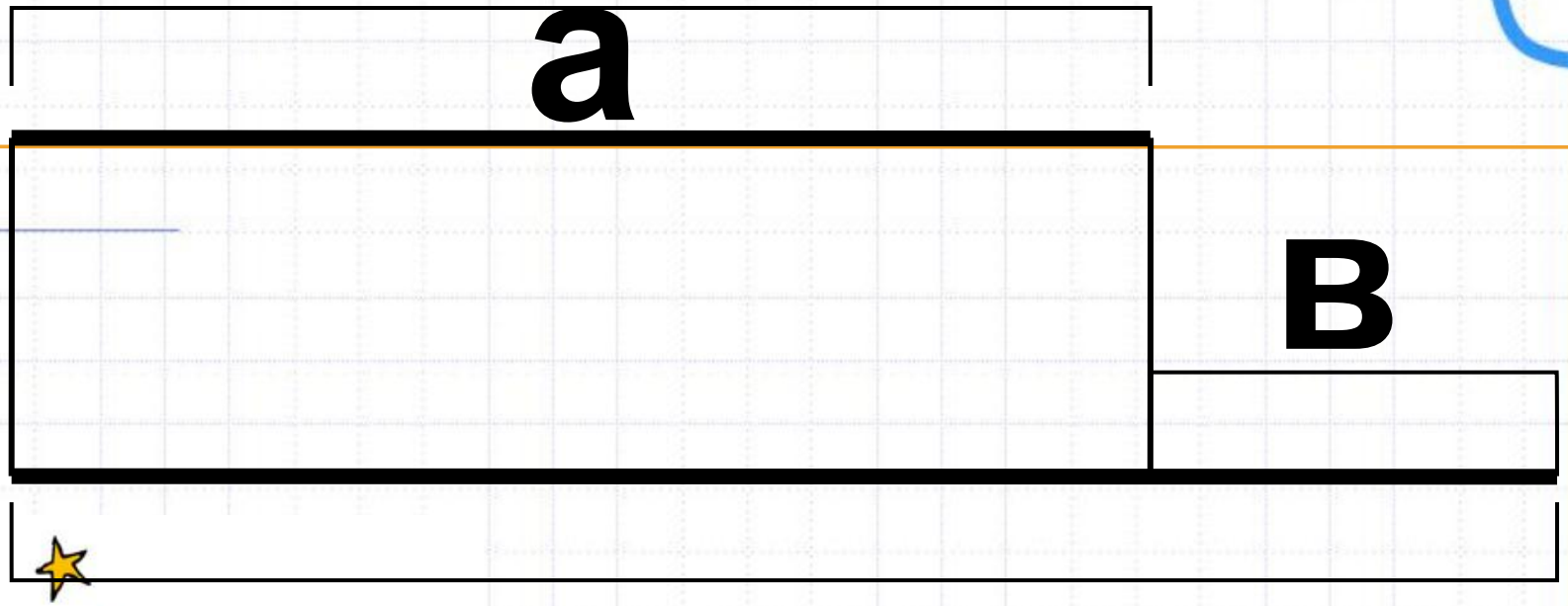

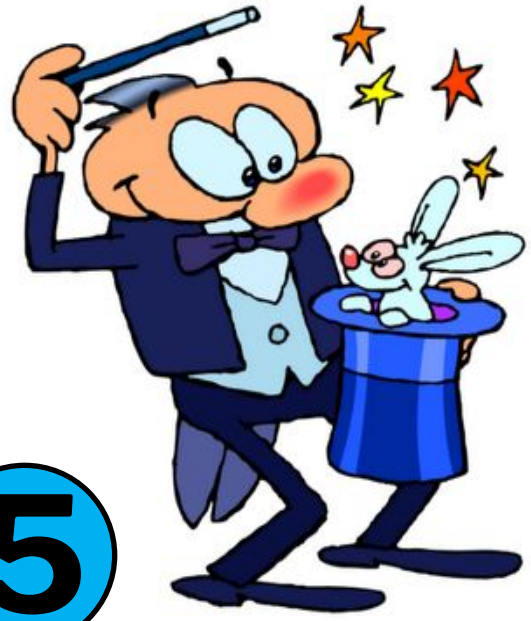

?(б)

5

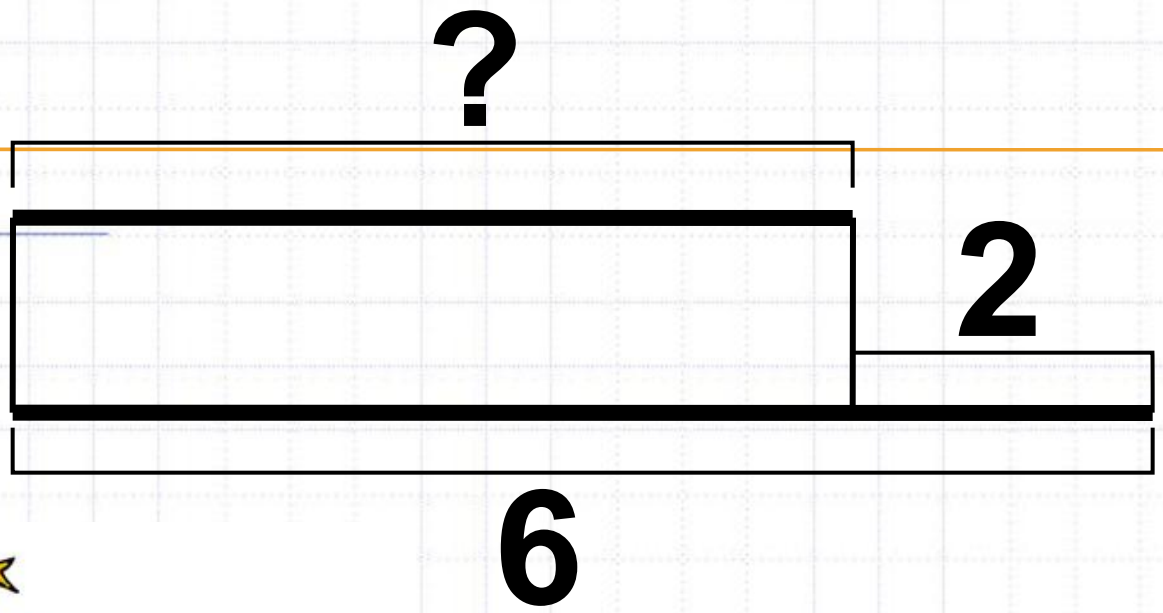

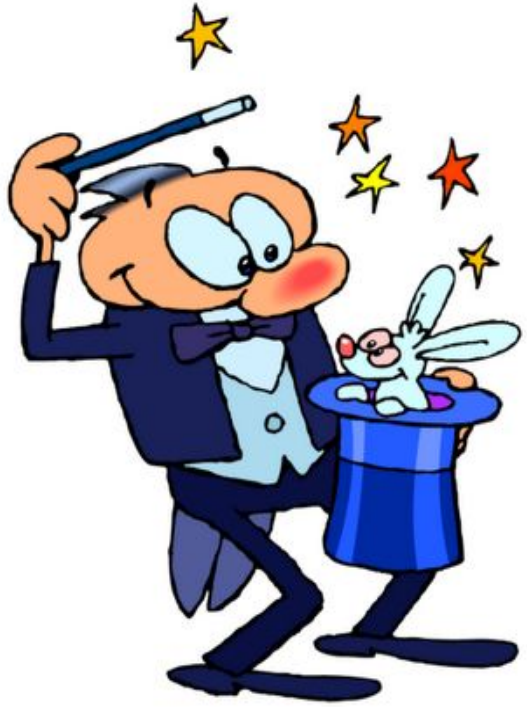

6		2	=	

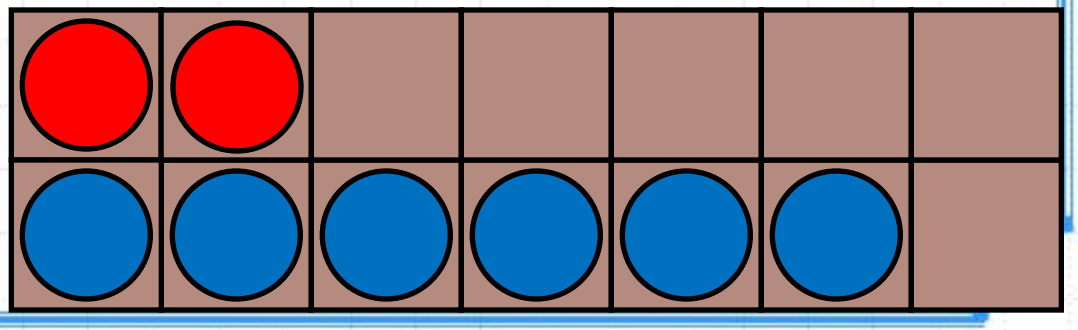

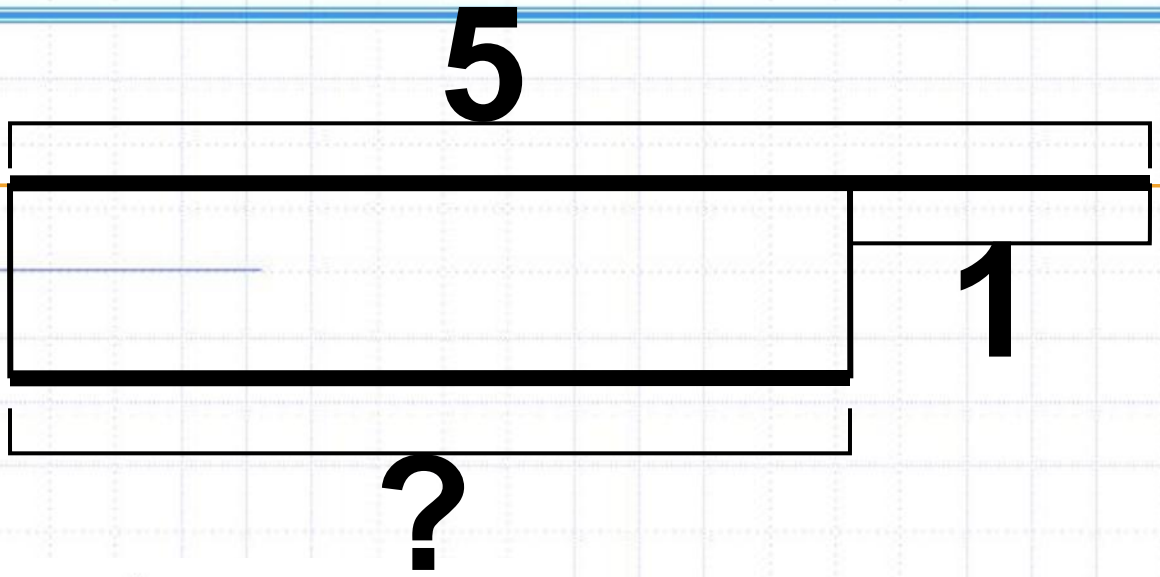

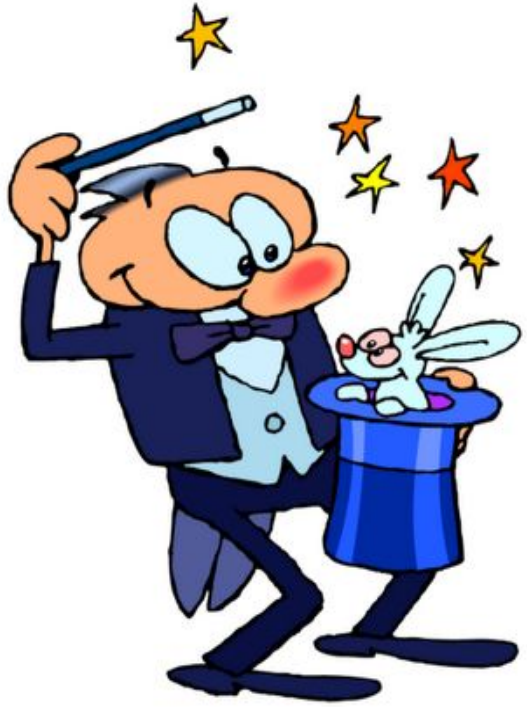

5		1	=	

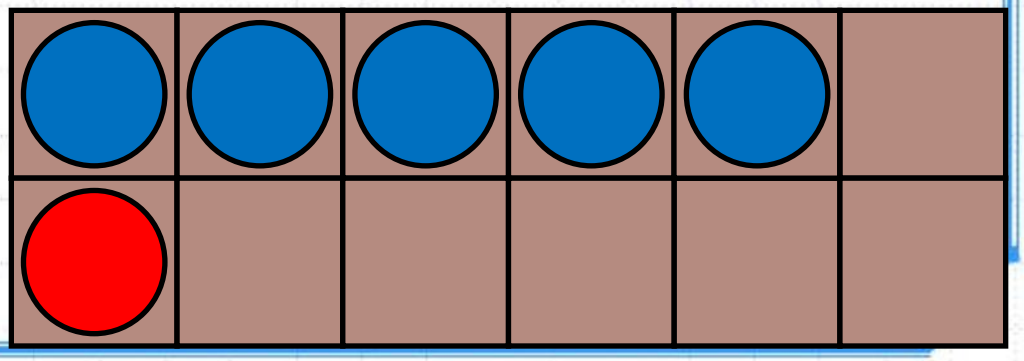

К КАКОЙ ЗАДАЧЕ СДЕЛАН РИСУНОК?

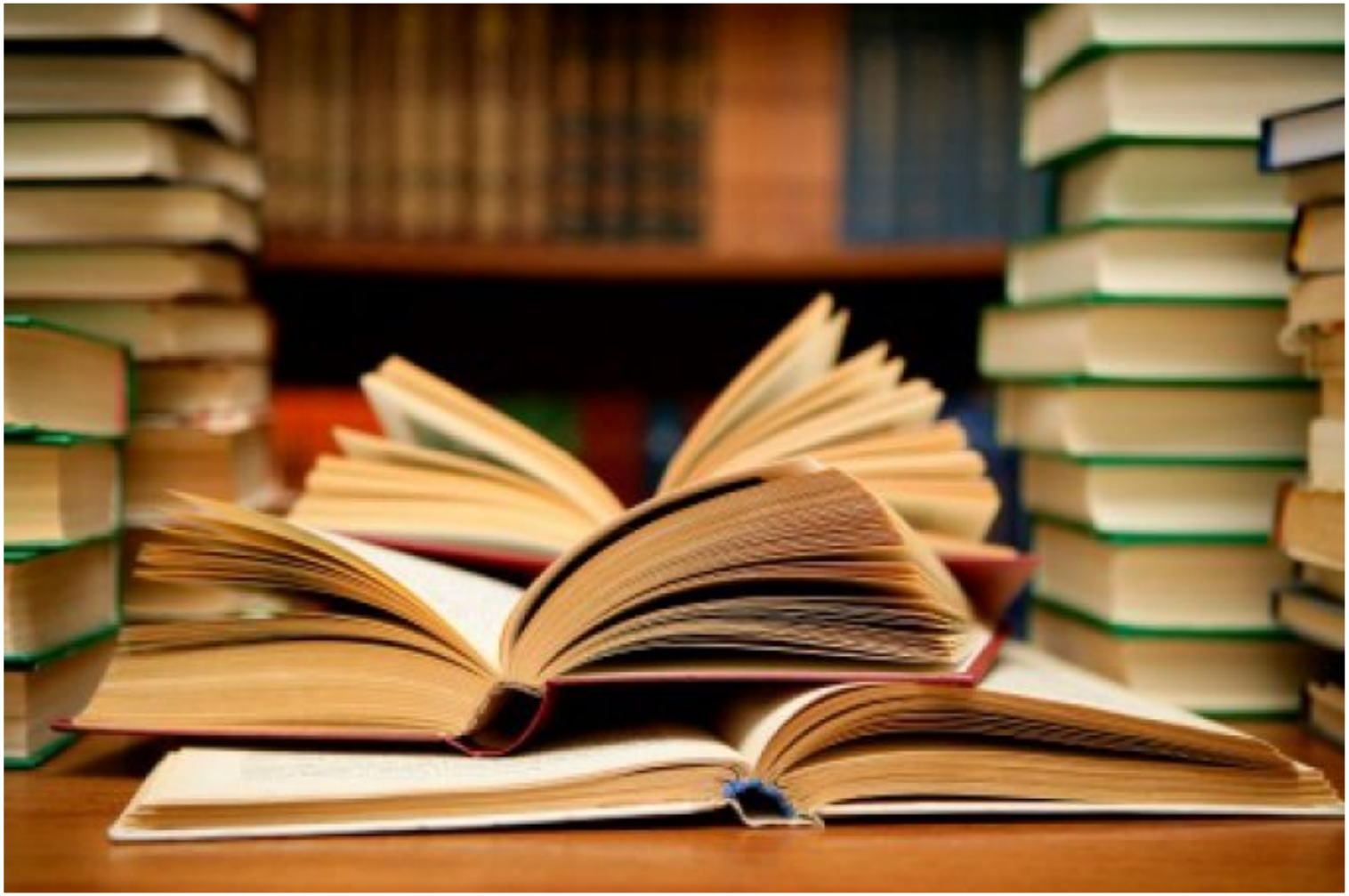

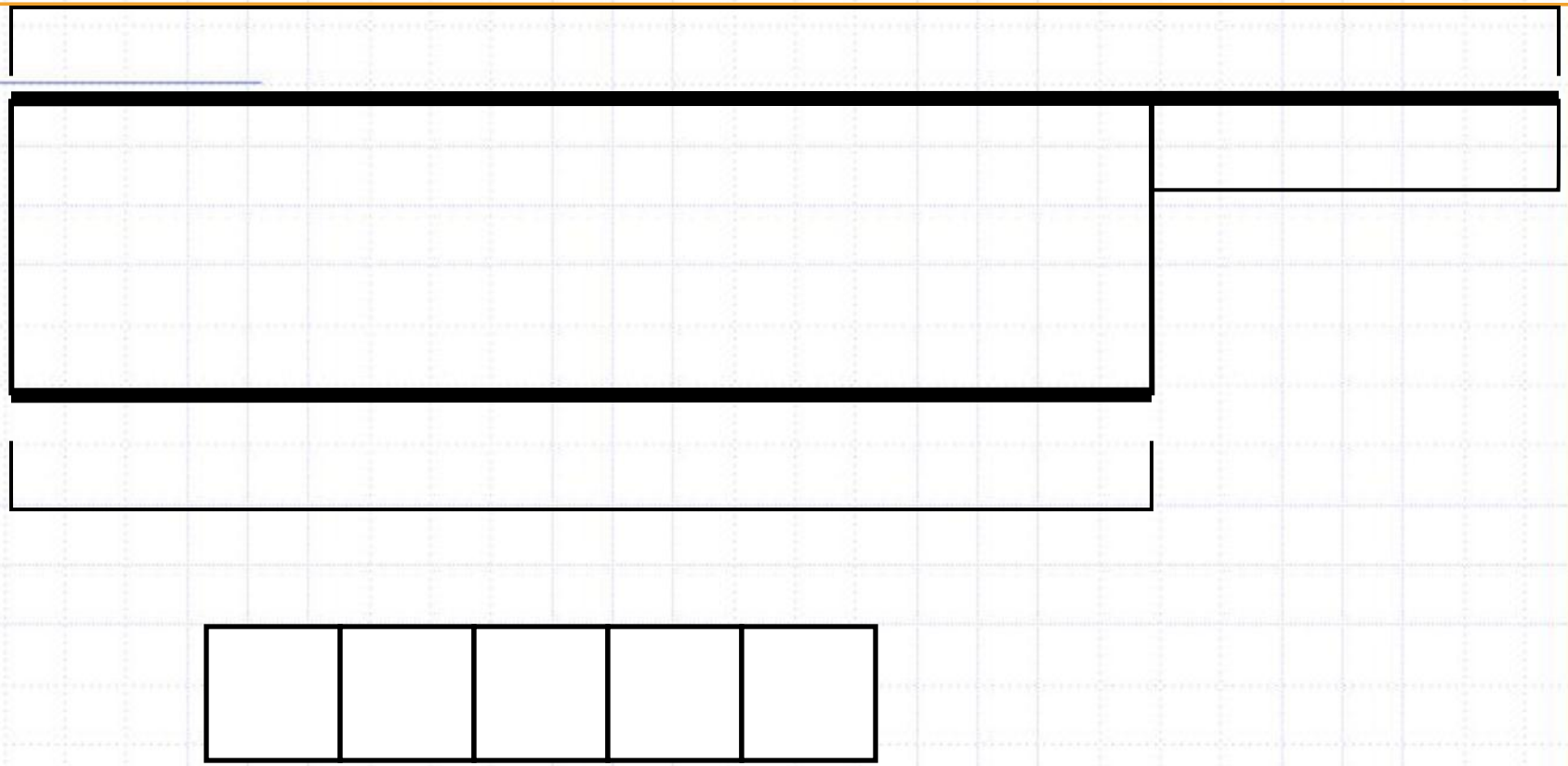

Ответ: