СТАНЦИЯ

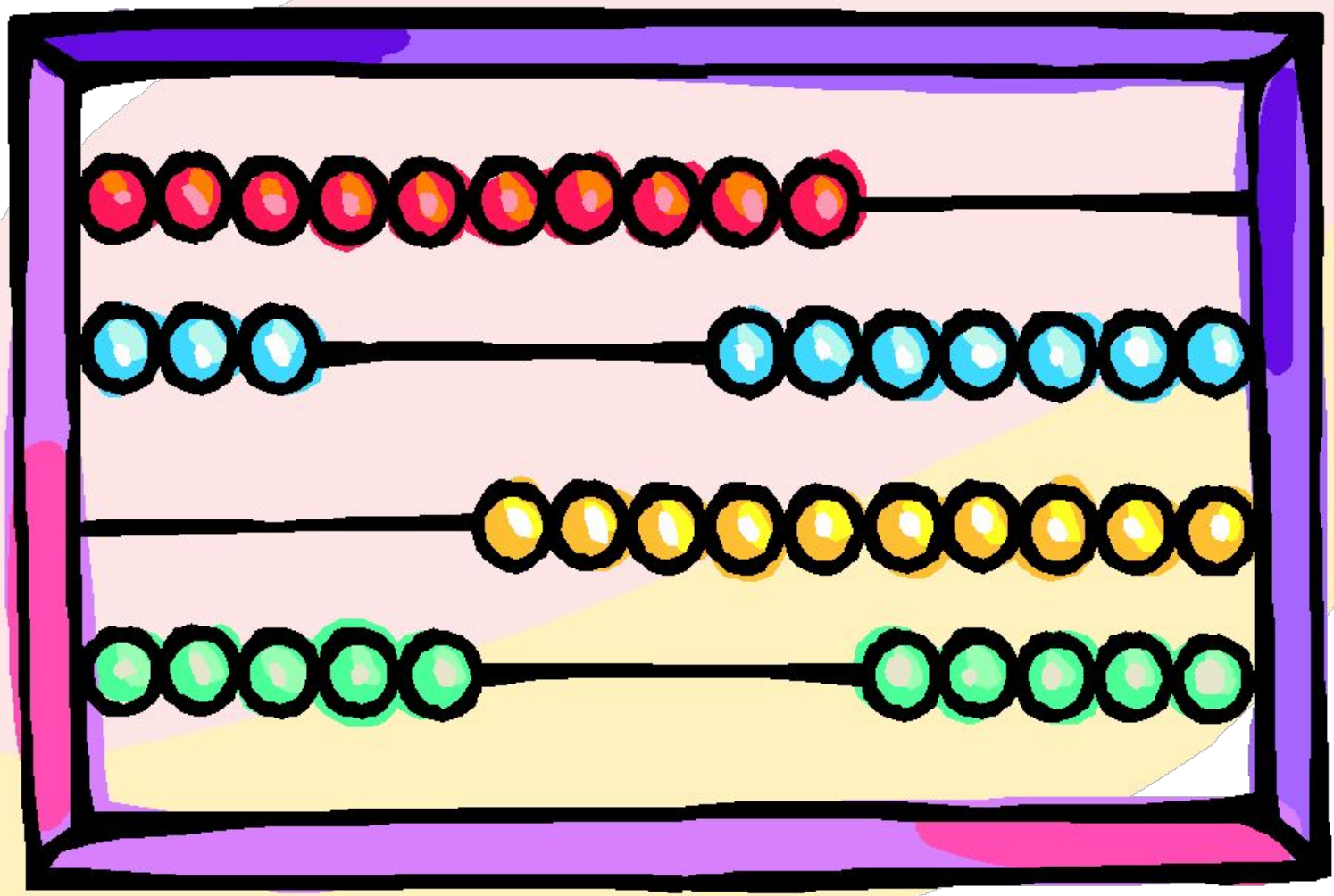

«АРИФМЕТИЧЕСКАЯ»

КОНКУРС «БРЕЙН-РИНГ»

1. Решите анаграмму: РЕНИЕУАНВ
2. Продолжите ряд: 1; 8; 16; 25; …; …; …
3. Выразите в метрах 17 дм.
4. Что такое периметр?
5. Продолжите ряд: 1; В; 5; …; …
6. Решите анаграмму: ВРАКДАТ
7. Сотую часть рубля называют копейкой, сотую часть метра – сантиметром, сотую часть гектара – аром. А как называют сотую часть любой величины?
8. Какой фигурой является центр окружности?
9. Решите анаграмму: РЕЛИЕУГНКО
10. Найдите площадь квадрата, периметр которого равен 36.
11. Назовите математический знак, используемый для записи чисел.
12. Назовите недостающее число

3	12	6
4	16	8
5	20	?

13. Продолжите ряд: 2; 5; 11; 23; 47; …
14. Решите анаграмму: ИОЕКМТЛР

15. **Решите анаграмму: ДГАРСУ**
16. **Назовите недостающее число**
    89 (27) 62
    91 (?) 18
17. **Логогриф (это новая загадка, в ней надо сначала догадаться, о каком слове идёт речь, а затем в отгаданном слове нужно дополнительно вставить одну или две буквы и получить новое слово)**

    Арифметический я знак,
    В задачнике меня найдёшь во многих строчках,
    Лишь “о” ты вставишь, зная как,
    И я – географическая точка.
18. **Чему равна площадь квадрата со стороной 100 м?**
19. **Сколько концов у пяти с половиной палок?**
20. **Чем кончается как день, так и ночь?**
21. **Сын моего отца, а мне не брат?**
22. **В каком случае мы смотрим на число 3, а говорим 15?**
23. **Я задумал число, которое меньше 240 во столько же раз, во сколько раз 30 меньше 480. Какое число задумано?**
24.

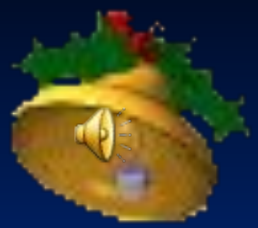

Сумма трёх чисел равна их произведению. Эти числа различны и однозначны. Найти их.

Внимание!

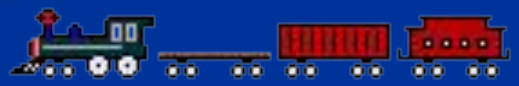

Поезд останавливается…
Просьба к пассажирам - покинуть свои вагоны…