Тема урока:
«Начальные геометрические сведения. Параллельные прямые»

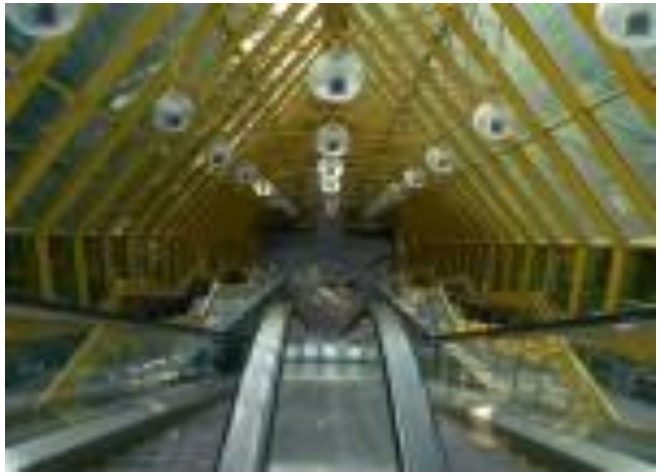

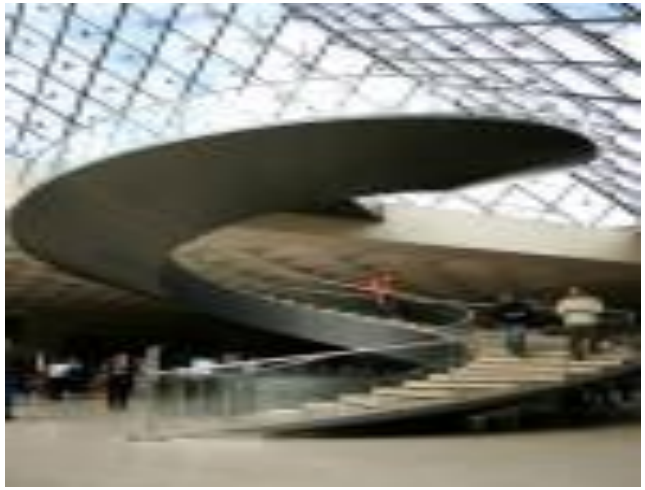

Цели урока:

- ***Систематизировать теоретические знания по теме урока***

- ***совершенствовать навыки решения задач***

- ***развитие логического мышления***

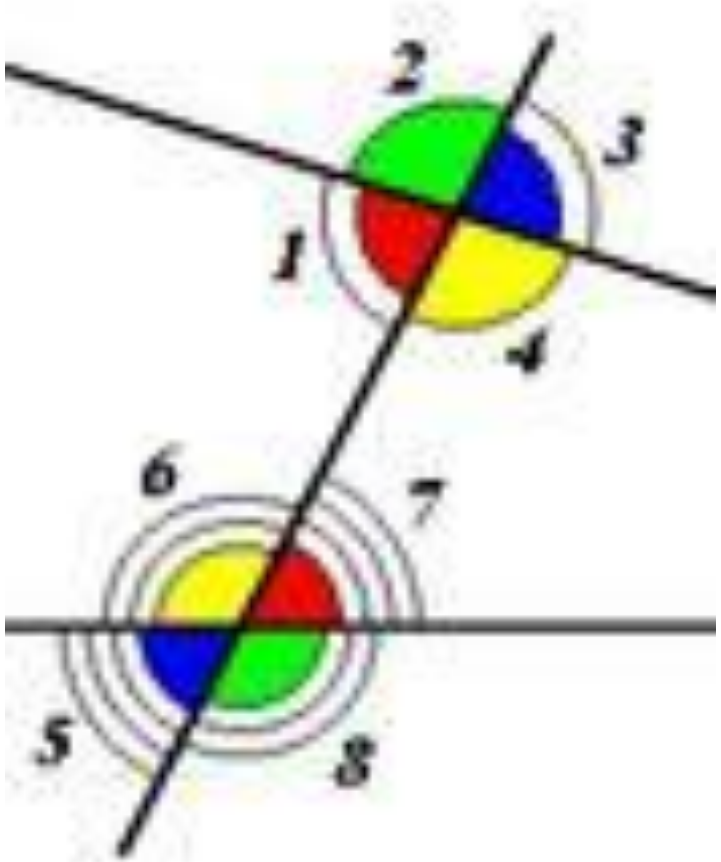

Повторение

Таблица 3. Параллельные прямые и углы

Углы, образованные при пересечении прямых		
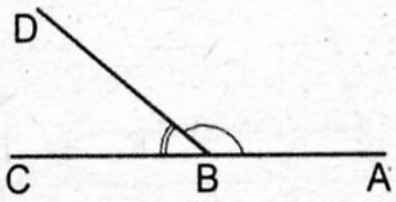	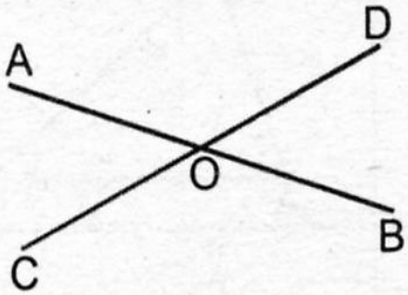	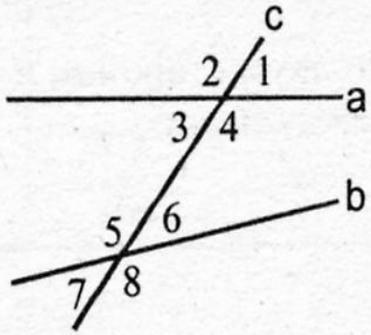
$\angle ABD$ и $\angle DBC$ – смежные $\angle ABD + \angle DBC = 180°$	$\angle AOC$ и $\angle BOD$ – вертикальные $\angle AOD$ и $\angle BOC$ – вертикальные $\angle AOC = \angle BOD$; $\angle AOD = \angle BOC$	$\angle 1$ и $\angle 6$; $\angle 4$ и $\angle 8$ – соответственные $\angle 2$ и $\angle 5$; $\angle 3$ и $\angle 7$; $\angle 3$ и $\angle 5$ – односторонние $\angle 4$ и $\angle 5$; $\angle 3$ и $\angle 6$; $\angle 4$ и $\angle 5$ – накрест лежащие

Свойства параллельных прямых

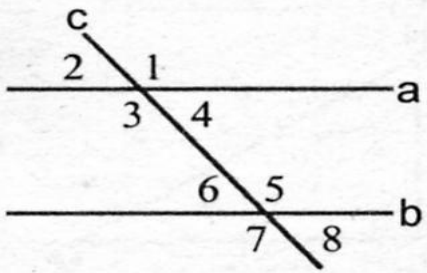

Если $a \parallel b$, то:

1) $\angle 1 = \angle 5$, $\angle 4 = \angle 8$, $\angle 2 = \angle 6$, $\angle 3 = \angle 7$
(соответственные углы равны)
2) $\angle 4 = \angle 6$, $\angle 3 = \angle 5$
(накрест лежащие углы равны)
3) $\angle 4 + \angle 5 = 180°$, $\angle 3 + \angle 6 = 180°$
(сумма односторонних углов равна 180°)

Признаки параллельности прямых

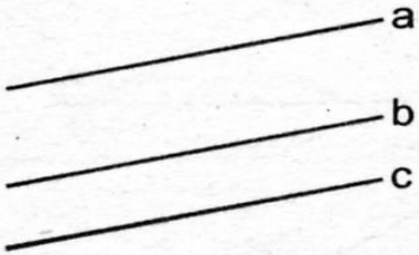

Если $a \parallel b$, $b \parallel c$,
то $a \parallel c$.

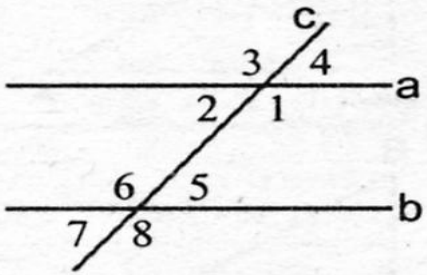

Если:

1) $\angle 1 = \angle 6$ ($\angle 2 = \angle 5$),
то $a \parallel b$.
2) $\angle 4 = \angle 5$ ($\angle 3 = \angle 6$,
$\angle 2 = \angle 7$, $\angle 1 = \angle 8$),
то $a \parallel b$.
3) $\angle 1 + \angle 5 = 180°$
($\angle 2 + \angle 6 = 180°$),
то $a \parallel b$.

Аксиома параллельности прямых

Через точку, не лежащую на данной прямой, проходит только одна прямая, параллельная данной.

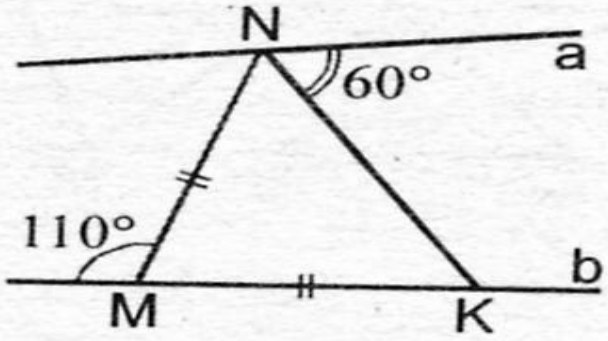

Рис. 329

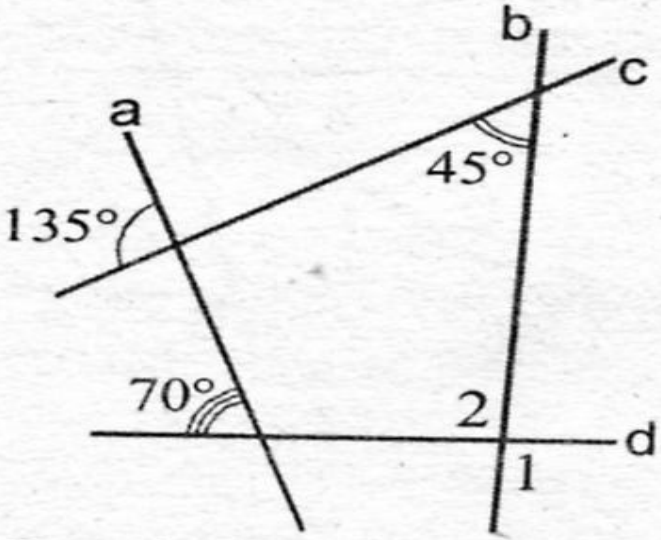

Рис. 330

1. Рис. 329. Параллельны ли прямые *a* и *b*?

2. Рис. 330. *Найти*: ∠1, ∠2.

Решение задач

1. Рис. 329. Параллельны ли прямые a и b?
2. Рис. 330. *Найти*: $\angle 1$, $\angle 2$.
3.

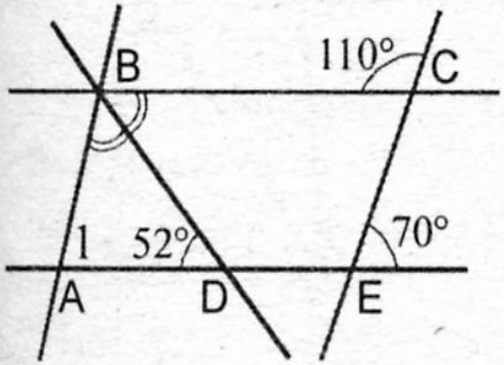

Рис. 331

Рис. 331. BD – биссектриса ABC.
   Найти: $\angle 1$.
4.

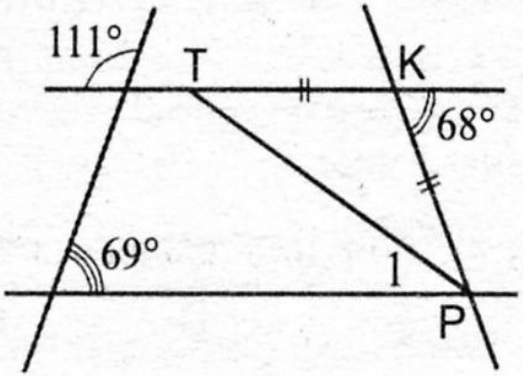

Рис. 332

Рис. 332. $TK = KP$.
   Найти: $\angle 1$.
5.

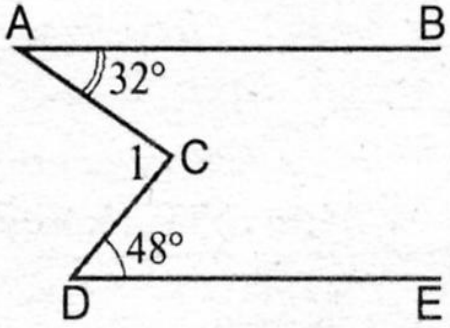

Рис. 333

Рис. 333. *Найти*: $\angle 1$.

Самостоятельная работа

Задача 1.

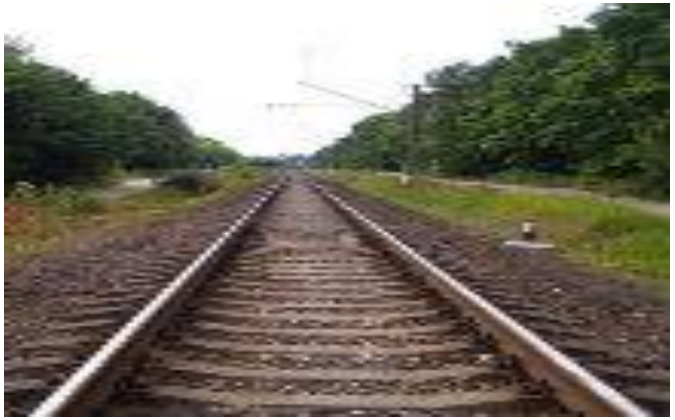

На сторонах AB, BC и AC треугольника ABC отмечены точки D, E, F соответственно так, что углы BDE и BFC равны по 34 градуса, угол DEF равен 52 градуса.

а) найдите угол EFC.

б) Пересекаются ли прямые AB и FE? Если да, то найдите угол между ними.

Задача 2

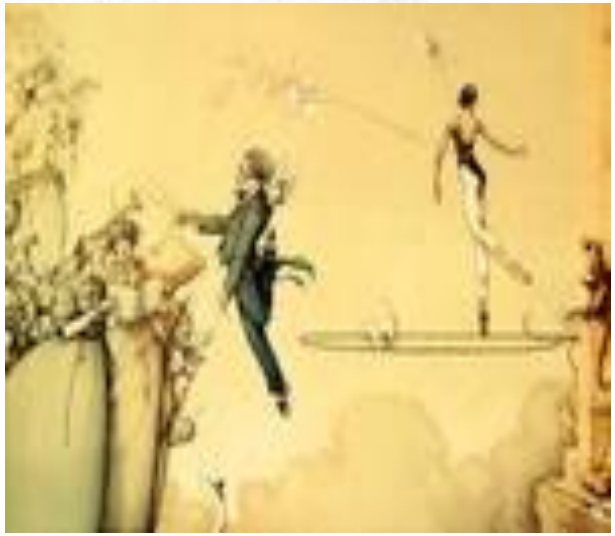

Биссектриса угла A треугольника ABC пересекает сторону BC в точке K. На стороне AB отмечена точка N так, что $AN = NK$. Найдите углы треугольника ANK, если известно, что $\angle ABC = 40°$, а разность углов BAC и ACB равна $20°$.

Задача 3

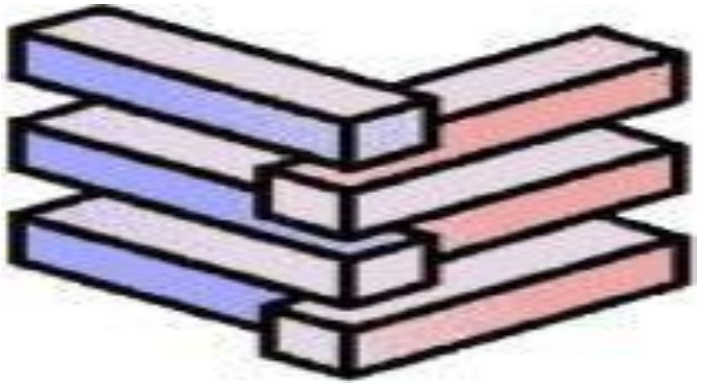

Через точку K, лежащую на стороне AB треугольника ABC, параллельно биссектрисе угла A проведена прямая. Эта прямая пересекает продолжение стороны AC за точку A в точке M. Докажите, что $MA = AK$.

Домашнее задание:

Пользуясь дополнительной литературой, подготовить сообщение или презентацию по темам:

- Развитие геометрии до нашей эры
- Геометрия Лобачевского
- Декарт и его вклад в развитие геометрии

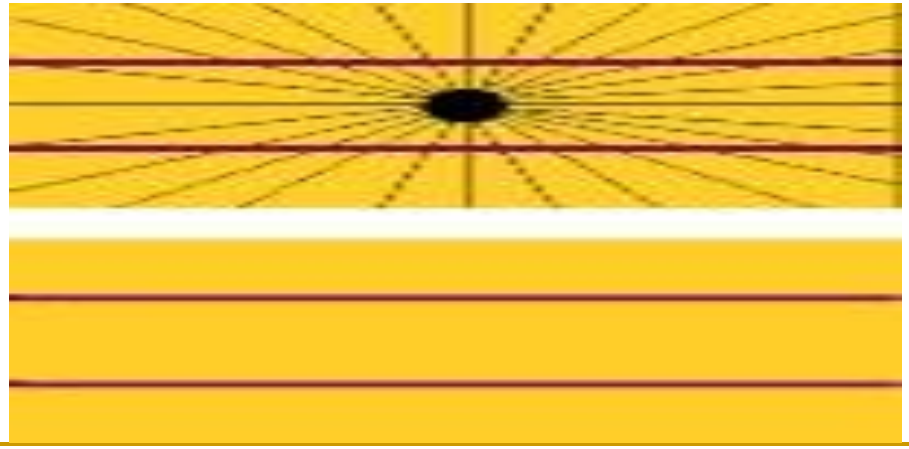