

Реши примеры

$6+9$

$14-8$

$23-20$

$46-6$



$52+1$

$67-1$

$77+0$

$87-87$

Задание «Угадай число»



Угадай

ЛИ100К

Р1А


РОНА

100ЛИЦА







7Я


40А

Из каких фигур состоит человечек?




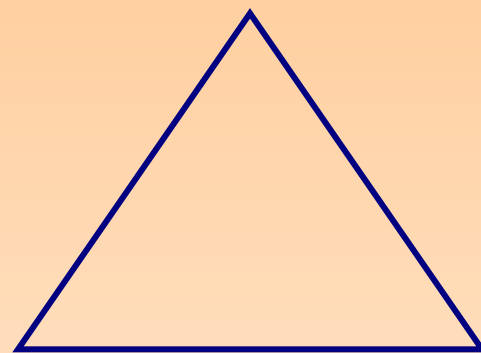
Знаешь ли ты эти фигуры?







Взаимное расположение фигур на плоскости

Плоские геометрические фигуры

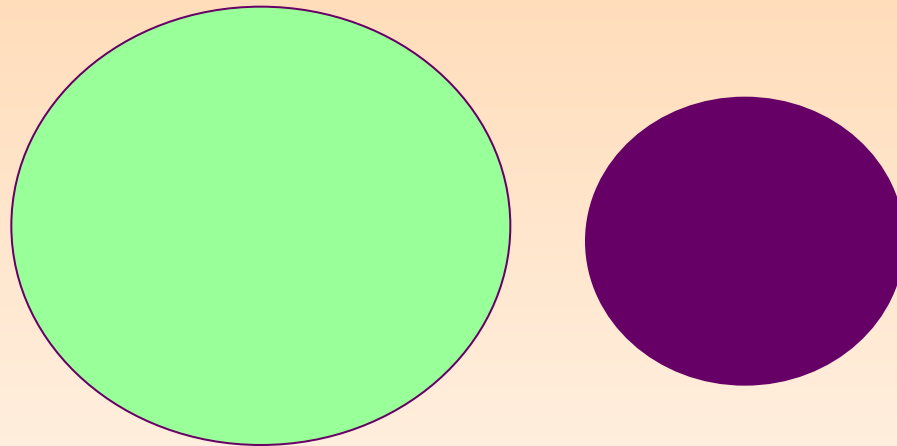


Расположение фигур на плоскости



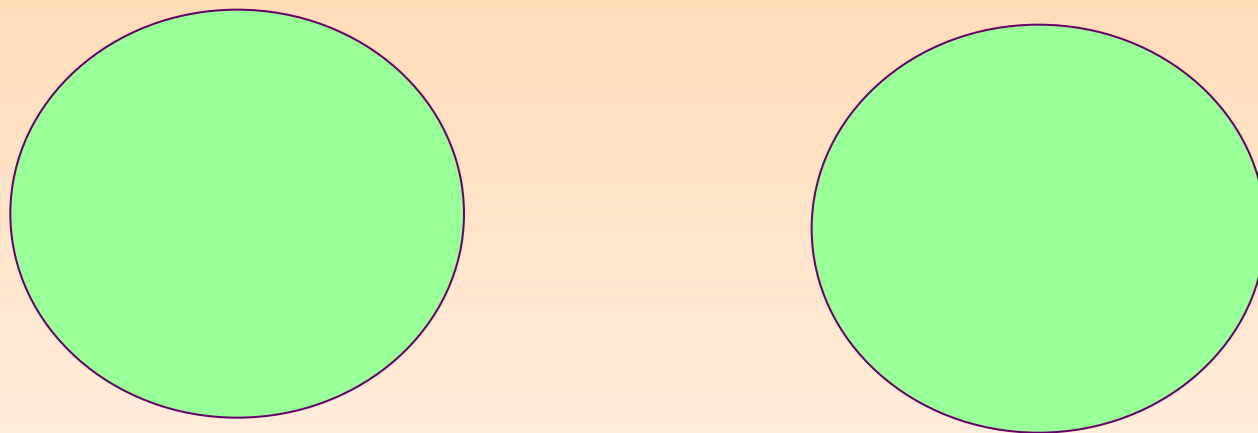
Пересекаются

Расположение фигур на плоскости




Лежит внутри

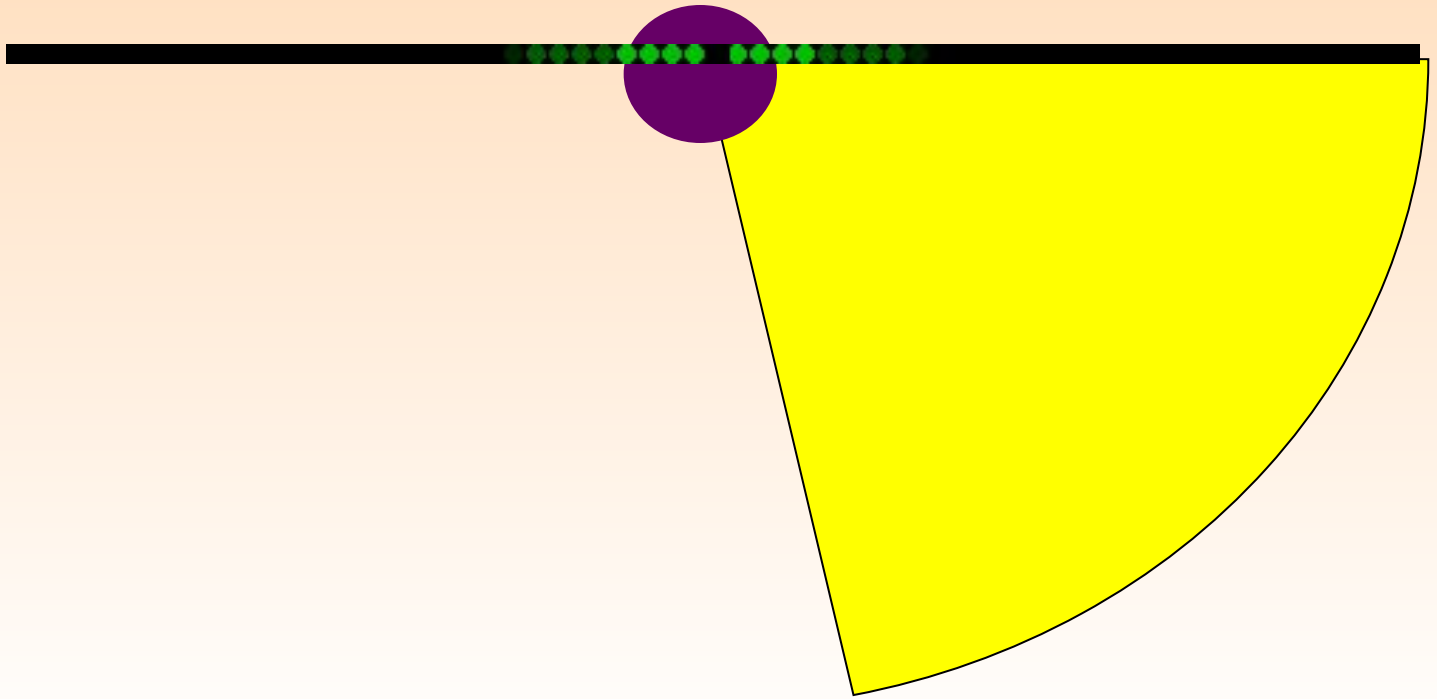
Расположение фигур на плоскости



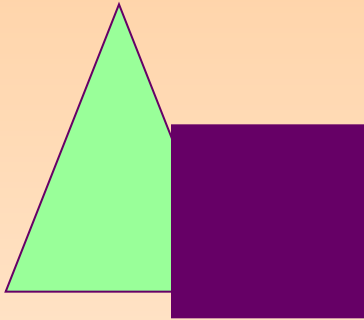
Не пересекаются

Физминутка для глаз







Найди ошибку



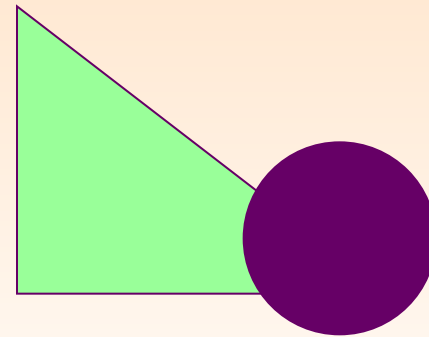
1



2



3



4

Составь и реши задачу

Взяли- 8 кн

Осталось -12 кн


Было - ? кн

Составь и реши задачу

Было -18 марок

Наклеили - ? марок

Стало- 28 марок



МОЛОДЦЫ!

СПАСИБО ЗА РАБОТУ!