Больше. Меньше. Столько же.

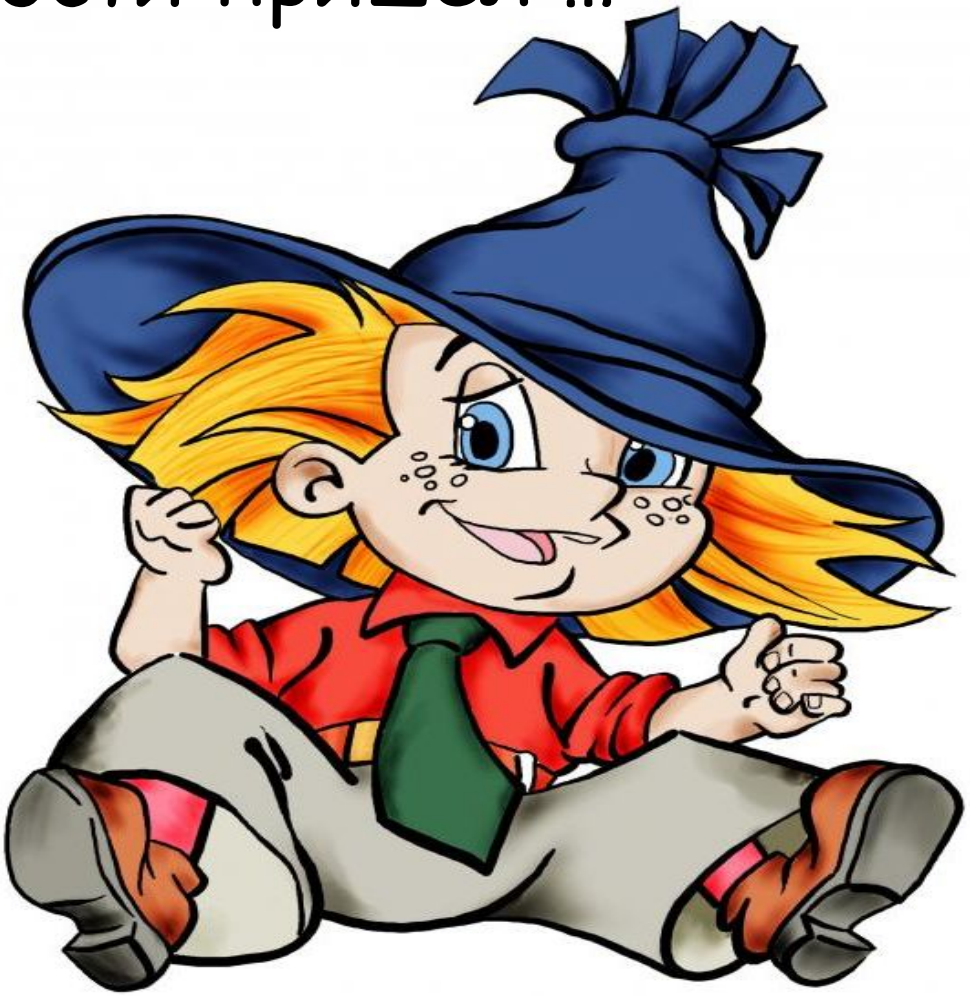

- К нам в гости пришел …

-Помогите мне, ребята, разобраться: чего больше, чего меньше!

- Положите в верхней правый угол красный кружок,
- в нижний левый угол – синий,
- выложите в центре фигуру домика с красной треугольной крышей и красным квадратом в основании

А у вас так же получилось?

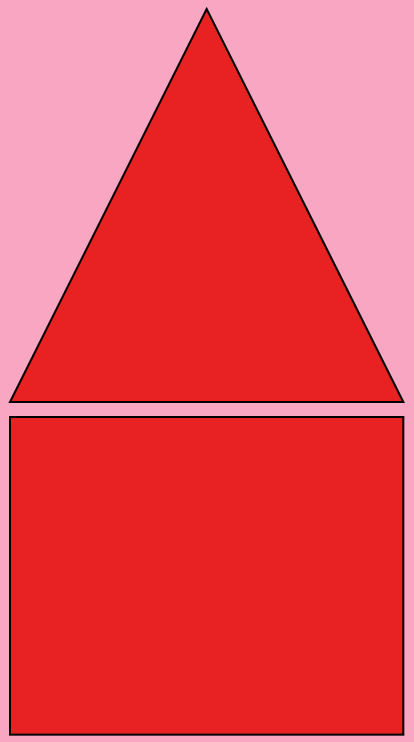

Фигур какого цвета больше?

- Красного

Почему?

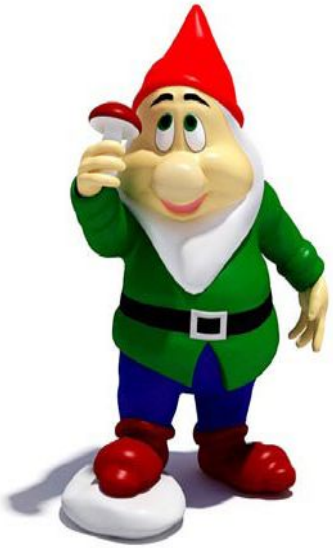

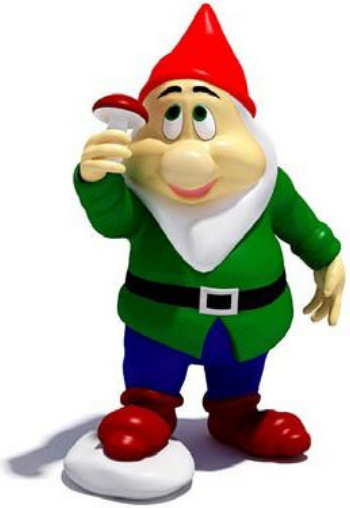

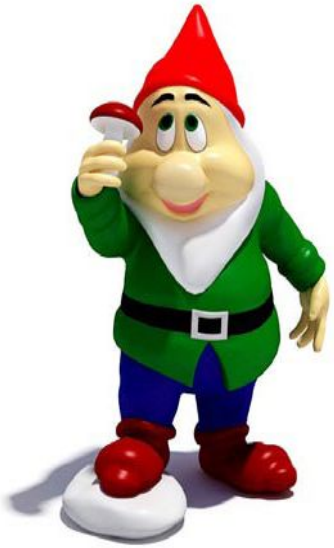

3 больше, чем 1

Кого больше?

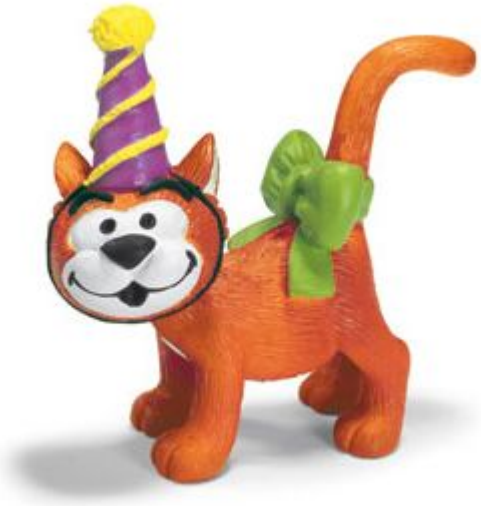
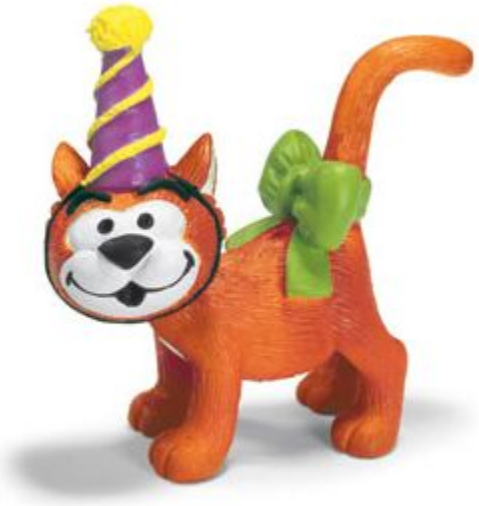

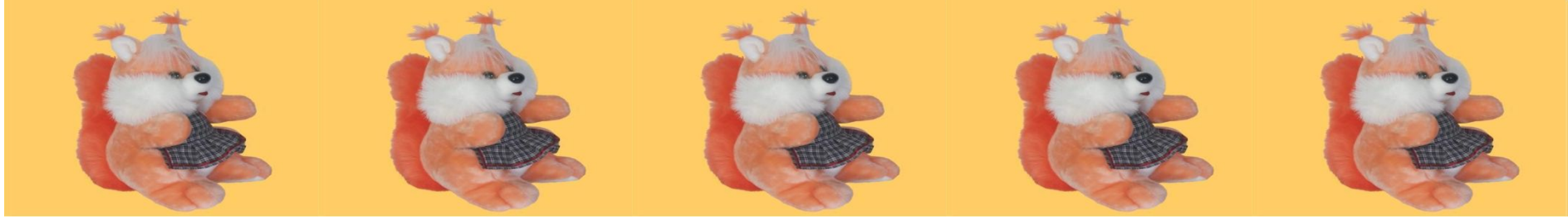

- Нарисуйте столько синих кружков, сколько на доске белочек.

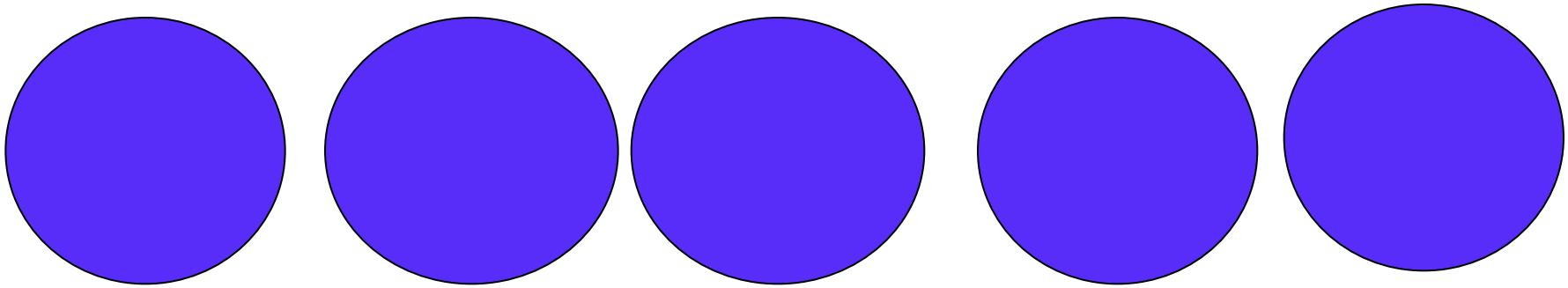

Нарисуйте столько красных кружков, сколько на доске зайчиков.

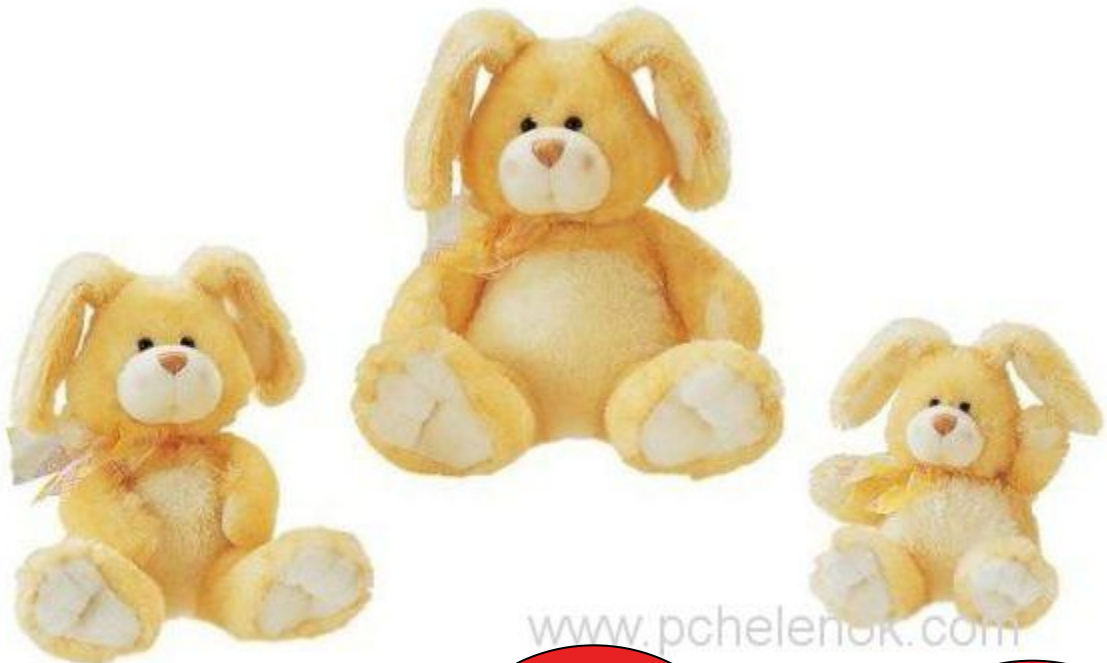

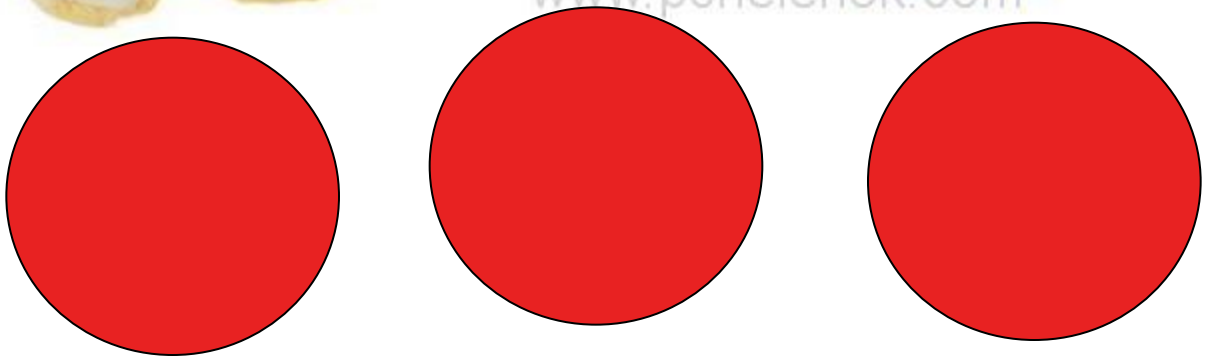

Каких квадратов больше?

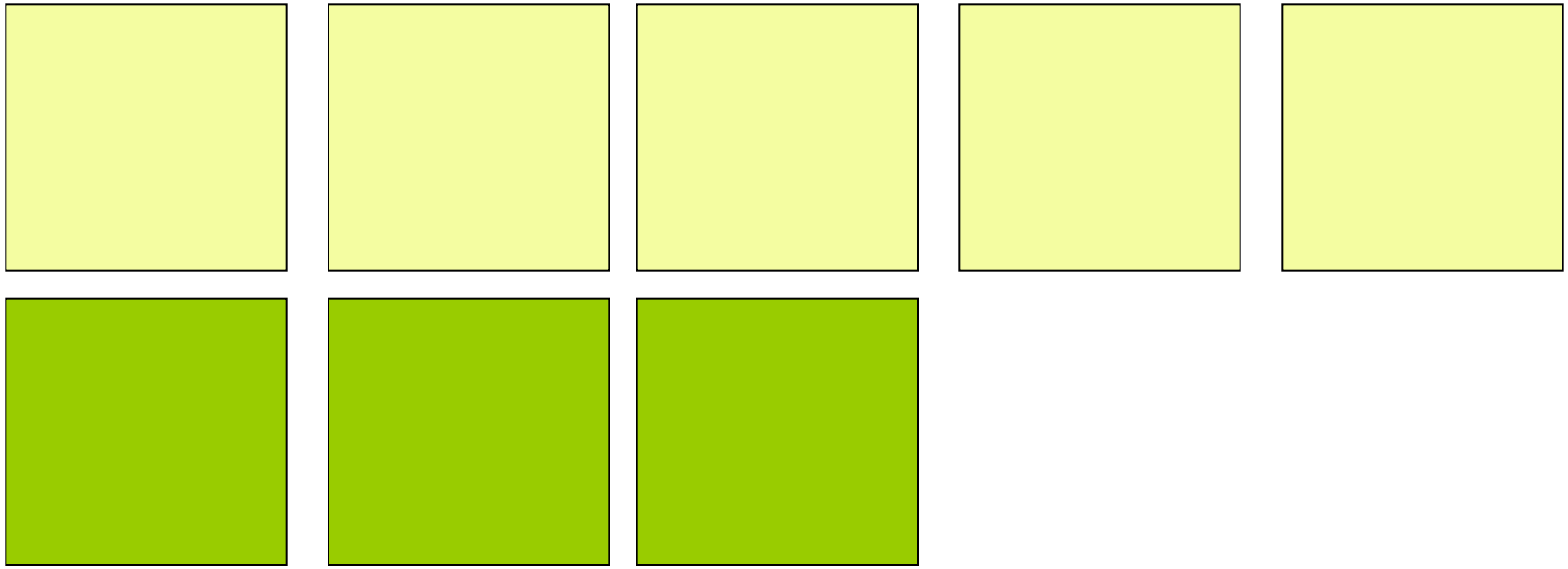

Установим парное соответствие.

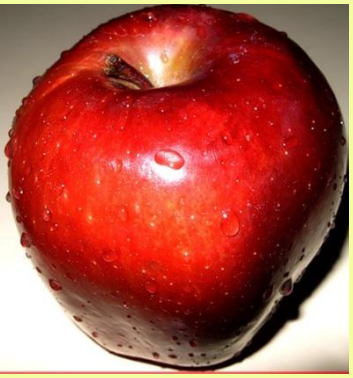

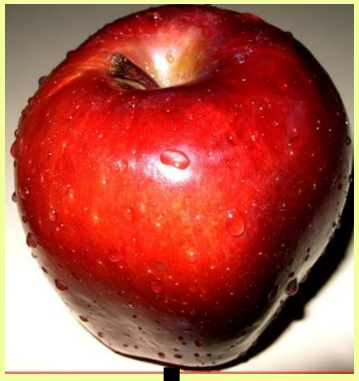

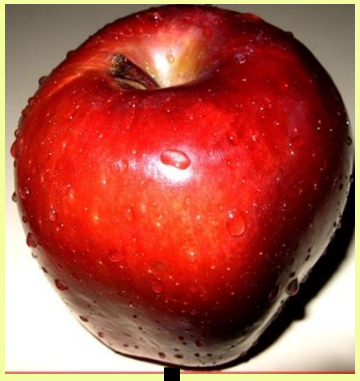

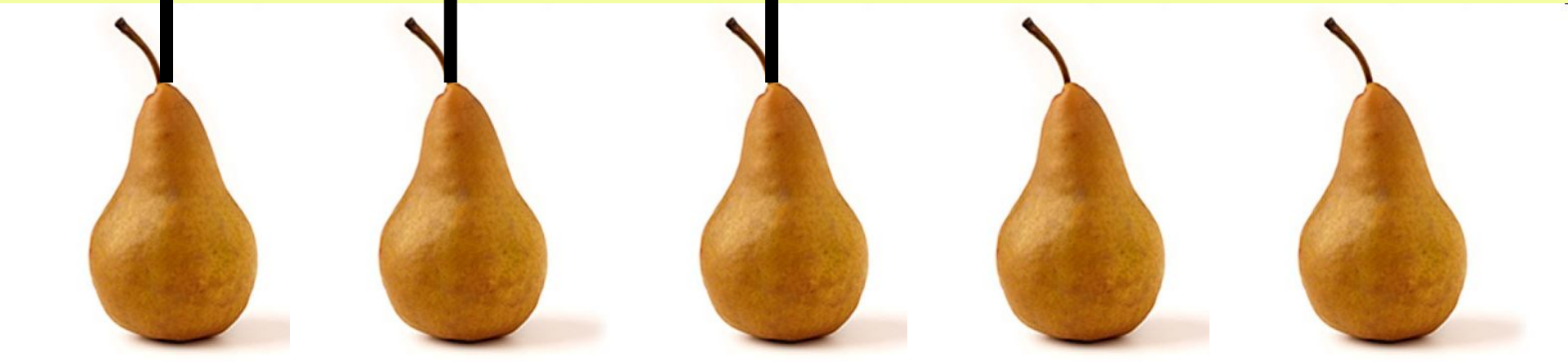

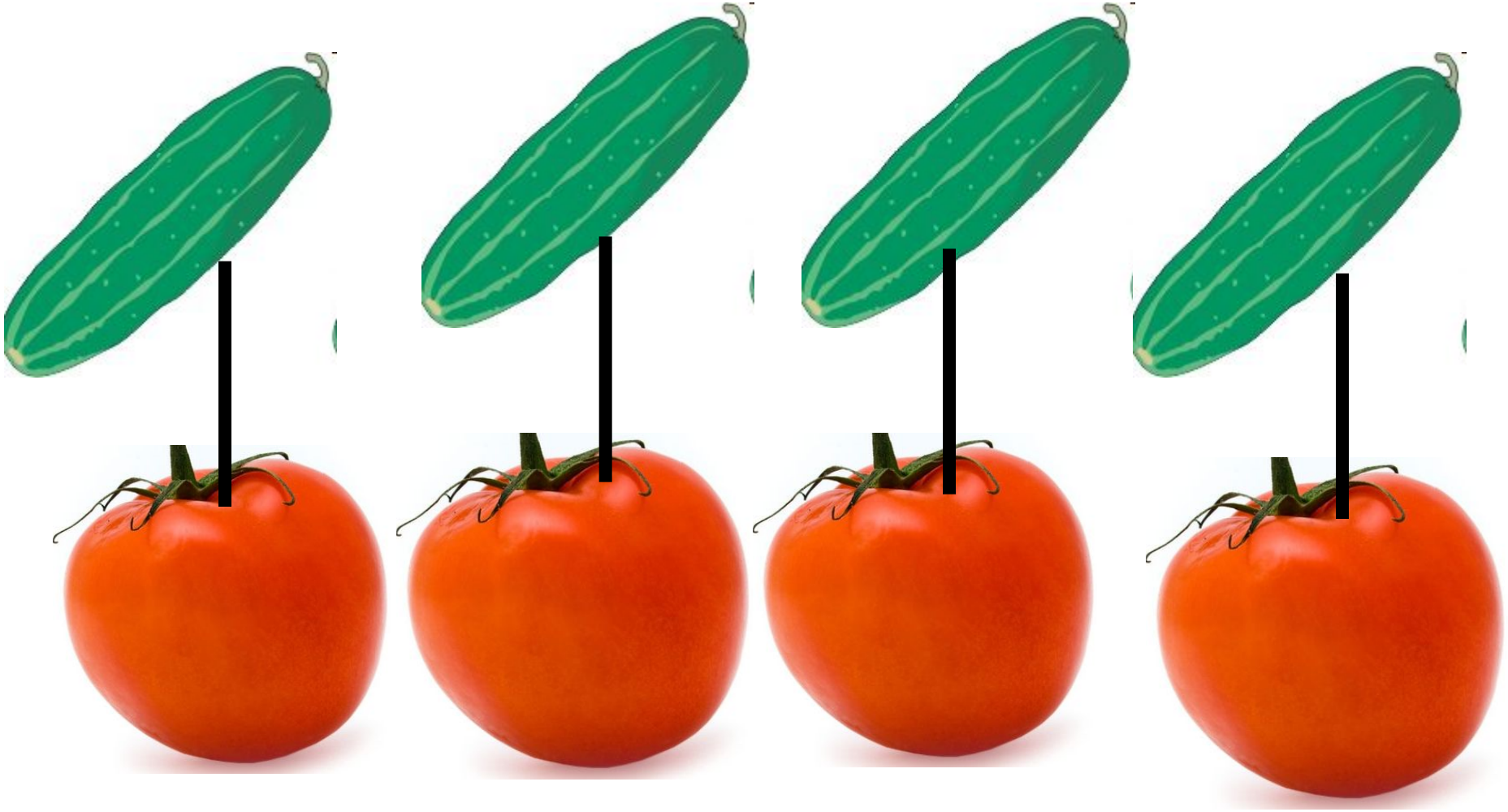

Спасибо за помощь!

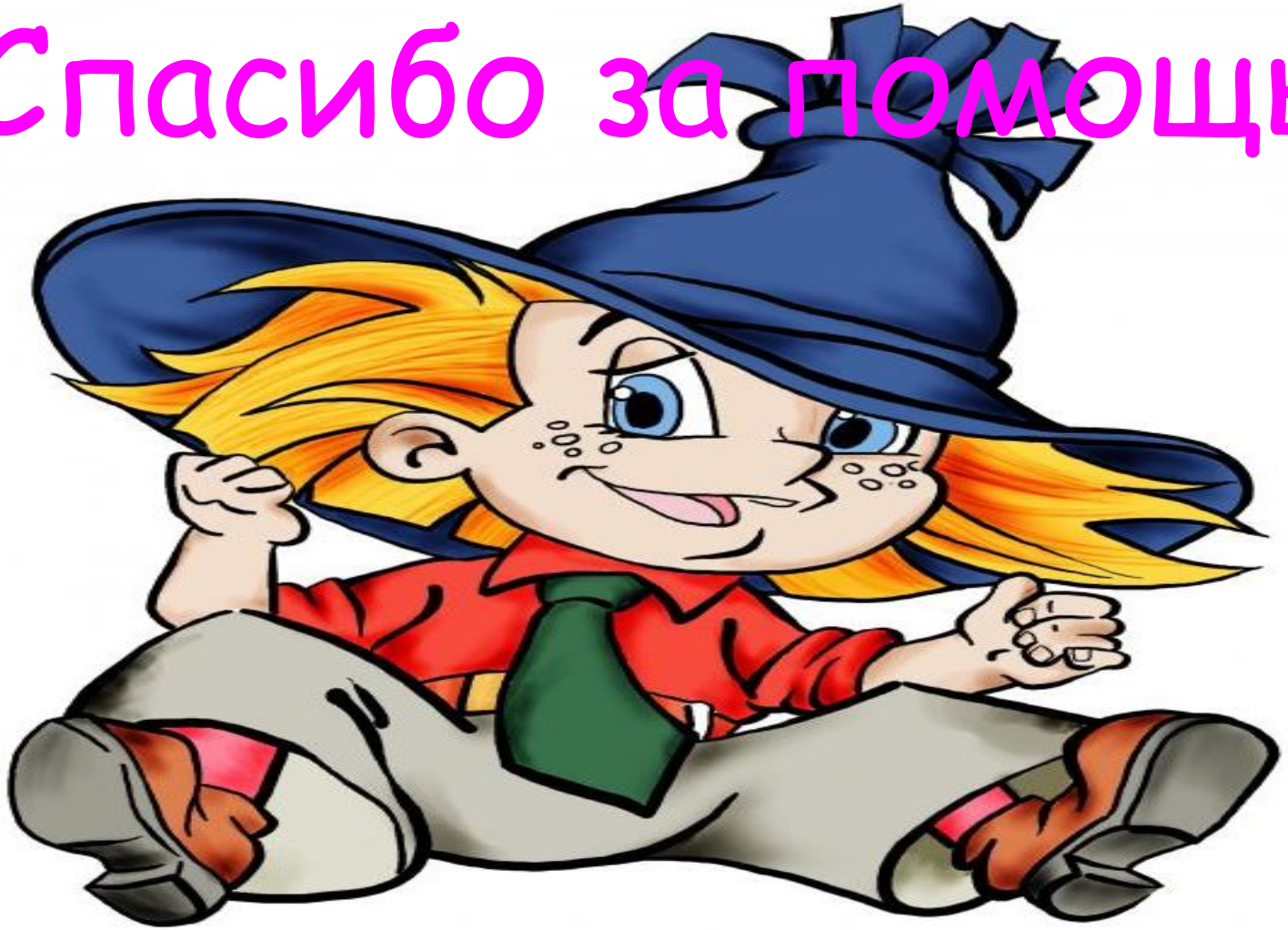

До новых встреч!