Клеточное строение листа

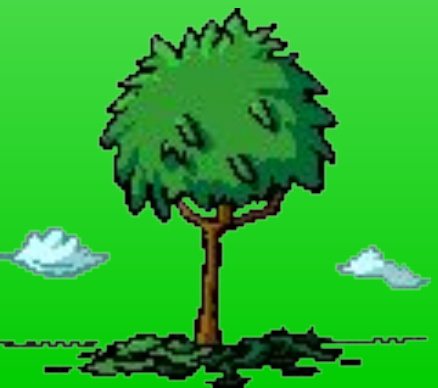

Демонстрационная лабораторная работа

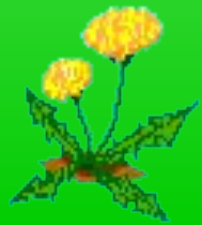

Цель работы: **сформировать знания о клеточном строении листа; закрепить понятия «клетка, ткань»; продолжить формирование умений сравнивать, делать выводы.**

Оборудование: готовые микропрепараты эпидермиса листа герани и листа камелии, лист фиалки.

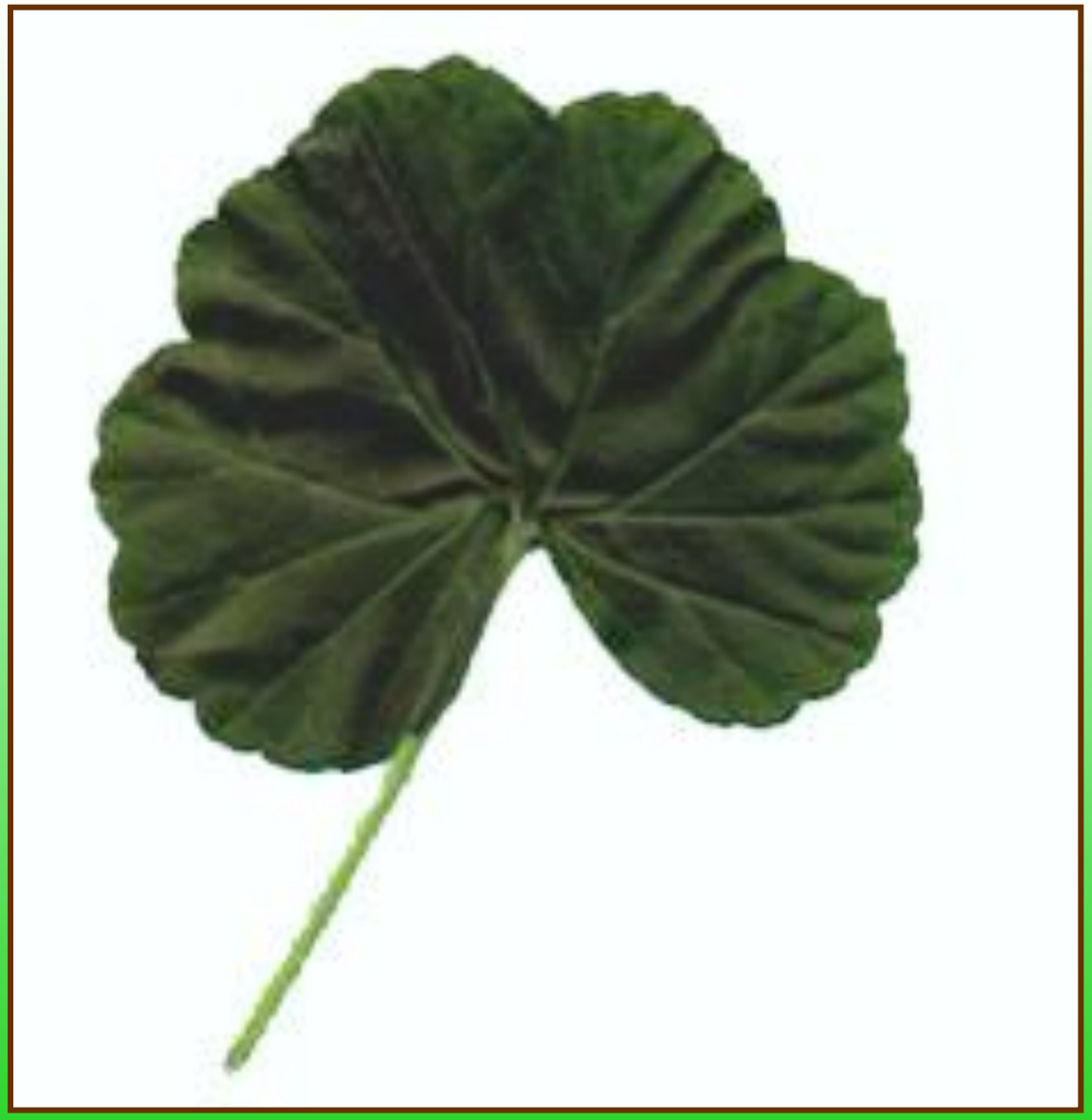

Лист герани - «живой», сканированный.

Поперечный срез листа фиалки

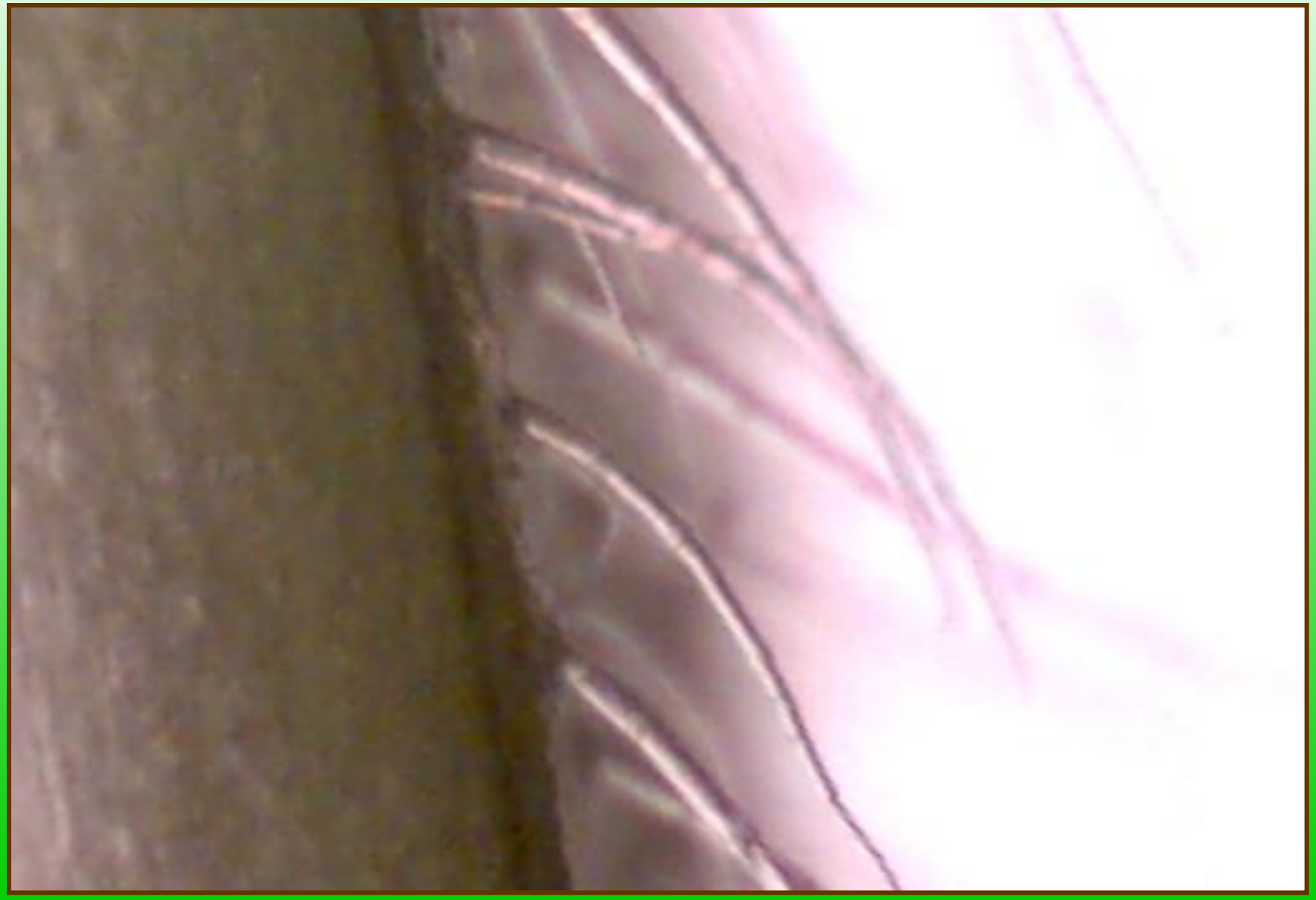

эпидермис листа герани (200*)

основные клетки эпидермиса

эпидермис листа герани (200*)

волосок

основные клетки эпидермиса

эпидермис листа герани (200*)

волосок

основные клетки эпидермиса

устьице

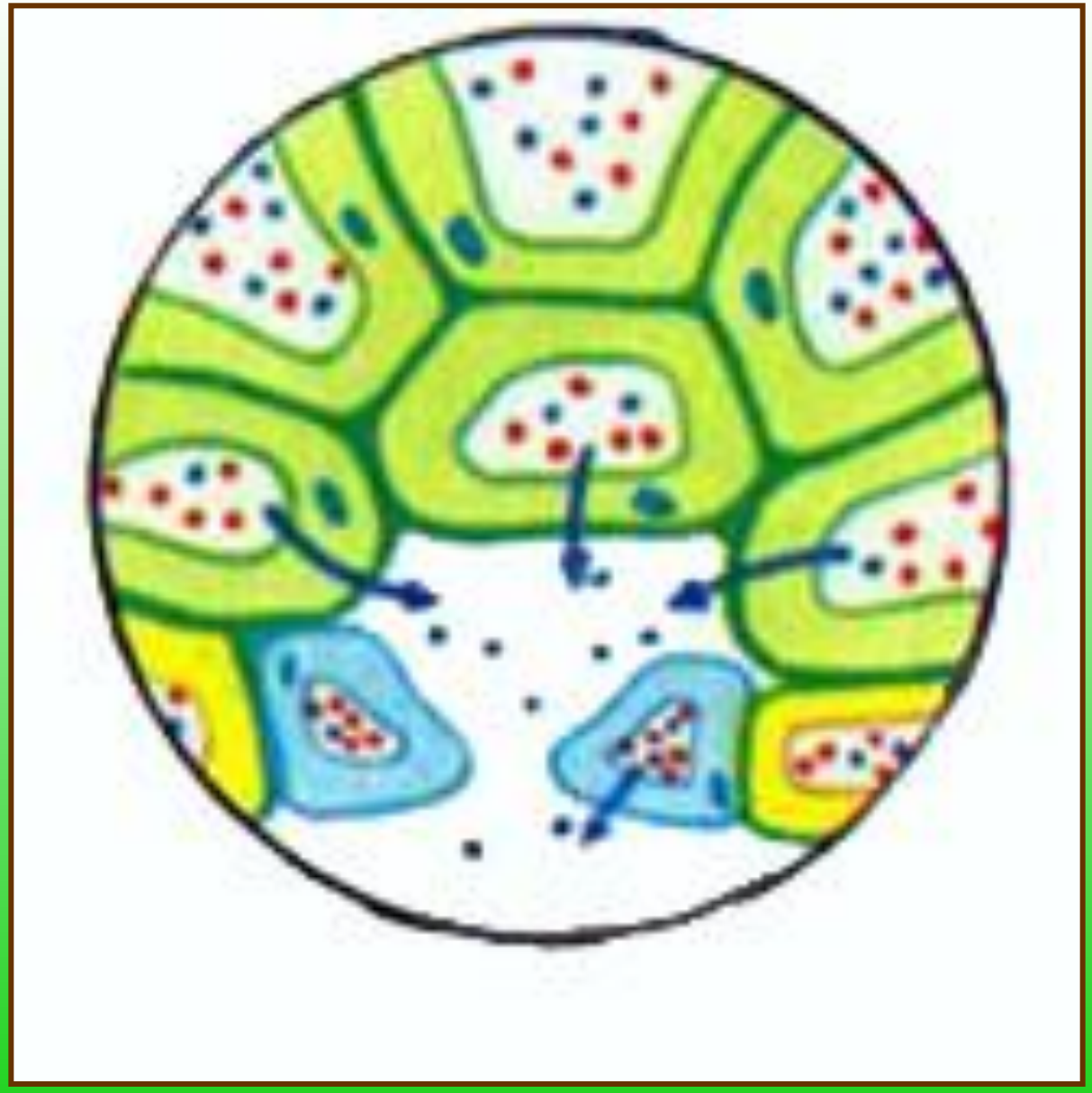

Расскажите по схеме о работе устьиц.

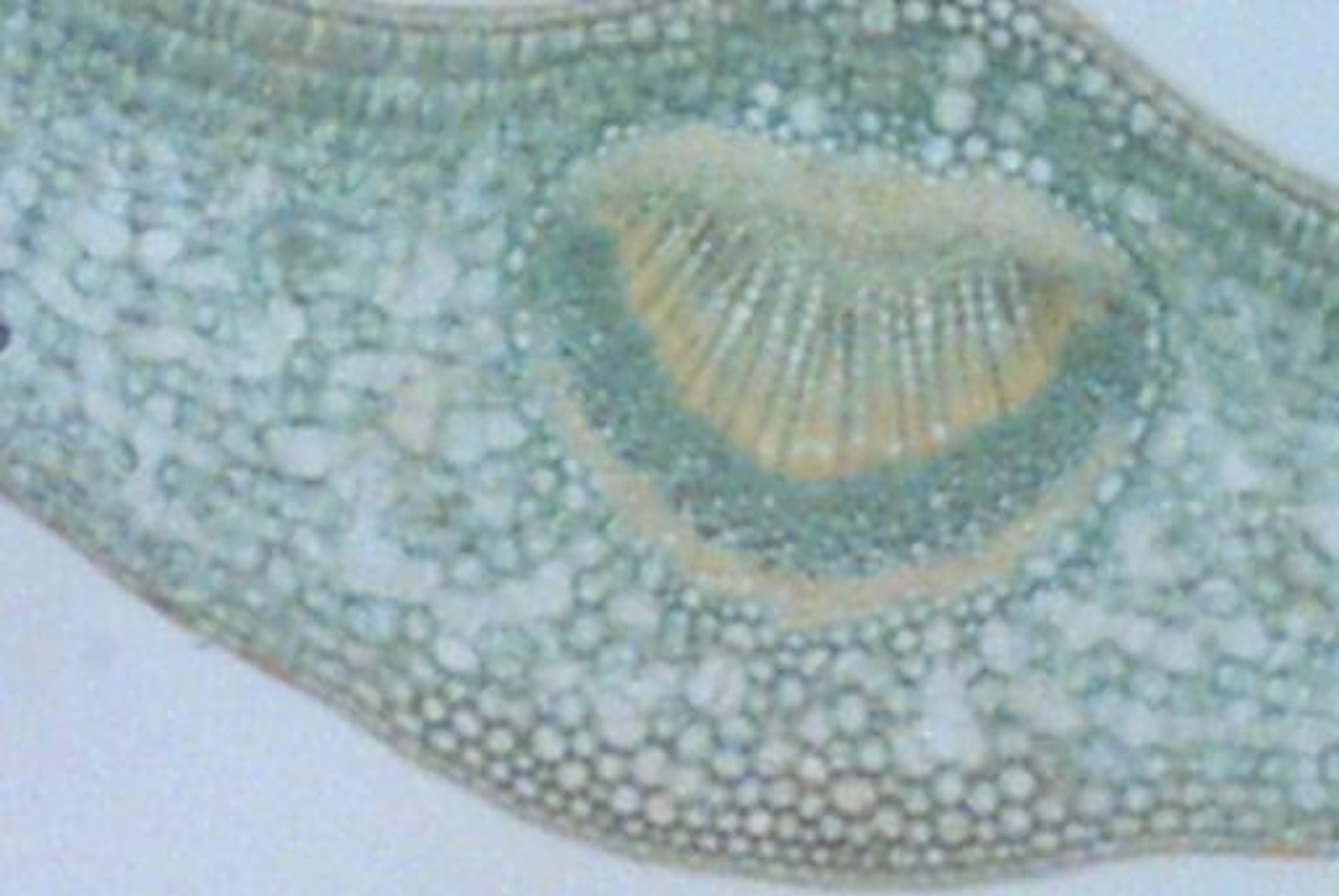

лист камелии (200)

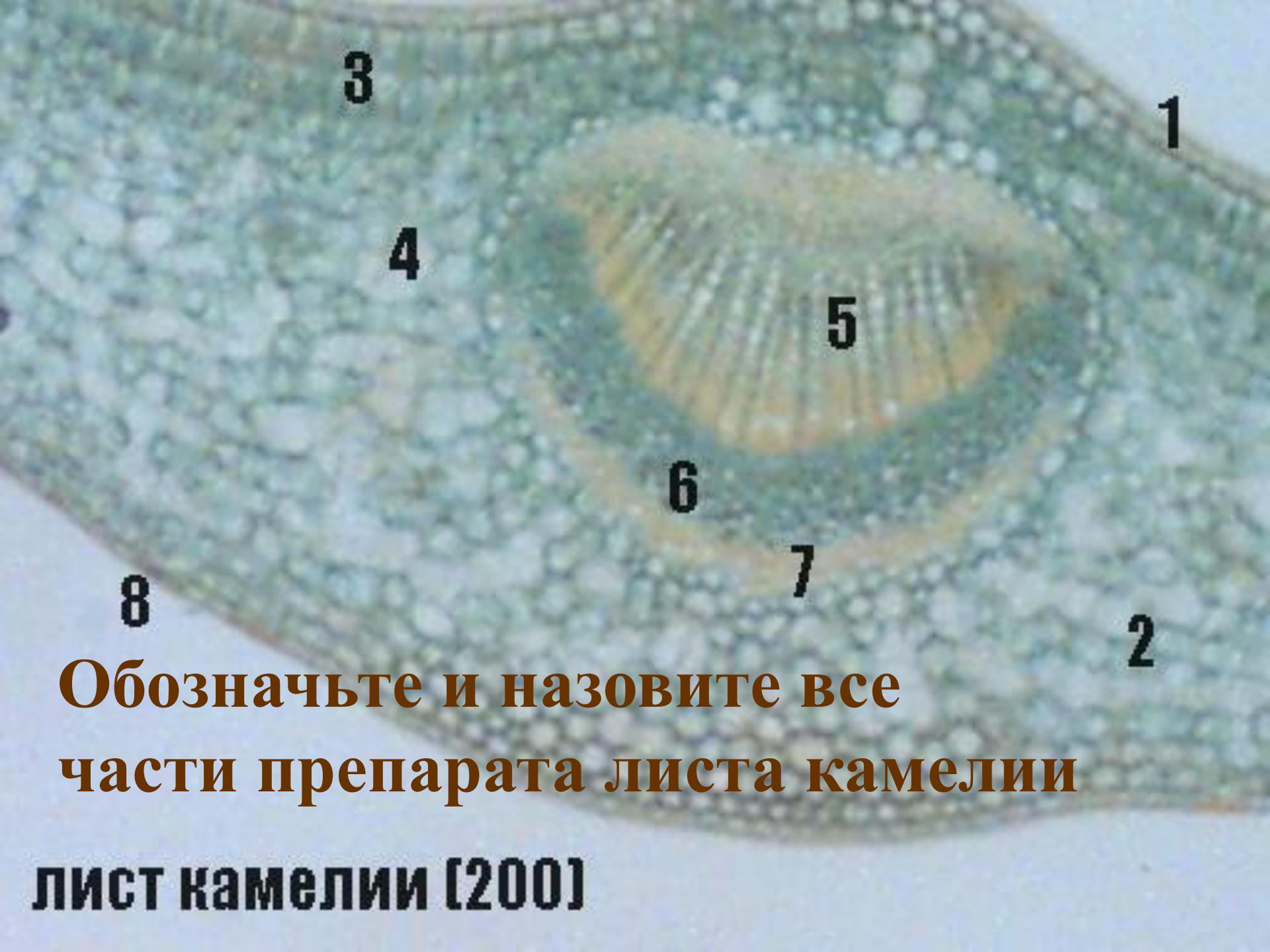

Обозначьте и назовите все части препарата листа камелии

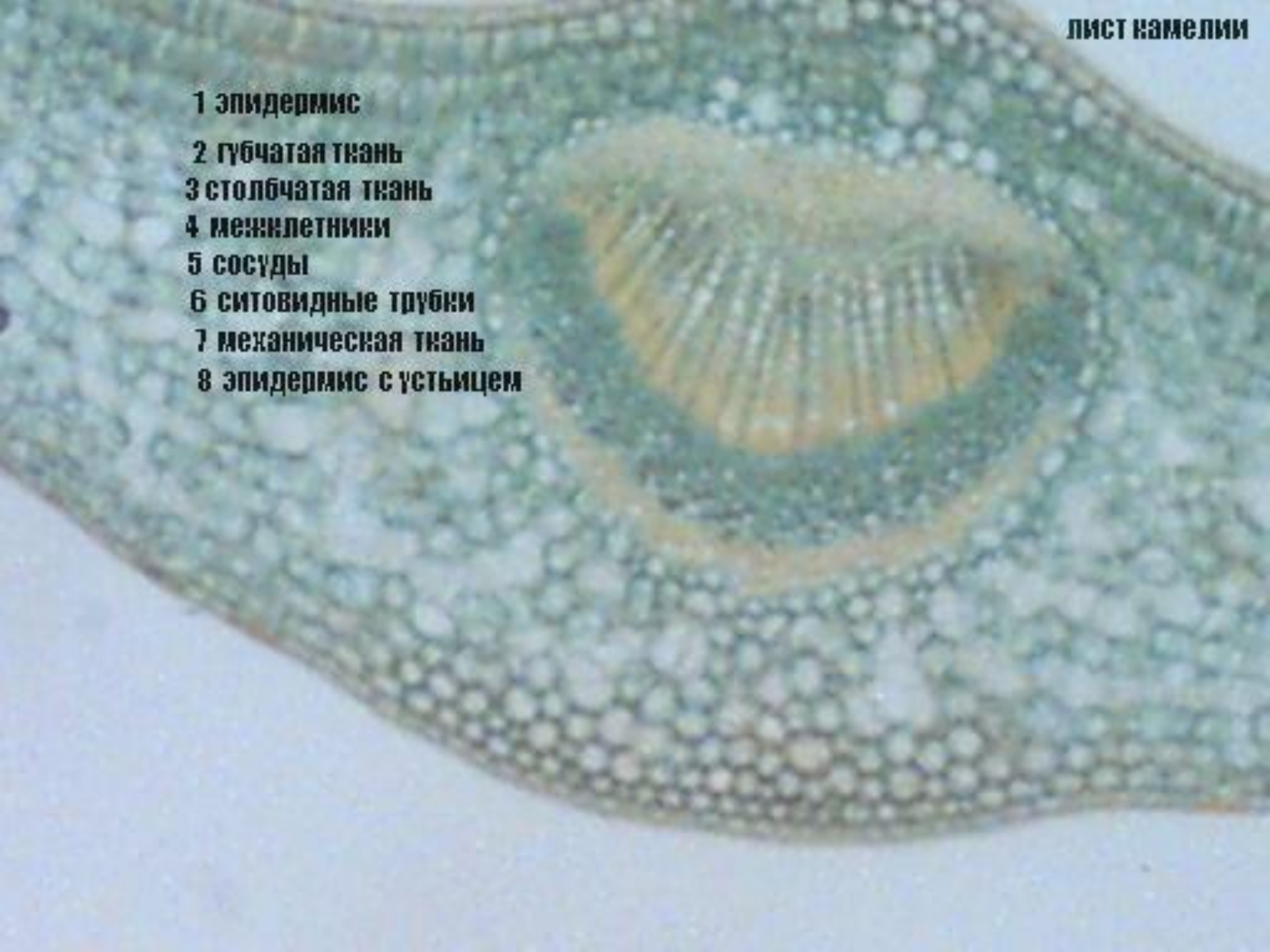
лист камелии
1 эпидермис
2 губчатая ткань
3 столбчатая ткань
4 межклетники
5 сосуды
6 ситовидные трубки
7 механическая ткань
8 эпидермис с устьицем

Вопросы для проверки знаний

1. Какой лист называют простым, какой – сложным?
2. Из каких частей состоит простой лист?
3. Какой тип жилкования у листа герани?
4. Какую функцию выполняют жилки листа?
5. Какие ткани входят в состав листа?
6. В каких тканях происходит фотосинтез?
7. Как устроены устьица и какую они выполняют функцию?
8. Какой пигмент придает листьям зеленую окраску и какова его роль?