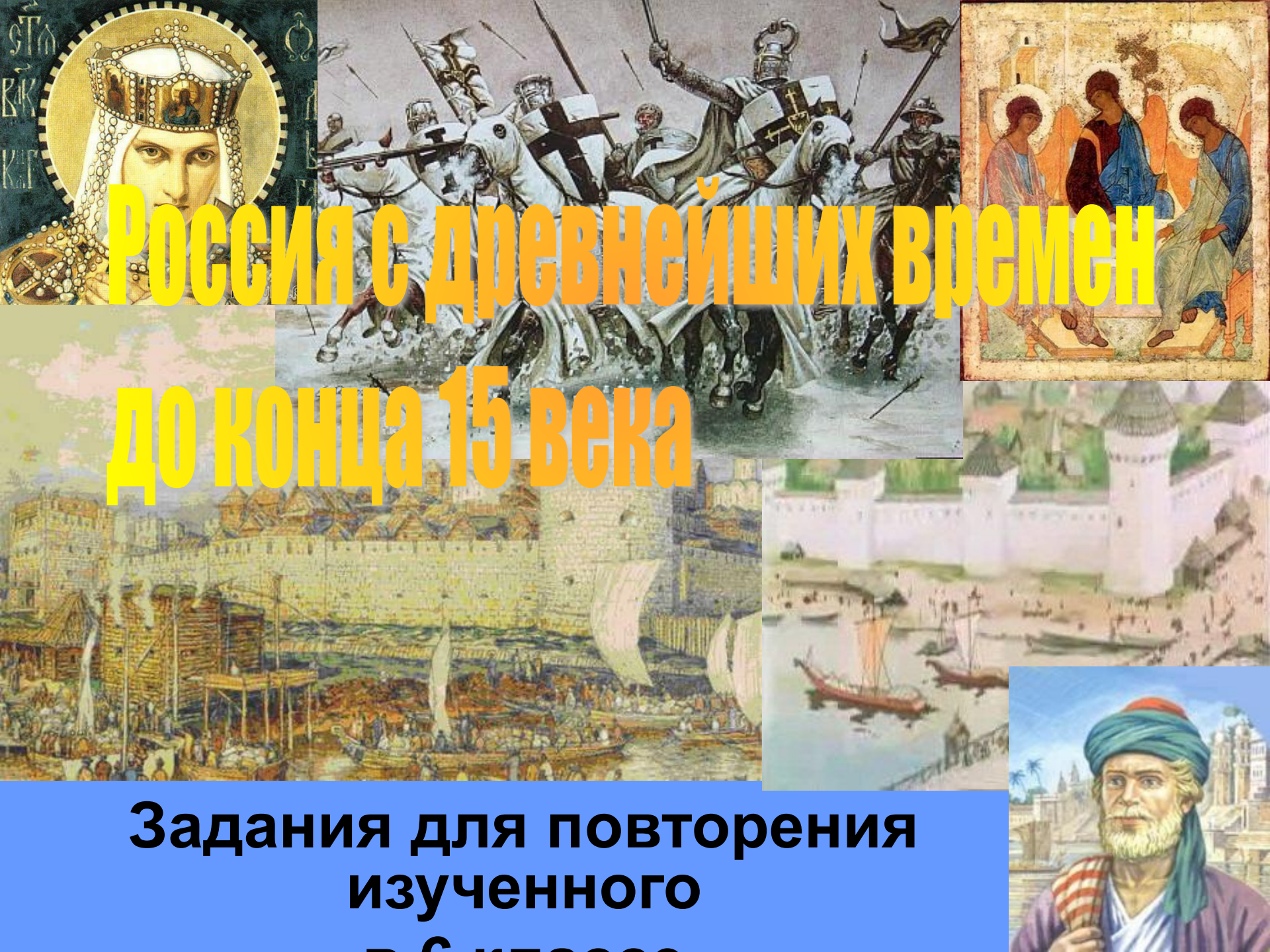

Россия с древнейших времен до конца 15 века

Задания для повторения изученного в 6 классе

Определите, какой период (событие) отображает историческая карта

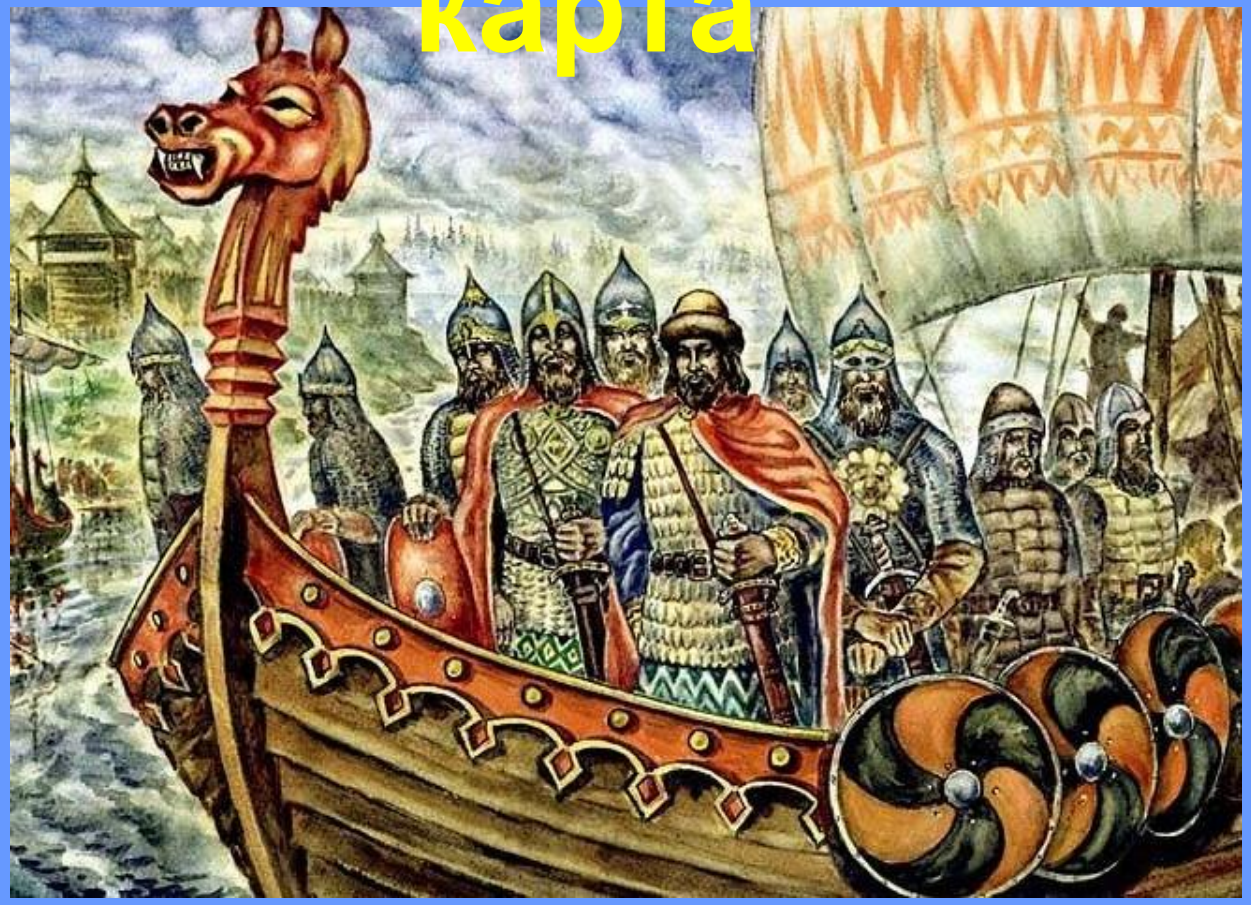

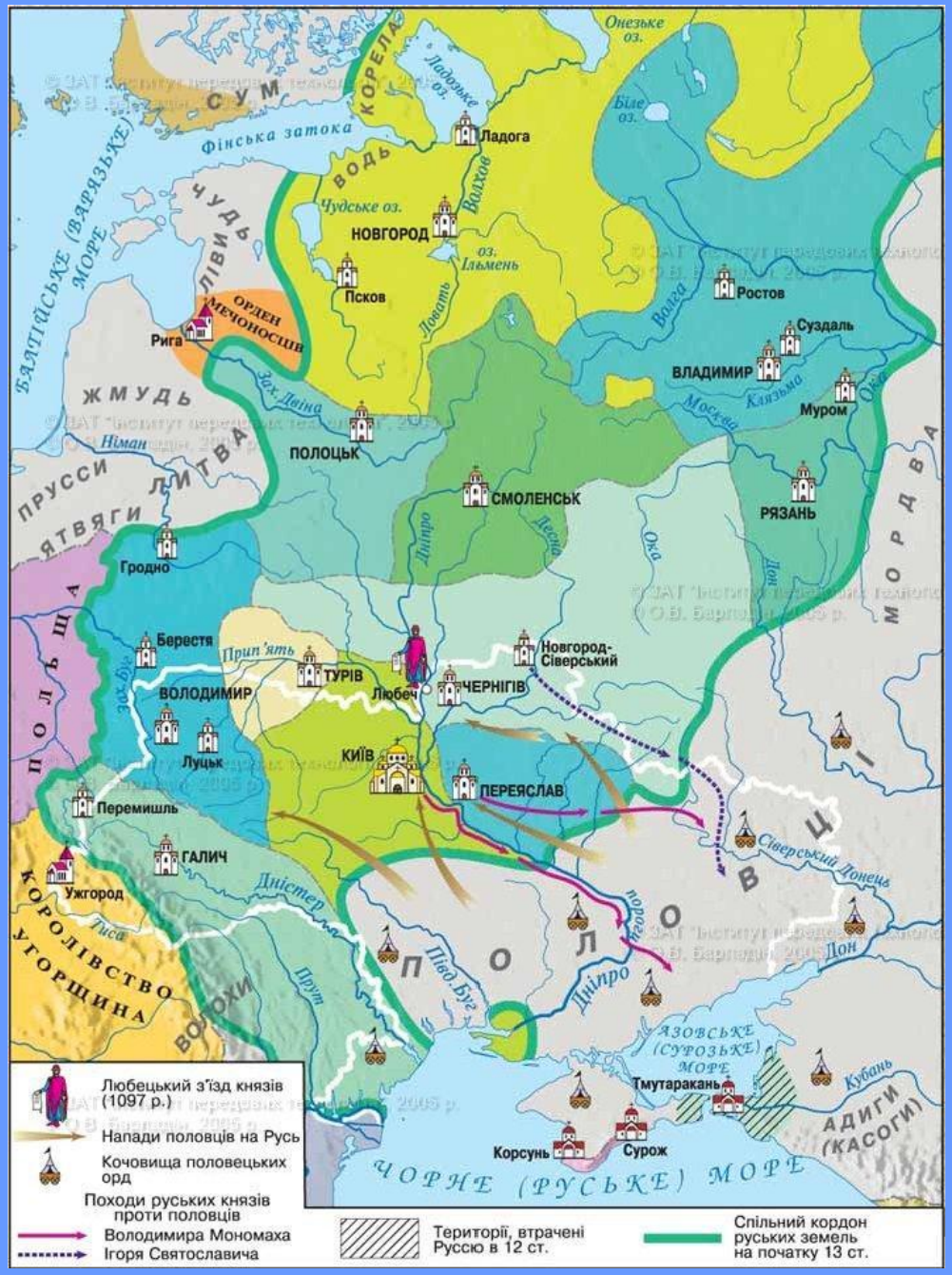

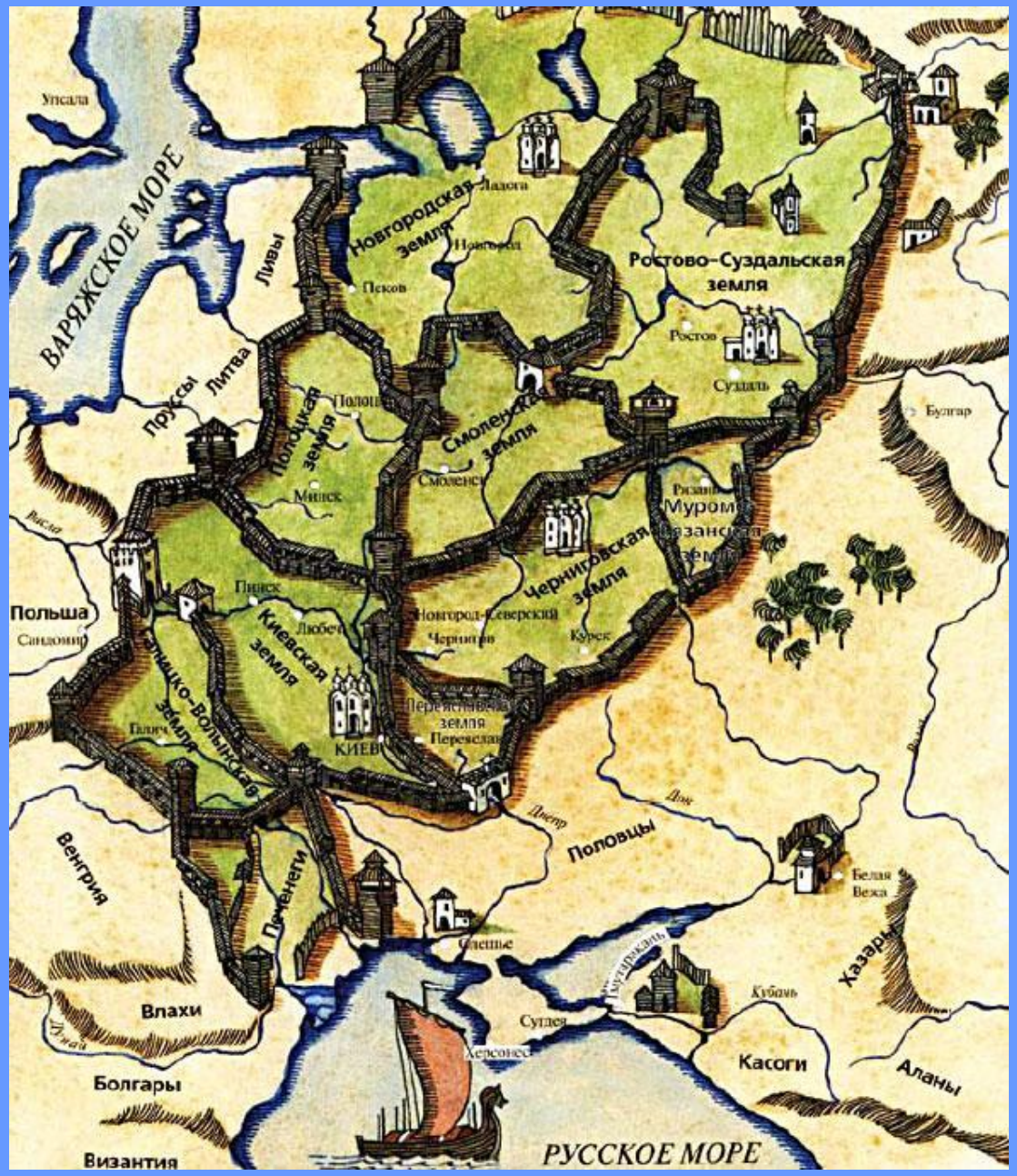

Онезьке оз.
Ладозьке оз.
Біле оз.
СУМ
КОРЕЛА
Фінська затока
Ладога
ВОДЬ
Волхов
Чудське оз.
НОВГОРОД
оз. Ільмень
Псков
Ловать
ЧУДЬ
ЛІВИ
БАЛТІЙСЬКЕ (ВАРЯЗЬКЕ) МОРЕ
ОРДЕН МЕЧОНОСЦІВ
Рига
Зах. Двіна
ЖМУДЬ
Німан
ПРУССИ
ЛИТВА
ЯТВЯГИ
ПОЛОЦЬК
Ростов
Волга
Суздаль
ВЛАДИМИР
Клязьма
Москва
Муром
Ока
СМОЛЕНСЬК
Дніпро
Десна
РЯЗАНЬ
Дон
МОРДВА
Гродно
ПОЛЬЩА
Берестя
Прип'ять
ТУРІВ
Любеч
ЧЕРНІГІВ
Новгород-Сіверський
ВОЛОДИМИР
Луцьк
КИЇВ
ПЕРЕЯСЛАВ
Перемишль
ГАЛИЧ
Ужгород
Тиса
КОРОЛІВСТВО УГОРЩИНА
Дністер
ВОЛОХИ
Прут
Південний Буг
Дніпро
Сіверський Донець
Дон
ПОЛОВЦІ
АЗОВСЬКЕ (СУРОЗЬКЕ) МОРЕ
Тмутаракань
Кубань
АДИГИ (КАСОГИ)
Корсунь
Сурож
ЧОРНЕ (РУСЬКЕ) МОРЕ
Любецький з'їзд князів (1097 р.)
Напади половців на Русь
Кочовища половецьких орд
Походи руських князів проти половців
Володимира Мономаха
Ігоря Святославича
Території, втрачені Руссю в 12 ст.
Спільний кордон руських земель на початку 13 ст.

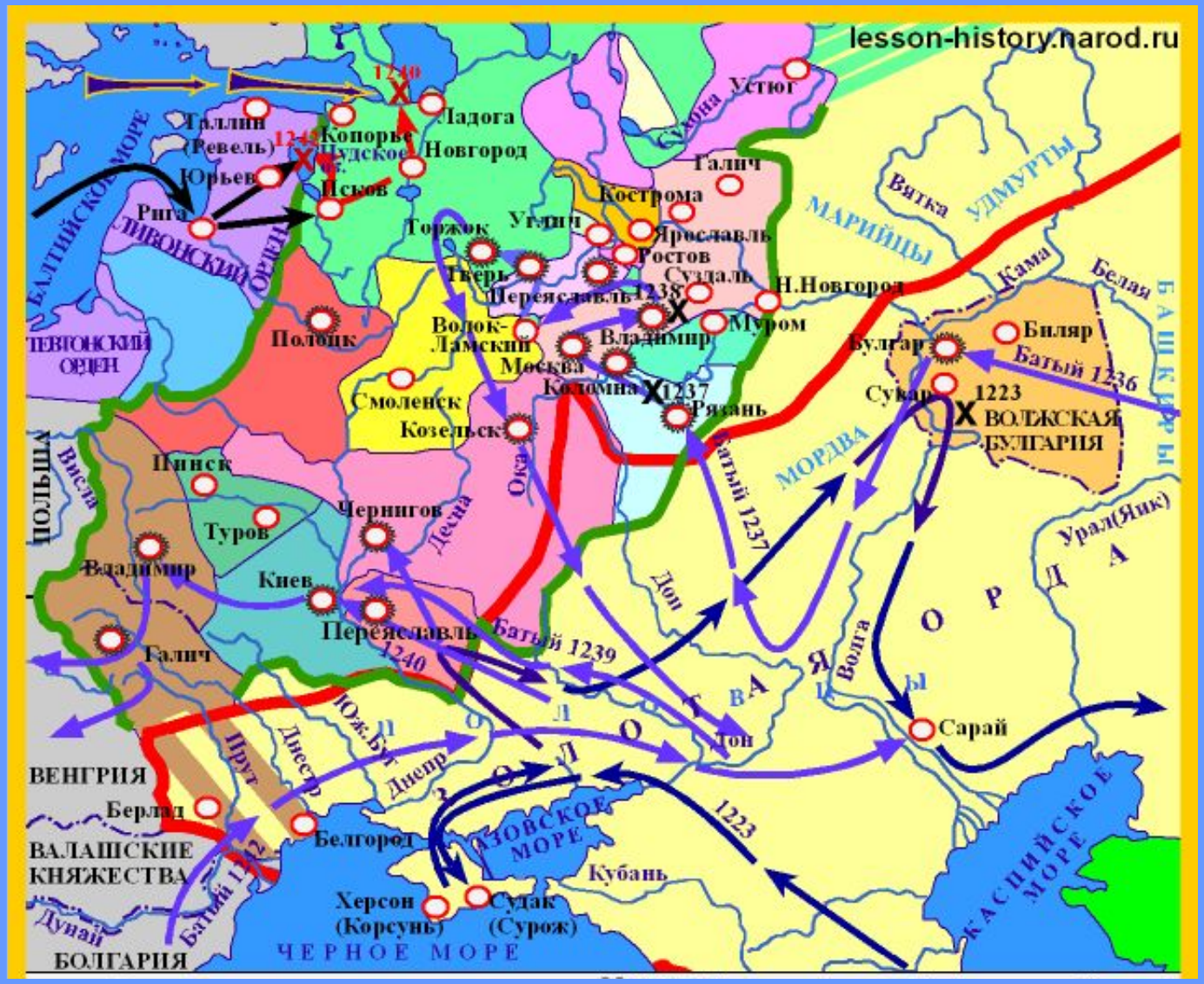

Упсала
ВАРЯЖСКОЕ МОРЕ
Ливы
Пруссы
Литва
Новгородская земля
Ладога
Новгород
Псков
Ростово-Суздальская земля
Ростов
Суздаль
Булгар
Полоцкая земля
Полоцк
Смоленская земля
Смоленск
Минск
Рязань
Муром
Рязанская земля
Висла
Пинск
Польша
Сандомир
Любеч
Киевская земля
Новгород-Северский
Чернигов
Курск
Черниговская земля
Луцко-Волынская земля
Галич
КИЕВ
Переяславская земля
Переяславль
Дон
Днепр
Половцы
Венгрия
Печенеги
Белая Вежа
Хазары
Олешье
Волга
Кубань
Суздея
Херсонес
Касоги
Аланы
Влахи
Дунай
Болгары
Византия
РУССКОЕ МОРЕ

lesson-history.narod.ru
1240
Таллин
(Ревель)
1242
Копорье
Чудское
оз.
Псков
Ладога
Новгород
Юрьев
Рига
БАЛТИЙСКОЕ МОРЕ
ЛИВОНСКИЙ ОРДЕН
ТЕВТОНСКИЙ ОРДЕН
Полоцк
Тверь
Торжок
Углич
Кострома
Ярославль
Ростов
Суздаль
Переяславль
1238
Н.Новгород
Муром
Волок-Ламский
Владимир
Москва
Коломна
1237
Рязань
Смоленск
Козельск
Пинск
Туров
Чернигов
Киев
Переяславль
1240
Галич
Владимир
ПОЛЬША
Висла
Десна
Ока
Дон
Волга
Батый 1237
Батый 1239
Батый 1236
Батый 1242
Прут
Днестр
Днепр
Южный Буг
Дунай
ВЕНГРИЯ
Берлад
ВАЛАШСКИЕ КНЯЖЕСТВА
БОЛГАРИЯ
Белгород
Херсон
(Корсунь)
Судак
(Сурож)
ЧЕРНОЕ МОРЕ
АЗОВСКОЕ МОРЕ
Кубань
1223
Сарай
Булгар
Биляр
Сукан
1223
ВОЛЖСКАЯ БУЛГАРИЯ
Кама
Белая
Вятка
УДМУРТЫ
МАРИЙЦЫ
МОРДВА
БАШКИРЫ
Урал(Яик)
ЗОЛОТАЯ ОРДА
КАСПИЙСКОЕ МОРЕ
Устюг
Галич
Сухона

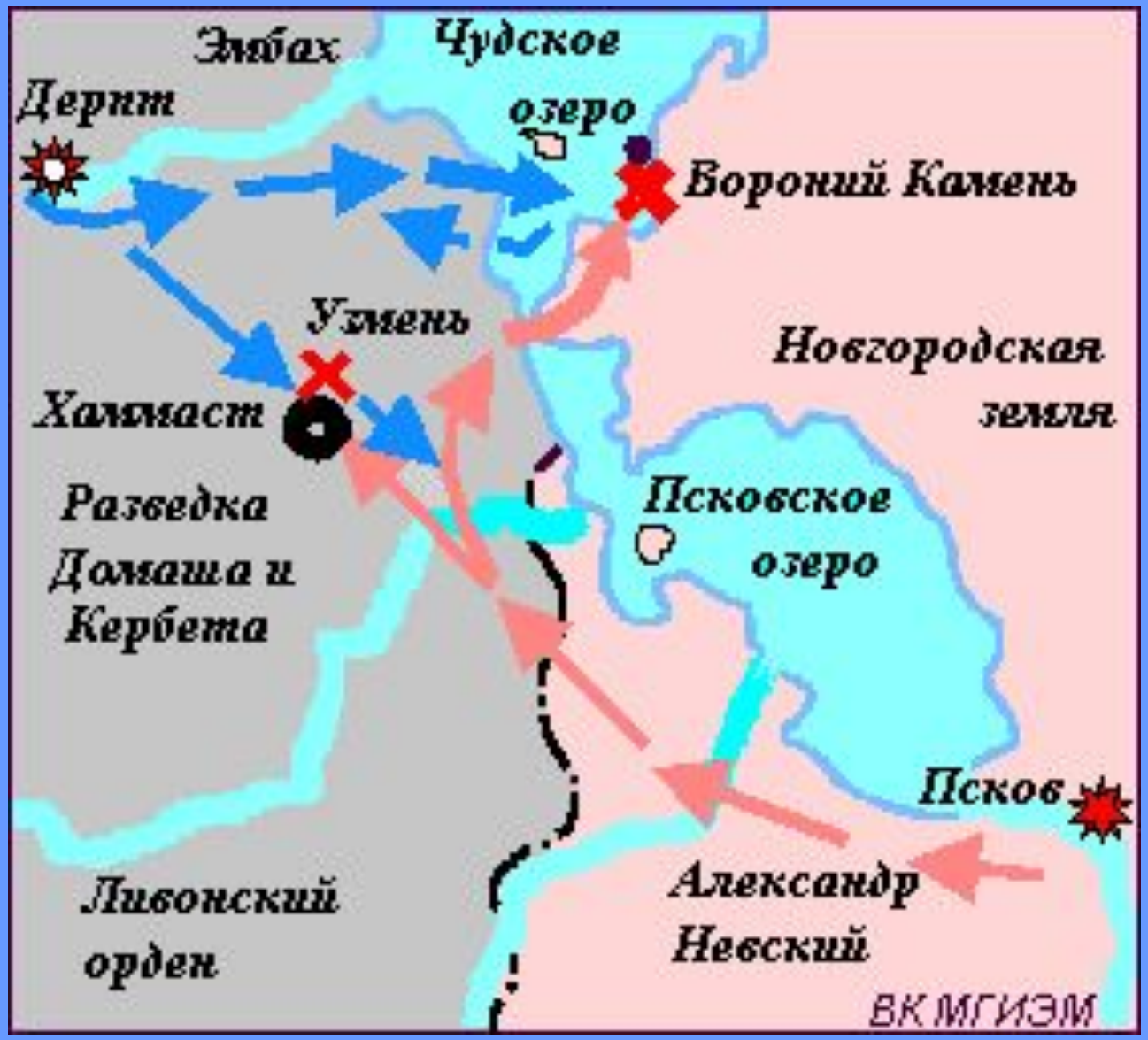
Эмбах
Чудское
озеро
Дерпт
Вороний Камень
Умень
Новгородская
земля
Хаммаст
Разведка
Домаша и
Кербета
Псковское
озеро
Псков
Ливонский
орден
Александр
Невский
ВК МГИЭМ

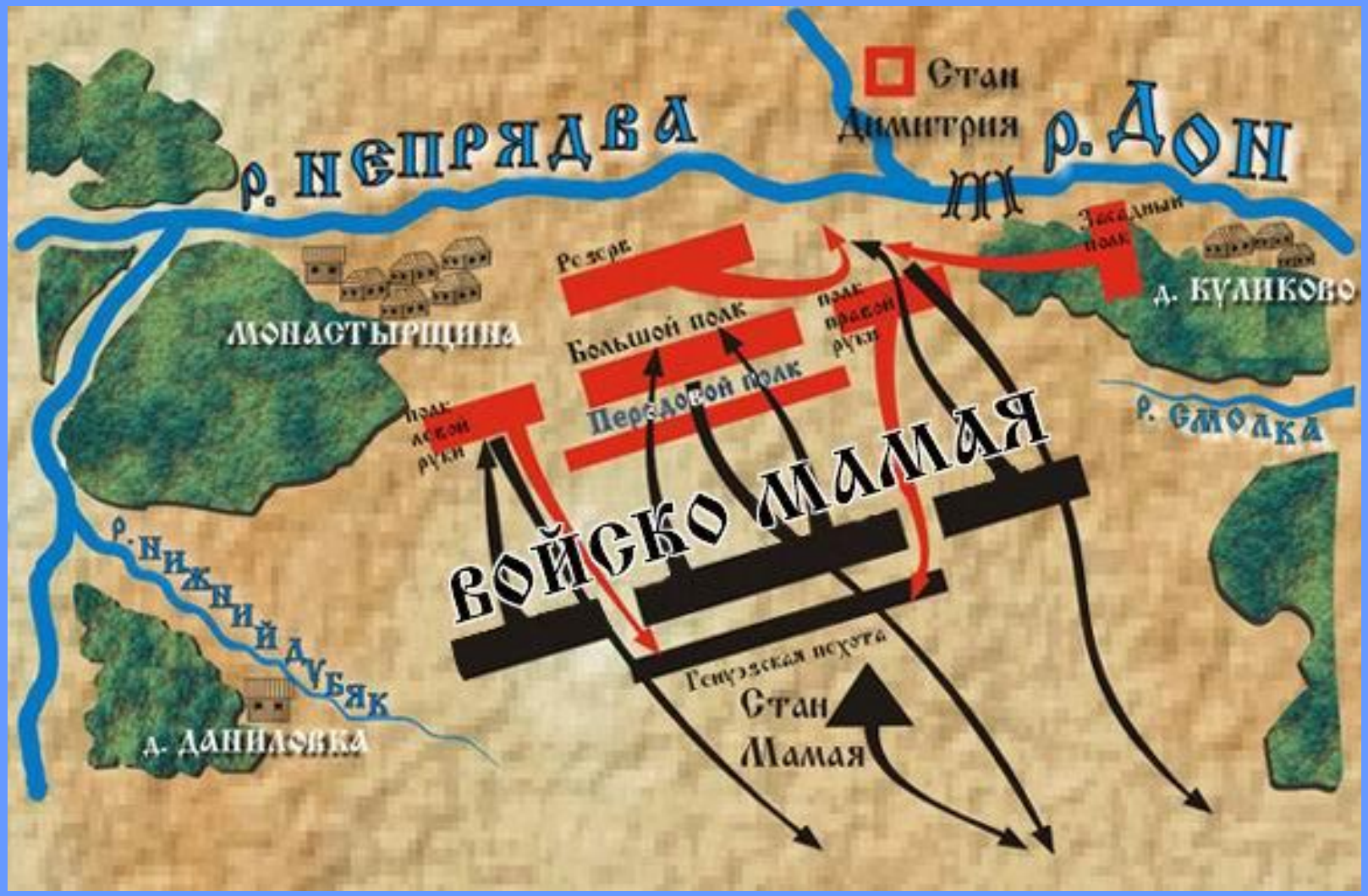
Стан Димитрия
р. Непрядва
р. Дон
Засадный полк
д. Куликово
Монастырщина
Резерв
Большой полк
Передовой полк
Полк левой руки
Полк правой руки
р. Смолка
Войско Мамая
р. Нижний Дубяк
Генуэзская пехота
Стан Мамая
д. Даниловка

Назовите основные

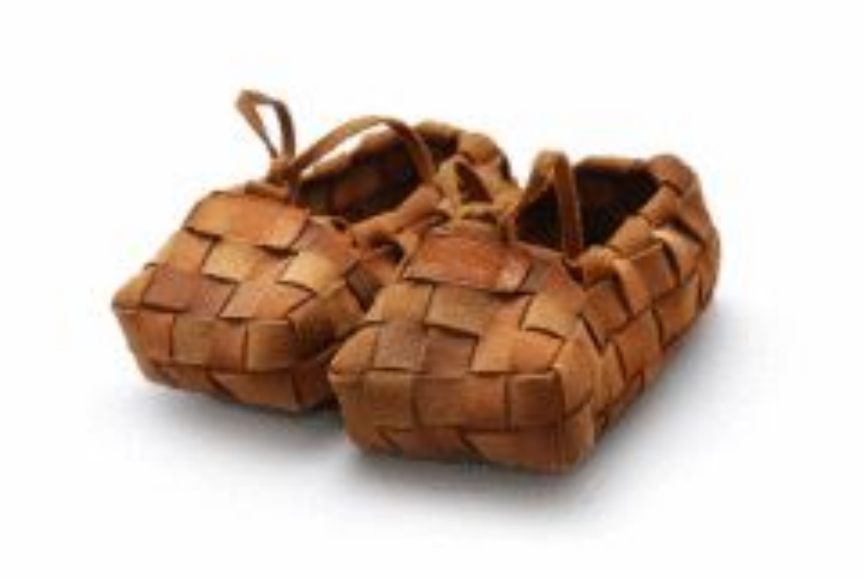

882 ᴅᴏꜱ

945 ᴅᴏꜱ

988 ᴅᴏꜱ

1097 ᴅᴏꜱ

1132 ᴅᴏꜱ

1147 ᴅᴏꜱ

1223 ᴅᴏꜱ

1237 ᴅᴏꜱ

1240 ᴅᴏꜱ

1242 ᴅᴏꜱ

1327 ᴅᴏꜱ

1380 ᴅᴏꜱ

1480 ᴅᴏꜱ

1497 ᴅᴏꜱ

Объясните понятия

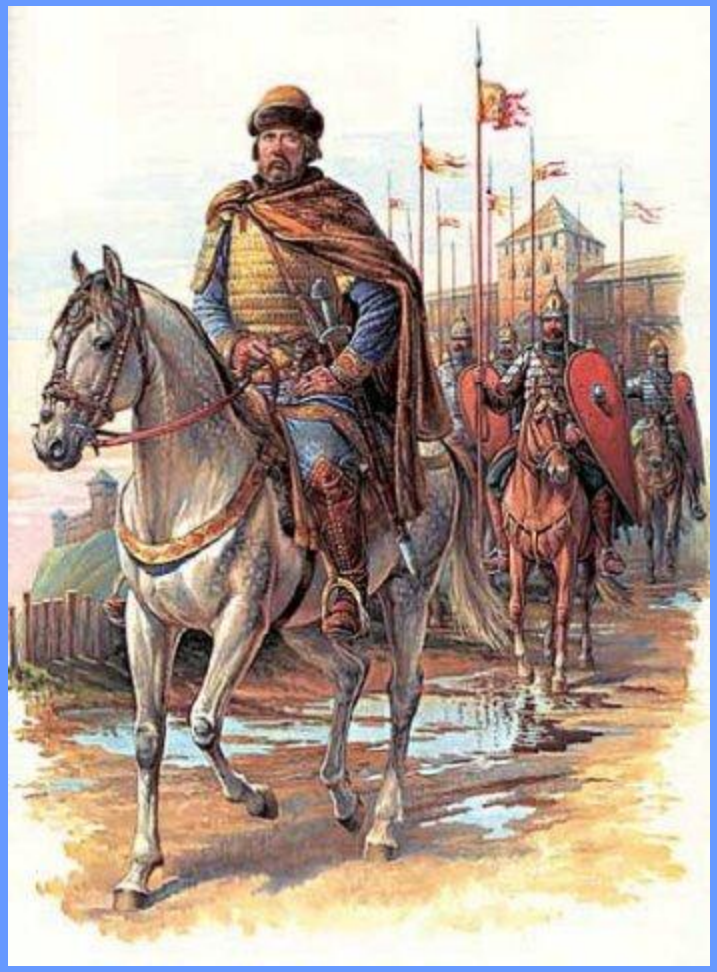

Варяги

Раздробленность

Полюдье

Судебник

Вече

Иго

Баскак

Язычество

Дружина

Община

Русская правда

Юрьев День

Назовите события, связанные с именами исторических деятелей

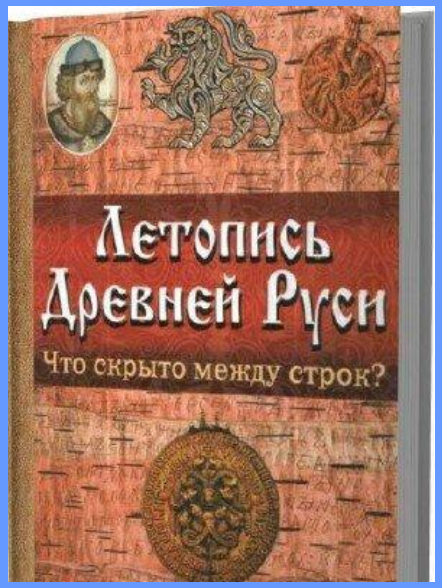

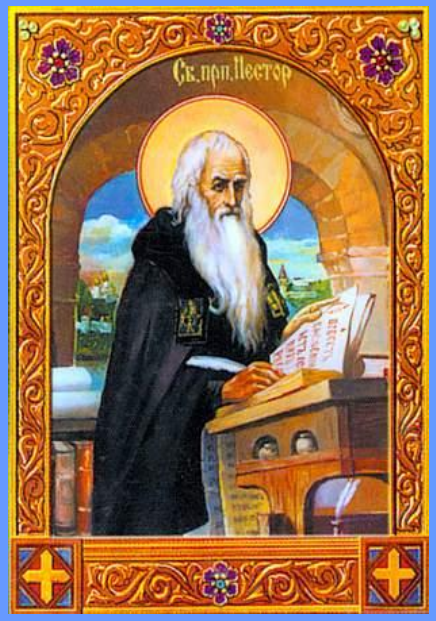

Нестор

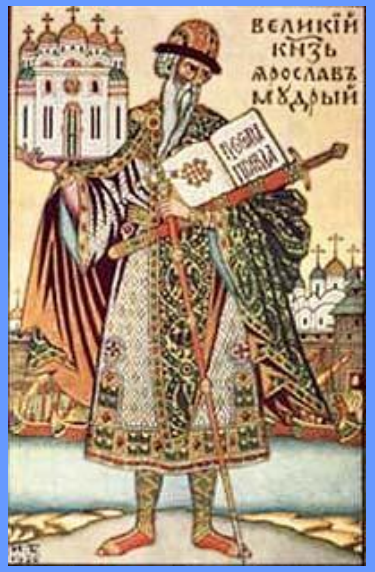

Ярослав Мудрый

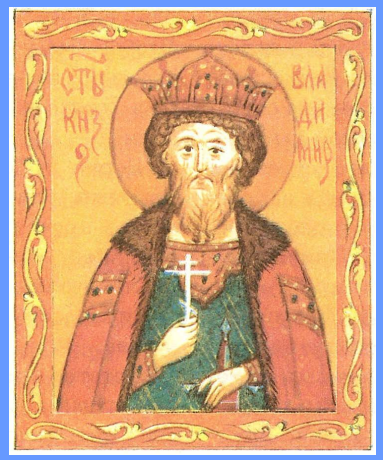

Владимир Первый

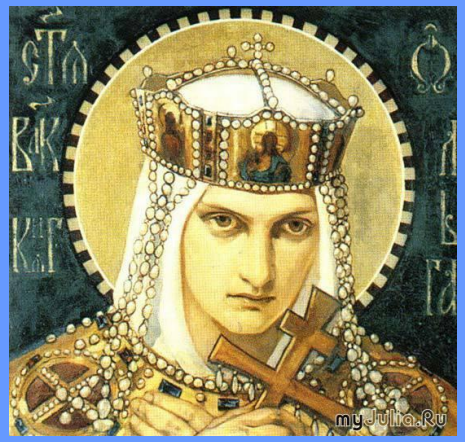

Ольга

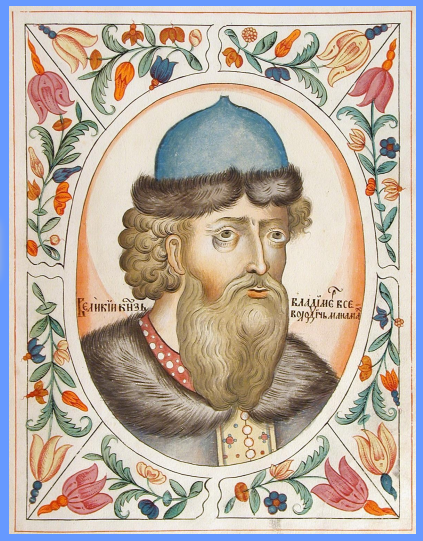

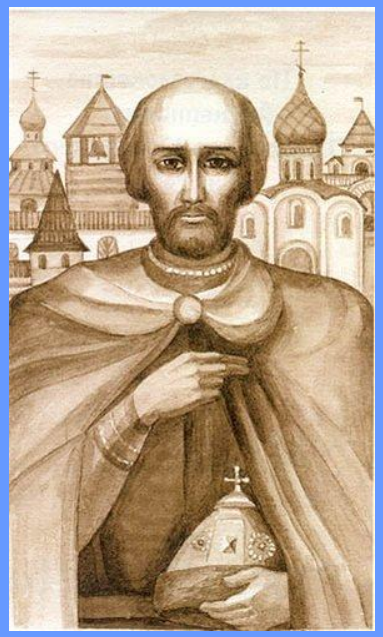

Владимир Мономах

Михаил Тверской

Александр Невский

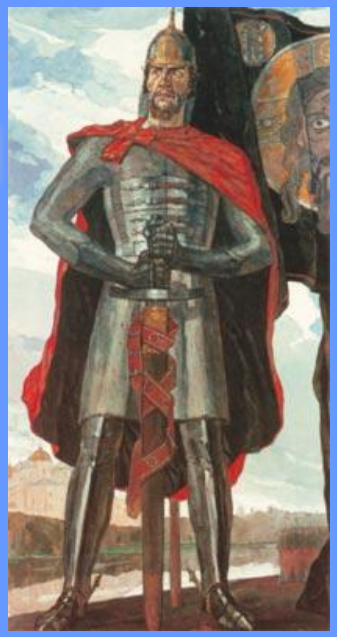

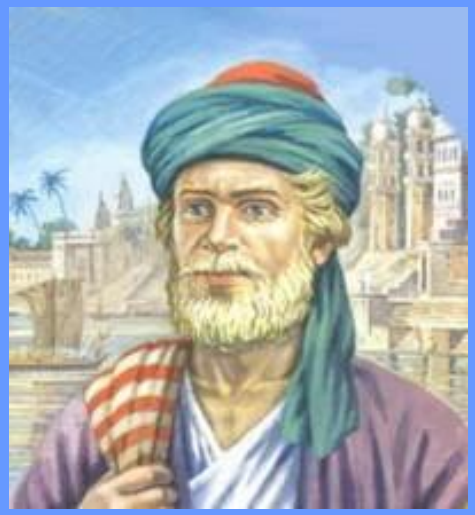

Афанасий Никитин

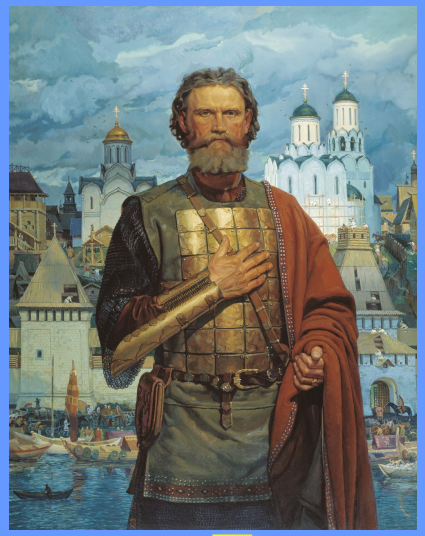

Дмитрий Донской

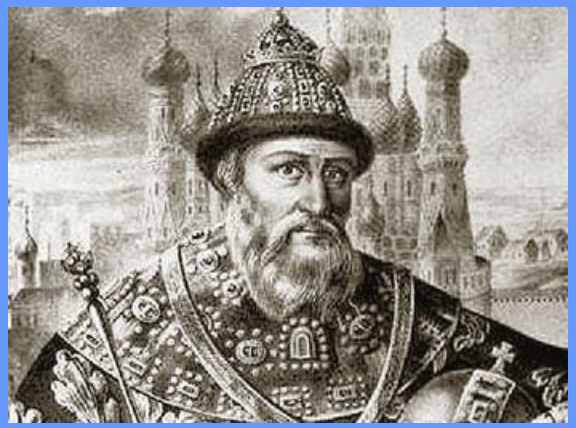

Иван III

Прочтите отрывок из сочинения современного историка и напишите прозвище князя, о котором идет речь.

«[Князь] представляется нам тонким политиком, устроителем опустевшей земли. Неважно, что понимать под его прозвищем…: щедрого ли раздавателя милостыни из сумки… или же обыкновенного скупердяя, собравшего в эту сумку, как настоящий скопидом по мелочам, денежные богатства. Для потомков он остался князем, любившим правду, избавившим население от татарских грабежей и погромов».

Назовите событие, изображенное на картине

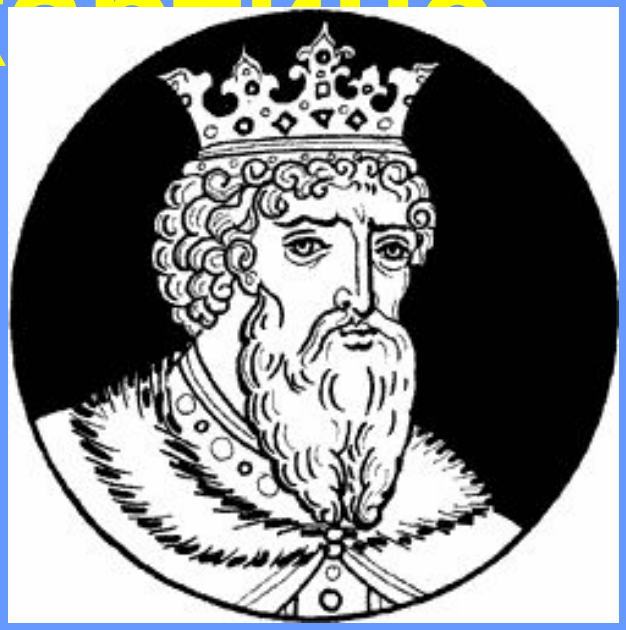

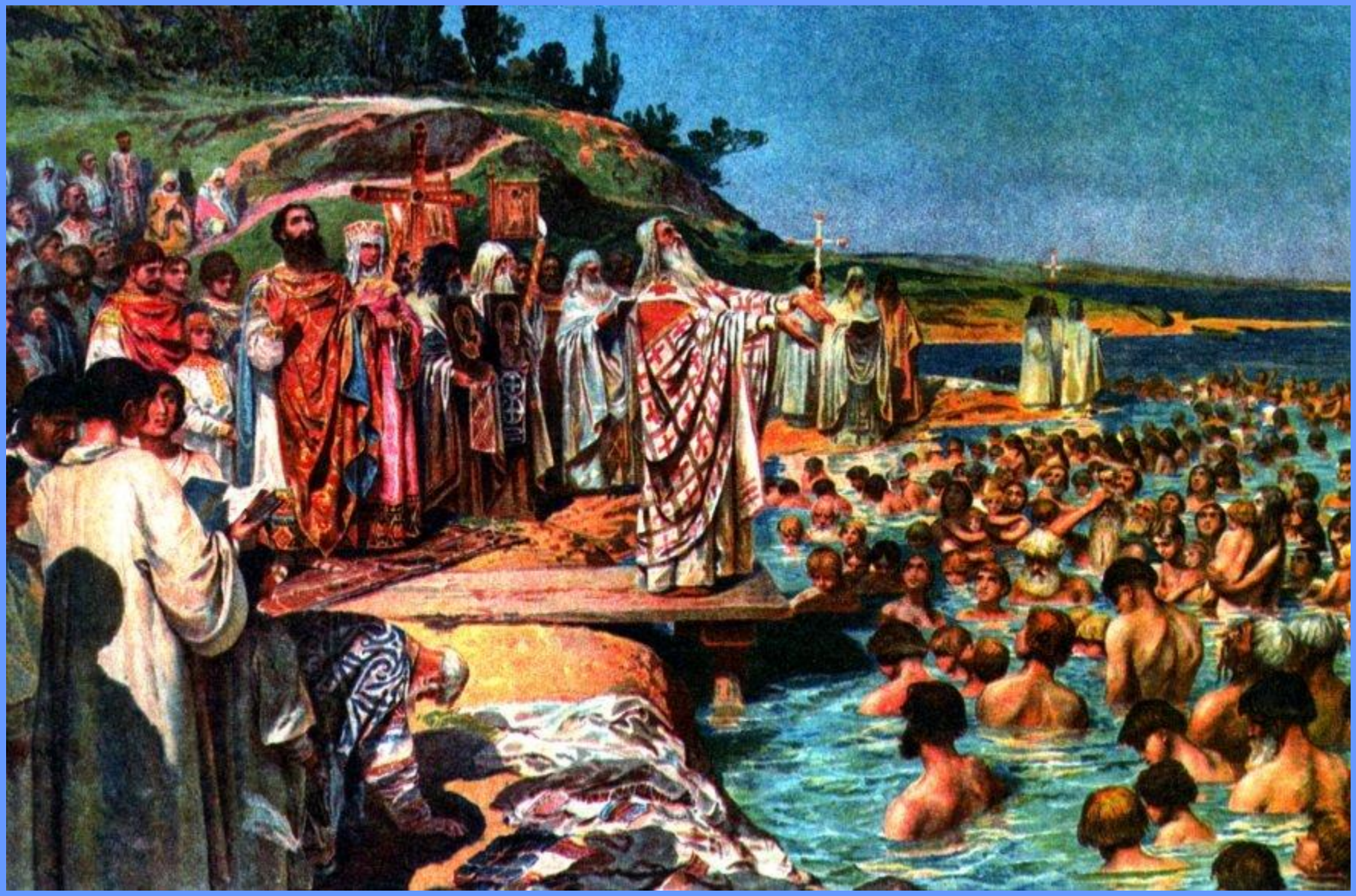

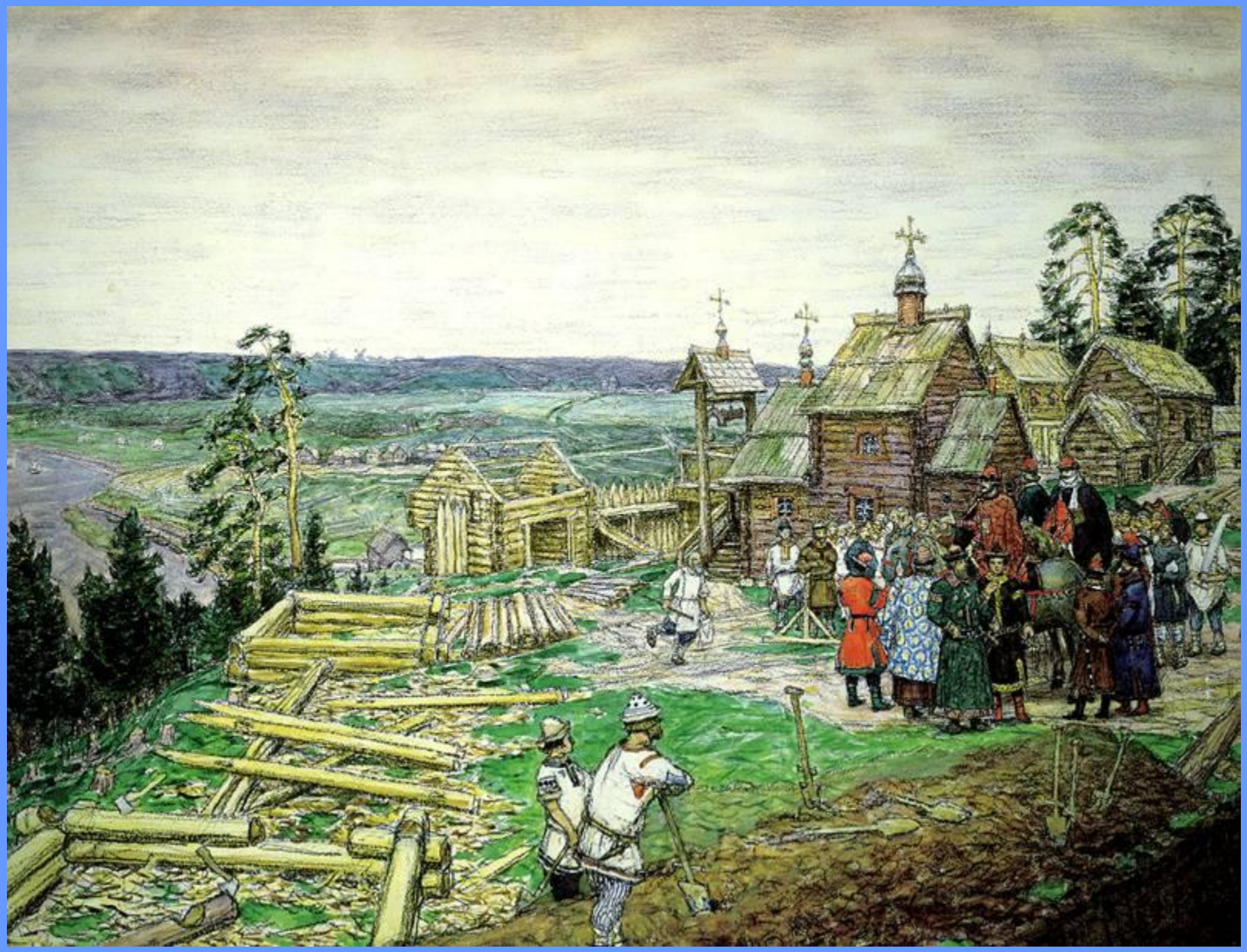

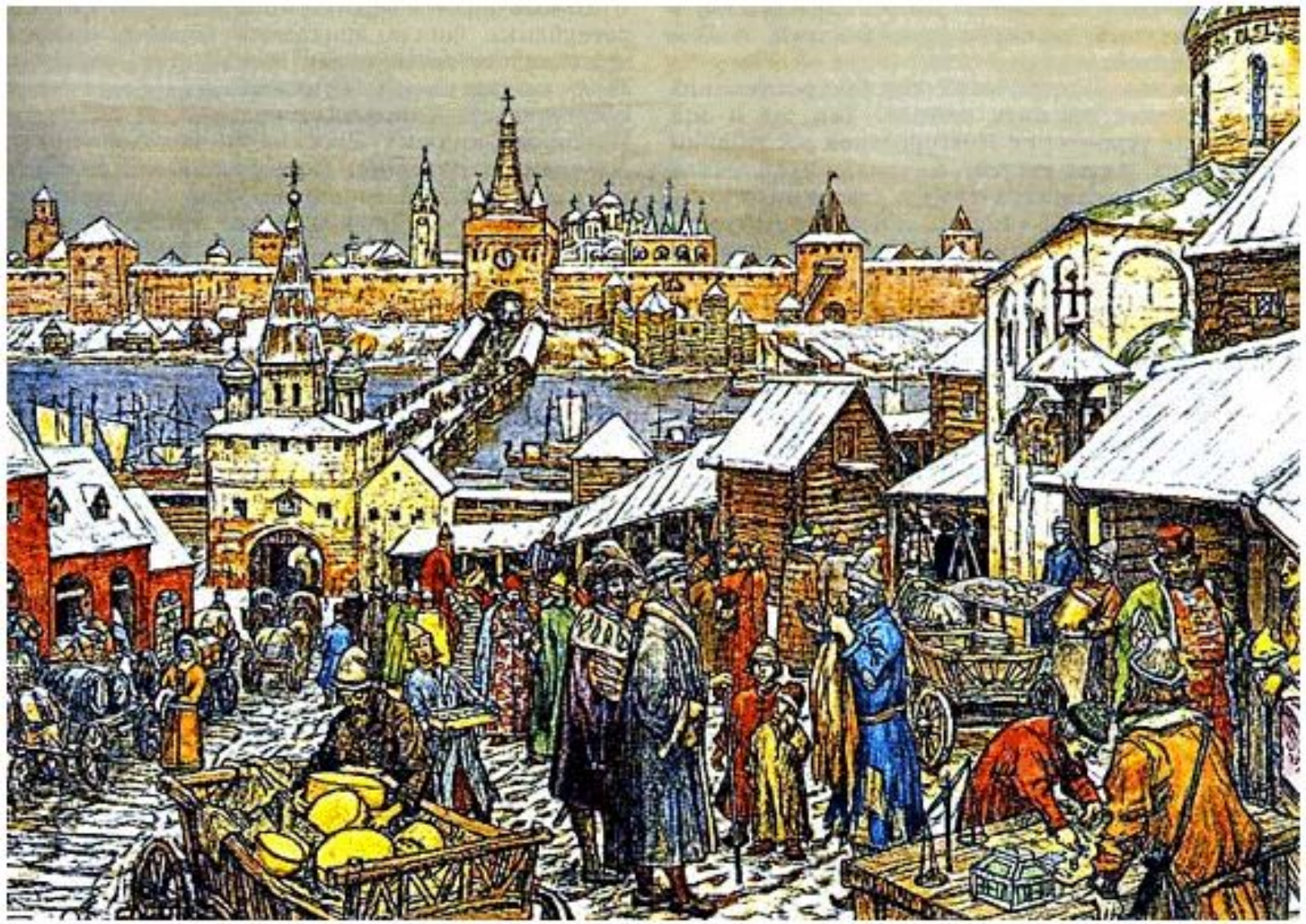

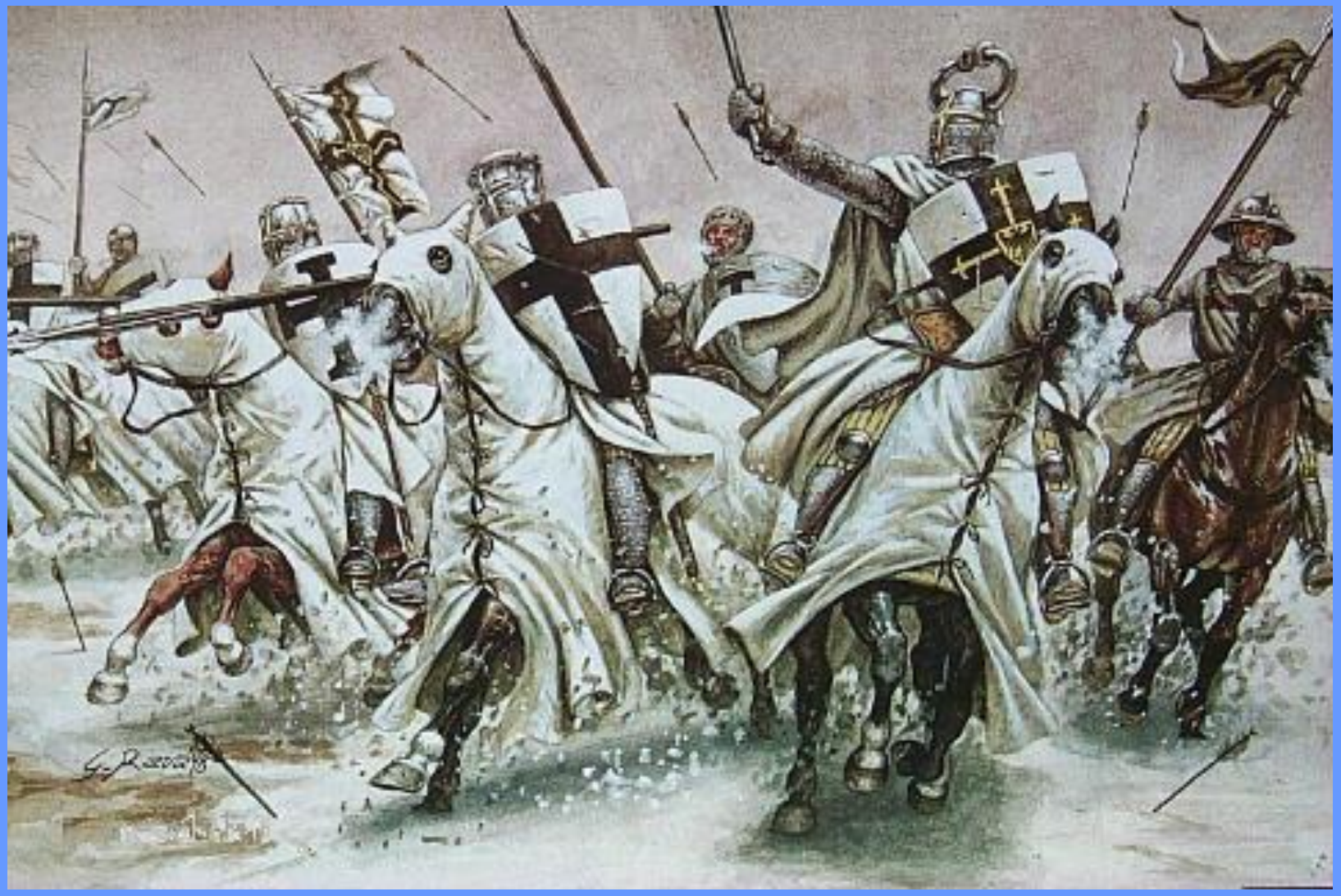

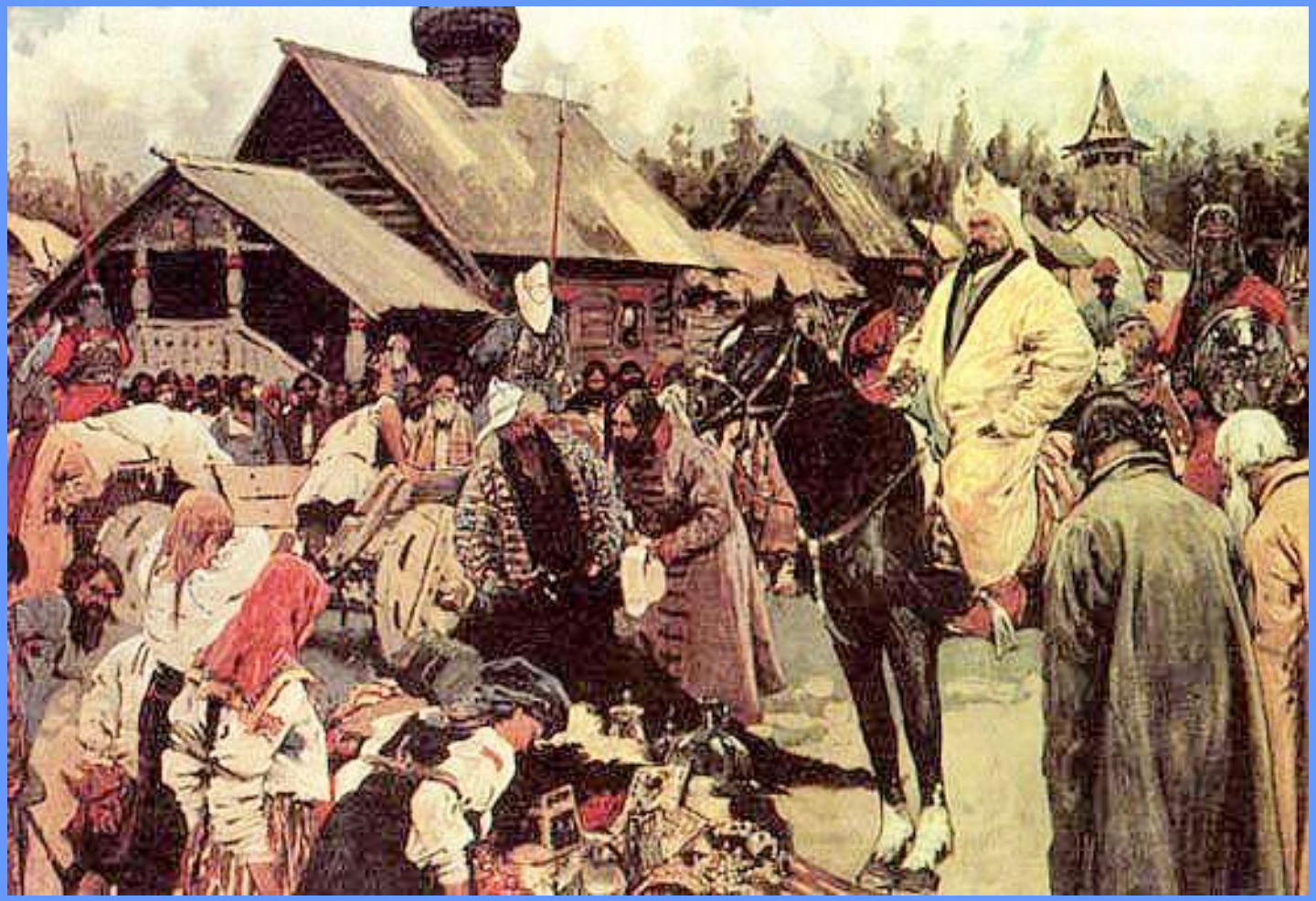

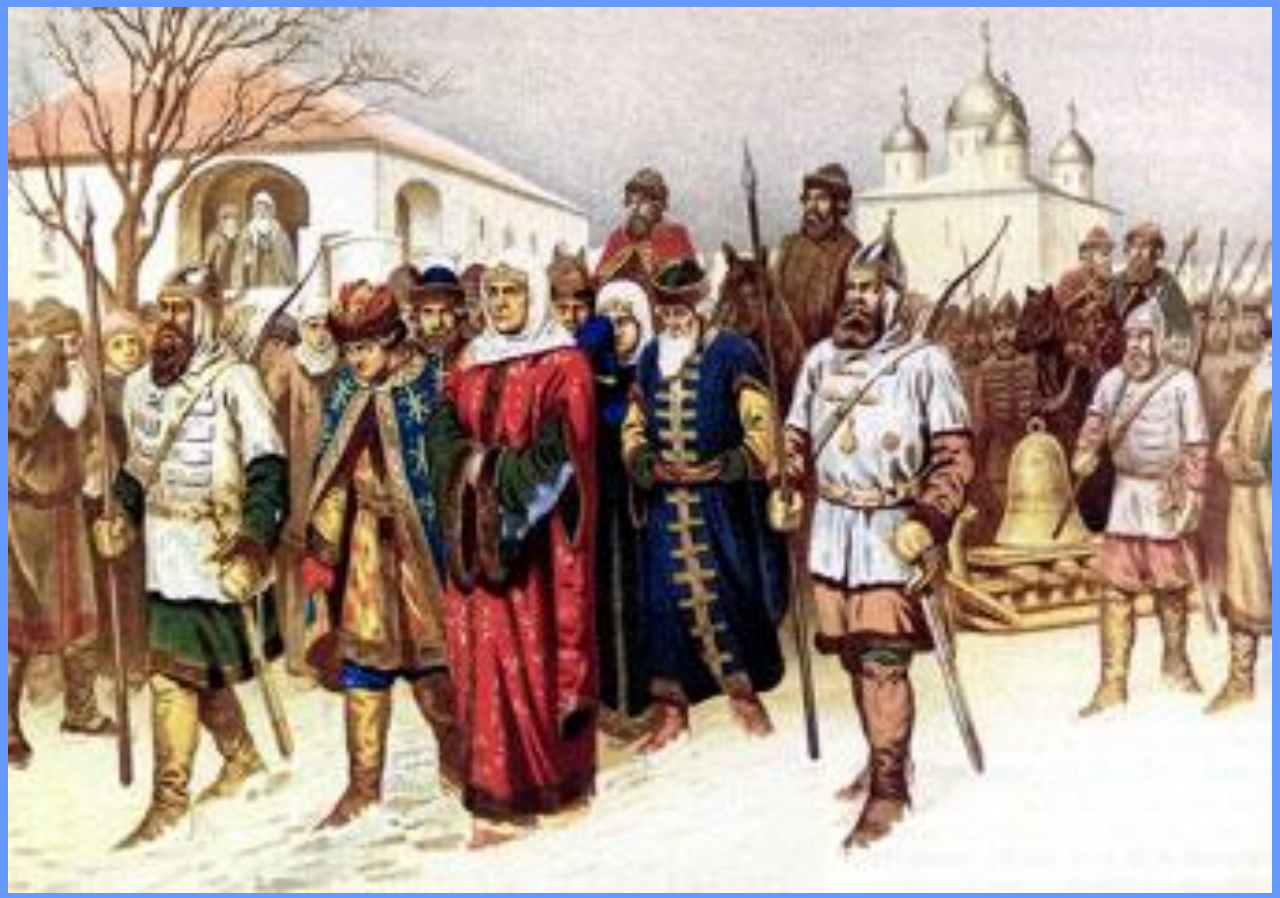

Назовите архитекрурное сооружение и этапы его постройки

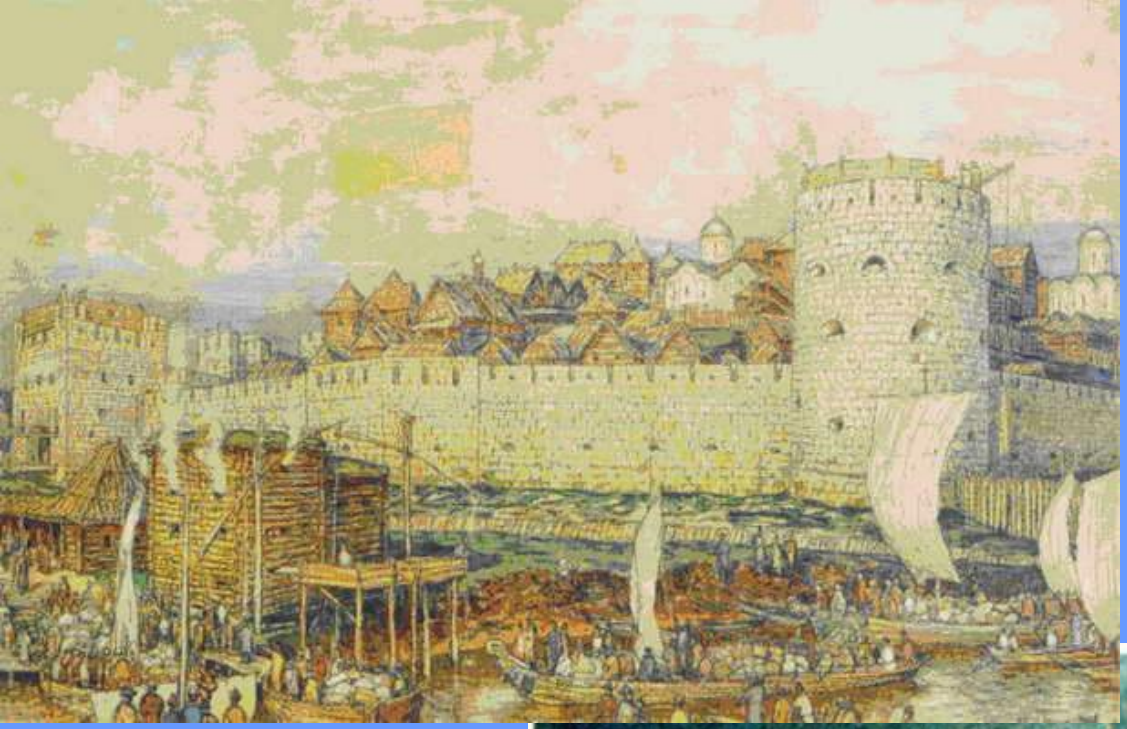

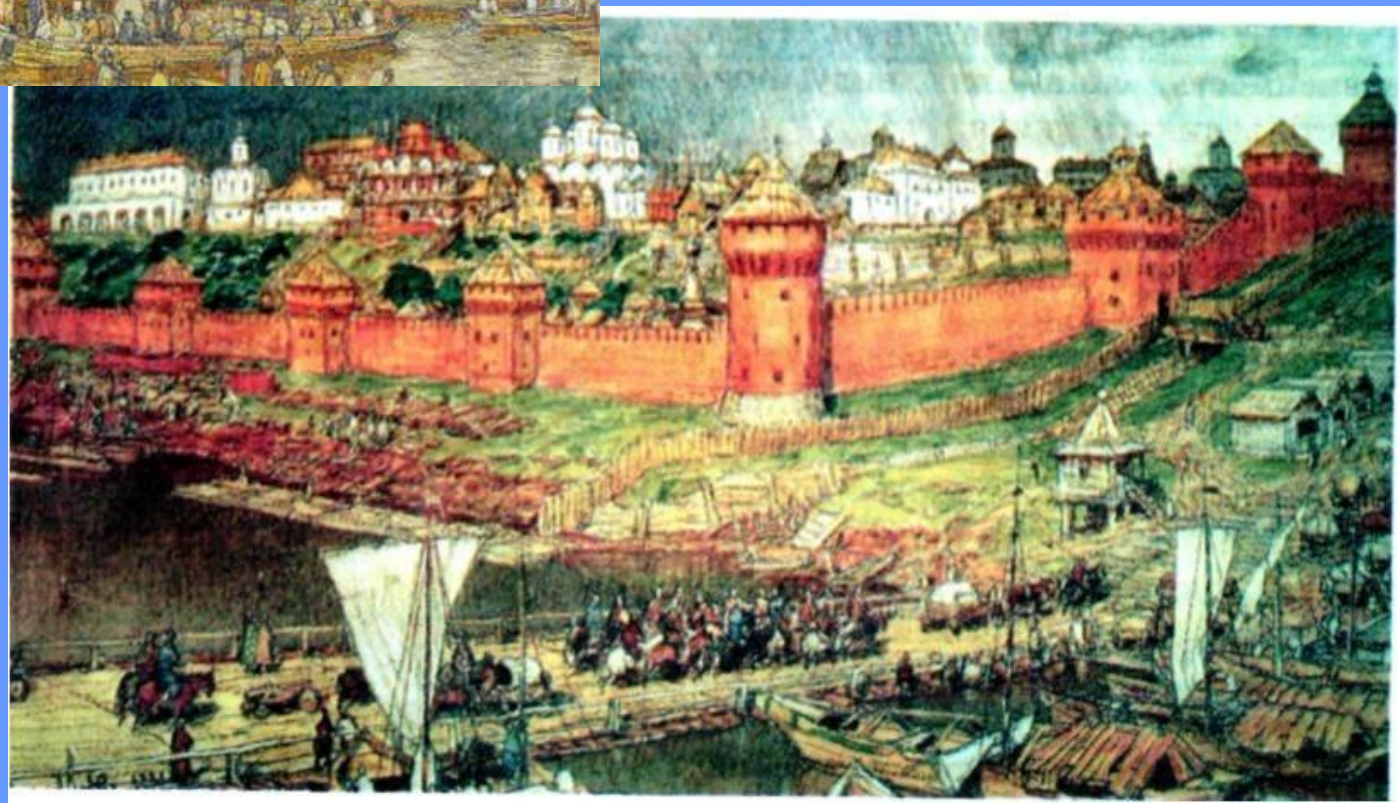

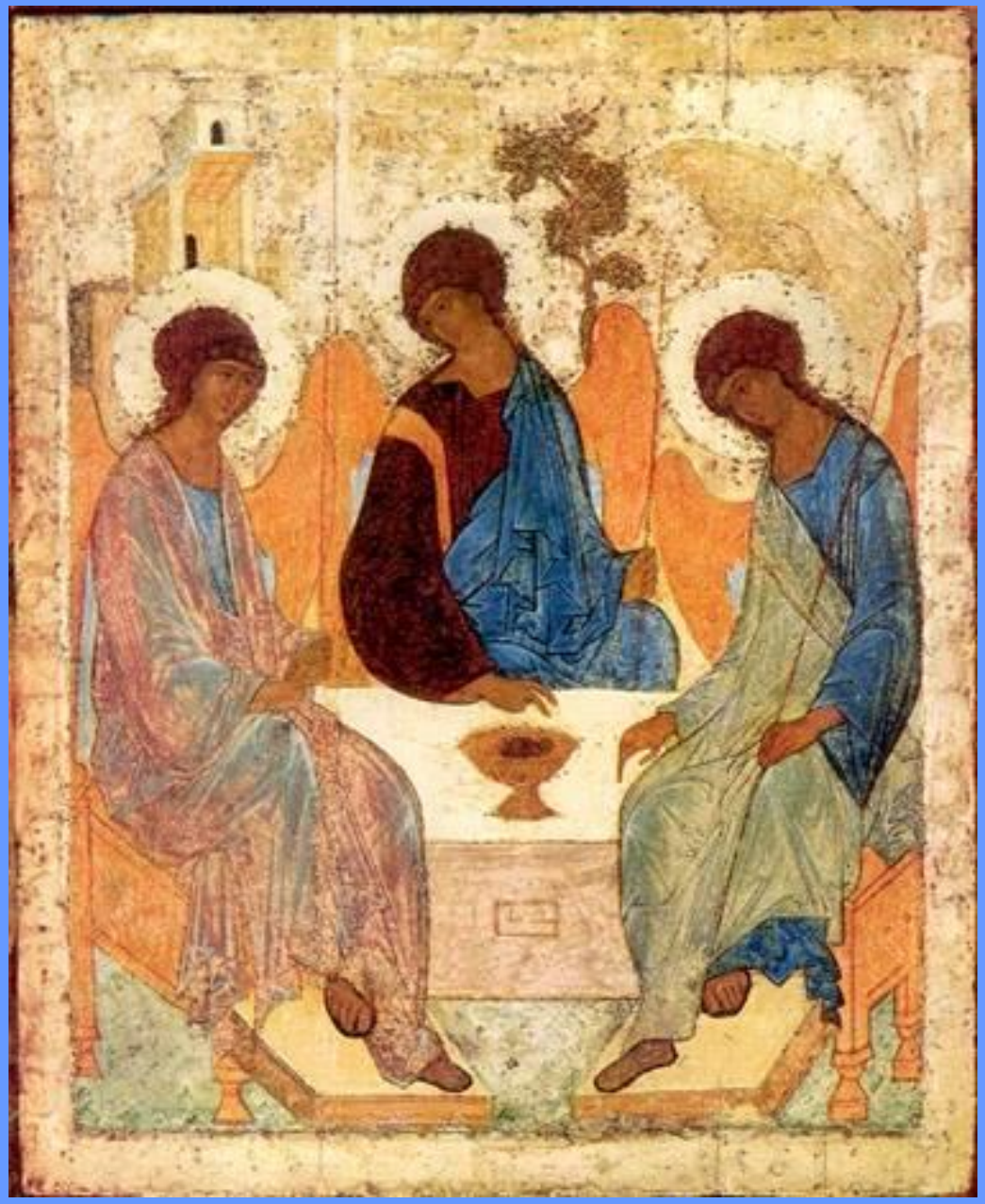

Как называется это произведение искусства?

Кто автор?

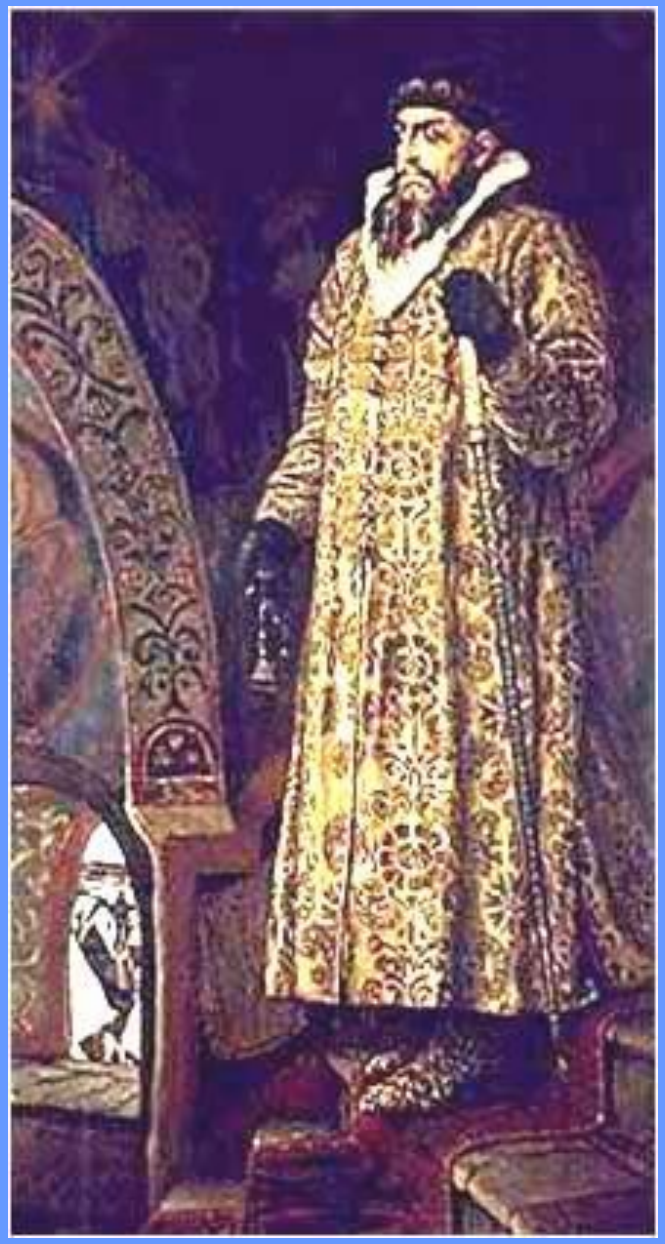

Назовите имя этого исторического деятеля

Молодцы!