23.01.13

Классная работа.

Длина окружности и площадь круга.

Самостоятельная работа.

1 вариант	2 вариант
1. Найдите расстояние между городами А и В, если расстояние между ними на карте 3,4 см и масштаб карты 1:3 000 000.	1. Найдите расстояние между городами М и N, если расстояние между ними на карте 6,8 см и масштаб карты 1:5 000 000.
2.Расстояние между пунктами А и В на карте равно 7,2 см, а на местности 360 км. Найдите масштаб карты.	2.Расстояние между пунктами М и N на карте равно 4,5 см, а на местности 67,5 км. Найдите масштаб карты.

Окружность и круг.

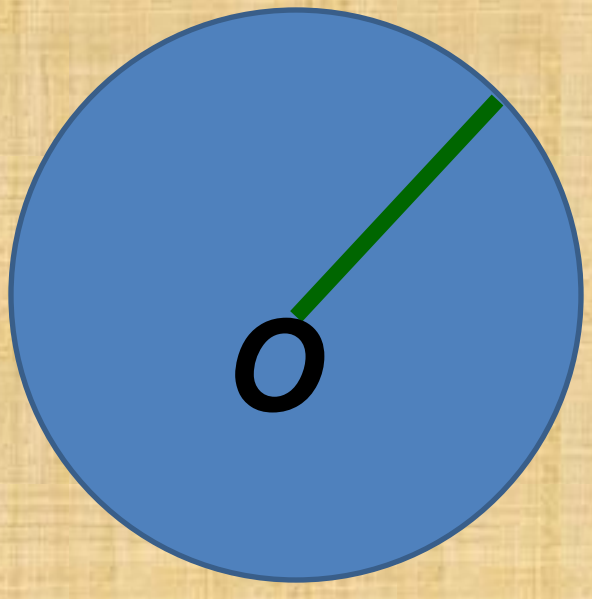

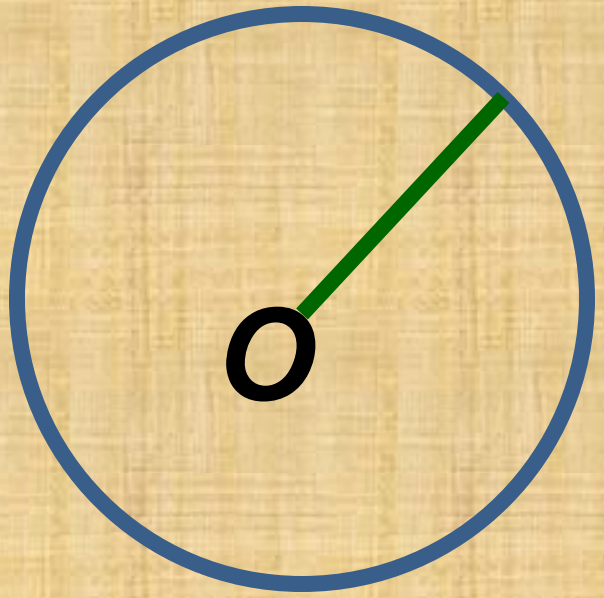

Практическая работа.

$C:d=?$

π

Длина окружности.

$\pi \approx 3{,}1416.$

$\pi \approx 3{,}14$

$\pi \approx \frac{22}{7}$

$C = \pi d.$

$d = 2r$

$C = 2\pi r.$

№847

Дано:
Окружность
$\pi \approx 3{,}14$
а) r = 24 см
б) r = 4,7 дм
в) r = 18,5 м

Найти:
а) C – ? см
б) C – ? дм
в) C – ? м

Решение:

Ответы: а) C = 150,72 см; б) C = 29,516 дм; в) C = 116,18 м.

№849

Дано:
Окружность
$\pi \approx 3,1$
$d = 50$ см

Найти:
C – ? см

Решение:

$C = \pi d$

$C = 3,1 \cdot 50$

$C = 155$ см

Ответ: $C = 155$ см.

Домашнее задание.

П. 24 выучить формулу длины окружности.

№№ 867,868, 873(а,б)