Умножение натуральных чисел

5 класс

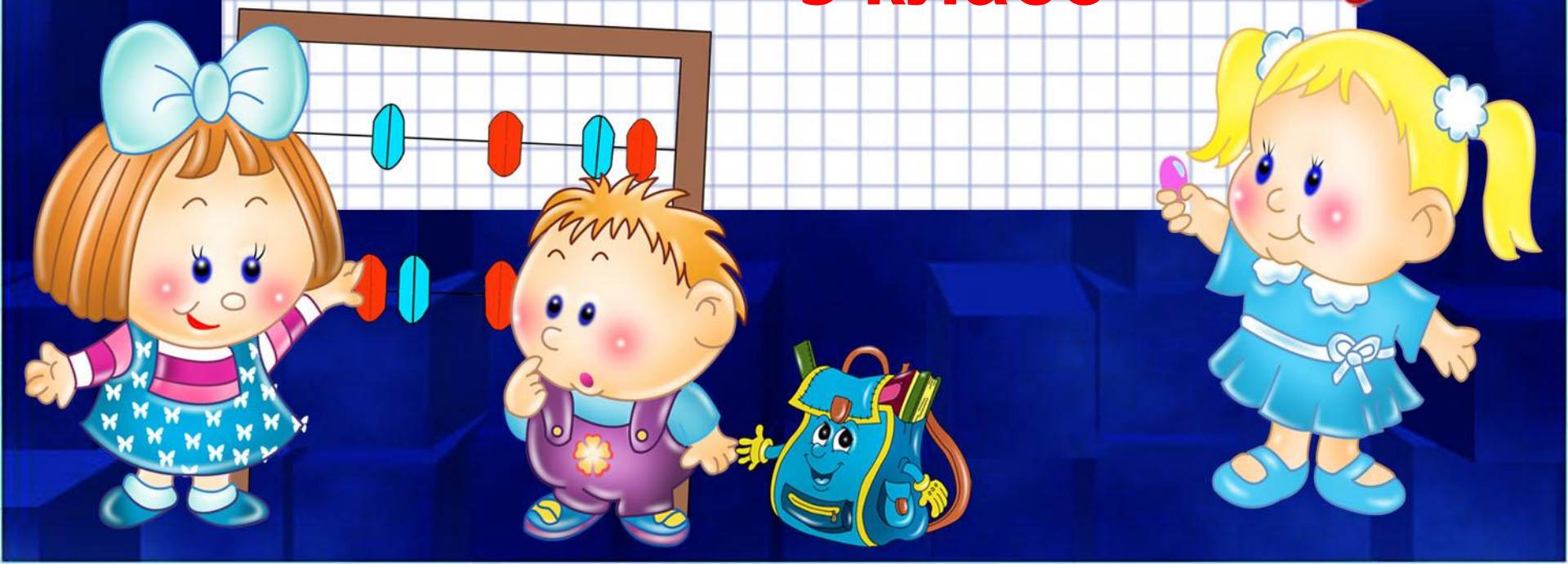

6

18

9

4

8

24

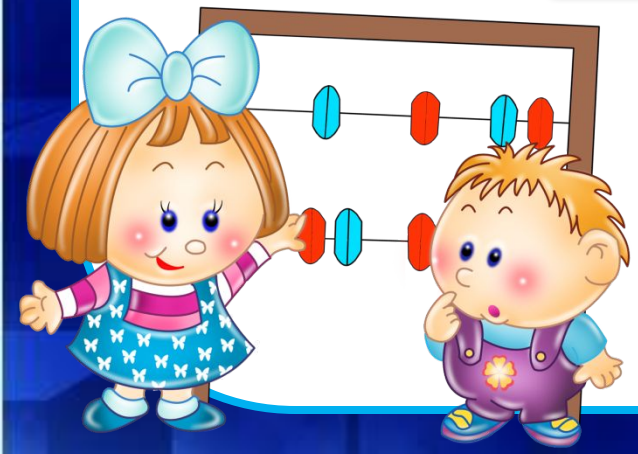

27

20

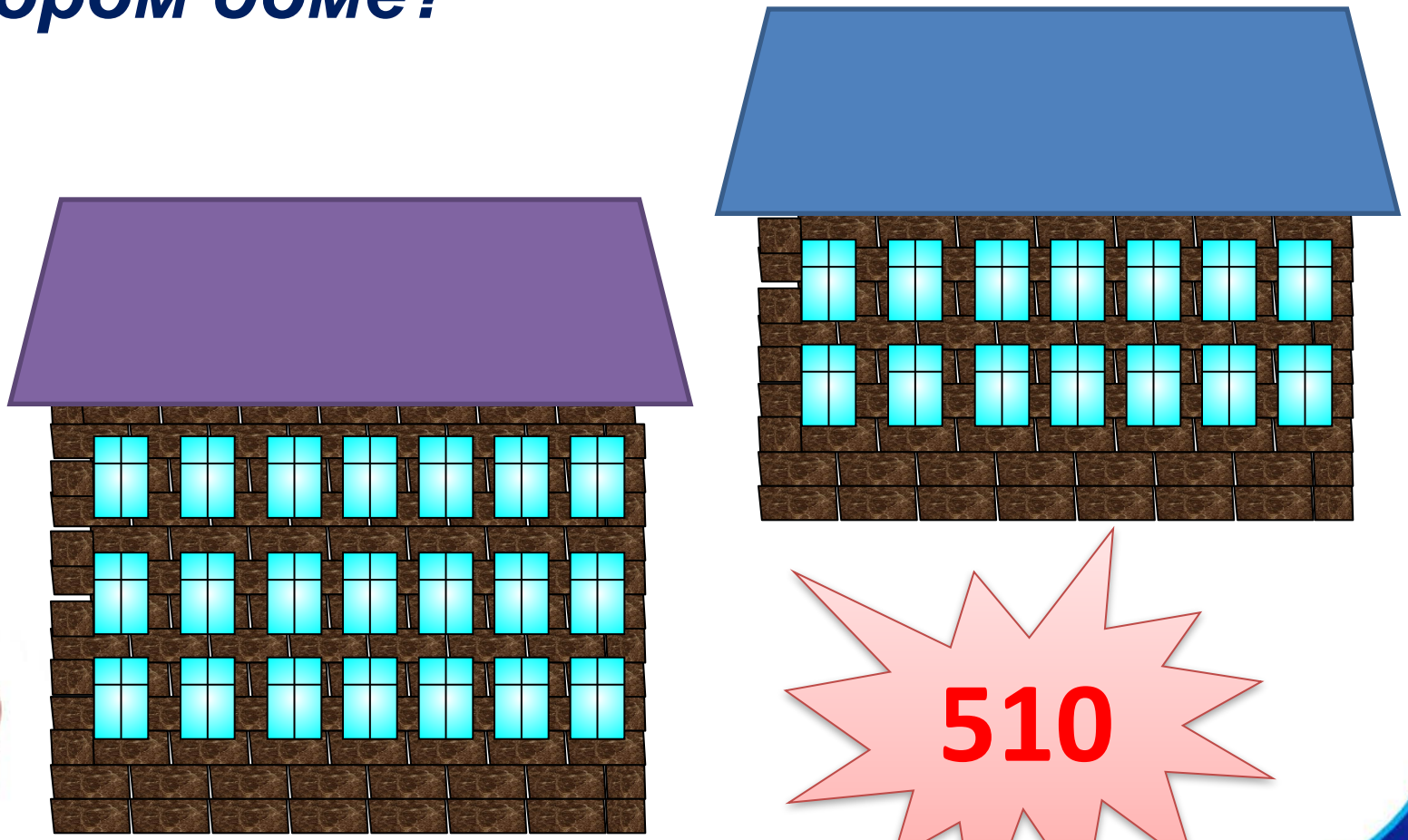

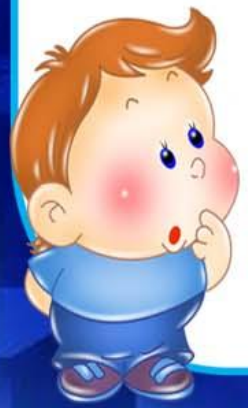

В одном доме 170 квартир, в другом в 3 раза больше. Сколько квартир во втором доме?

510

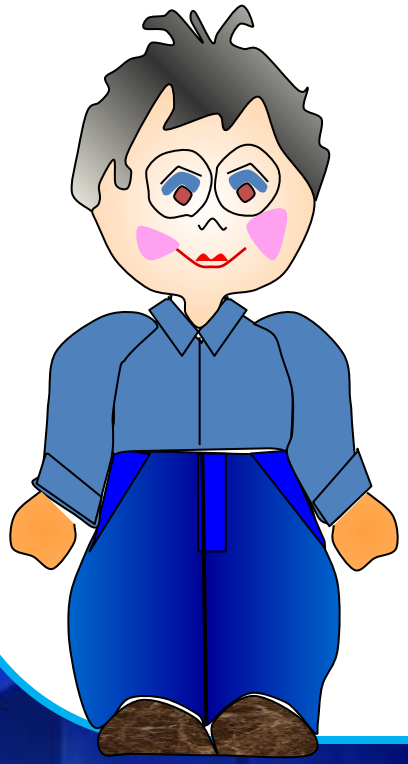

Кате 6 лет, она в 2 раза младше своего брата. Сколько лет брату?

12

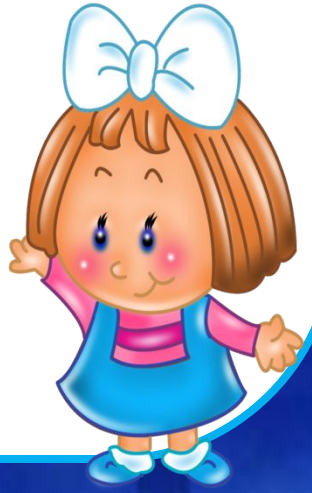

В магазин привезли 14 ящиков с яблоками по 8 кг в каждом ящике. Сколько яблок привезли в магазин?

112

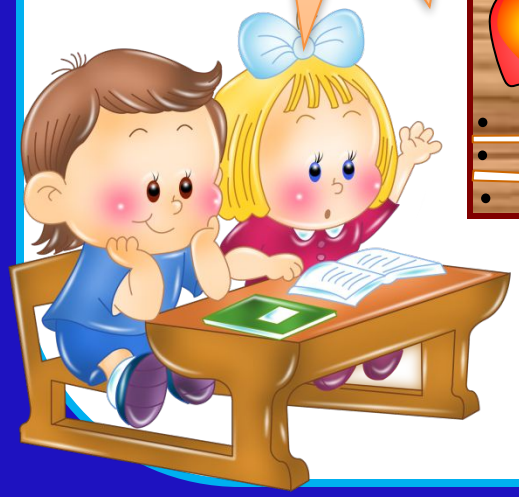

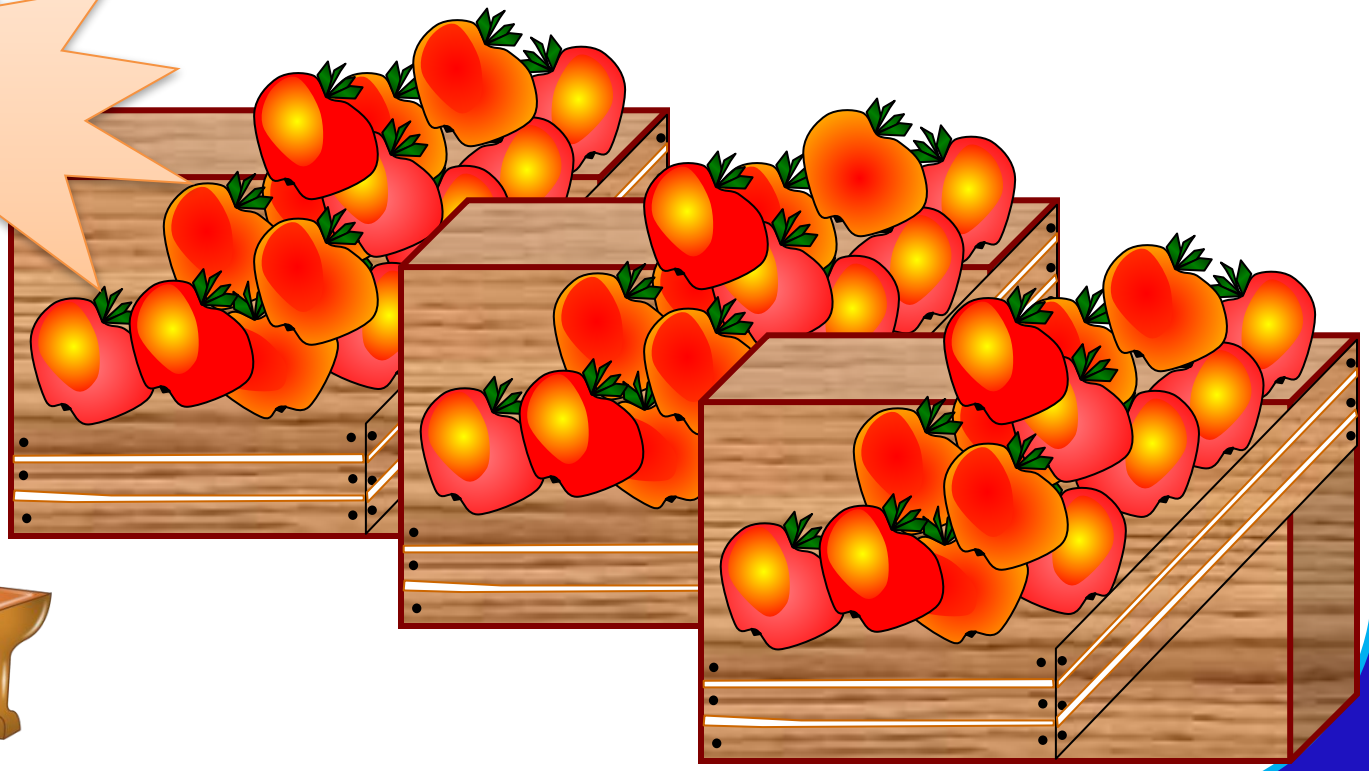

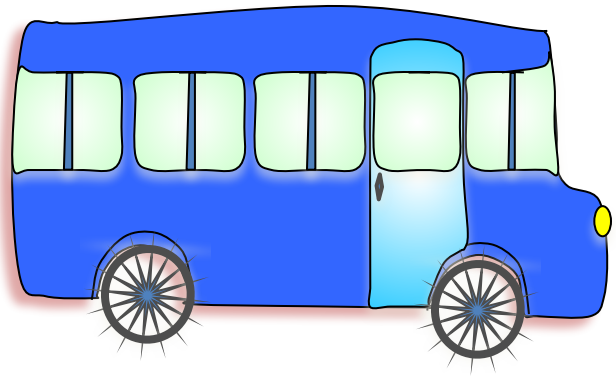

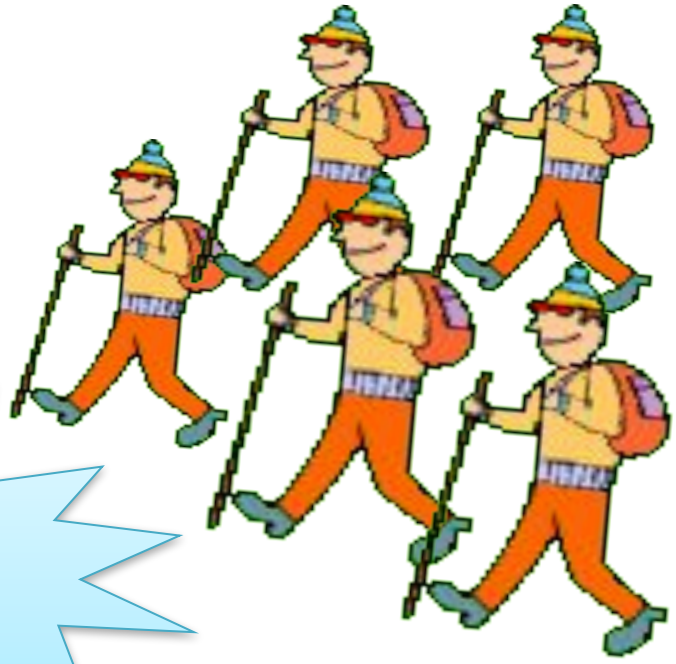

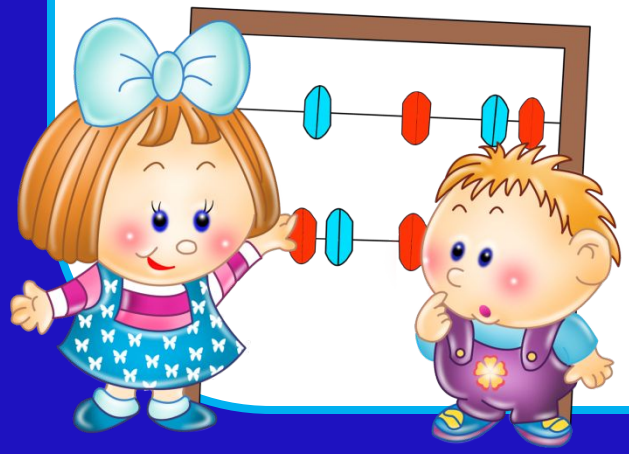

Туристы прошли 27 км, что на 9 км меньше, чем проехали на автобусе. Сколько километров туристы проехали на автобусе?

36

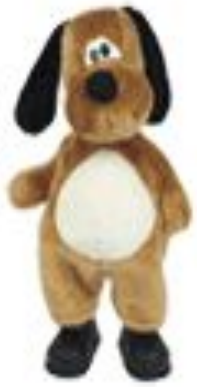

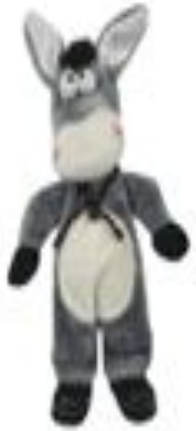

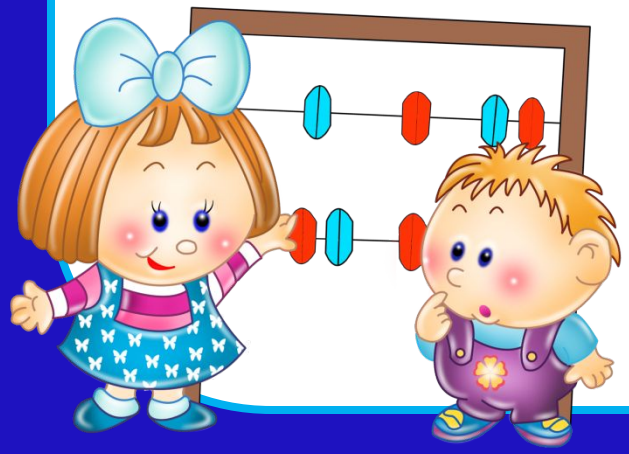

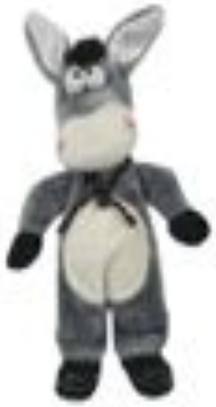

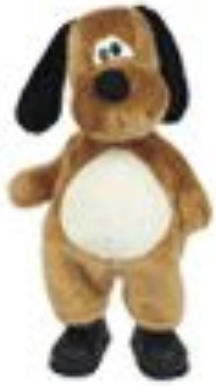

- Быстро встали, улыбнулись,
- Выше- выше подтянули
- Ну-ка плечи распрямите
- Поднимите, опустите.
- Вправо, влево повернитесь,
- А теперь, друзья, садитесь.