ГБОУ ШКОЛА № 489 Московского района

г. С-Петербурга

# Урок по алгебре в 9 классе

# Уравнения, приводимые к квадратным.

Выполнила: учитель математики

Локова Л.В.

# Девиз урока:

## «Чем больше я знаю, тем больше умею.»

http://aida.ucoz.ru

# Эпиграф

Кто ничего не замечает,

Тот ничего не изучает.

Кто ничего не изучает,

Тот вечно хнычет и скучает.

(поэт Р.Сеф).

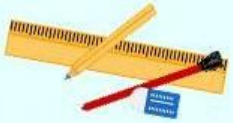

# Повторенье - Мать Ученья

| |
|---|
| Что называется целым уравнением с одной переменной? |
| Что называется степенью целого уравнения? |
| Сколько корней может иметь целое уравнение с одной переменной 2-ой, 3-ей, 4-ой, *n*-ой степени |
| Какие виды целых уравнений вам знакомы? |
| Какие способы решения уравнений вы знаете? |

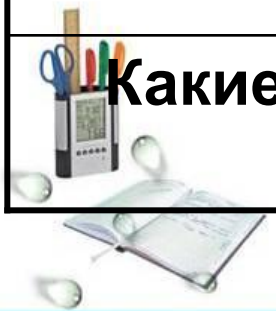

# Объяснить метод решения каждого из уравнений:

1. $x^2 - 5x = 0$
2. $5x - 2x^2 + 6 = 0$
3. $x^3 = 2x + 2$
4. $x^3 + 2x^2 - 3x = 0$
5. $(x^2 + 3x + 2)(x^2 + 3x + 4) = 4$
6. $x^4 - 5x^2 - 36 = 0$

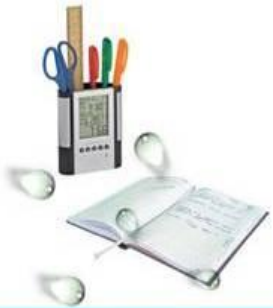

http://aldebaran.ru

# Линейные уравнения
# ax+b=0

| Аналитический способ | Графический способ |
|---|---|
| Уравнение ax+b=0 имеет:<br>1. Если a≠0 – один корень **X=-b/2a;**<br>2. Если a=0, b≠0 – не имеет корней;<br>3. Если a=0, b=0 – множество корней.<br>Пример 1: 2x+3=0<br>Пример 2: 0x=5<br>Пример 3: 0x=0 | График функции y=ax+b – прямая.<br>1. Если прямая пересекает ось X, то уравнение ax+b=0 имеет один корень – абсциссу точки пересечения.<br>2. Если прямая параллельна оси X, то уравнение не имеет корней.<br>3. Если прямая совпадает с осью X (y=0), то уравнение имеет множество корней.<br> 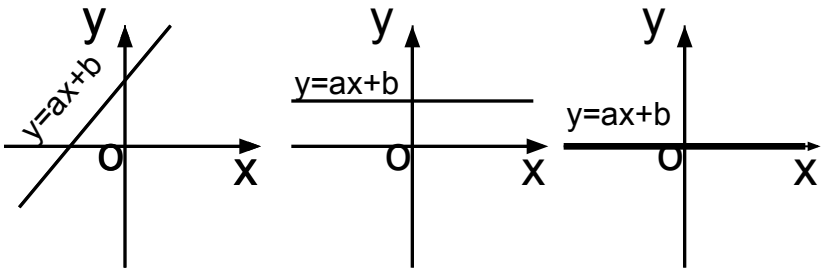 |

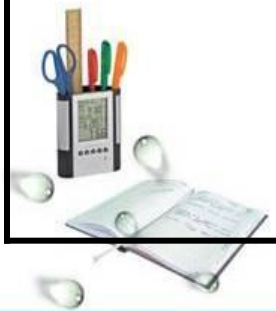

# Квадратные уравнения

| Аналитический способ | Графический способ |
|---|---|
| Уравнение $ax^2+bx+c=0$<br>1. Имеет два корня, если: $b^2-4ac>0$<br>2. Не имеет корней, если: $b^2-4ac<0$<br>3. Имеет один корень x=-b/2a, если: $b^2-4ac=0$ | График функции $y=ax^2+bx+c$ парабола<br>1. Если парабола пересекает ось X, то уравнение имеет два корня - абсциссы точек пересечения;<br>2. Если парабола не пересекает ось X, то уравнение не имеет корней;<br>3. Если вершина параболы лежит на оси X, то уравнение имеет один корень – абсциссу вершины.<br> 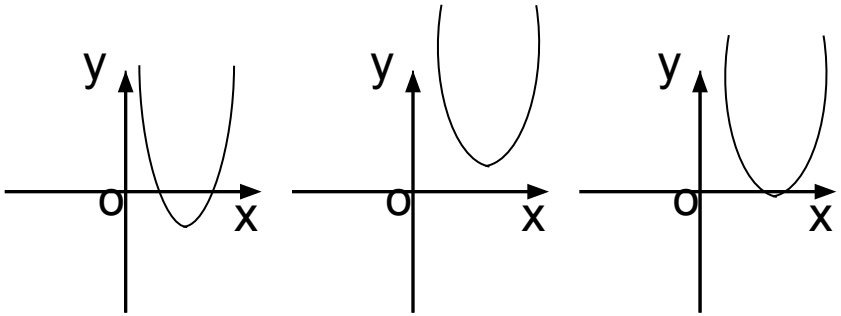 |

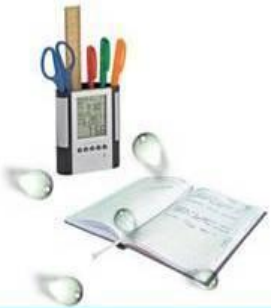

# Алгоритм решения биквадратного уравнения

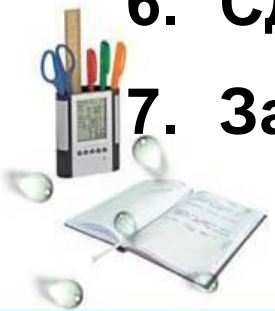

1. Ввести замену переменной.
2. Составить квадратное уравнение с новой переменной.
3. Решить новое квадратное уравнение.
4. Вернуться к замене переменной.
5. Решить получившиеся квадратные уравнения.
6. Сделать вывод о числе решений уравнения.
7. Записать ответ.

# Метод введения новой переменной

$$(x^2 + 3x + 2)(x^2 + 3x + 4) = 48$$

| | | |
|---|---|---|
| 1 шаг | Ввести новую переменную t, которая обозначает повторяющееся выражение $x^2 + 3x$. Записать получившееся уравнение. | Пусть $t = x^2 + 3x$, тогда $(t + 2)(t + 4) = 48$ |
| 2 шаг | Решить уравнение относительно новой переменной. | $t^2 + 4t + 2t + 8 - 48 = 0$<br>$t^2 + 6t - 40 = 0$<br>$t_1 = -10$; $t_2 = 4$ |
| 3 шаг | Вернуться к первоначальной переменной X, подставив найденное значение вместо переменной t. | $x^2+3x=-10$ или $x^2+3x = 4$<br>$x^2+3x+10=0$ $x^2+3x-4=0$<br>Д=9-40=-31 $x_1=1$; $x_2=-4$<br>Д<0, корней нет<br>Ответ: -4; 1 |

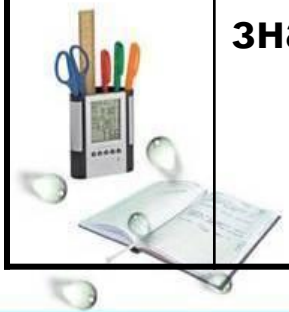

# Запишите уравнение, полученное в результате введения новой переменной

| | |
|---|---|
| $(7x^2+2x-3)(7x^2+2x+5)=16$<br>пусть t =_____,<br>тогда_____ | $(x^2+3x+1)^2+4(x^2+3x+1)-6=-1$<br>пусть t =_____,<br>тогда_____ |
| $(3x-5)^2-4(3x^2-5)=12$<br>пусть t =_____,<br>тогда_____ | $(3x^2+5x+2)(3x^2+5x-5)-5=16$<br>пусть t =_____,<br>тогда_____ |
| $x^4-25x^2+144=0$<br>пусть t =_____,<br>тогда_____ | $16x^4-8x^2+1=0$<br>пусть t =_____,<br>тогда_____ |

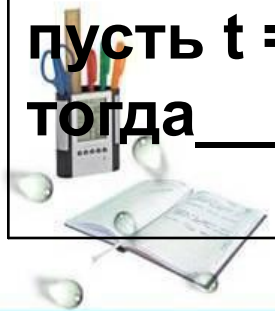

# Физкультминутка

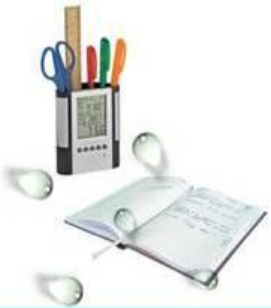

http://aldebaran.ru

# Обобщение и систематизация знаний

**Способы решения:**

- **Графический**
- **Введение новой переменной**
- **Разложение на множители**
  - **вынесение общего множителя за скобки**
  - **тождества сокращенного умножения**
  - **способ группировки**
  - **делением многочлена на многочлен**

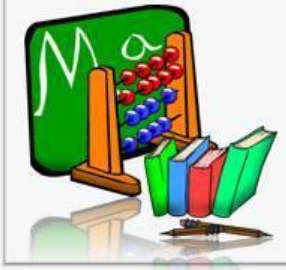

# Рефлексия

| Лист самооценки | | |
|---|---|---|
| Фамилия Имя | | |
| | оценка | Итоговая оценка |
| Устный опрос | | |
| Решение уравнений. | | |
| | да | нет |
| Знаю ли я методы решения целых уравнений? | | |
| Умею ли я применять эти методы? | | |
| Смогу ли я решать уравнения самостоятельно? | | |
| Чувствовали ли вы себя комфортно на уроке? | | |

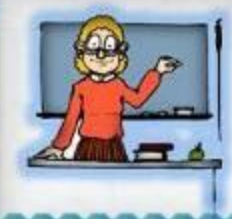

# Домашняя работа

1. Учебник «Алгебра 9», автор Алимов Ш.А., задание № 622 (2;4).

2. Сборник заданий «ГИА-2012», вариант 4, задание № 19.

3. Дидактические материалы «Алгебра 8», автор Зив Б.Г.,
самостоятельная работа № 12, вариант 3 (3а)

# Молодцы!

http://aida.ucoz.ru