Как человек стал разумным..?

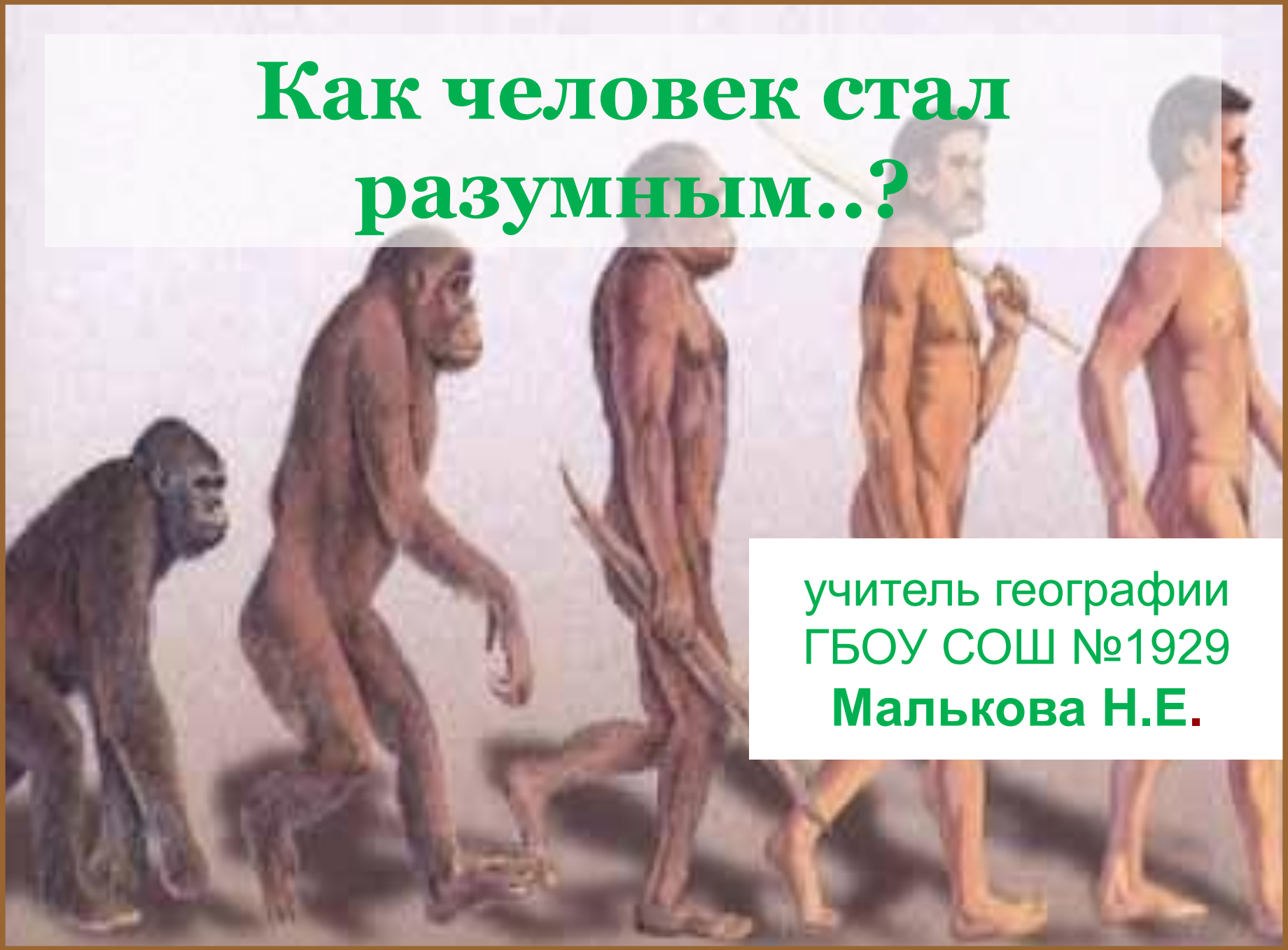

учитель географии
ГБОУ СОШ №1929
Малькова Н.Е.

ЗАДАЧИ

Знать	Уметь
1. Древние предки человека.	1. Объяснять причины эволюции.
2. Виды людей и их признаки.	2. Называть виды людей.
	3. Работать с научными текстами.

О чём говорят эти признаки у человека?

?

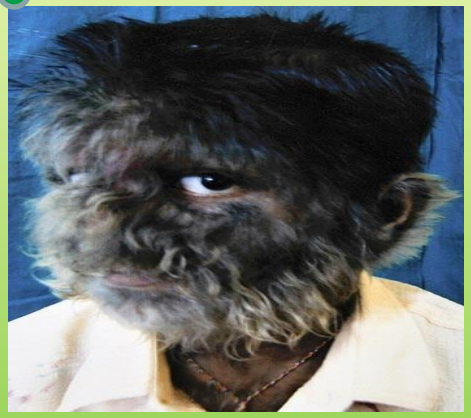

волосатость

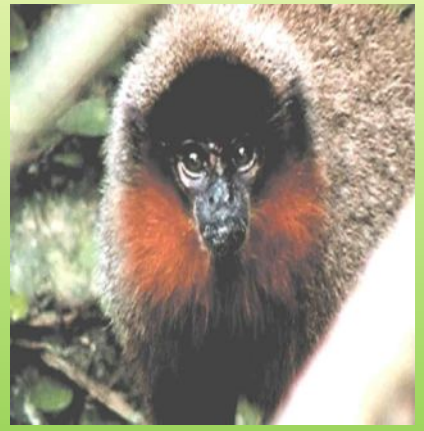

?

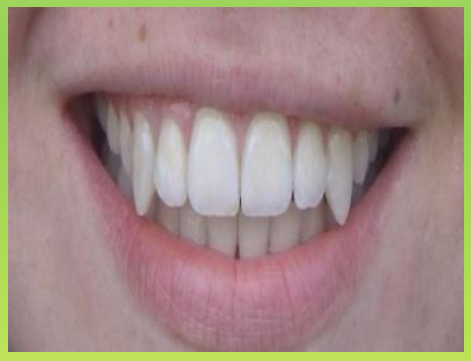

клыки

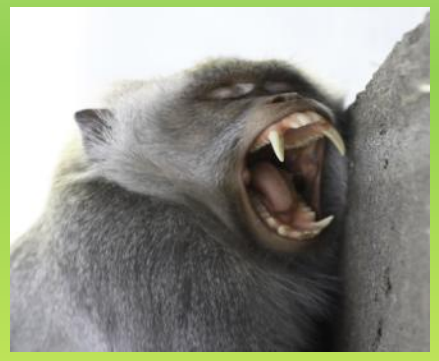

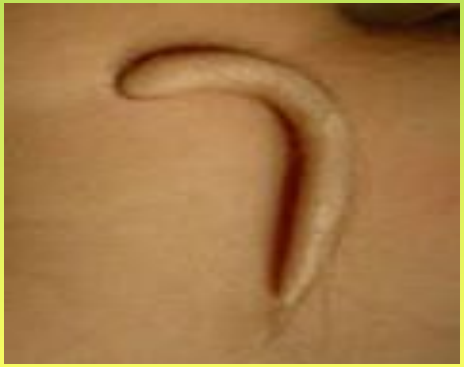

хвост

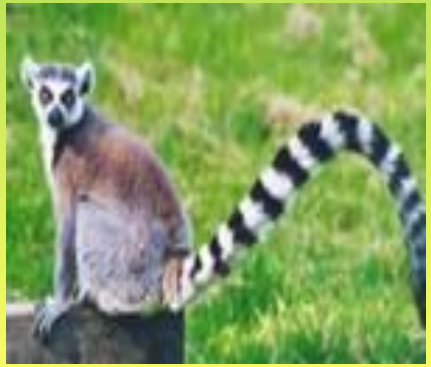

Происхождение человека от животных

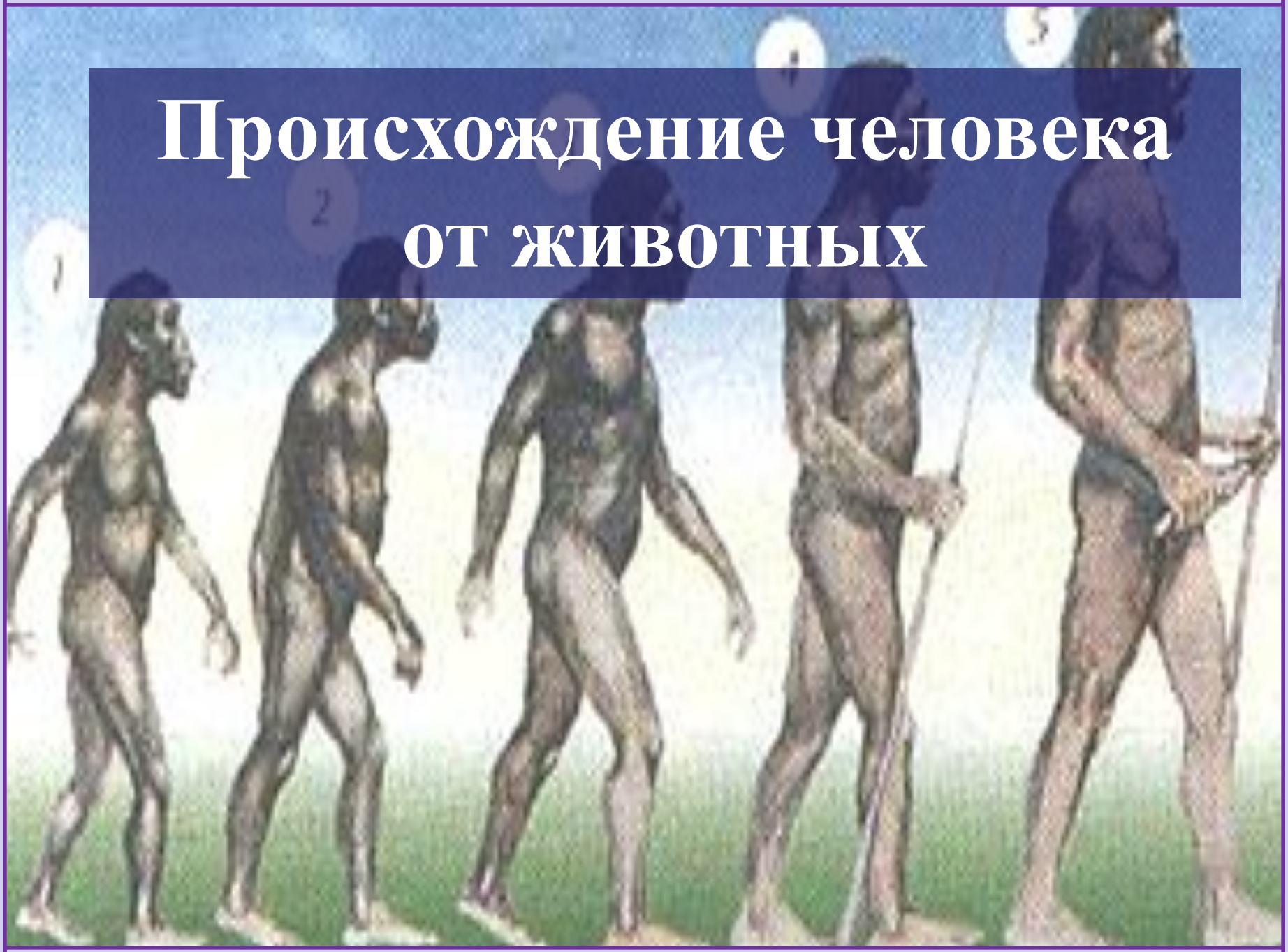

Повторение

Вопросы

	!
Время появления человека.	2 млн. лет назад
Древний предок человека.	Дриопитек
Что заставило человекообразных обезьян перейти от древесного образа жизни к наземному?	Изменение климата

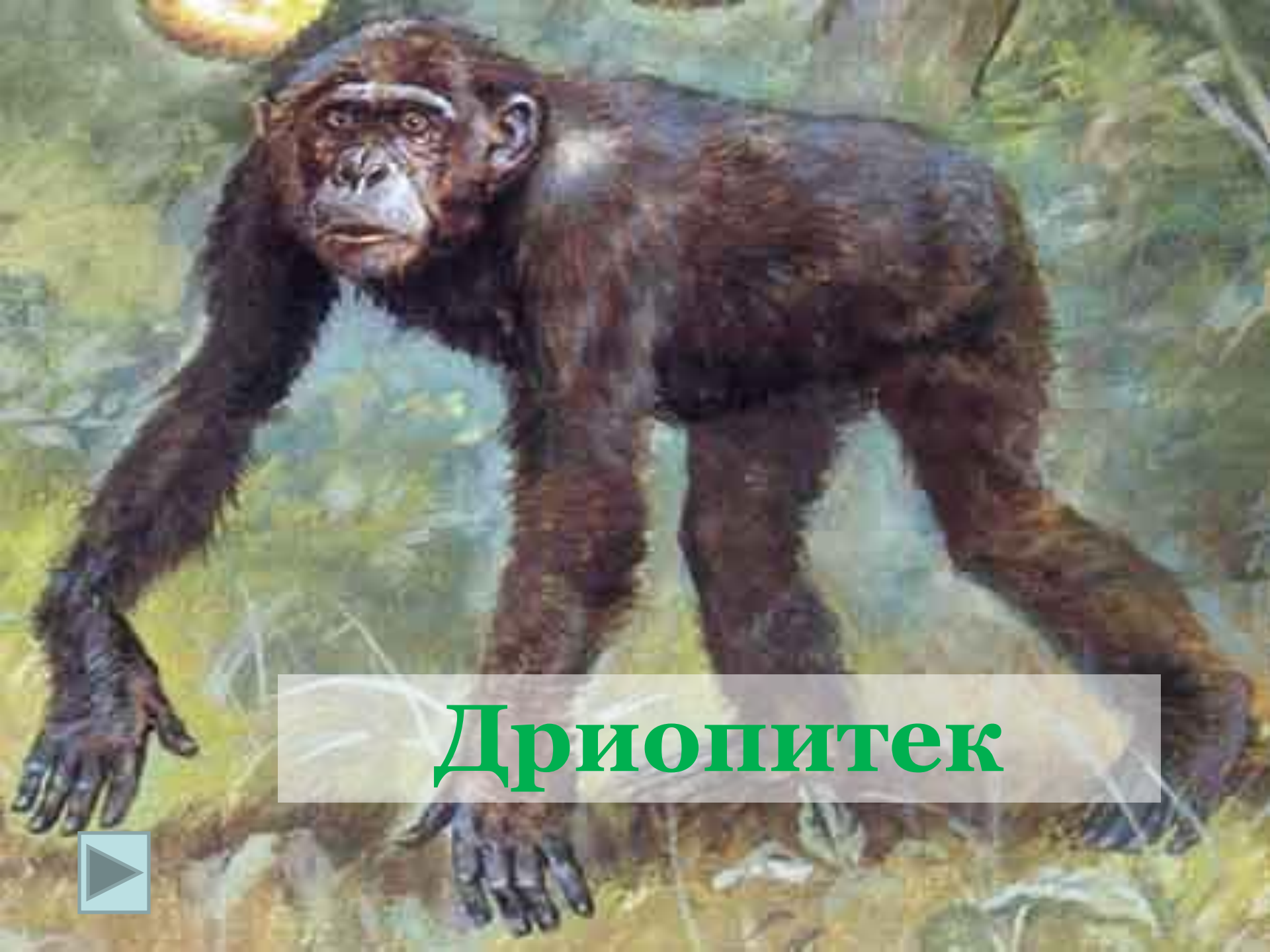
Дриопитек

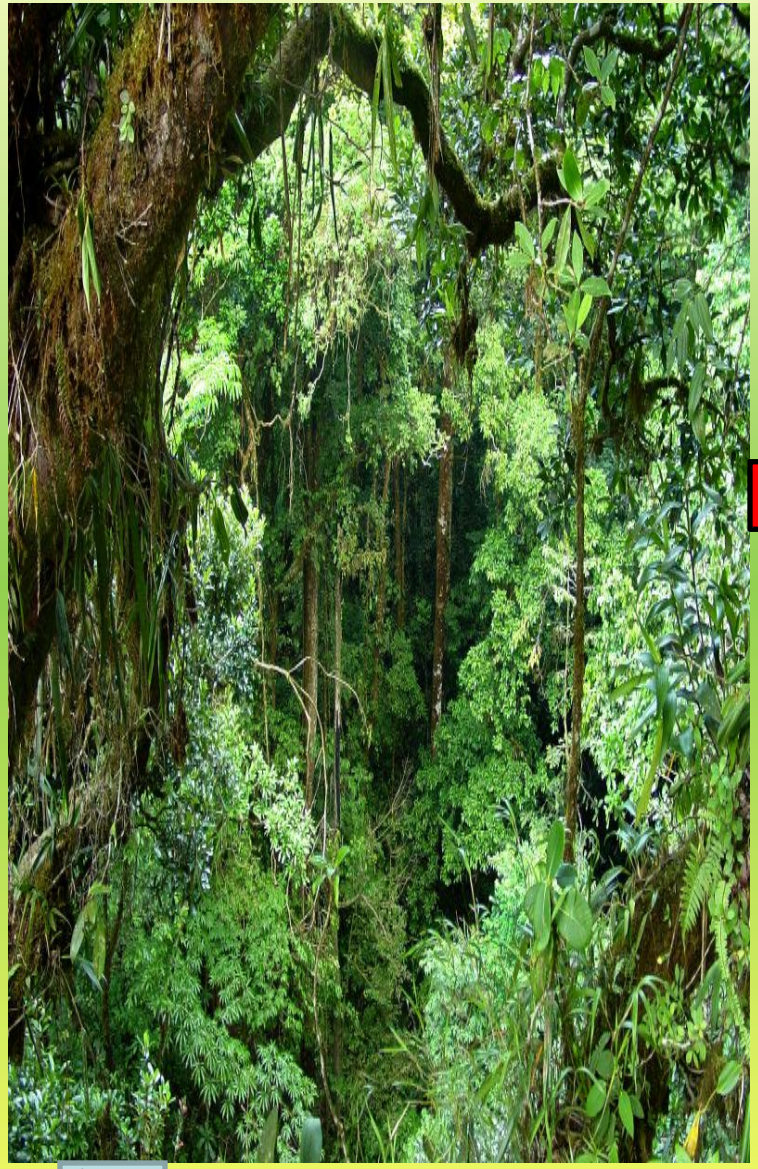

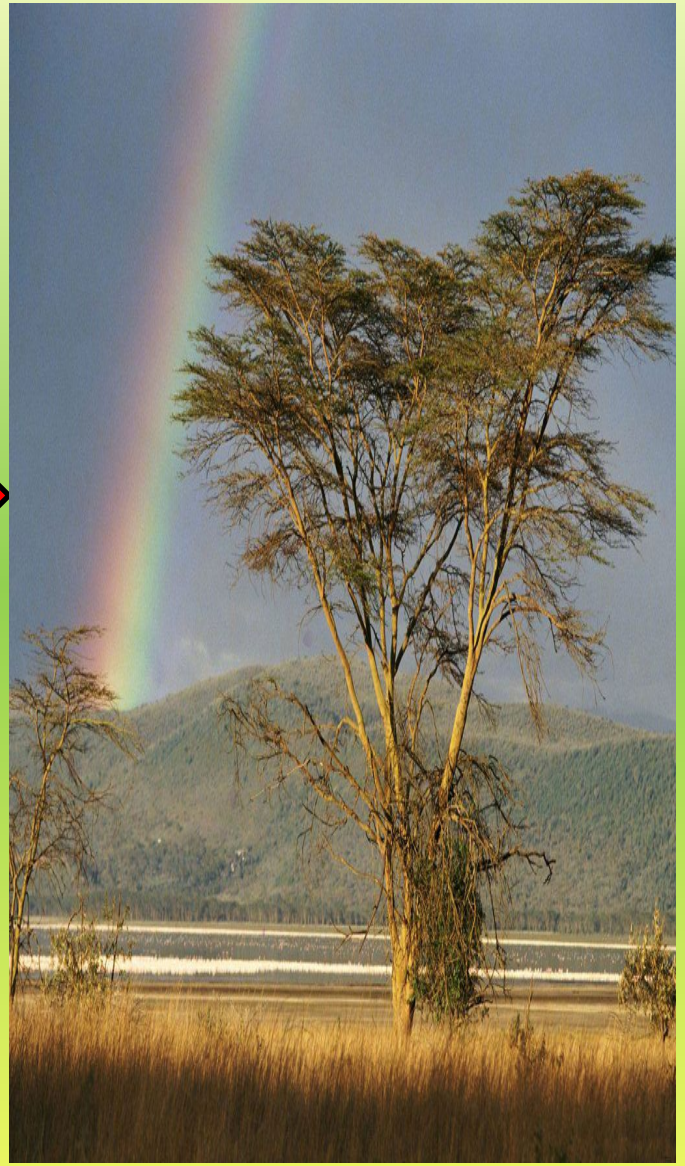

Практическая работа

Задание 1.
Прочитав описание жизни человека, заполнить таблицу

Вид человека	Характеристика
Австралопитек	передвигались на двух ногах; подбирали орудия труда.

Австралопитек

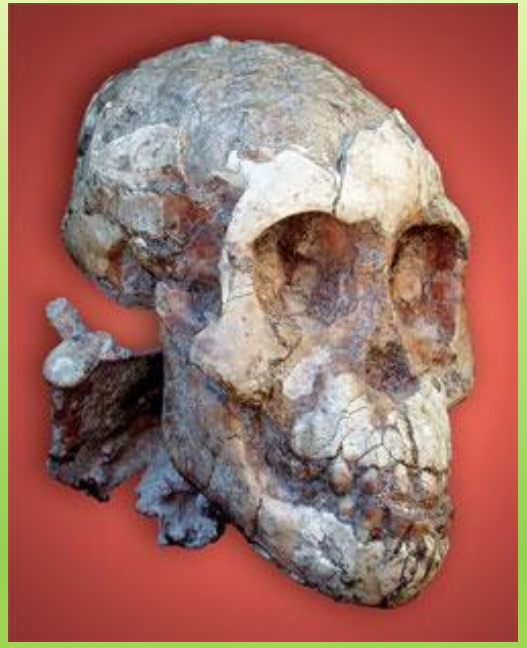

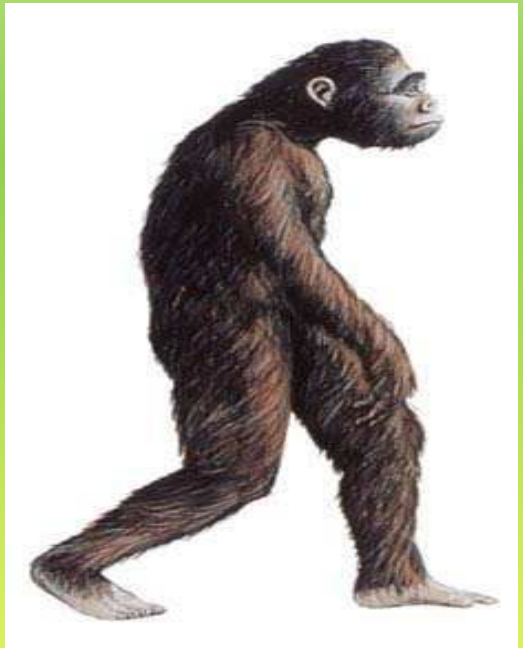

4 -1 млн. лет назад

Человек умелый

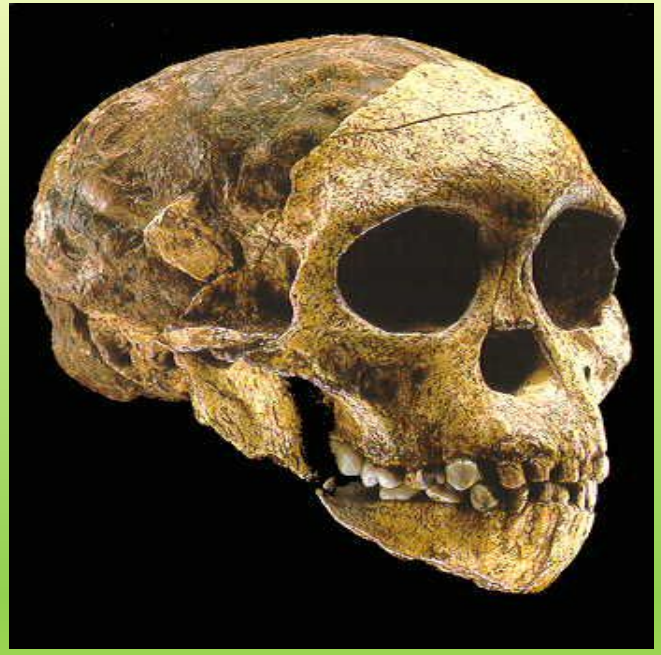

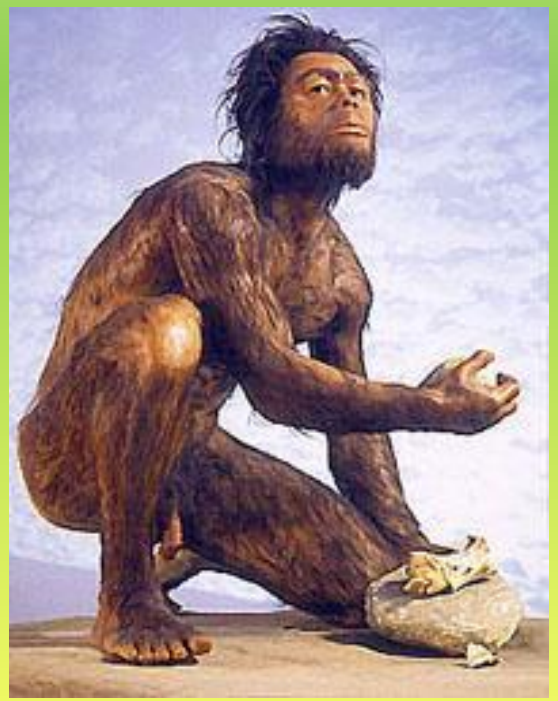

2,6-2,5 млн. лет назад

Задание 2.

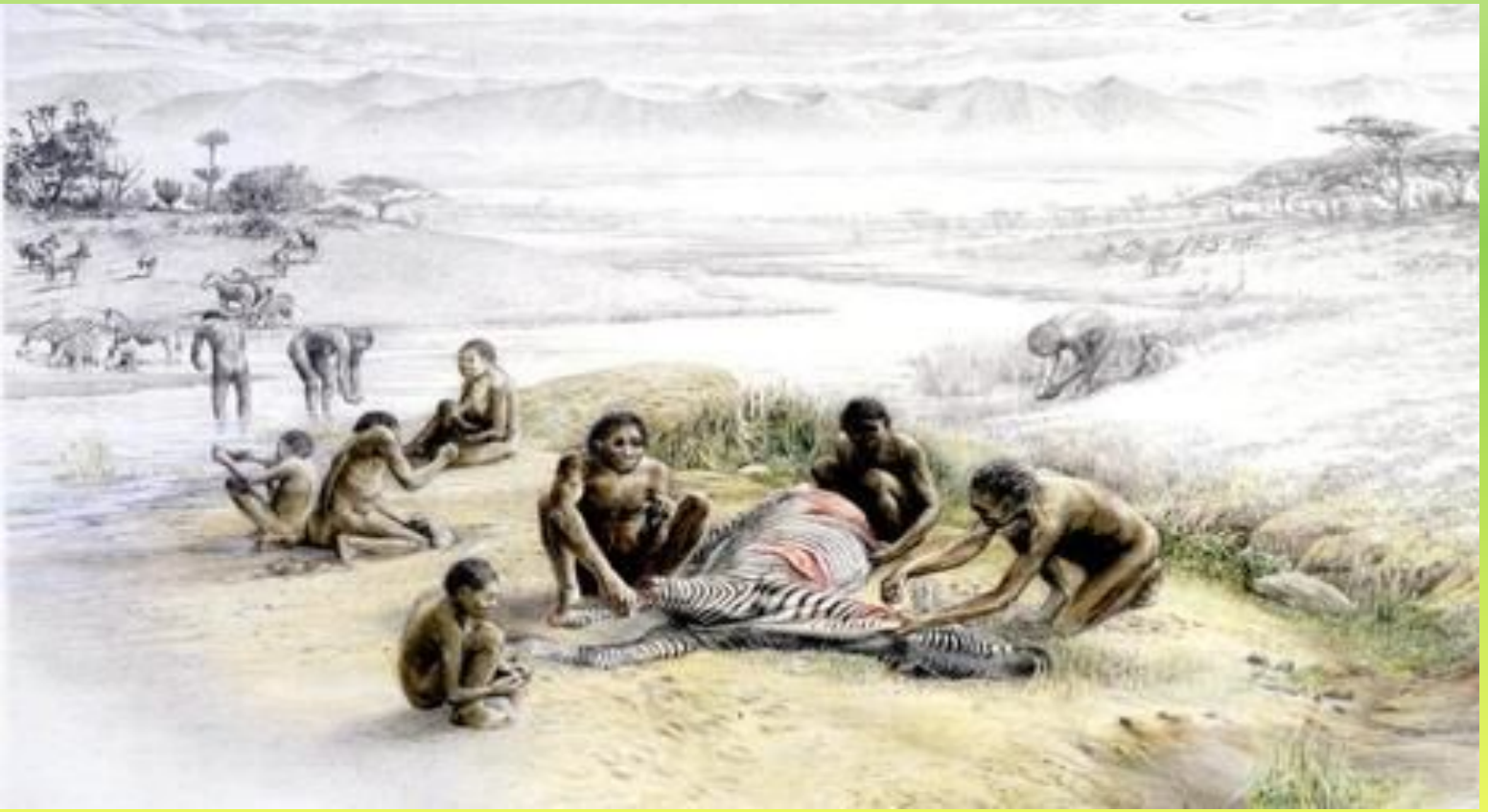

По картинке опишите образ жизни человека умелого.

Человек прямоходящий

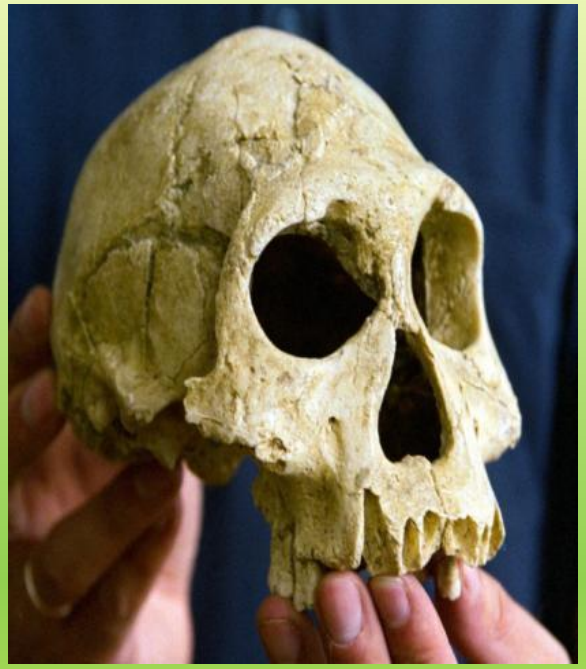

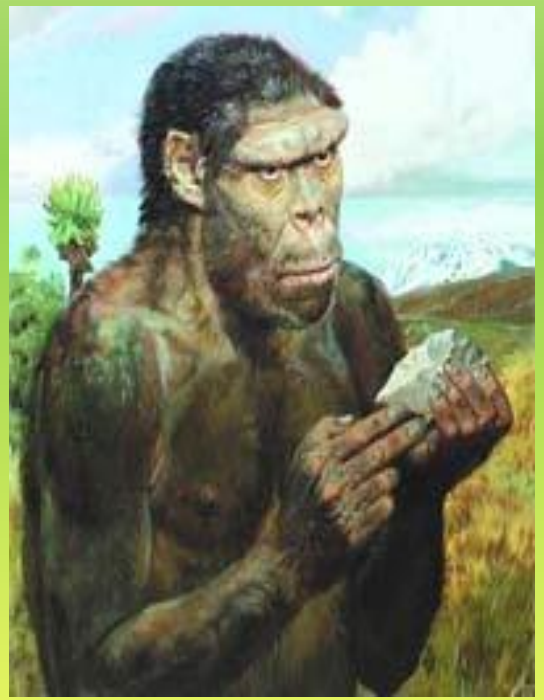

1,8 млн. лет назад

Задание 3.

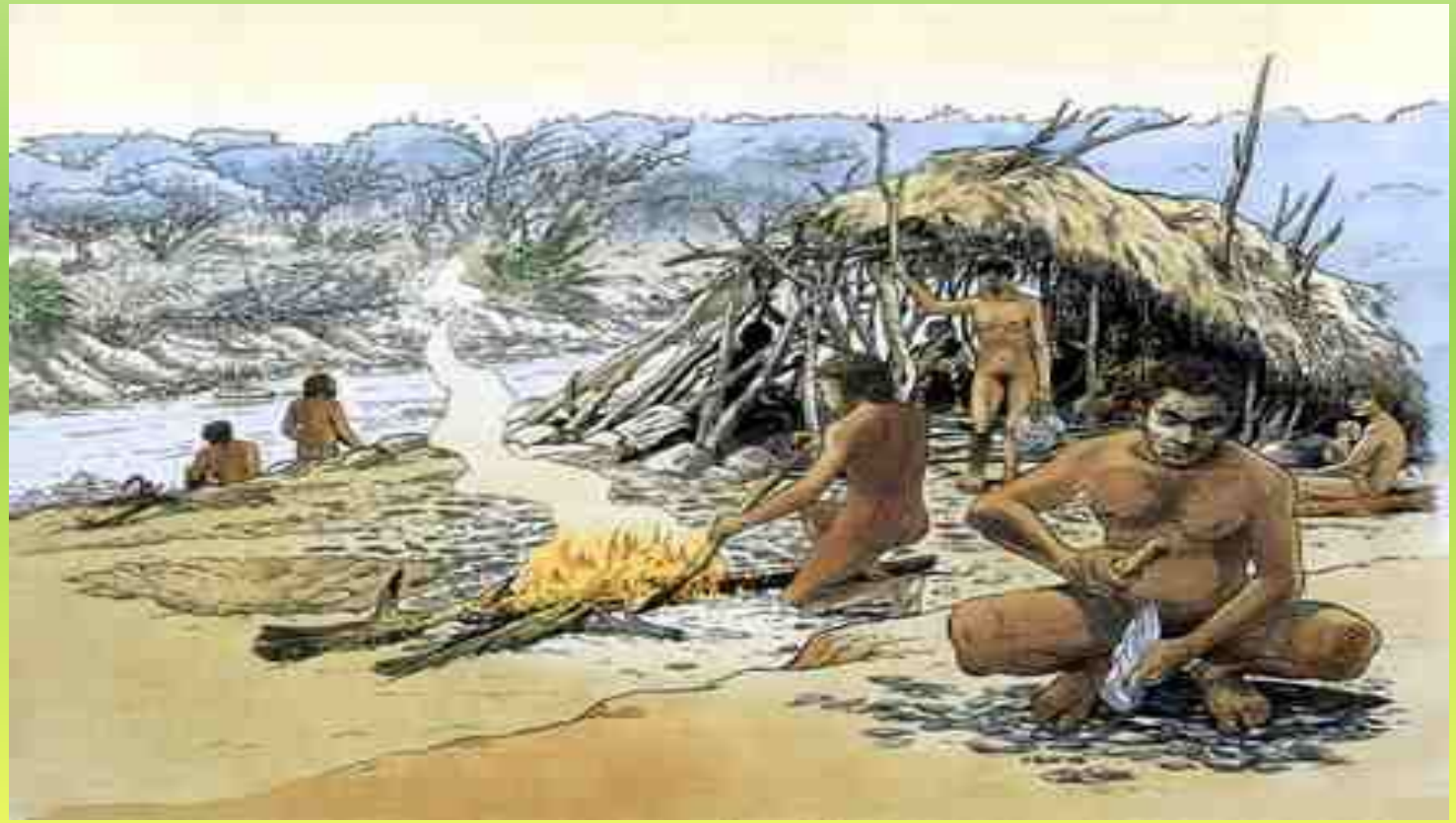

По картинке опишите образ жизни человека прямоходящего.

Человек разумный неандертальский

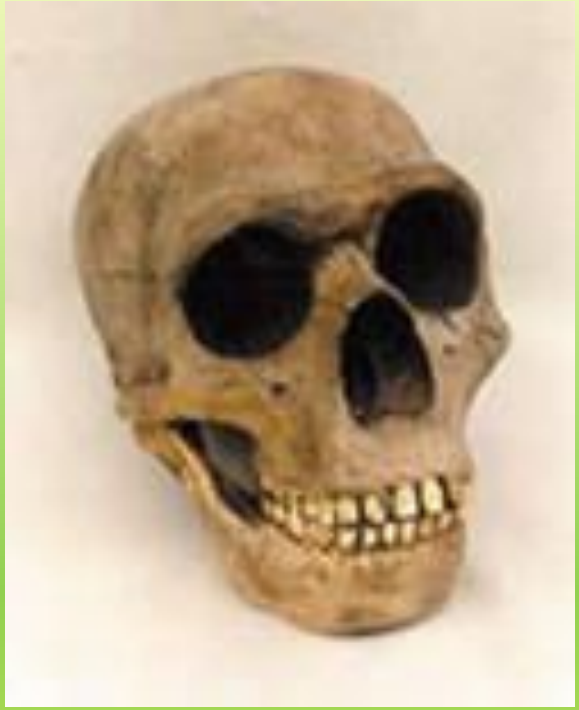

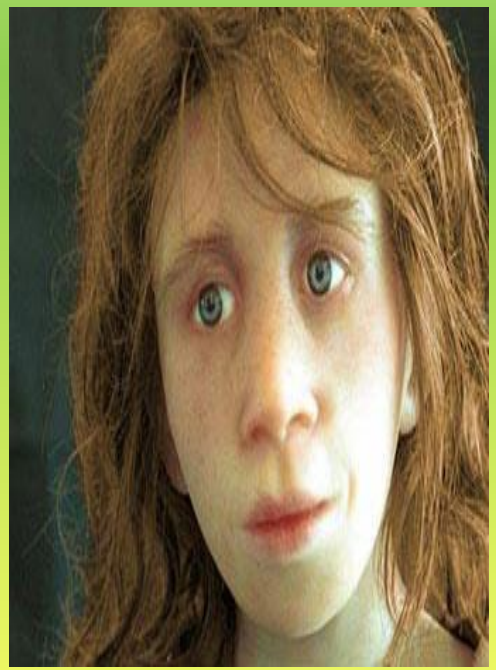

140-24 тыс. лет назад

Задание 4.

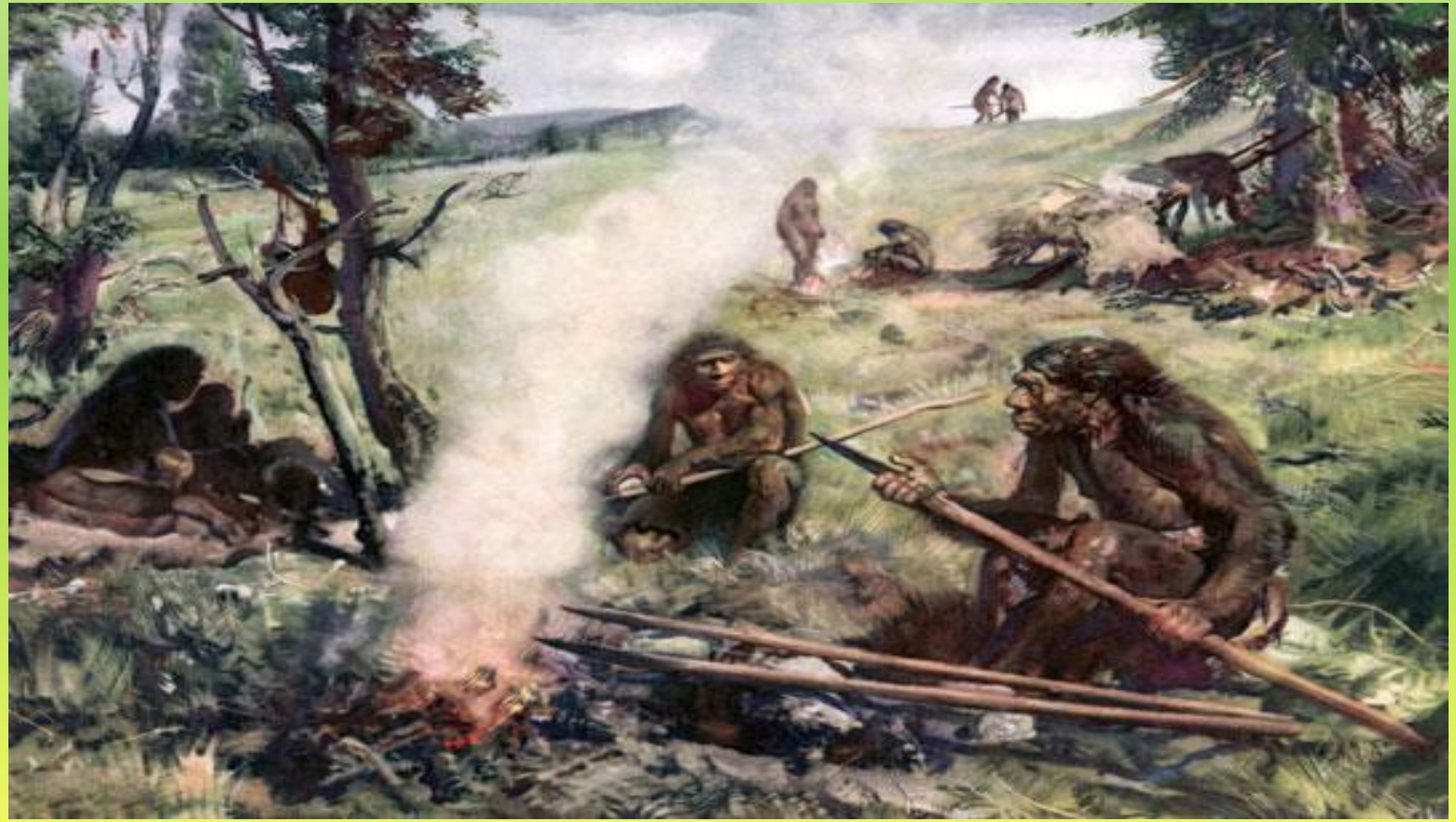

По картинке опишите образ жизни неандертальцев.

Кроманьонец

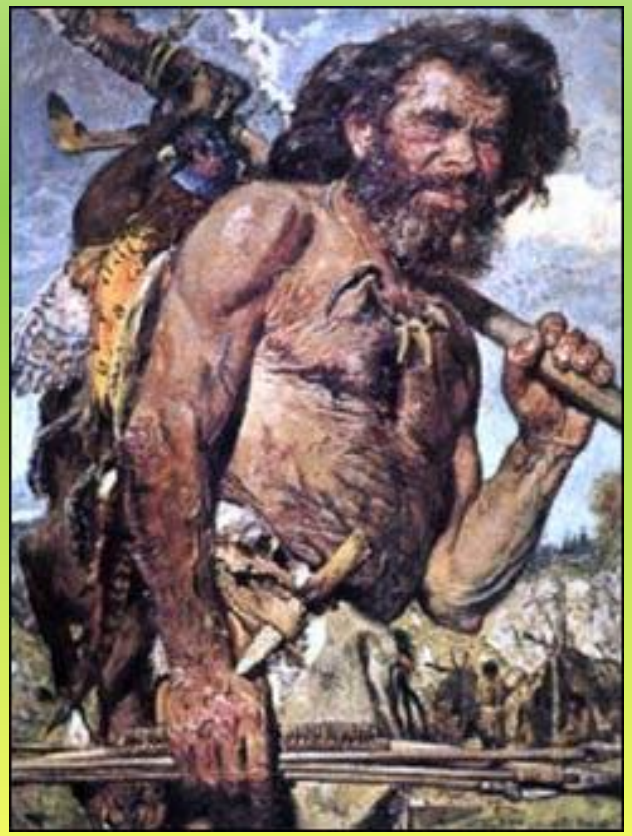

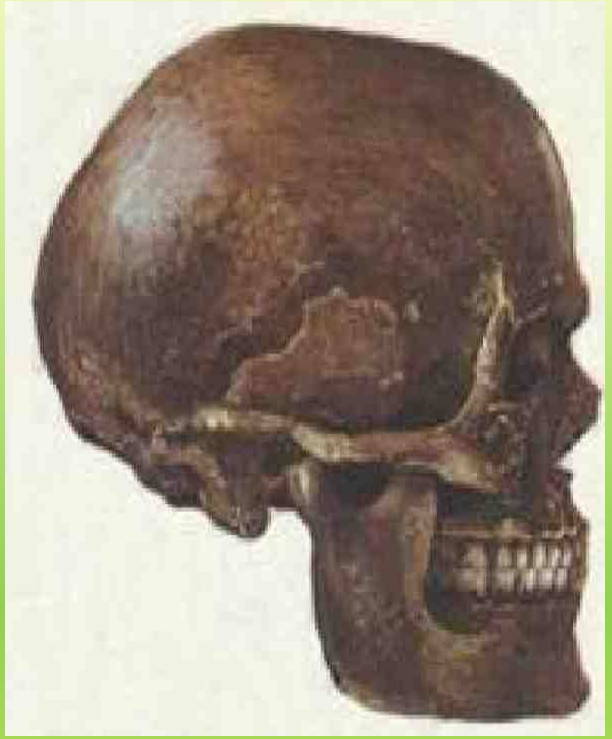

100 - 200 лет назад

Задание 5

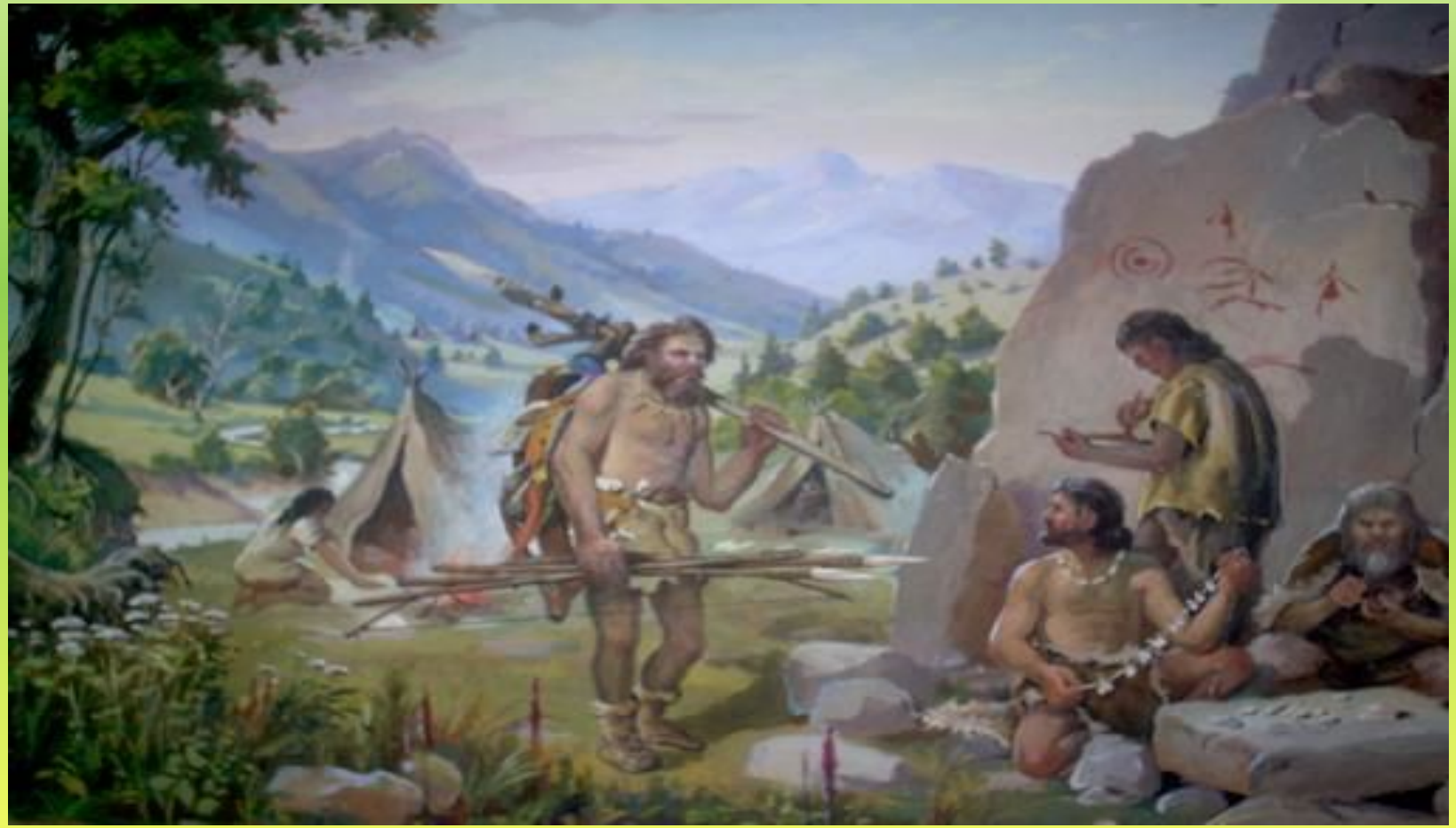

По картинке опишите образ жизни кроманьонцев.

Человек разумный разумный

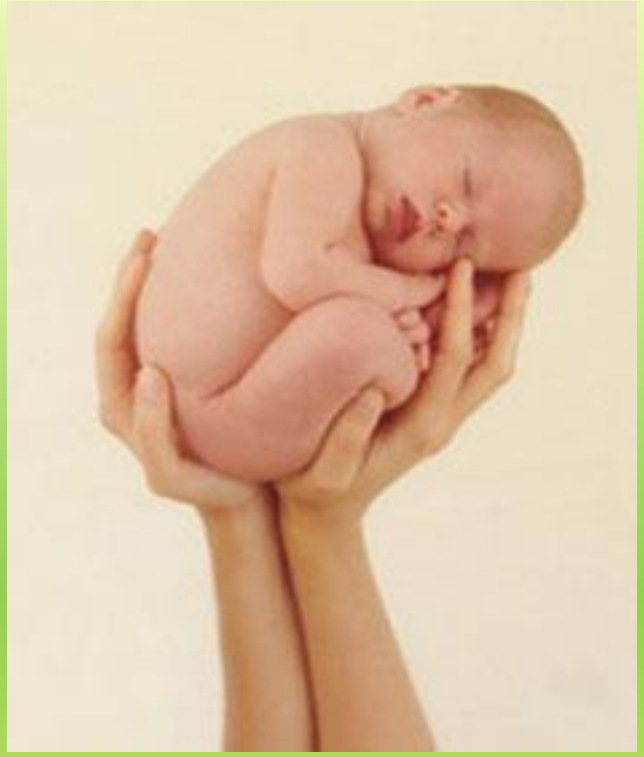

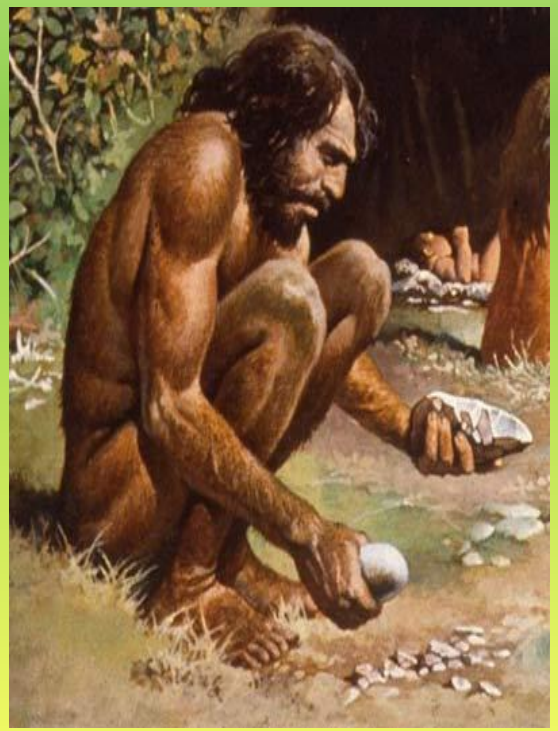

70-60 тыс. лет назад

Действительно ли человек разумен?

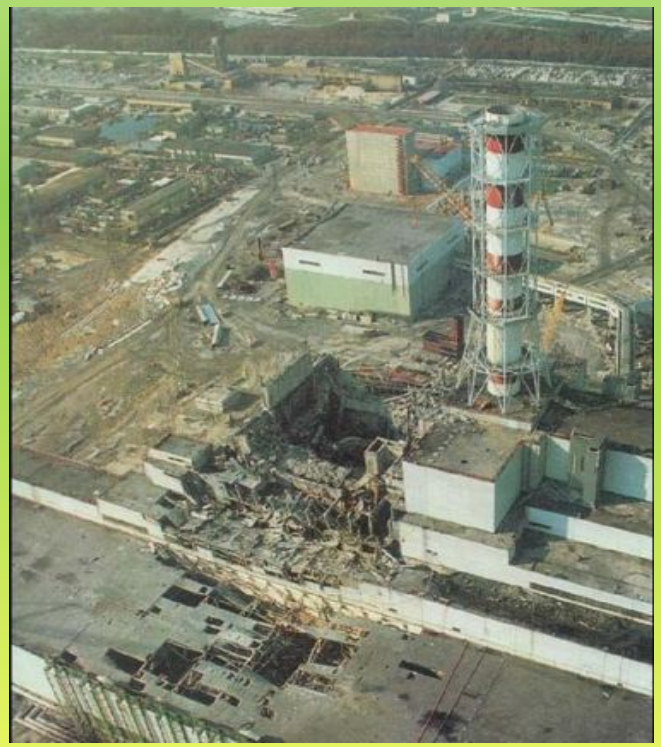

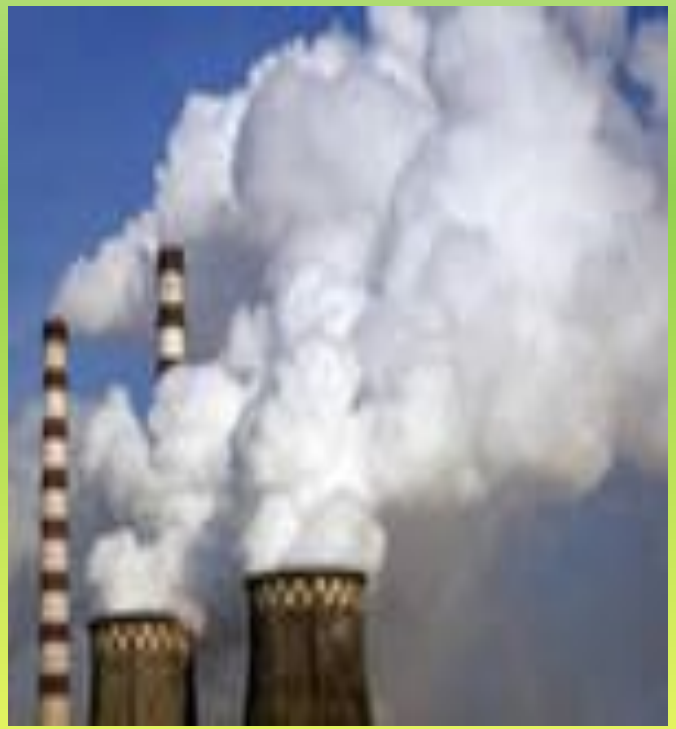

Назовите имена этих ученых.

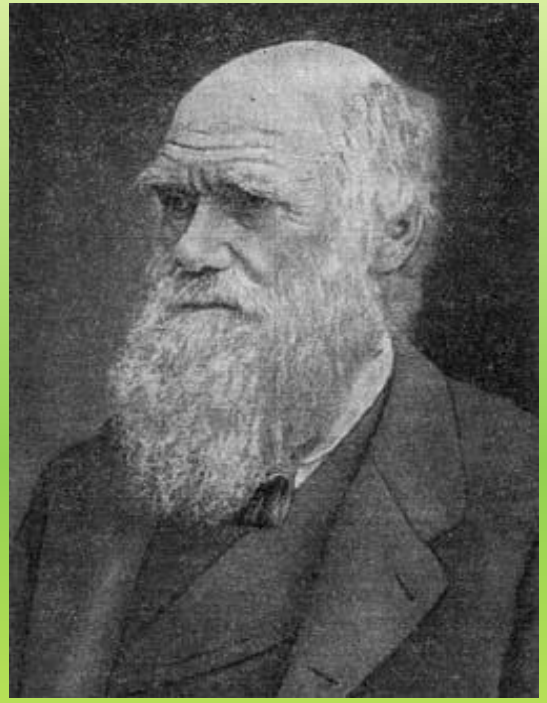

Ч.Дарвин

Человек разумный разумный

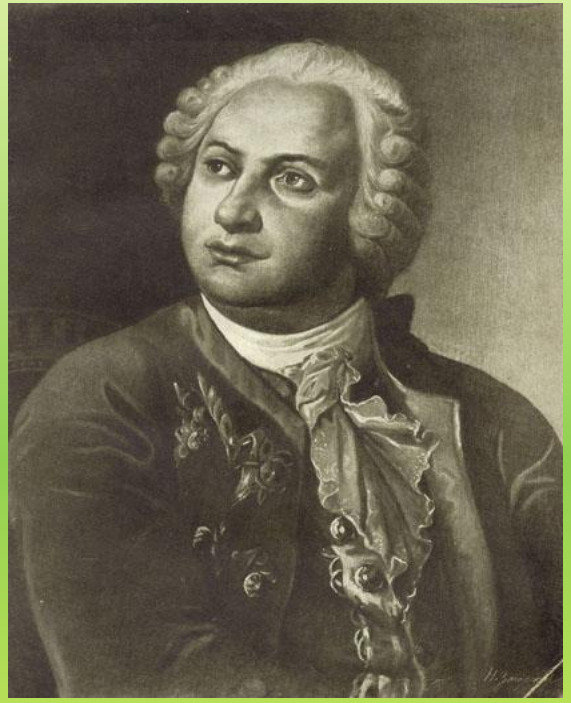

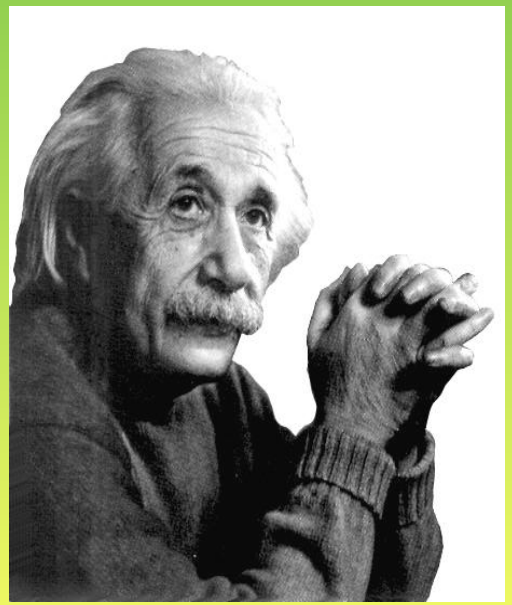

А. Энштейн

Закрепление

Вопросы

1.

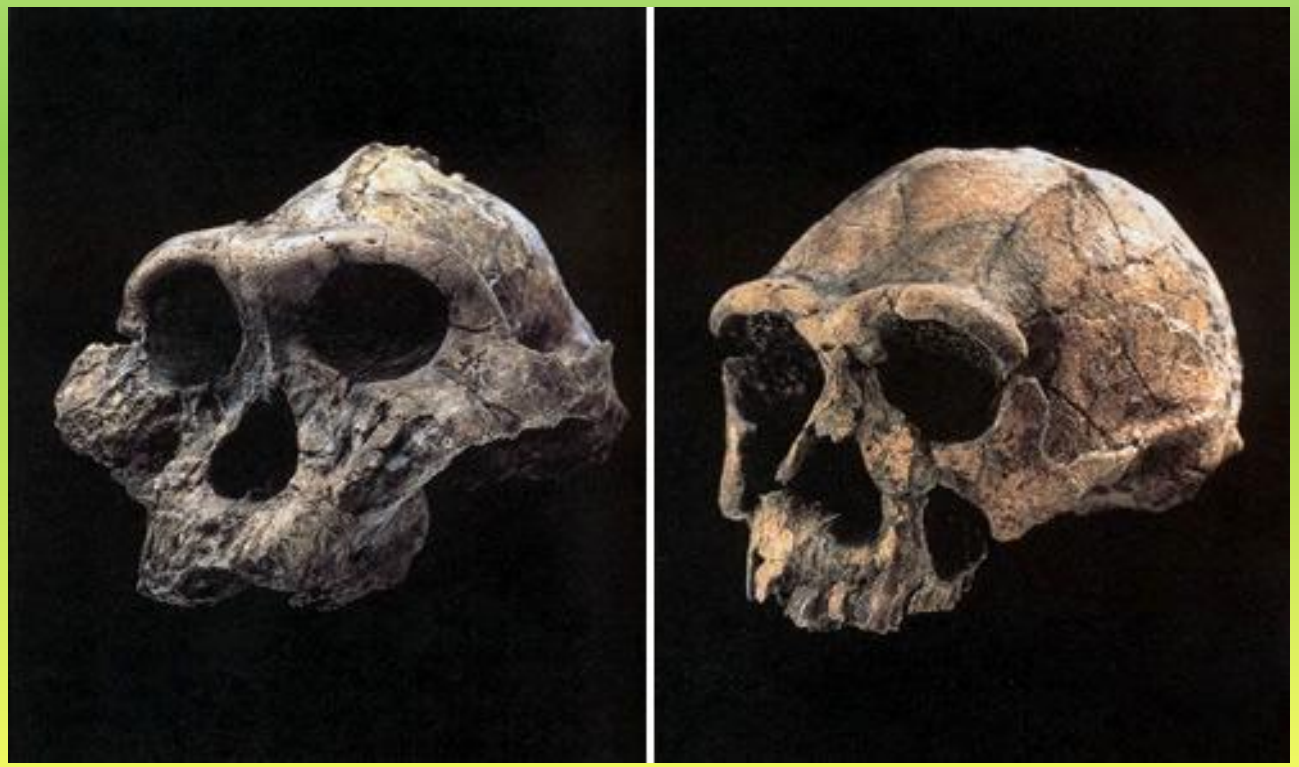

Какой череп австралопитека и человека умелого?

2.

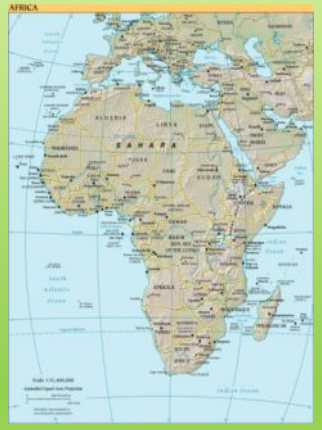

Где нашли остатки древнейшего человека?

3.

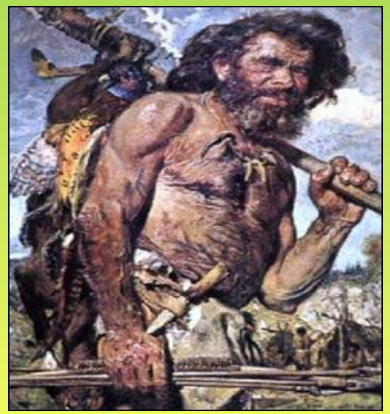

Кто приручил собаку?

кроманьонец

Расположите в правильной последовательности предков человека

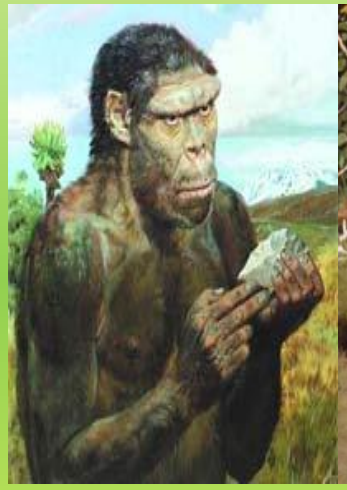

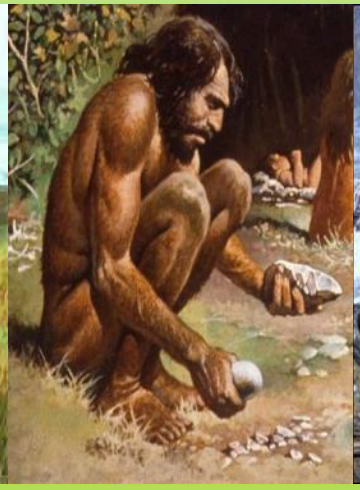

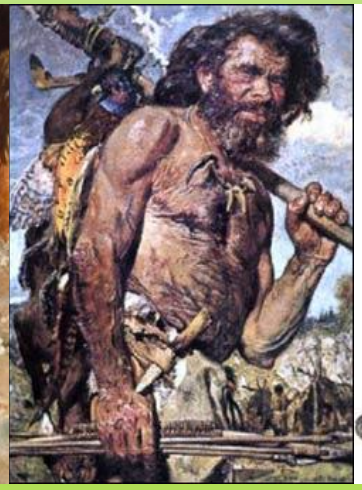

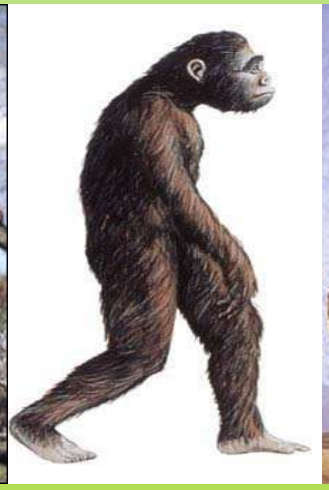

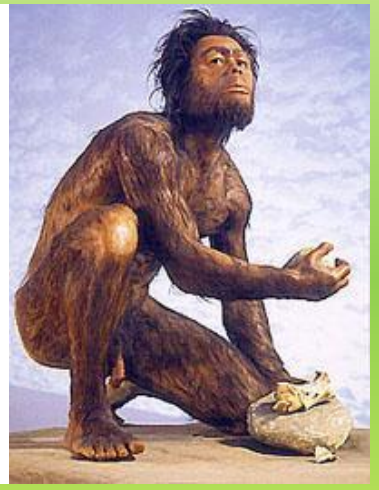

разумный

австралопитек

прямоходящий

кроманьонец

умелый

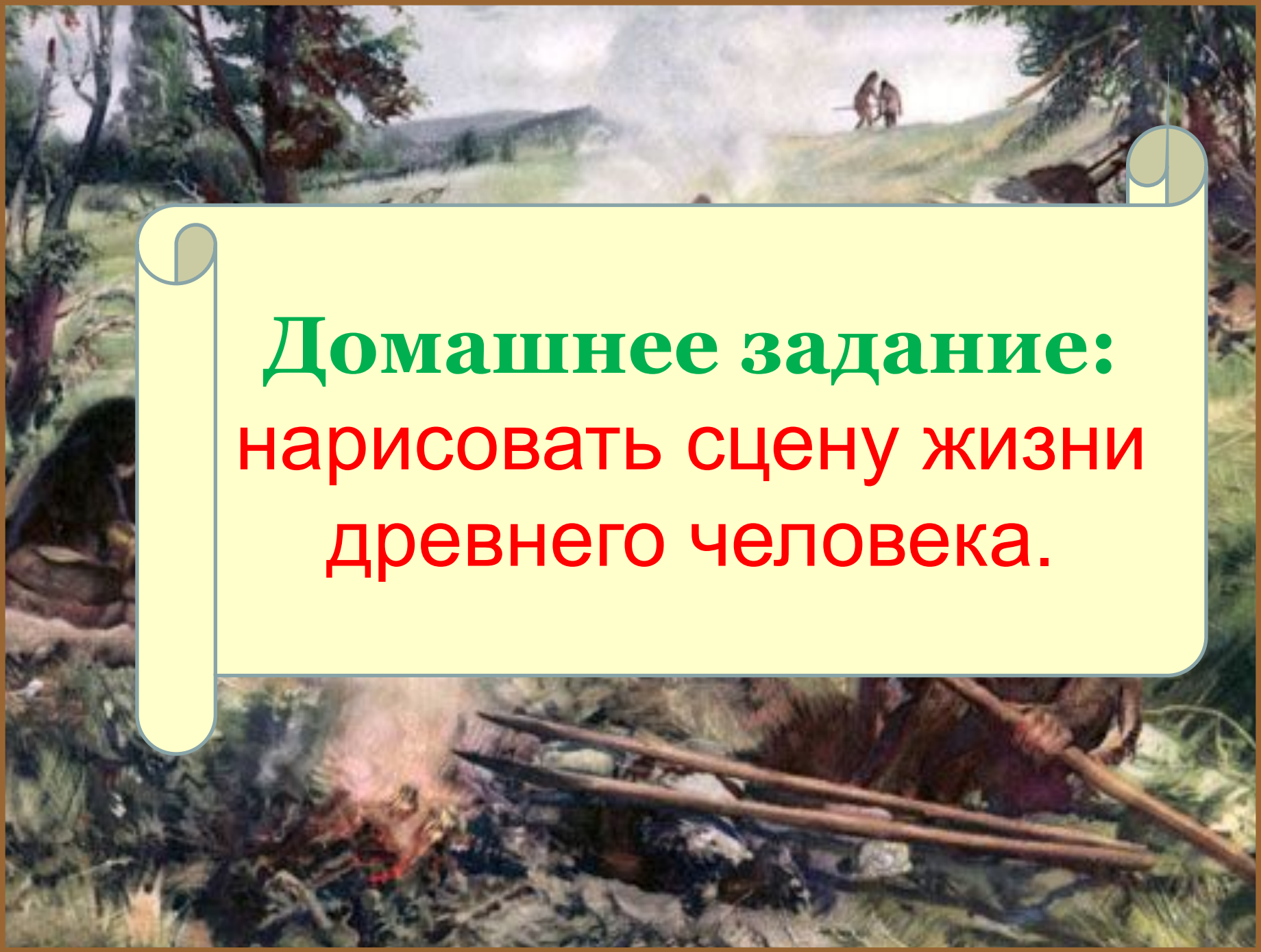

Домашнее задание:
нарисовать сцену жизни древнего человека.

Человек – часть природы!

Он отвечает за все живое на Земле!