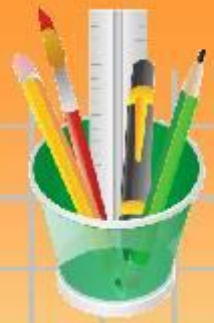

Тема урока:

«Закрепление знаний нумерации трехзначных чисел. Решение задач»

Математика во 2 классе.

Учитель начальных классов
МБОУ СОШ № 30
ст.Кущевской, Краснодарского края
Давиденко Наталья Николаевна

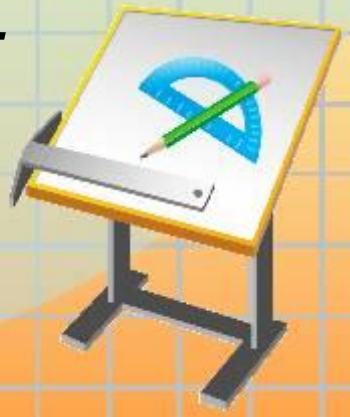

Наш девиз:

«Повторяем то, что знаем!»

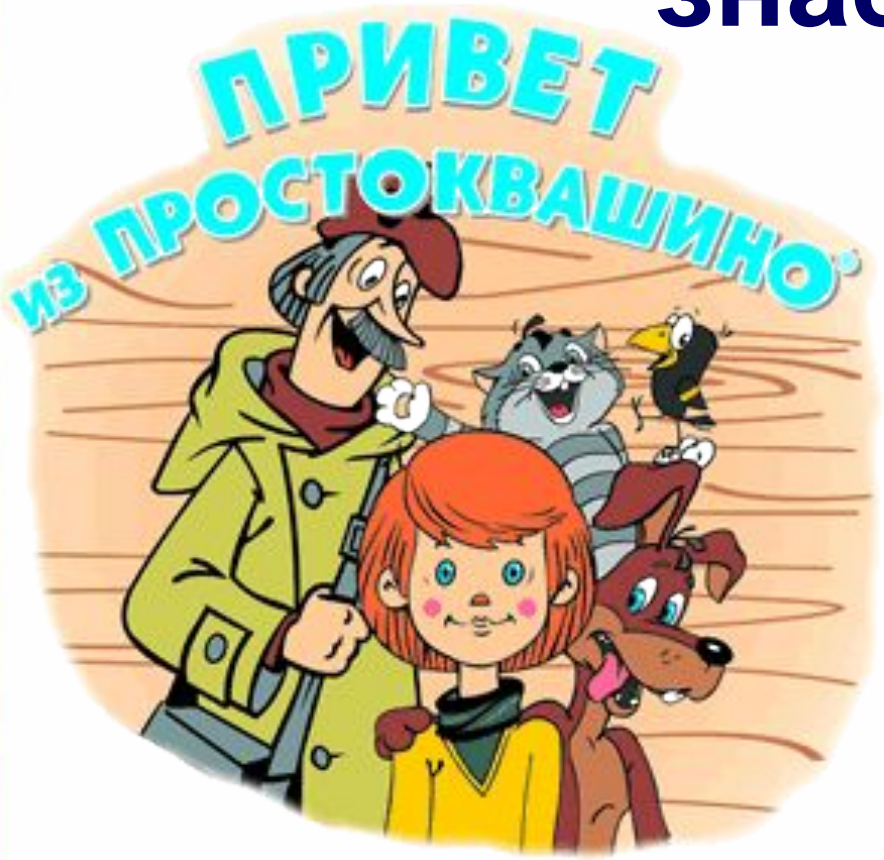

Мы за наукой в сказку пойдем,
Смекалку и фантазию с собой возьмем.

Эдуард Успенский

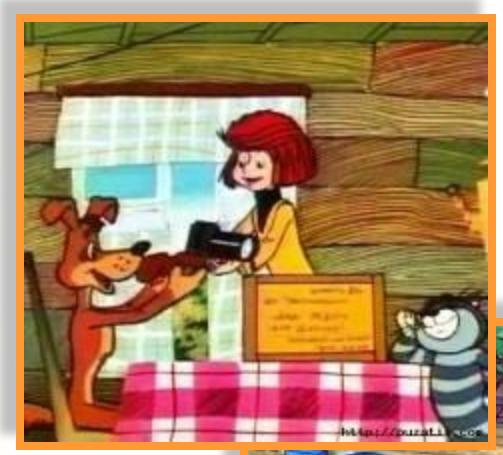

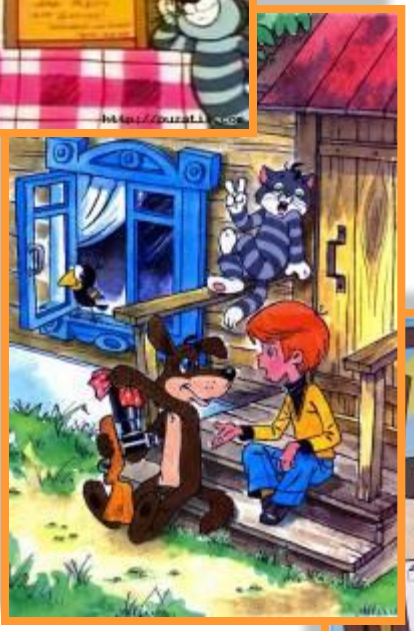

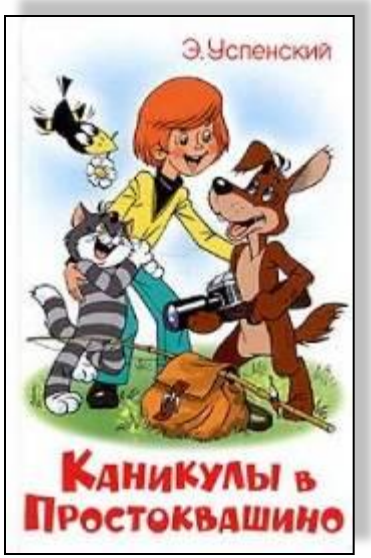

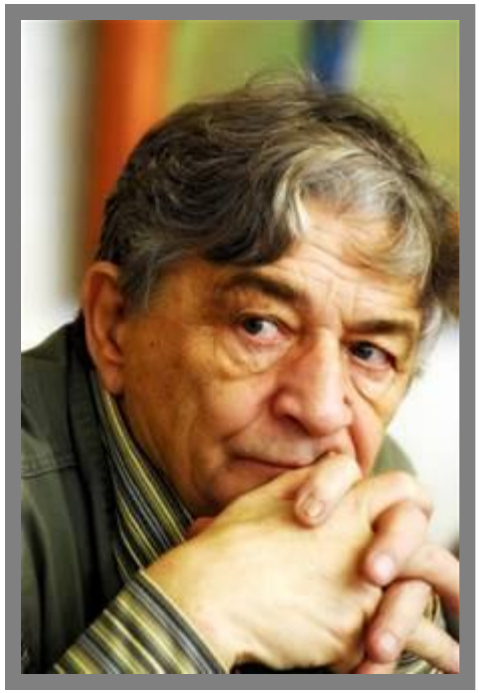

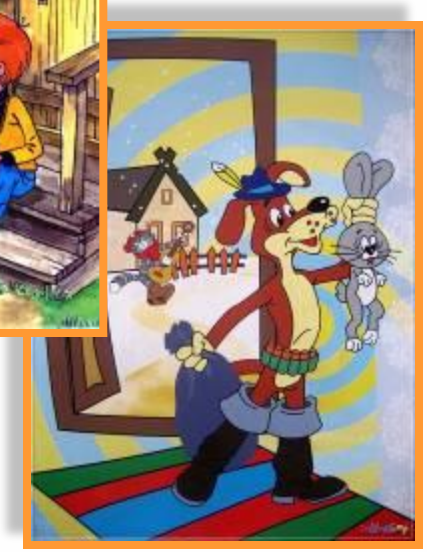

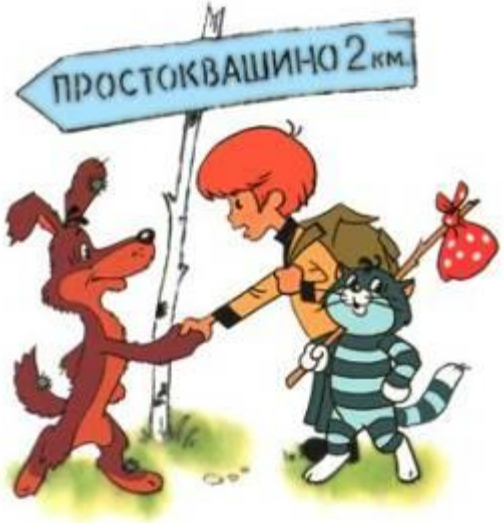

Расставить трёхзначные числа в порядке возрастания.

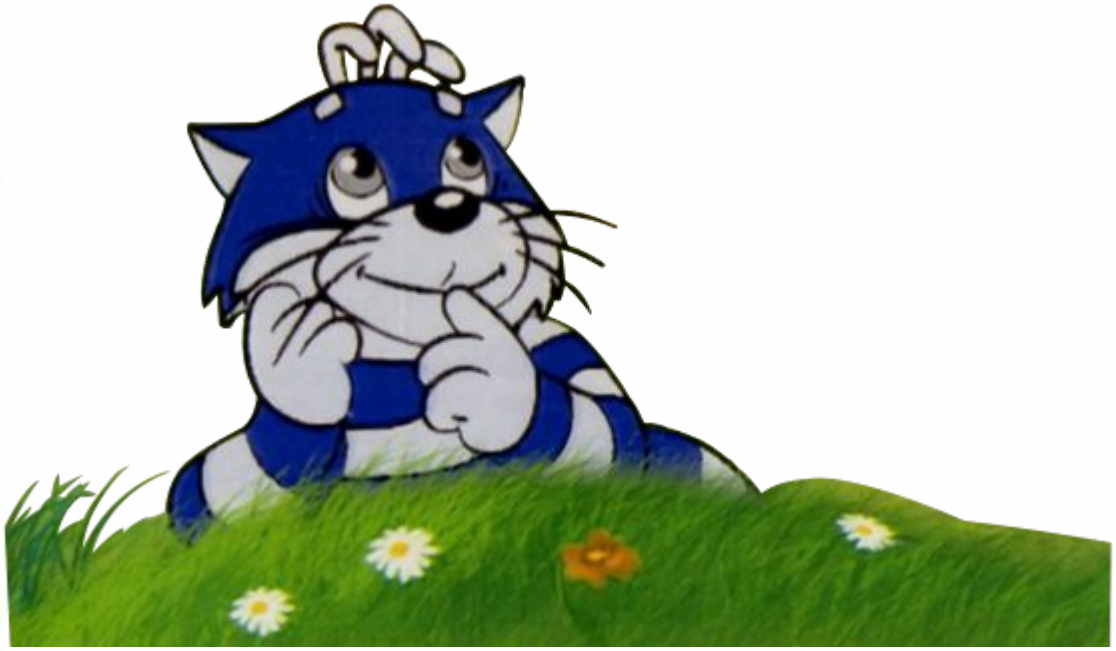

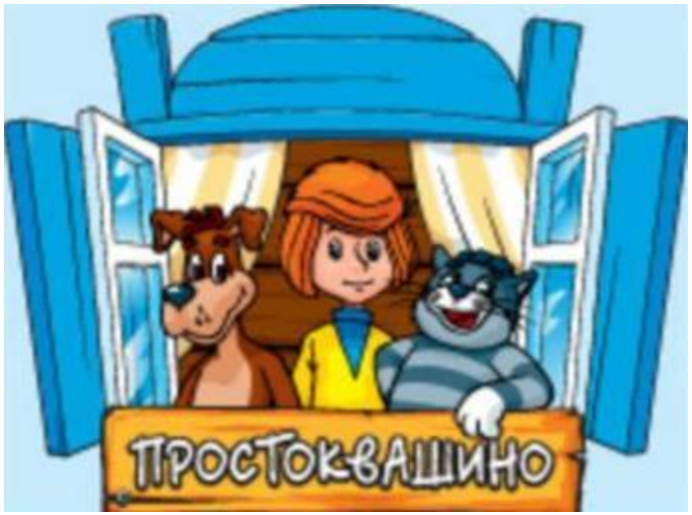

845 202 126 930 99 702

Дорогие ребята!

Я вас очень люблю! И зверей я тоже очень люблю. А мама с папой мне не разрешают их заводить. Поэтому я уехал в деревню Простоквашино. Здесь хорошо: река, воздух и животные рядом - кот Матроскин и пес Шарик. Но без друзей мне все равно скучно. Приезжайте к нам в Простоквашино, будем рады!

Дядя Федор, пес и кот.

По какому признаку можно разбить числа на две группы:

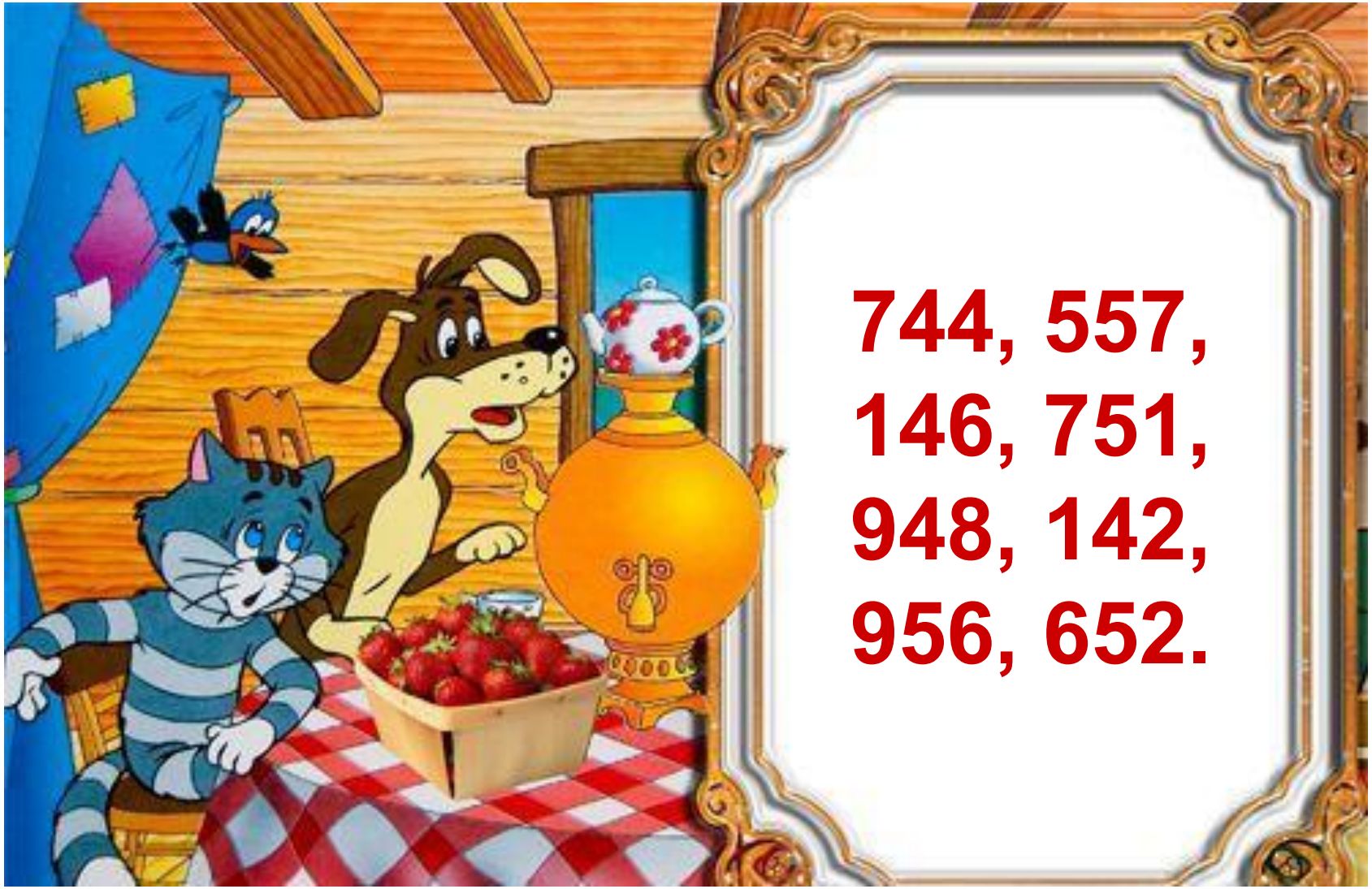

744, 557,
146, 751,
948, 142,
956, 652.

По какому признаку можно разбить числа на две группы:

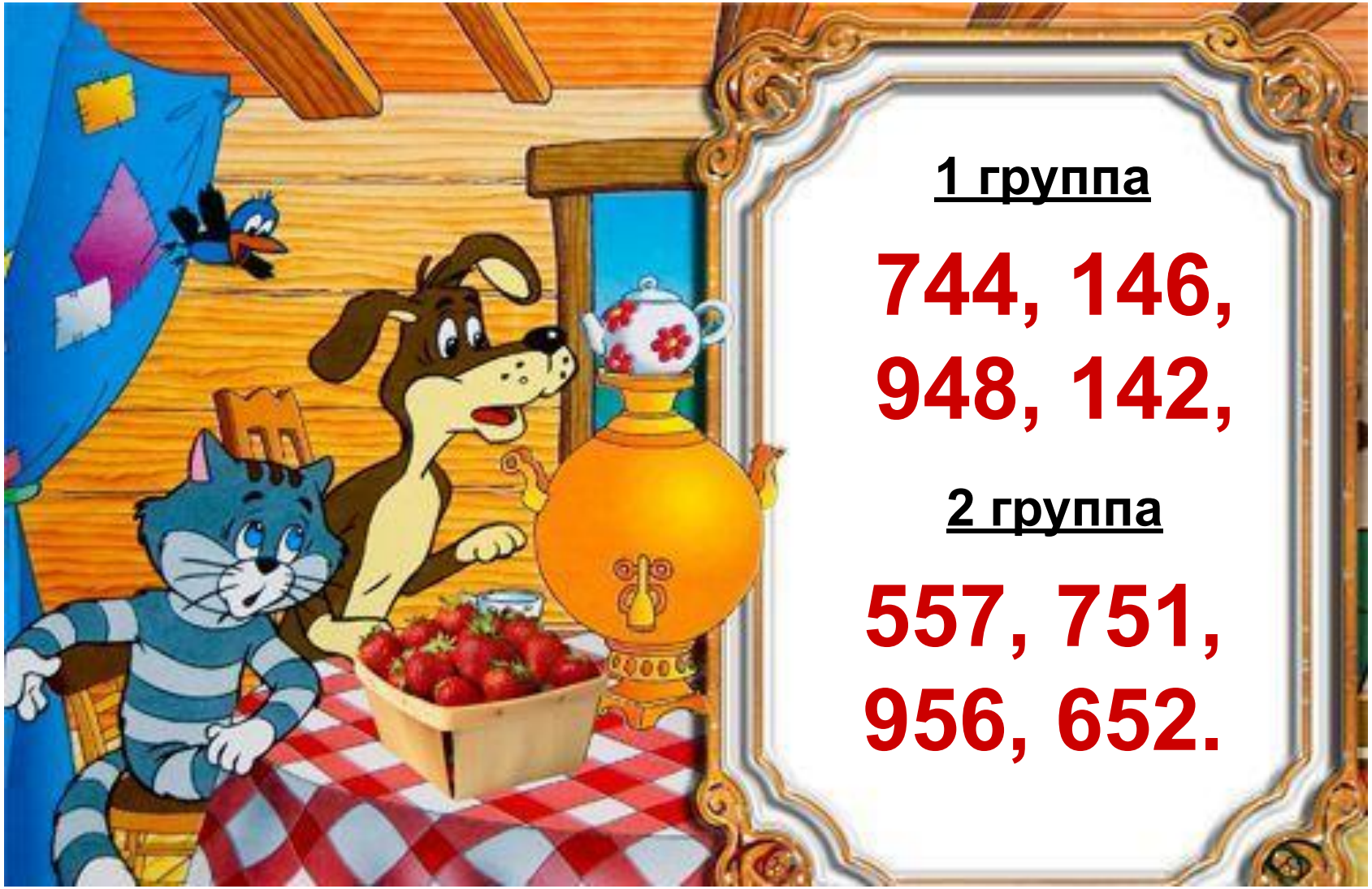

1 группа

744, 146, 948, 142,

2 группа

557, 751, 956, 652.

Какое число «лишнее».

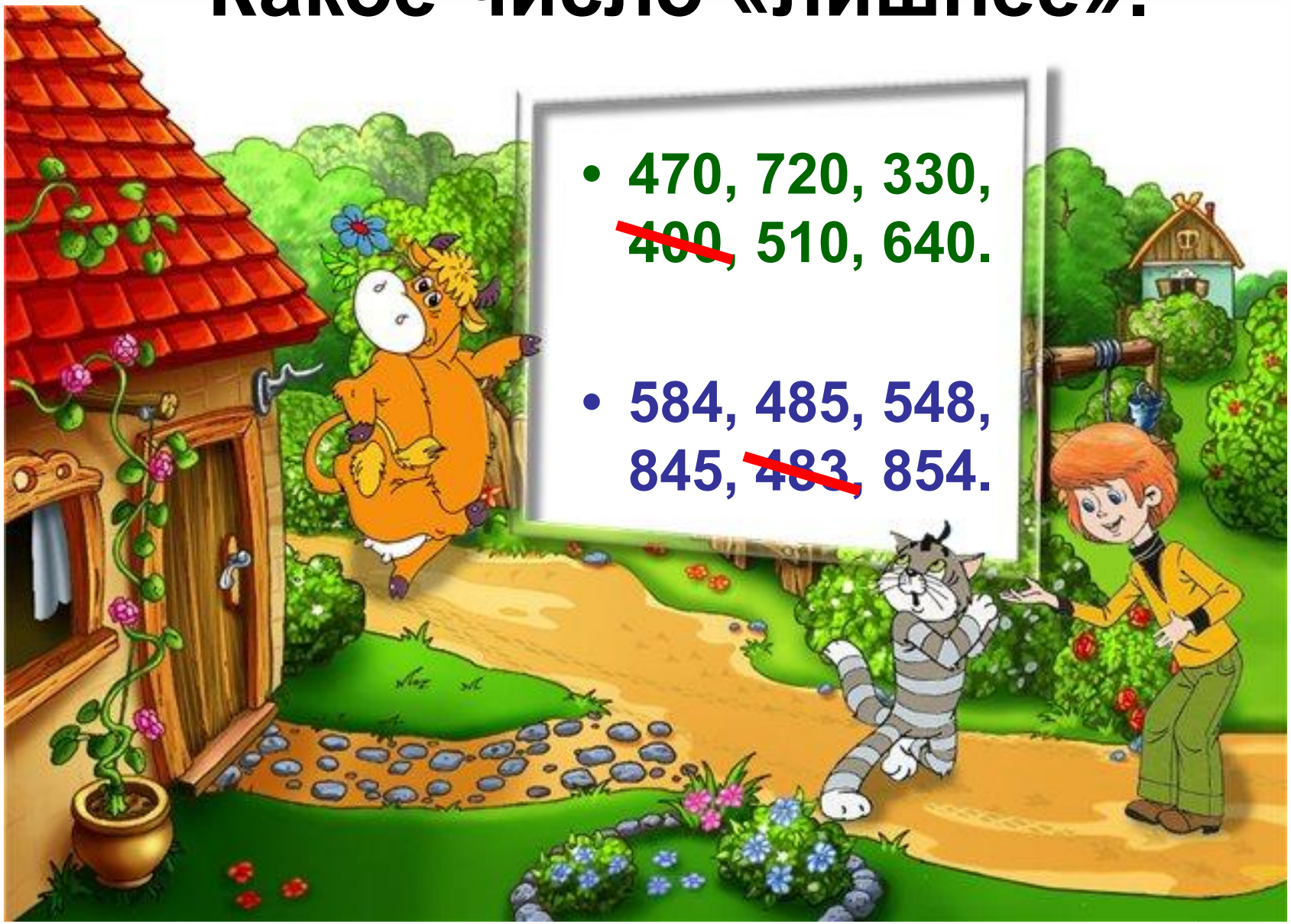

- 470, 720, 330, ~~400~~, 510, 640.
- 584, 485, 548, 845, ~~483~~, 854.

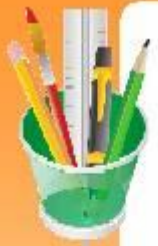

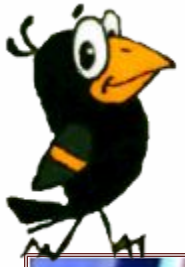

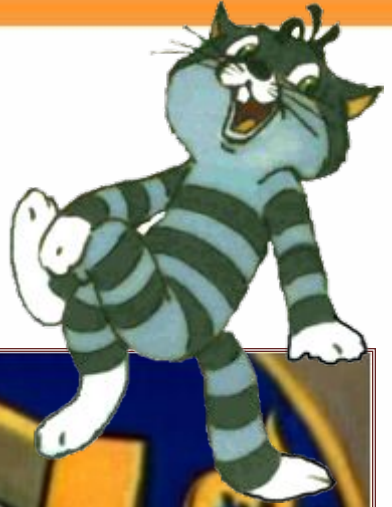

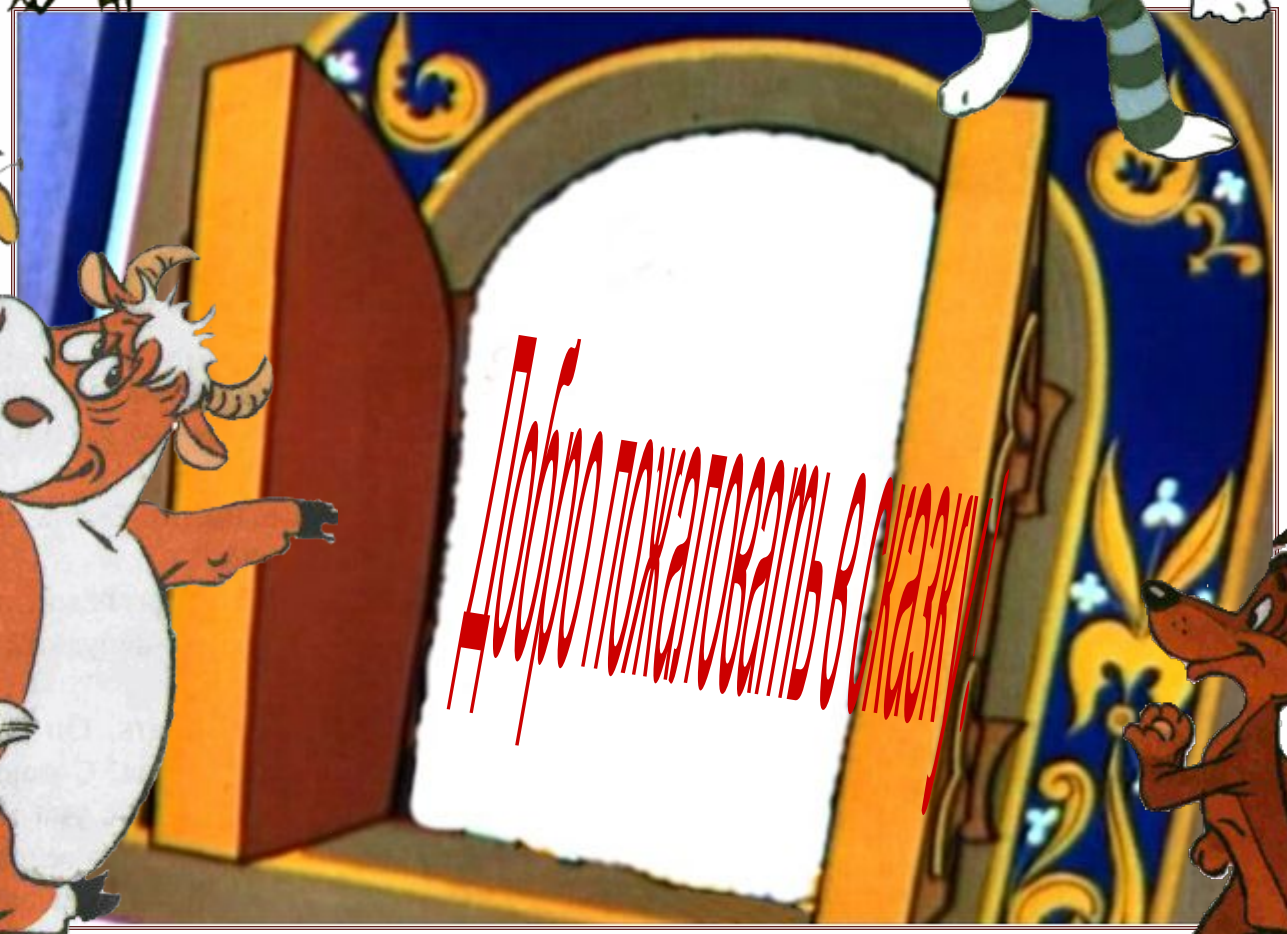
Добро пожаловать в сказку!

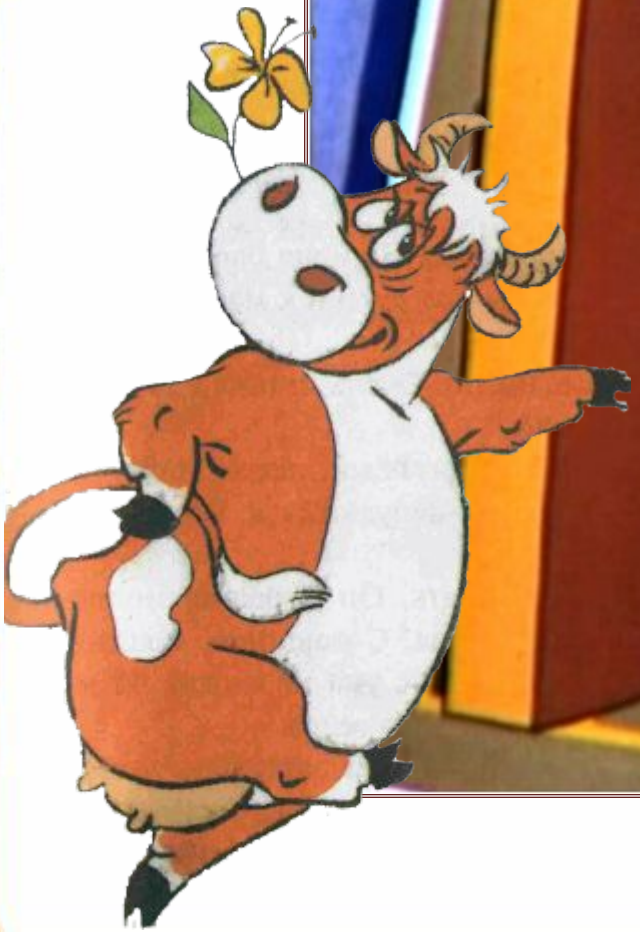

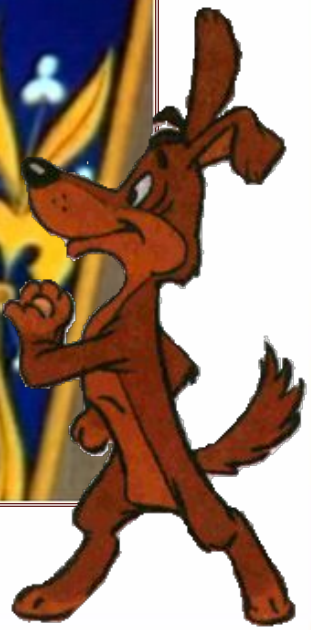

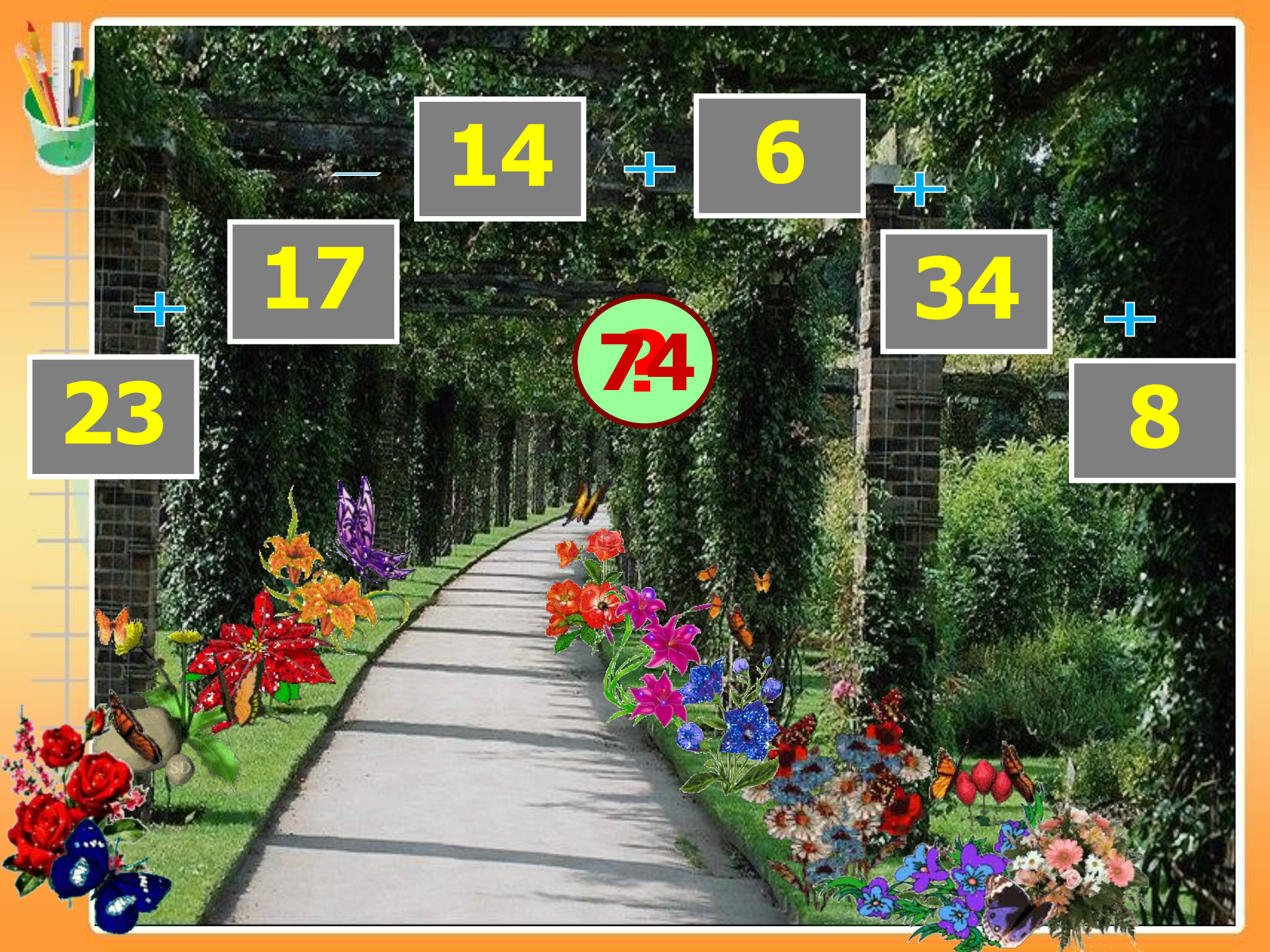
14
+
6
+
17
+
34
+
23
8
74

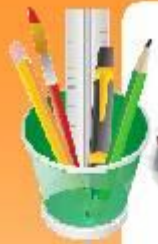
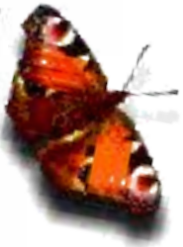
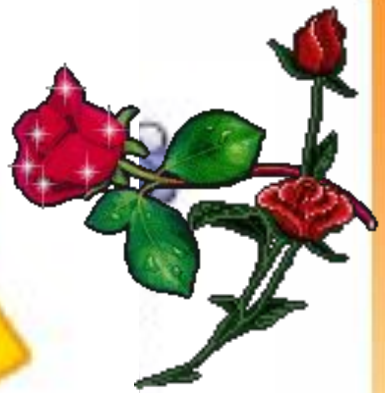
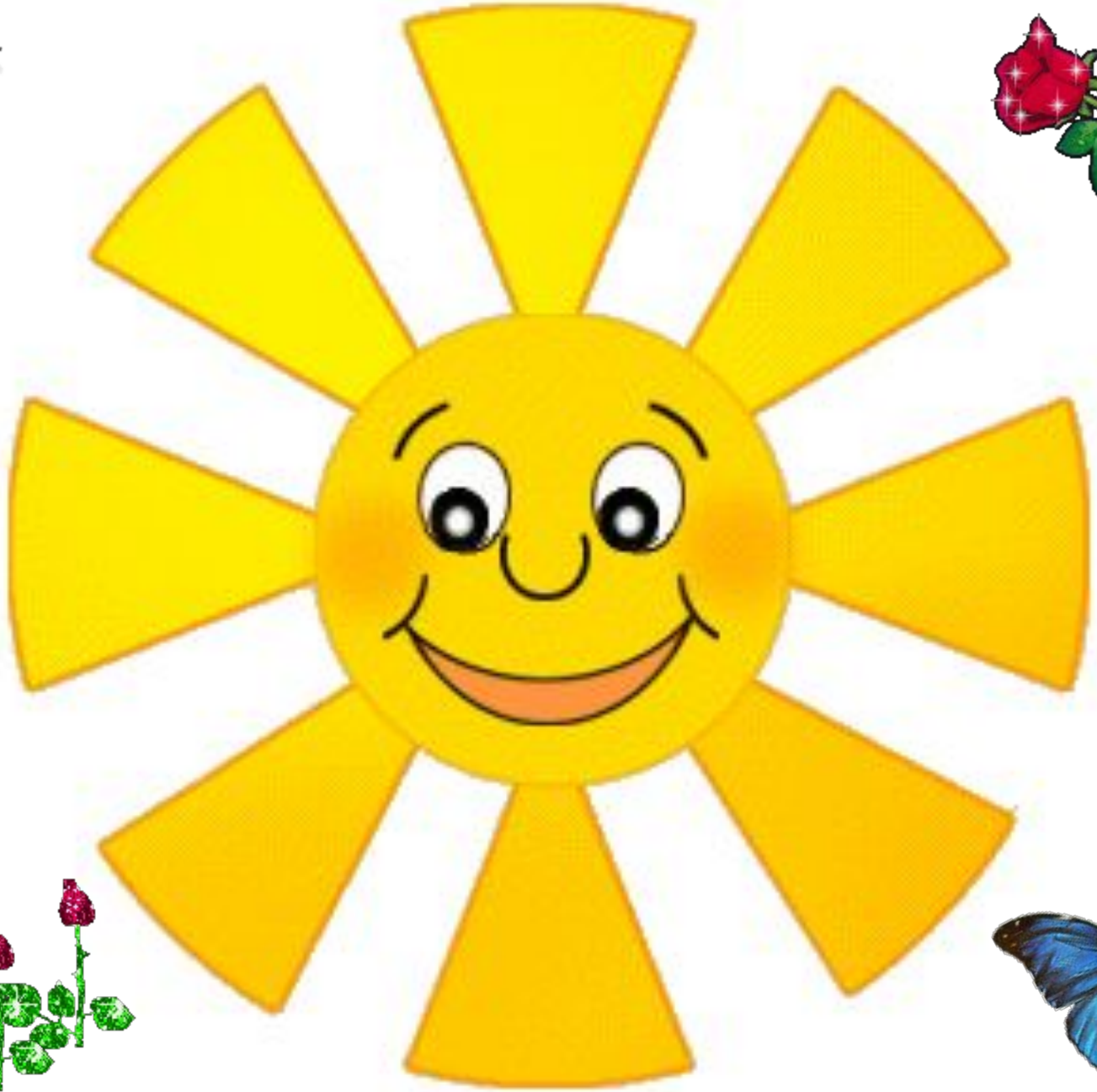
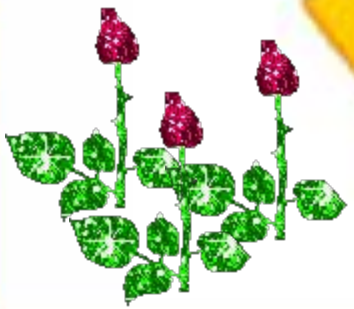
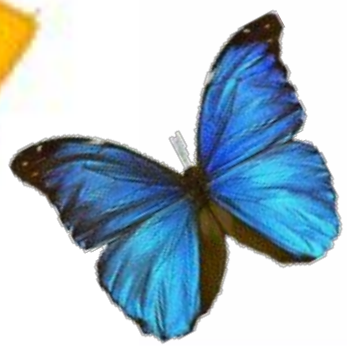

Проверь!

1) 415, 350, 770, 899, 406, 921.
2)

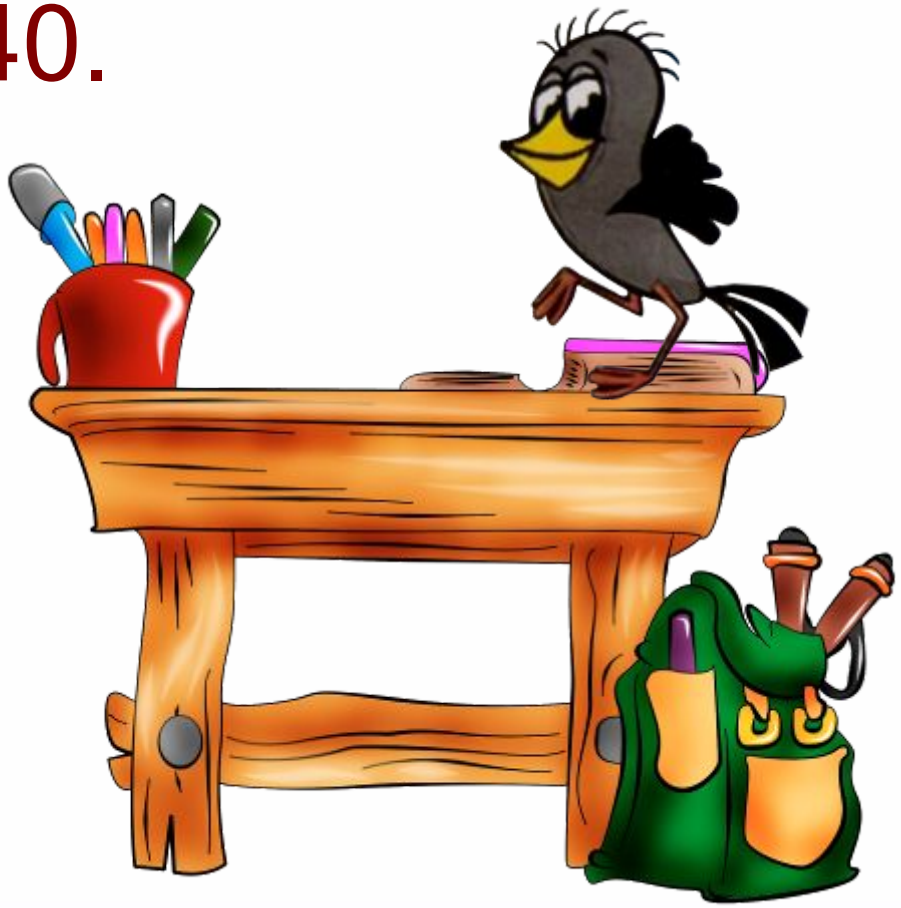

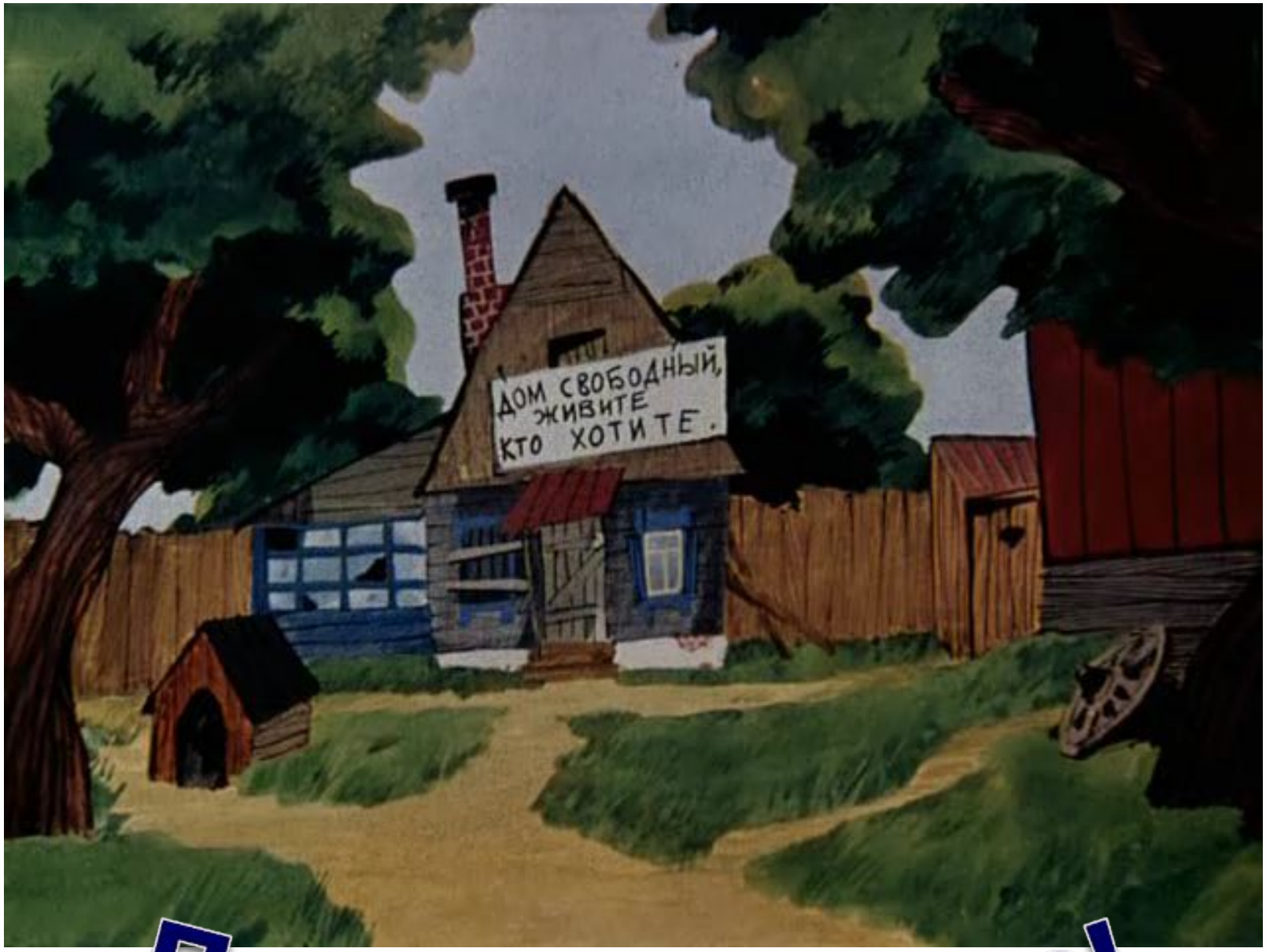

438, 803, 240.

Простоквашино!

Сравните величины длинны.

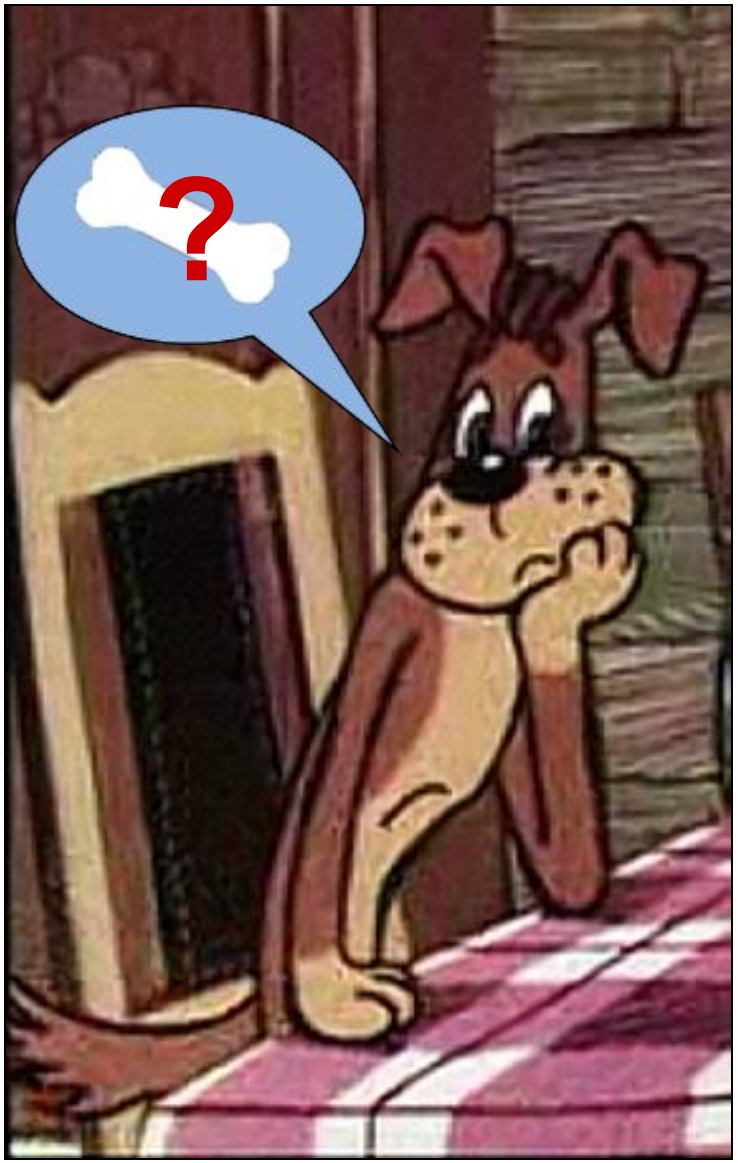

Вспомним!

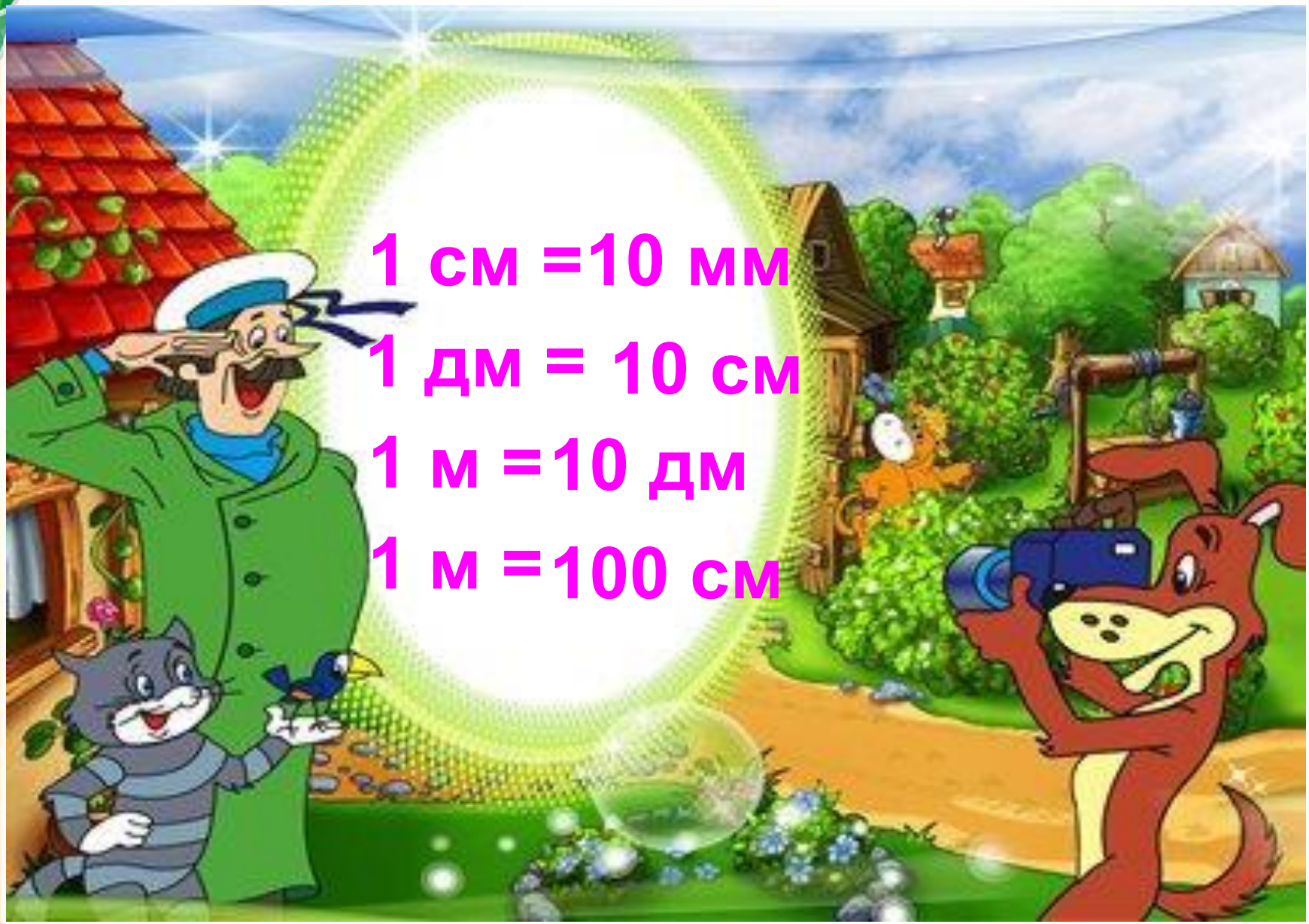

1 см =10 мм

1 дм = 10 см

1 м =10 дм

1 м =100 см

Сравните величины длинны.

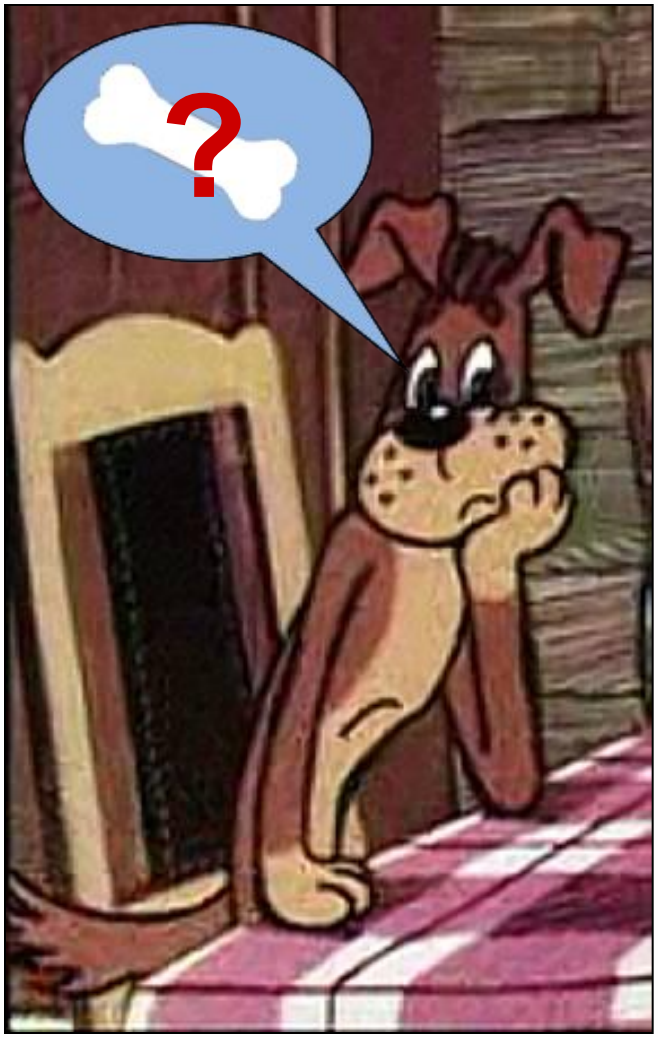

1) 5 м 3 дм … 5 м 4 дм

3 дм 5 см … 35 см

4 дм 9 см … 48 дм

2) 35 дм … 3 дм 5 см

63 дм … 6 м 3 дм 2 см

25 м … 78 дм

Помни! 1 м = 10 дм = 100 см

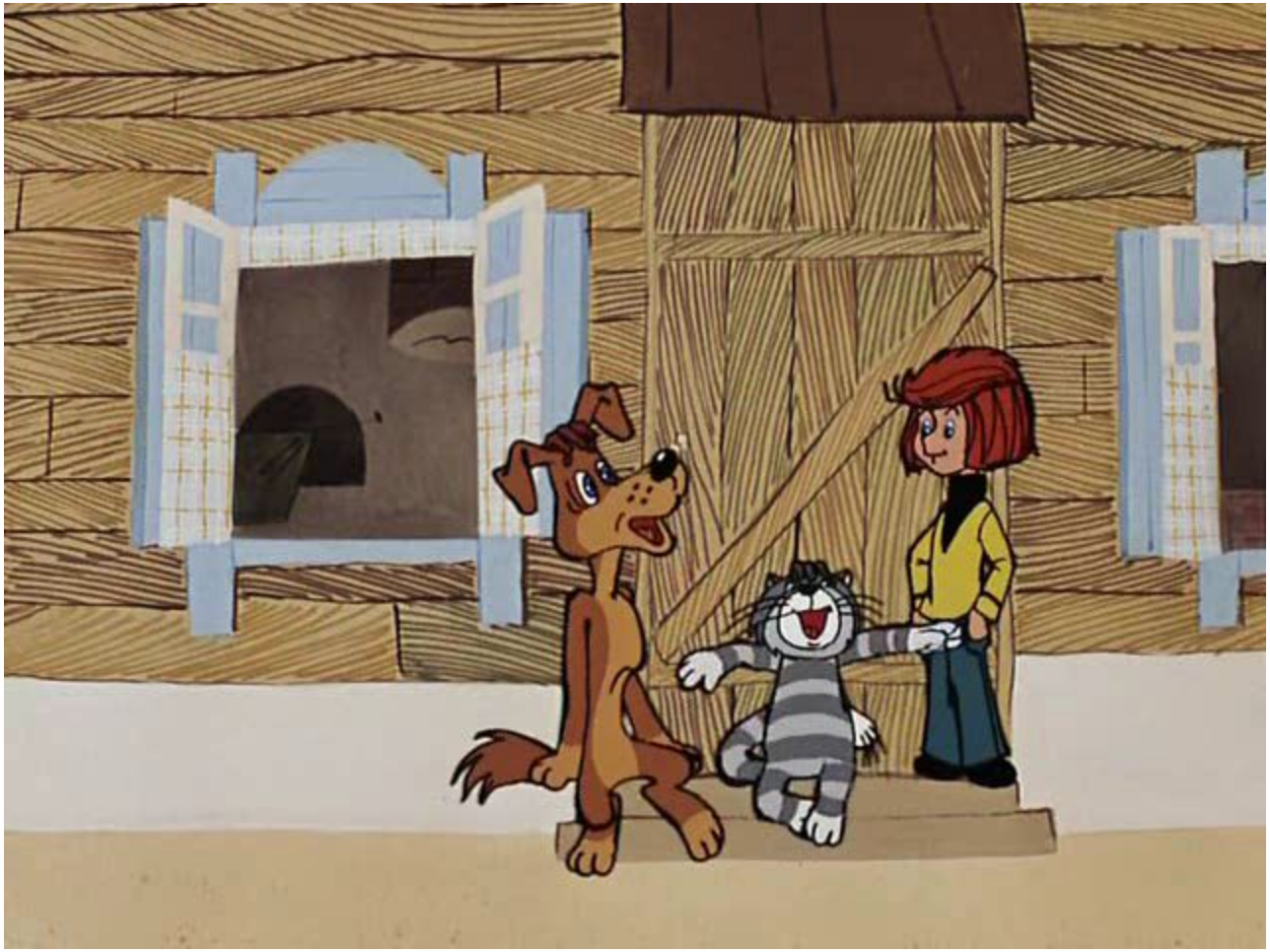

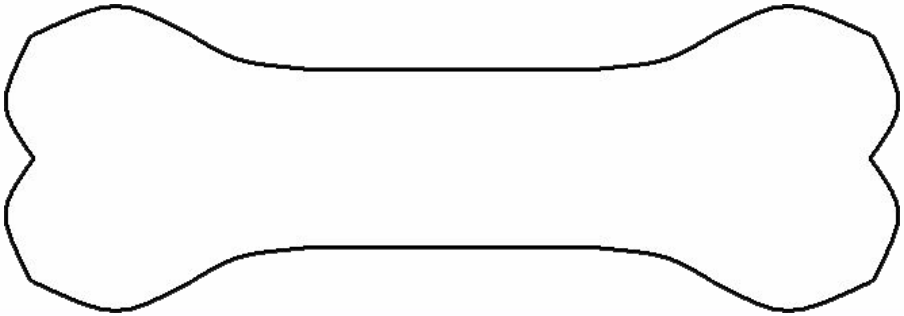

Задача.

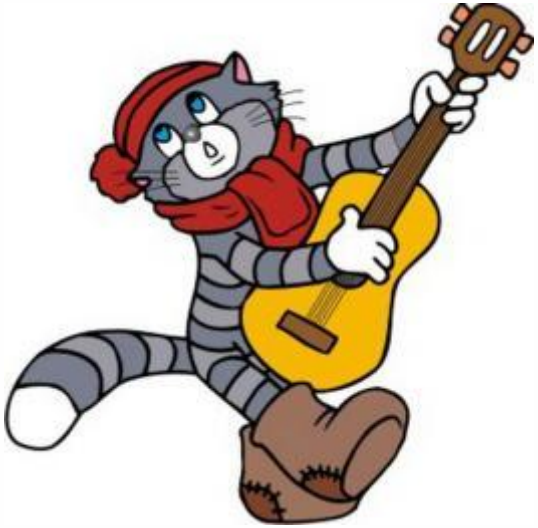

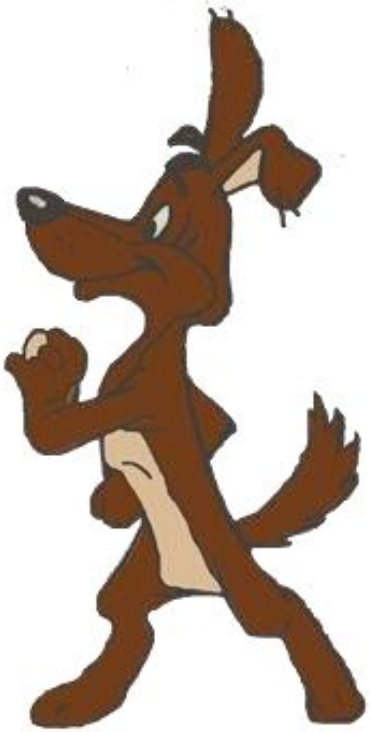

? *на 3 бревна меньше*

10

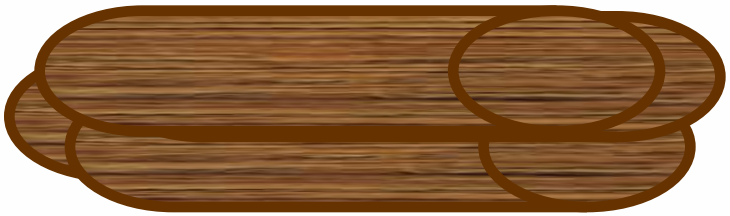

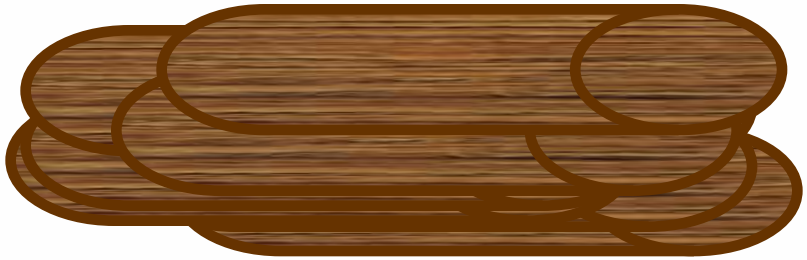

Задача.

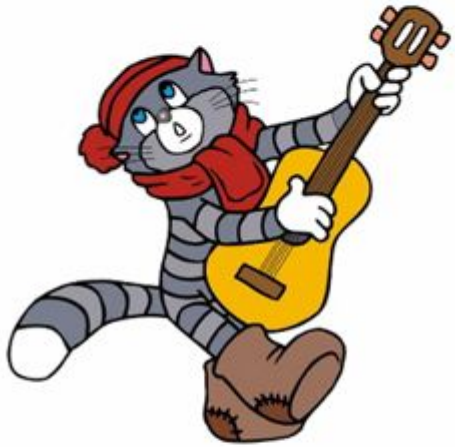

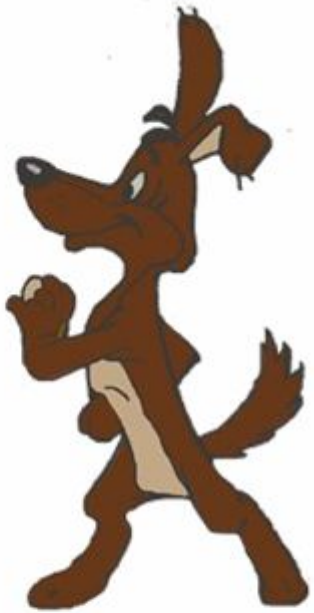

? *на 3 бревна меньше*

10

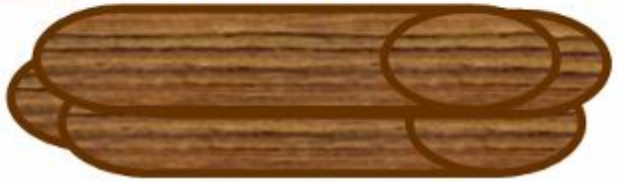

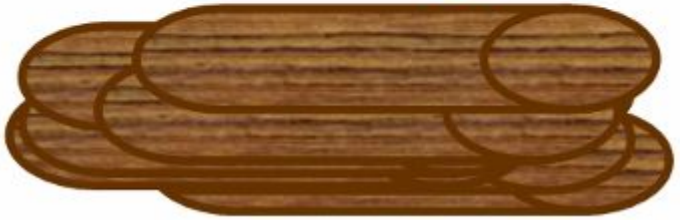

10 –

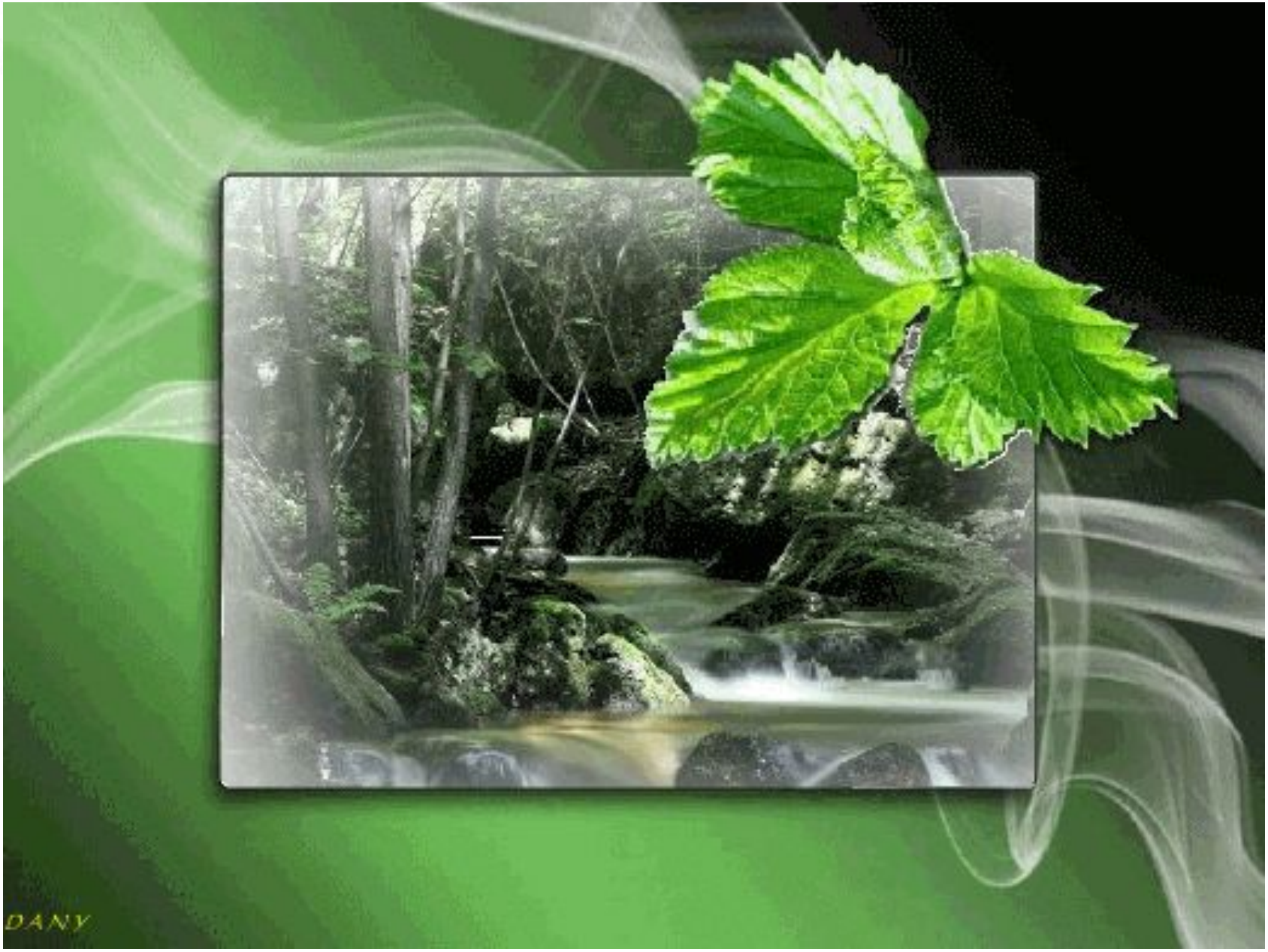

3 = 7 (б.)

Ответ: 7 брёвен принёс Матроскин.

DANY

Пил ли молоко Шарик ?

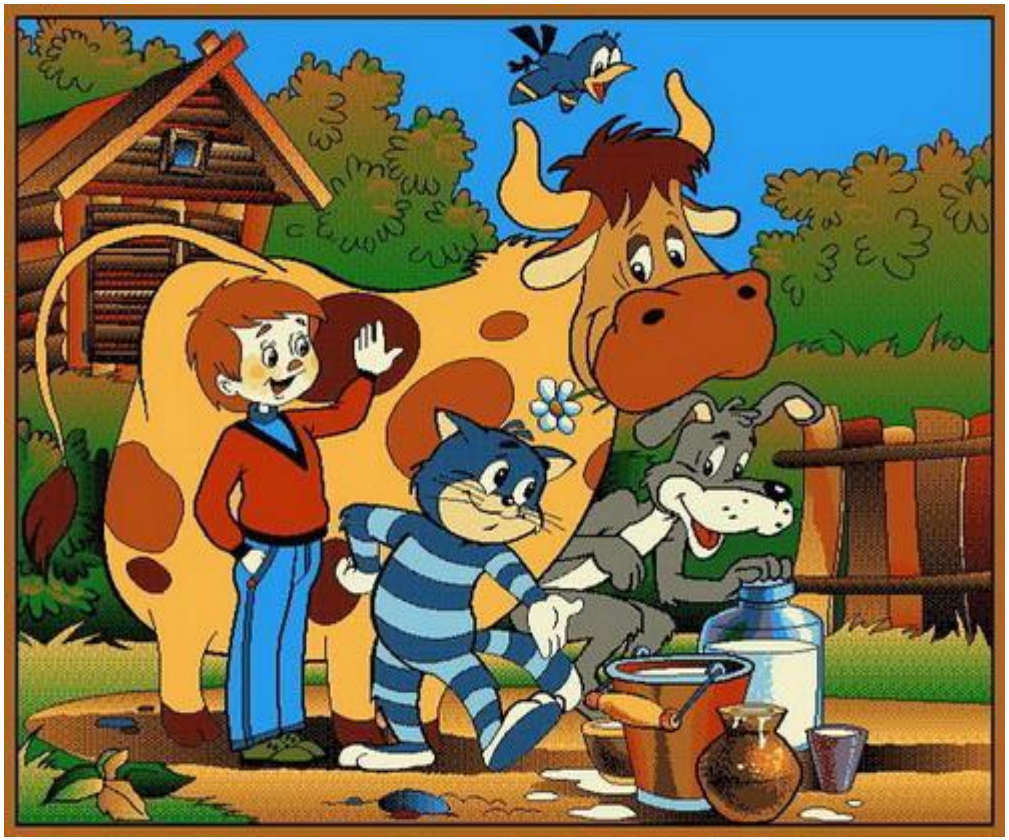

Дала – 6 л

Отдал – 3 л

Выпил – 1 л

Осталось – 2 л

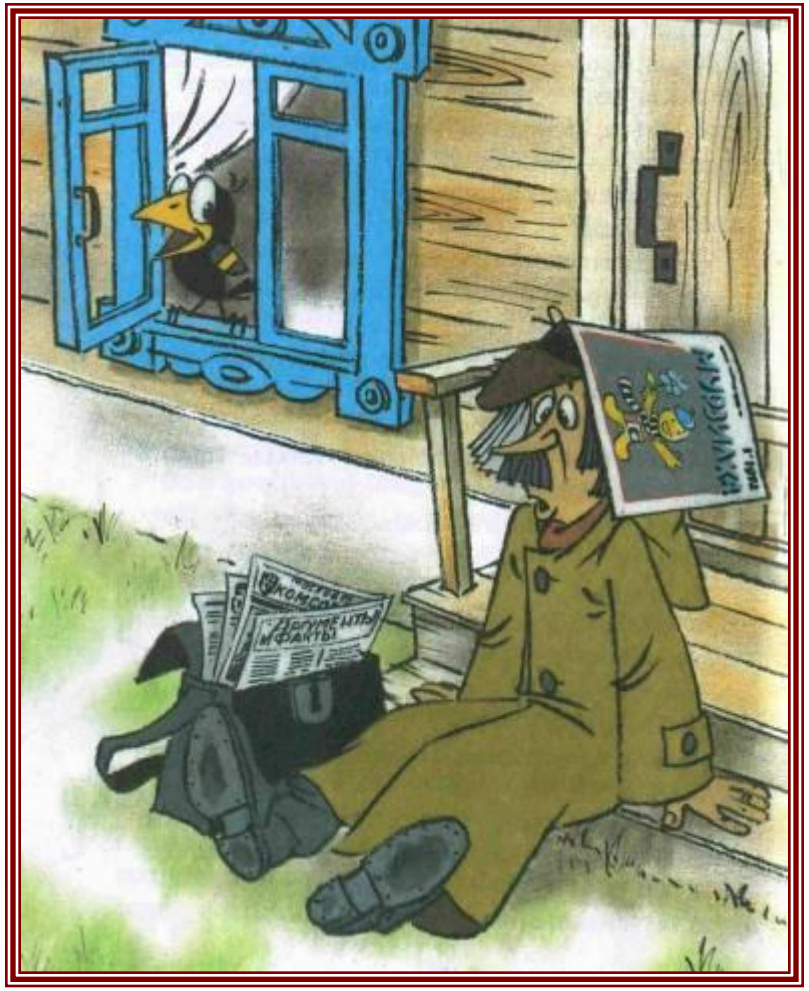

Газеты - 14 шт.
Журналы - ? на 2 меньше

Решение:

1) 14 – 2 = 12 (ж.)

2) 14 + 12 = 26 (г. и ж.)

Ответ: 26 газет и журналов было в сумке у Печкина.

Самостоятельная работа

41 – 21 + 60 =

28 + 62 – 30 =

60 – 45 – 15 =

35 + 25 – 10 =

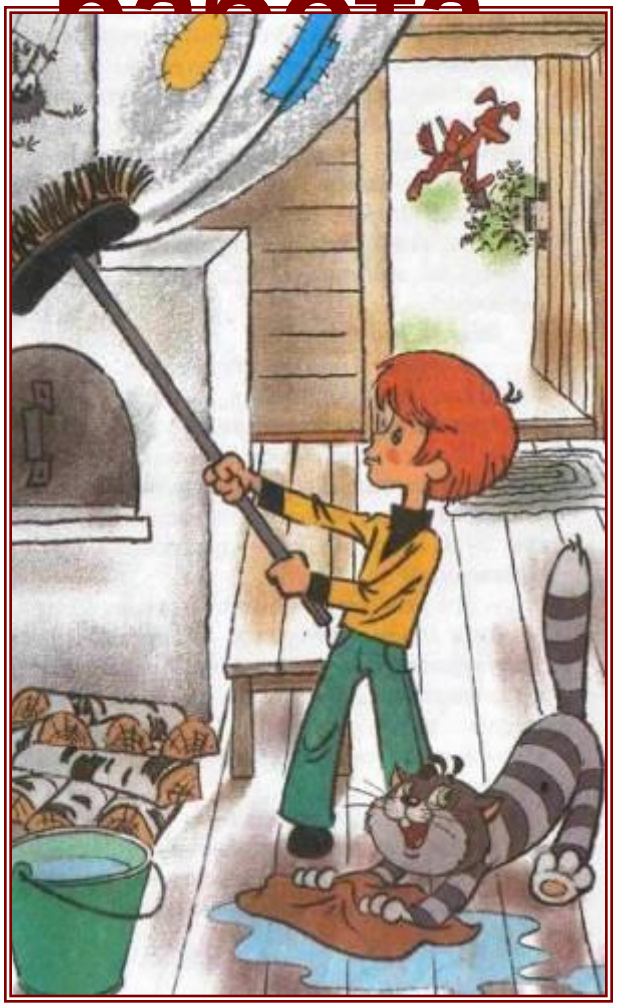

48 – 42 + 44 =

46 + 12 + 22 =

39 – 18 + 36 =

30 – 18 + 36 =

До новых

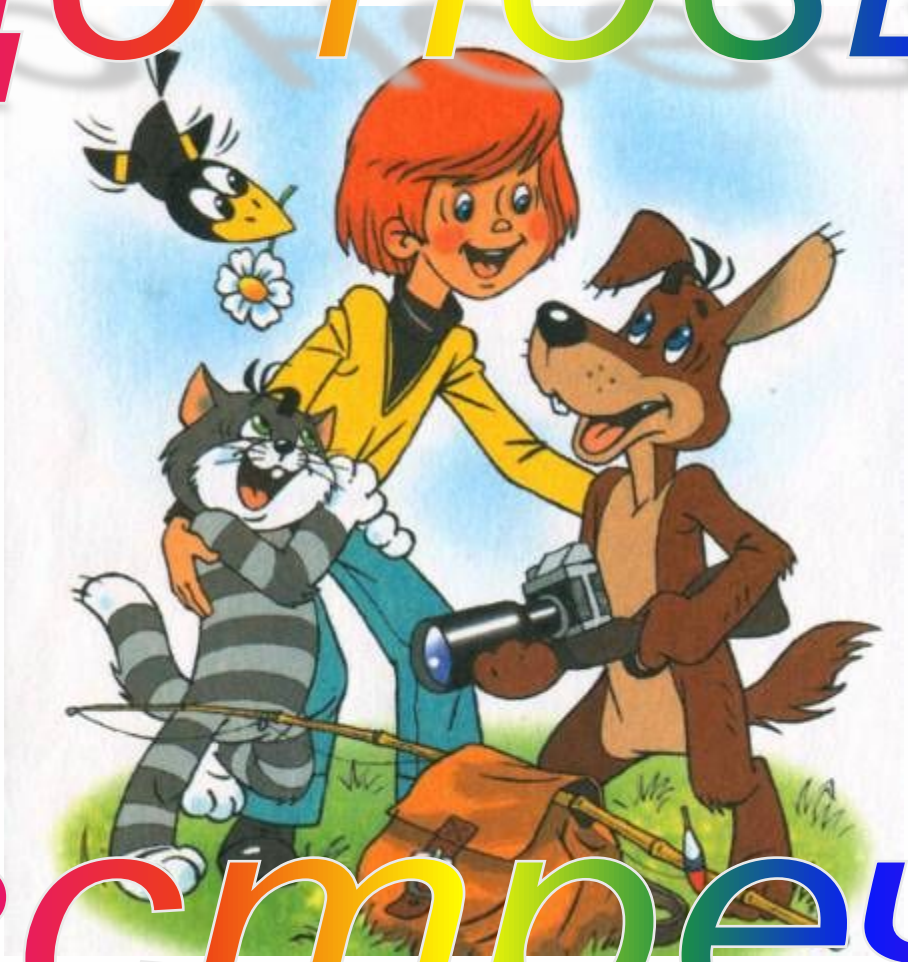

встреч!

Интернет-ресурсы

- Картинки из мультфильма – http://www.kartinki24.ru/kartinki/prostokvashino
- http://www.liveinternet.ru/community/1019203/tags/%EF%F0%EE%F1%F2%EE%EA%E2%E0%F8%E8%ED%EE/
- http://www.kinoonlayn.com/load/multfilmy_sovetskie_onlajn/multfilmy_sovetskie_onlajn_smotret_besplatno/troe_iz_prostokvashino/27-1-0-159
- Фоторамки «Простоквашино» - http://sc-pr.ru/ramki/ramki_detskie/page/2/
- http://mir-photoshop.3dn.ru/publ/detskie_ramki/fotoshop_ramka_prostokvashino/3-1-0-301
- Анимационные картинки - http://vsyaanimaciya.ru/photo/63-0-5083
- http://astra50.jimdo.com/
- Портрет Успенского Э. - http://cooler2k.photographer.ru/nonstop/series.htm?id=2612
- Персонажи мультфильма - http://multfilm-prostokvashino.ru/avatarki.html
- Ссылка на скачивание всех серий мультфильма - http://dlydetei.ru/serial/68-troe-iz-prostokvashinovse-serii-1978-1984-multfilm-torrent-skachatsmotret.html
- Фрагменты из мультфильмов были вырезаны с помощью программы Freemake Video Converter