Тема: Письменное умножение на двузначное число. Закрепление.

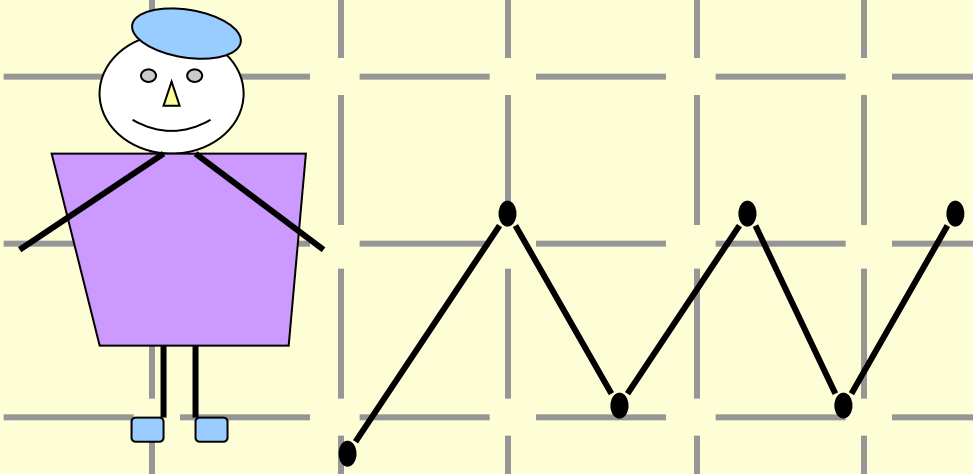

B	16	30	46	400	68	60	700
C	10	18	100	54	1000	13	601
B•C							

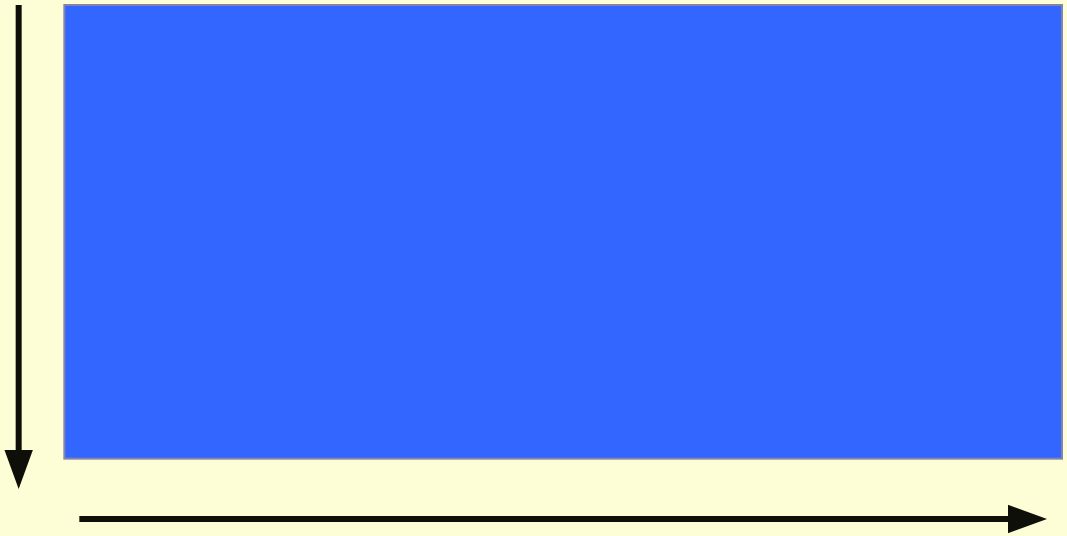

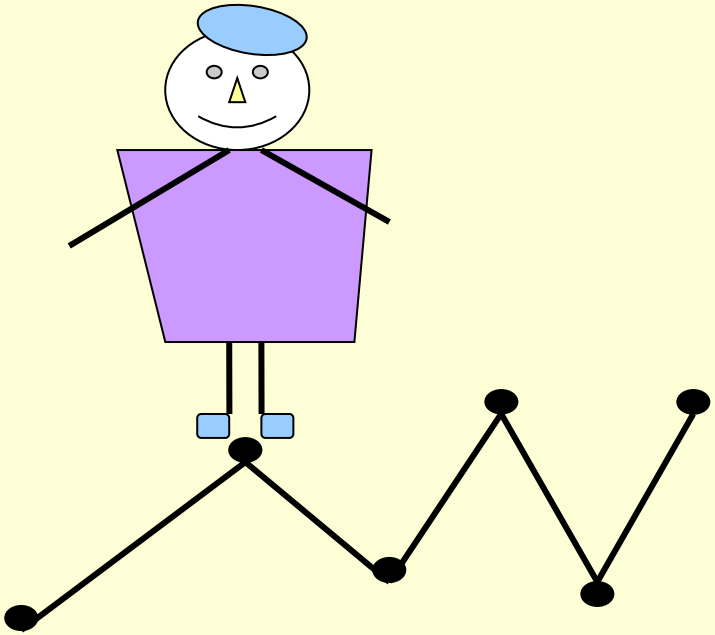

Ширина – 1 метр.

Длина - ?, в 2 раза больше.

Р - ?

Алгоритм умножения на двузначное число.

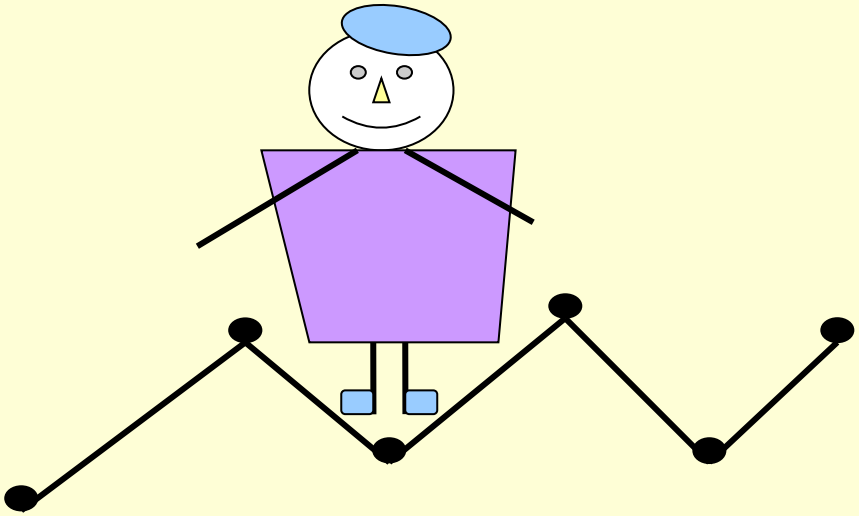

- Умножу первый множитель на число единиц
- Получу первое неполное произведение
- Умножу первый множитель на число десятков
- Получу второе неполное произведение
- Подписываю второе неполное произведение под десятками
- Сложу неполное произведение
- Читаю ответ

Решим задачи

- № 171 (209)
- Пальто

Пальто	Костюм
12см	13см
96	96

?

Детское пальто – 2 м

- № 172

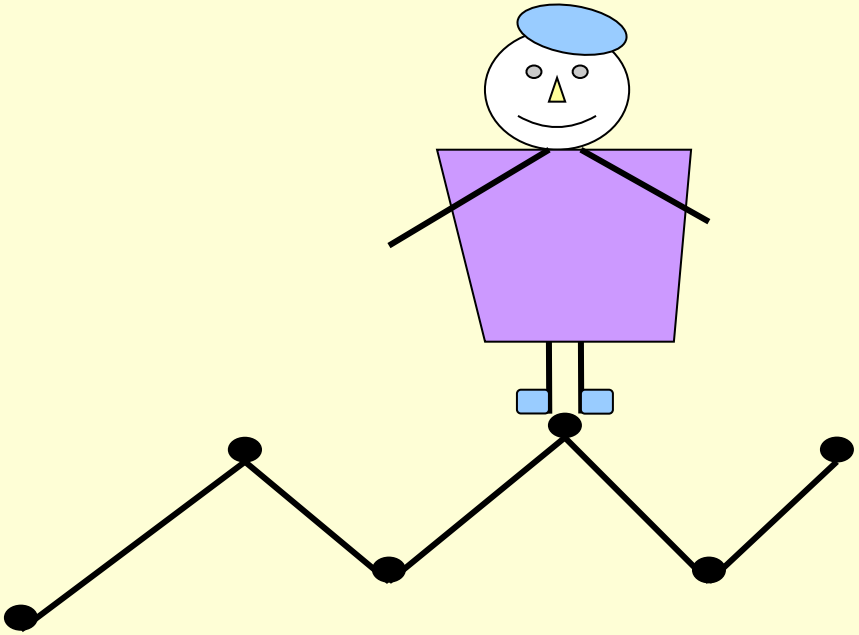

(210)
- 16 этажей по 20 квартир
- Однокомнатных – 27 кв.
- Двухкомнатных – 54 кв.
- Трёхкомнатных - ? Кв.

ФИЗКУЛЬТМИНУТКА

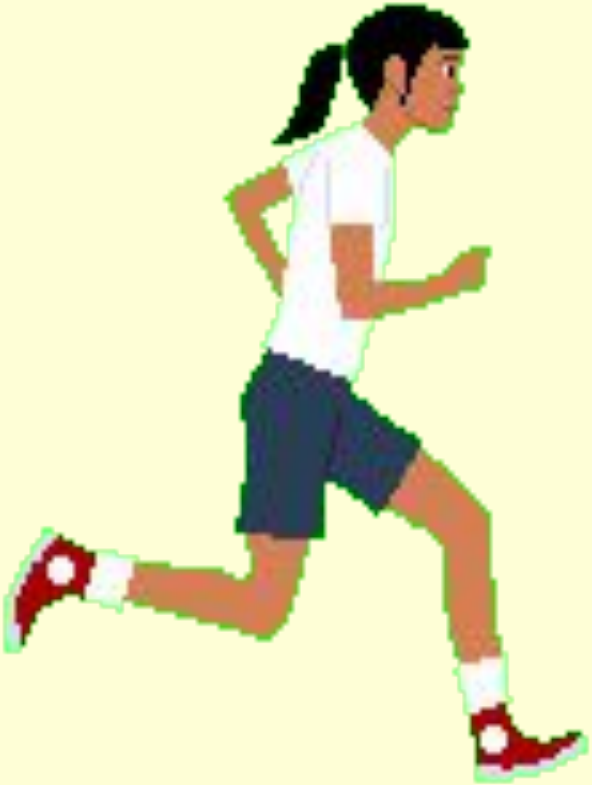

УРАВНЕНИЯ

- № 176

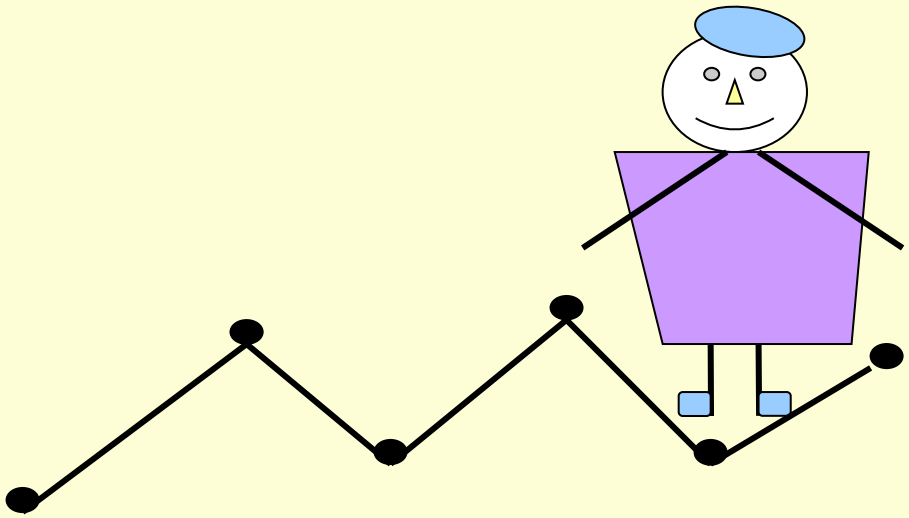

(214)
- I вариант – верхняя строка
- II вариант – нижняя строка
- I вариант – $k = 1$
- II вариант – $d = 1$

Страна «Геометрия»

- № 174

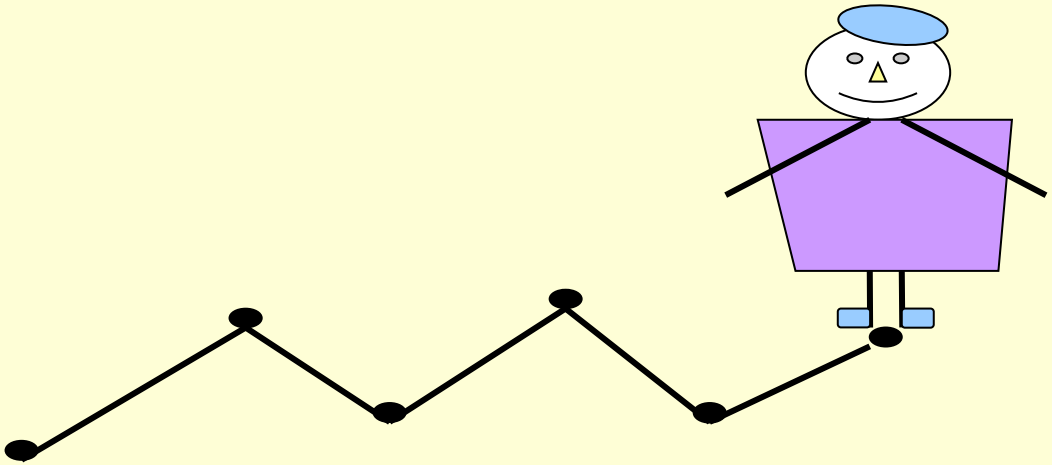

(212)
- Команда с. Хобот-Богоявленское – записать названия тупоугольных треугольников
- Команда с. Хоботец-Васильевское записать названия прямоугольных треугольников
- Команда с. Новое-Козьмодемьяновское записать названия остроугольных треугольников

Проверим ответы:

- Тупоугольные: ▲ABK, ▲BKD, ▲ABD, ▲BMD, ▲OMD, ▲BMO, ▲BCD, ▲MKD.

- Прямоугольные: ▲ABC, ▲ADC, ▲DKC.

- Остроугольные: ▲AKC.

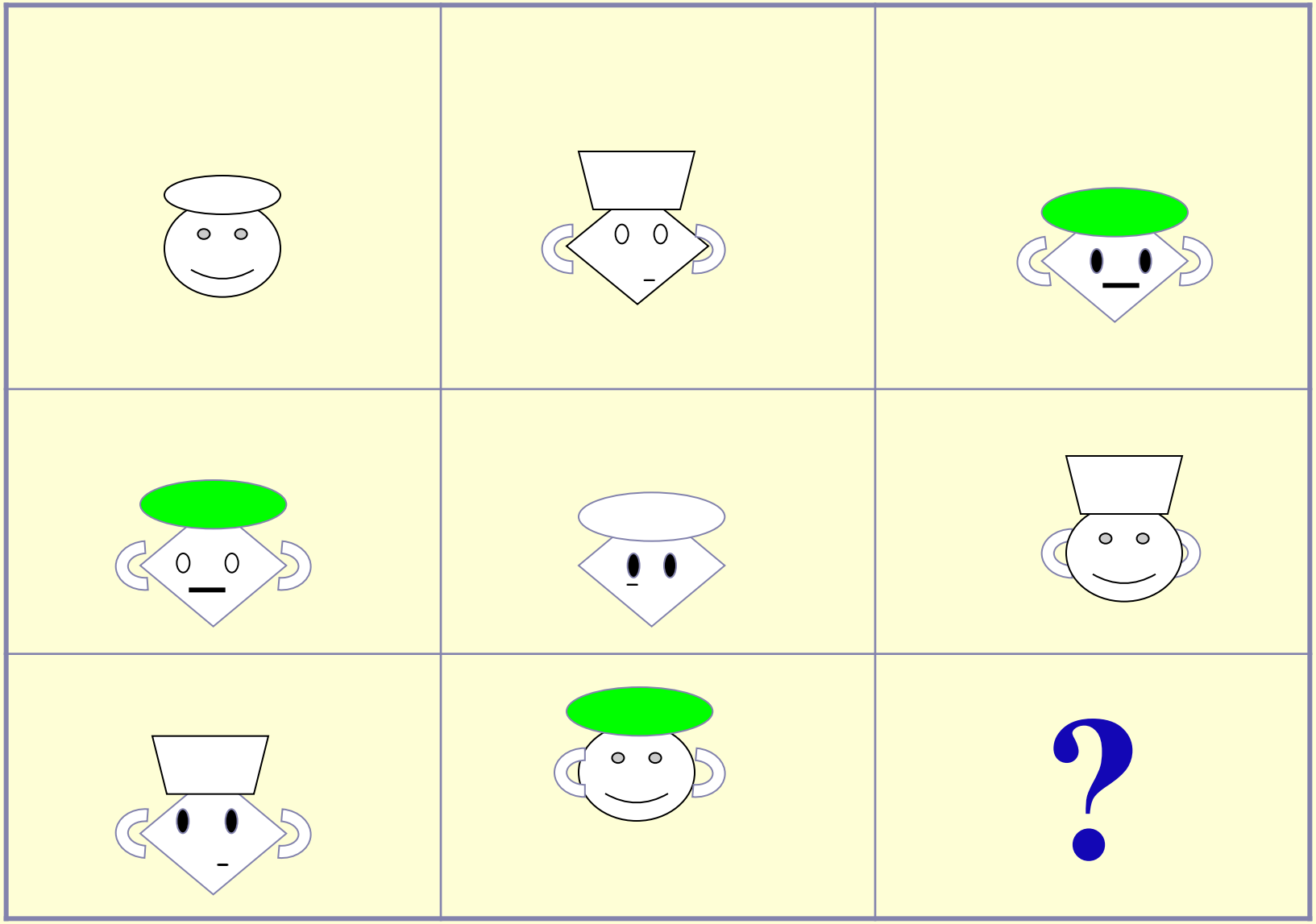

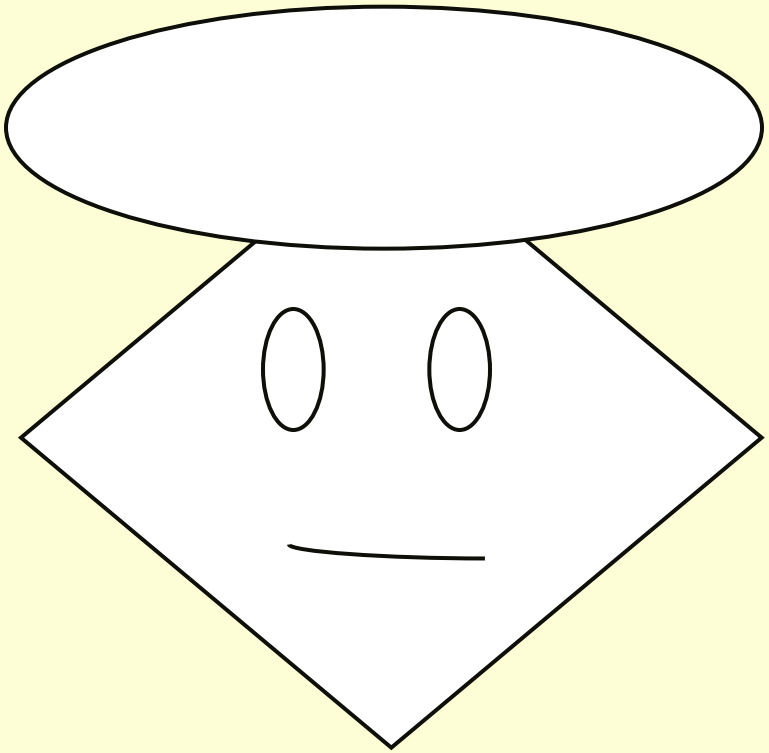

- I звено – 12 см 6 мм
- II звено – 6 см 7 мм
- III звено – 10 см 5 мм
- IV звено – 9 см
- V звено – 7 см 3 мм
- 461 мм
- 46 см 1 мм

Домашнее задание

- № 173, 175 (№211, 213)