Координаты вектора

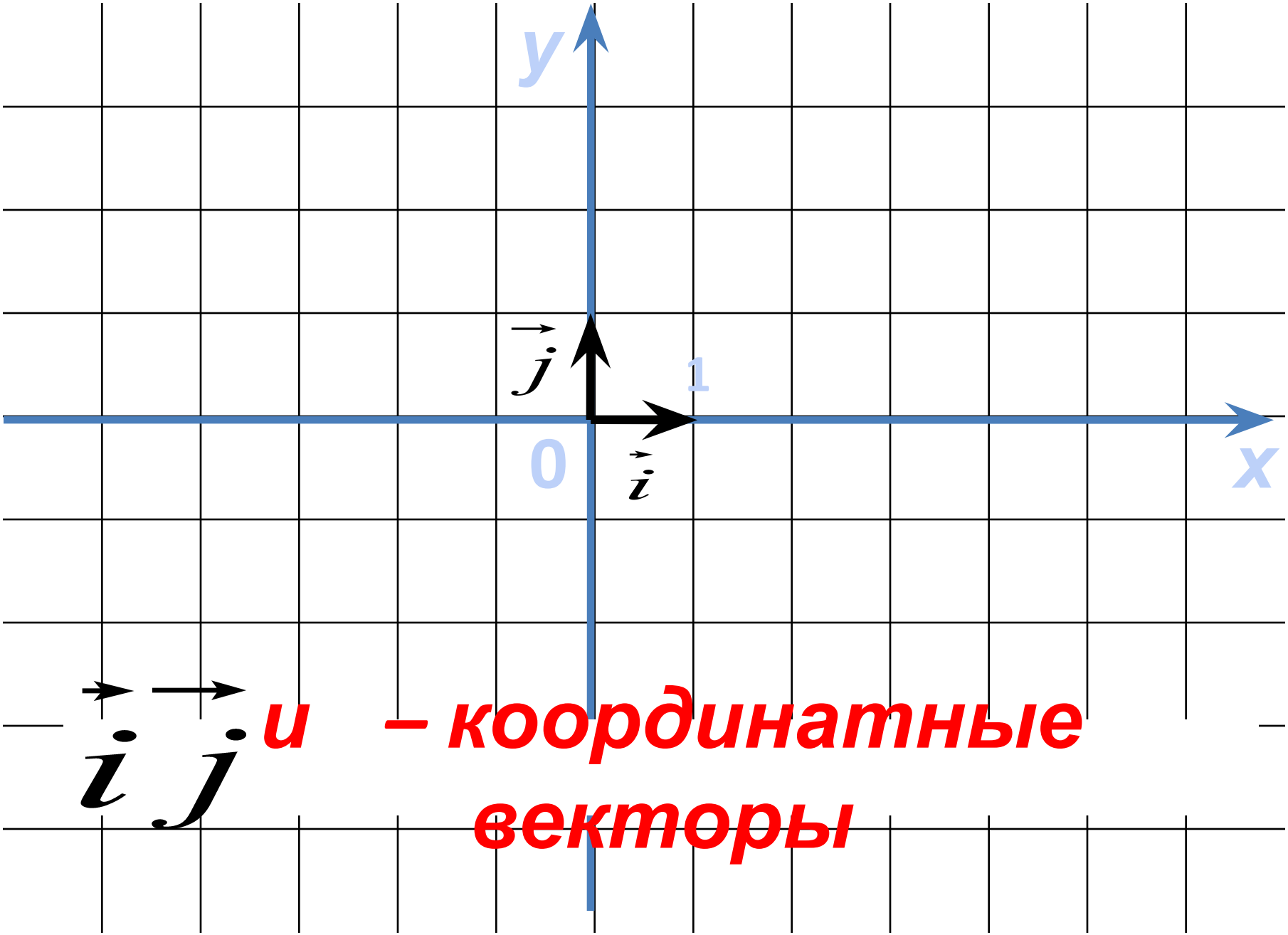

$\vec{i}\ \vec{j}$ и – координатные векторы

$$\vec{p} = x\vec{i} + y\vec{j}$$

$$\vec{p}\{x; y\}$$

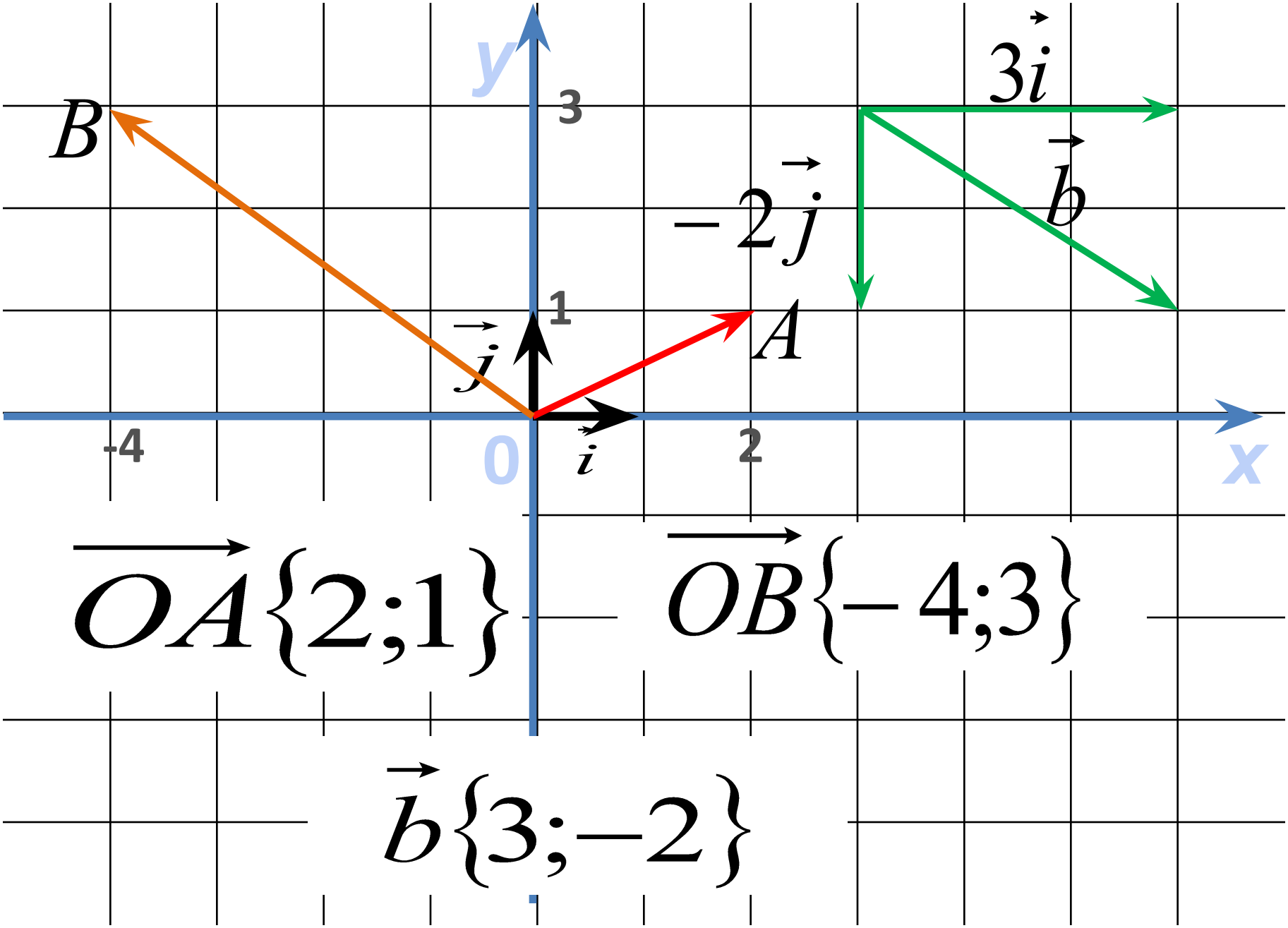

$$\overrightarrow{OA}\{2;1\} \qquad \overrightarrow{OB}\{-4;3\}$$

$$\vec{b}\{3;-2\}$$

$$\vec{0} = 0\vec{i} + 0\vec{j}$$

$$\vec{0}\{0;0\}$$

Если векторы

$$\vec{a} = x_1\vec{i} + y_1\vec{j} \quad \text{и} \quad \vec{b} = x_2\vec{i} + y_2\vec{j}$$

равны, то

$$x_1 = x_2 \quad \text{и} \quad y_1 = y_2$$

Координаты равных векторов соответственно равны

1^0. Каждая координата суммы двух или более векторов равна сумме соответствующих координат этих векторов.

Дано: $\vec{a}\{x_1; y_1\}$
$\vec{b}\{x_2; y_2\}$

Доказать: Координаты вектора $\vec{a}+\vec{b}$ равны $\{x_1+x_2; y_1+y_2\}$

Доказательство: Так как $\vec{a}=x_1\vec{i}+y_1\vec{j}$ и $\vec{b}=x_2\vec{i}+y_2\vec{j}$, то

$$\vec{a}+\vec{b}=x_1\vec{i}+y_1\vec{j}+x_2\vec{i}+y_2\vec{j}=(x_1+x_2)\vec{i}+(y_1+y_2)\vec{j}.$$

Отсюда следует, что **координаты суммы двух векторов равны сумме соответствующих координат этих векторов.**

2^0. Каждая координата разности двух или более векторов равна разности соответствующих координат этих векторов.

$$\vec{a} - \vec{b} \qquad \{x_1 - x_2; y_1 - y_2\}$$

3^0. Каждая координата произведения вектора на число равна произведению соответствующей координаты вектора на это число.

$$k\vec{a} \qquad \{kx; ky\}$$

Найдём координаты вектора

$$\vec{p} = 2\vec{a} - \frac{1}{3}\vec{b} + \vec{c}$$

$$\vec{a}\{1;-2\}, \qquad \vec{b}\{0;3\}, \qquad \vec{c}\{-2;3\},$$

$$2\vec{a}\{2;-4\} \quad -\frac{1}{3}\vec{b}\{0;-1\}$$

$$\vec{p} = (2\vec{a}) + (-\frac{1}{3}\vec{b}) + \vec{c}$$

По правилу 1: {2 + 0 – 2; – 4 – 1 + 3}

$$\vec{p}\{0;-2\},$$

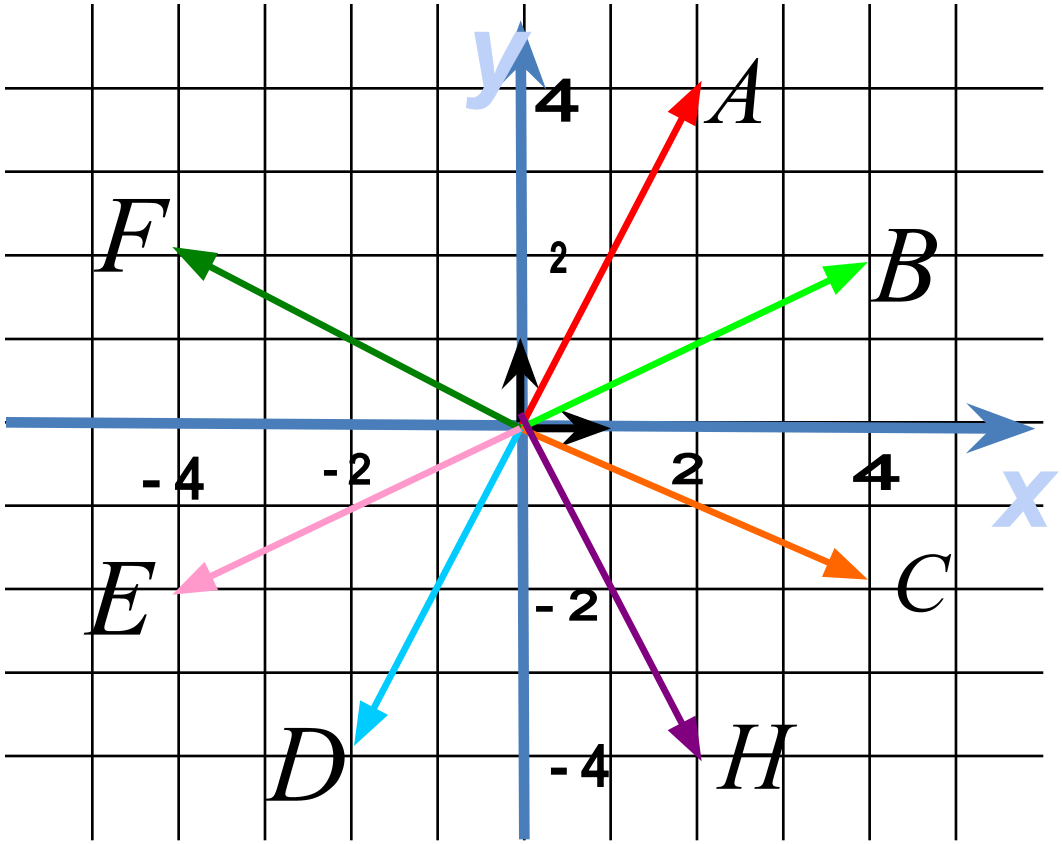

Какой из данных векторов равен вектору $4\vec{i} - 2\vec{j}$

Назовите разложение вектора $\overrightarrow{OE}$ *по координатным векторам* $\vec{i}$ *и* $\vec{j}$

Напишите координаты $\overrightarrow{OA}$

Напишите какой вектор имеет координаты {-4; 2}

Отложите от точки О вектор с координатами {2; -4}

Даны векторы $\vec{a}\{2;-3\}$ и $\vec{b}\{-1;5\}$

Найти координаты векторов:

1) $\vec{m} = \vec{a} + \vec{b}$

2) $\vec{n} = 4\vec{a}$

3) $\vec{k} = -\vec{b}$

4) $\vec{p} = 4\vec{a} - 3\vec{b}$