Классная работа:

№№ 204, 208

Классная работа:

Задача 1:

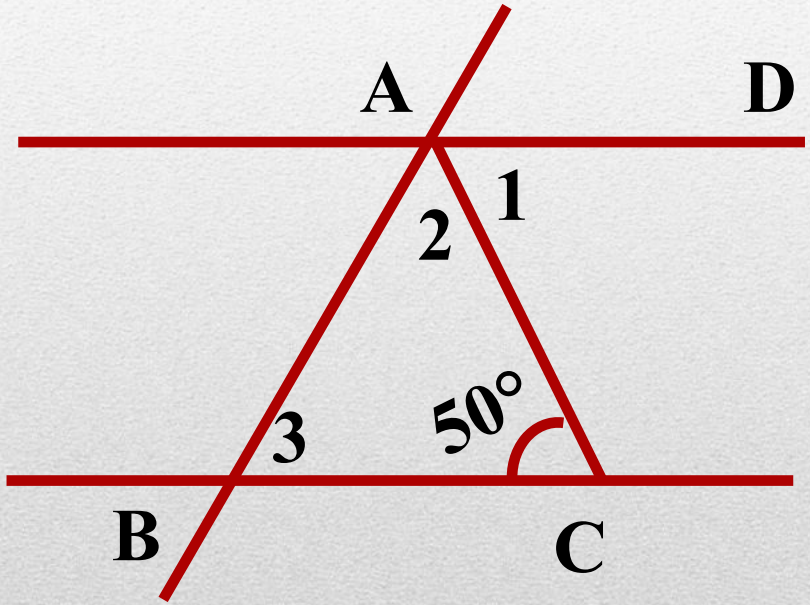

Дано: AD||BC, ∠ACB=50°, AC – биссектриса ∠BAD.

Найти: ∠3

Задача 2:

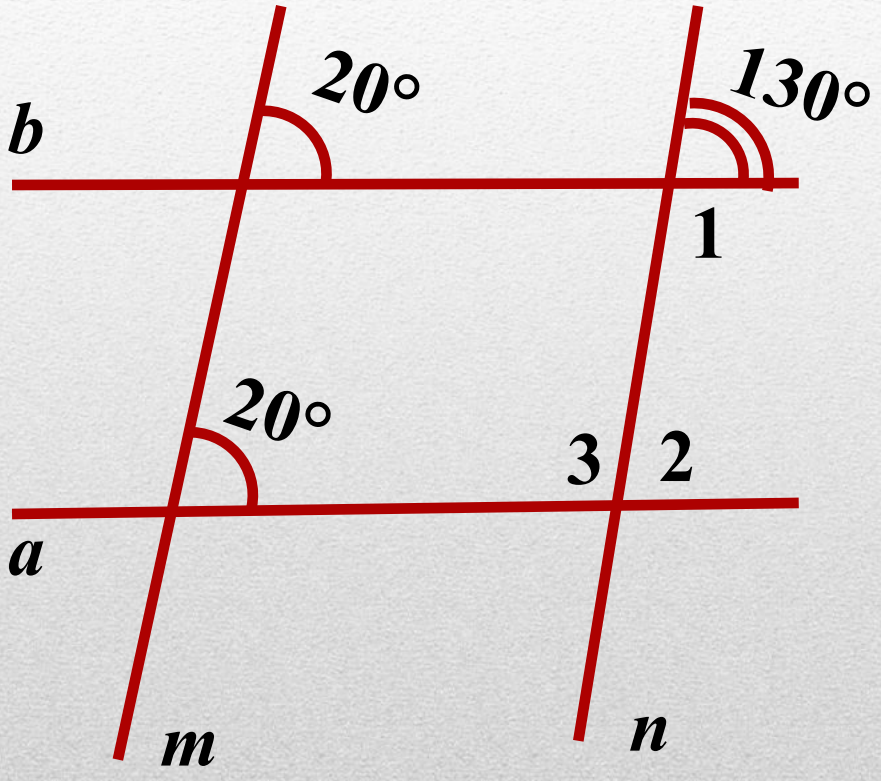

Найти:

$\angle 1, \angle 2, \angle 3$

Задача 3:

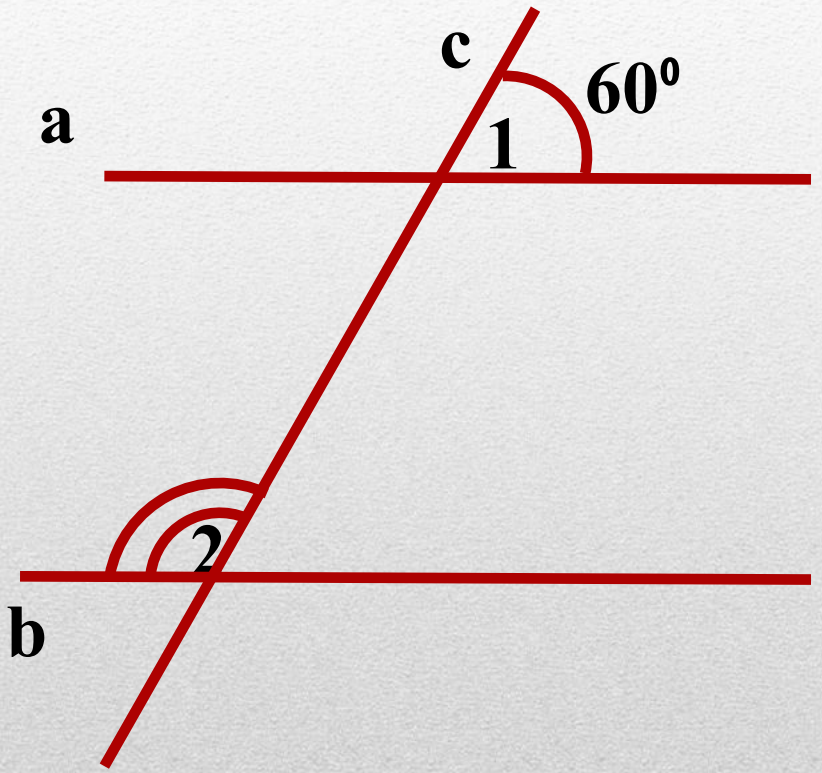

Дано: a||b,

∠2 в 3 раза больше ∠1.

Найти: ∠1 и ∠2

ДОМАШНЕЕ ЗАДАНИЕ:

№№ 205, 211(а)