Закрепление материала «Больше, меньше, поровну»

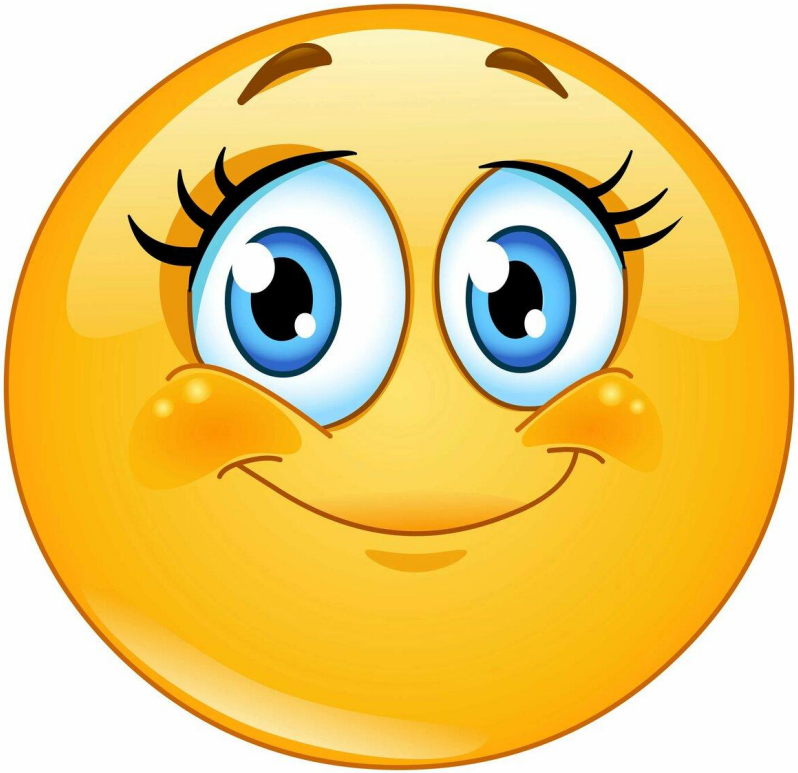

Столько же. Больше. Меньше

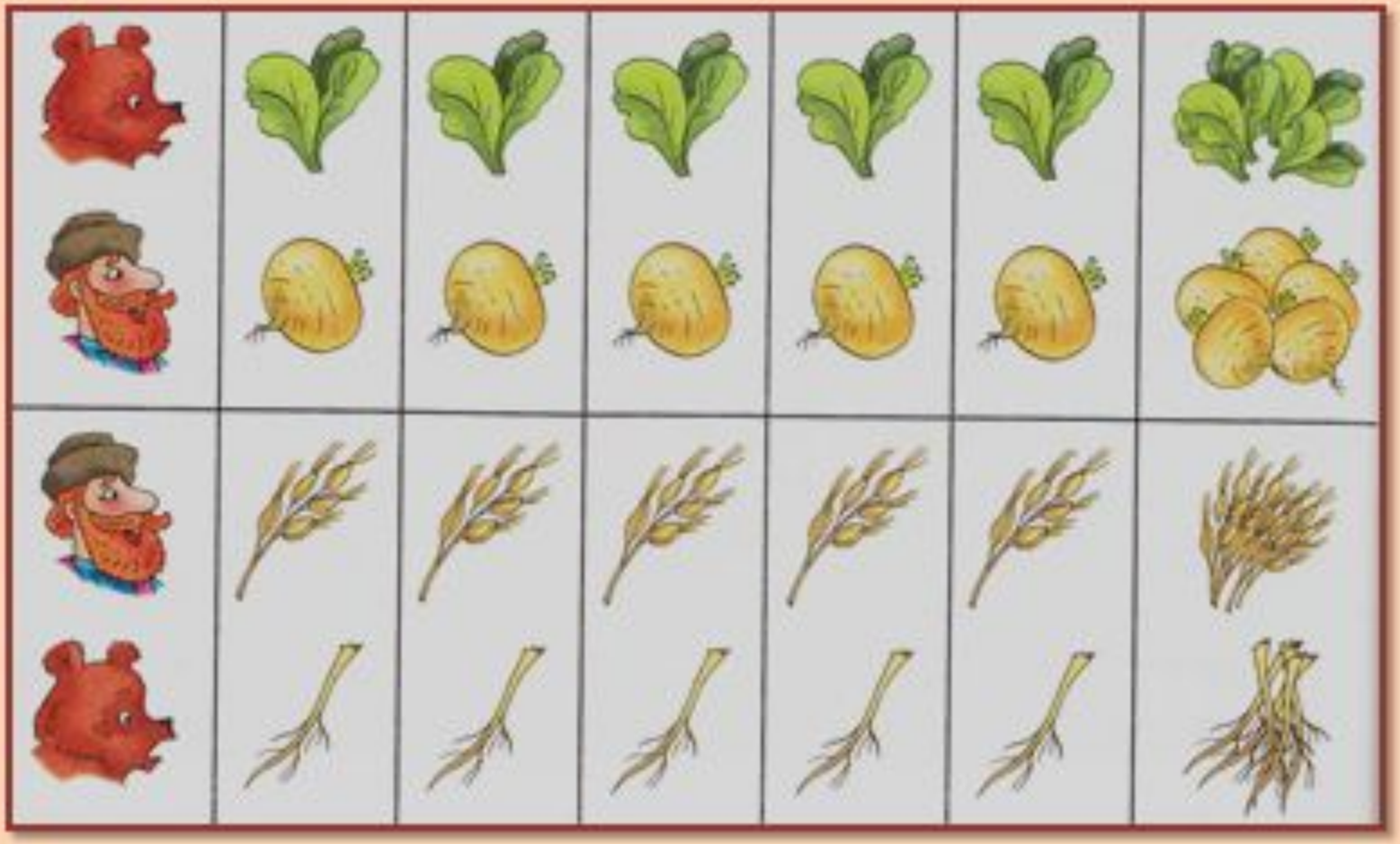

Расскажи по рисункам, как в сказке «Вершки и корешки» мужик и медведь поровну делили урожай.

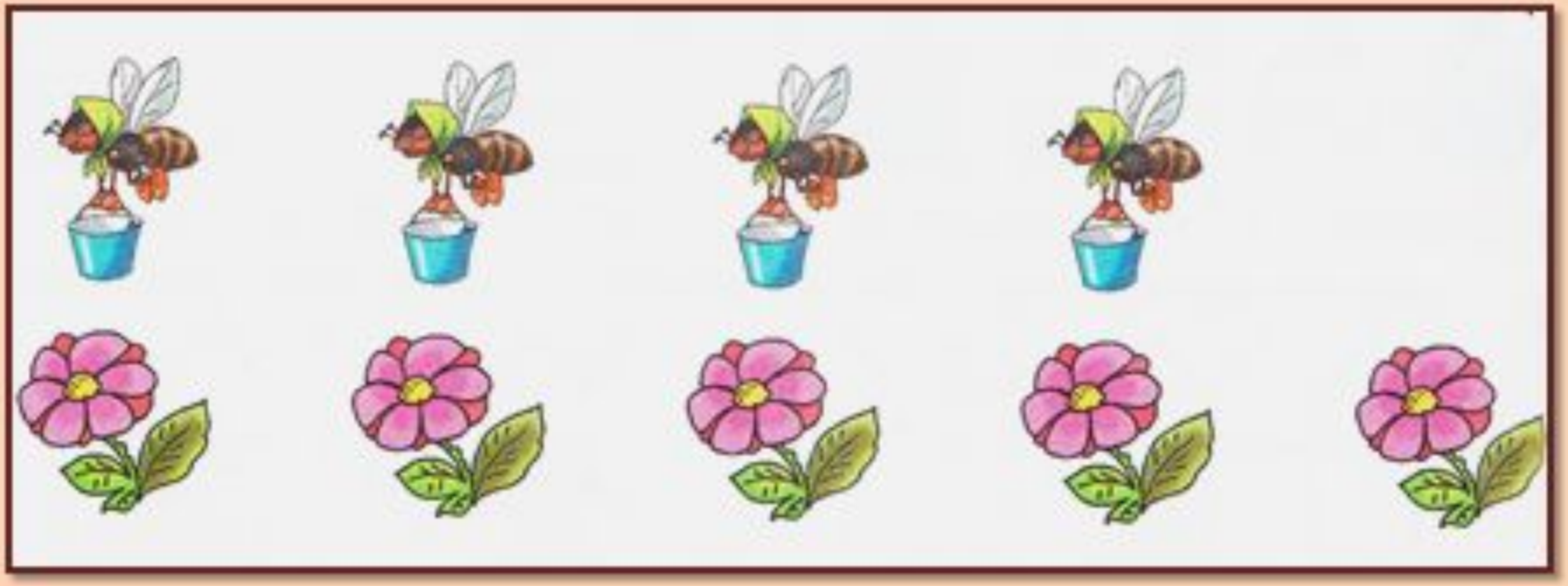

Рассмотри рисунок и попробуй объяснить, чего поровну, чего больше, меньше: пчёл или цветков, пчёл или вёдер.

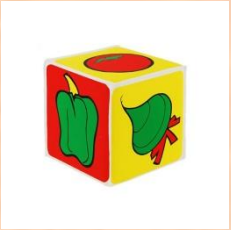

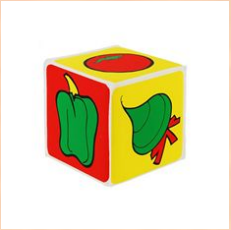

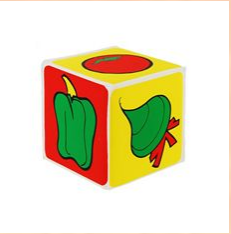

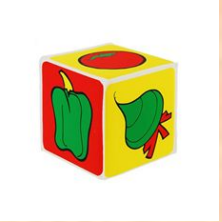

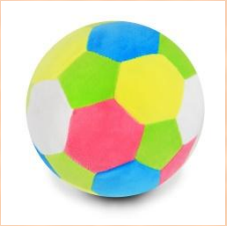

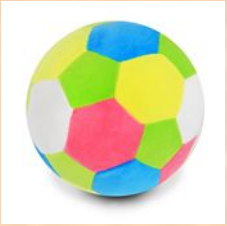

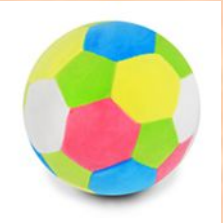

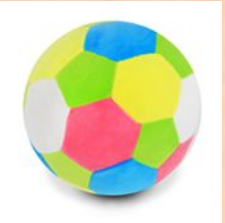

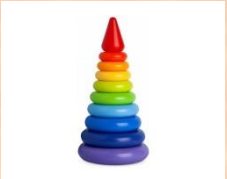

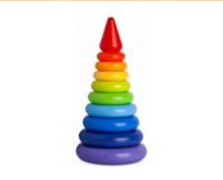

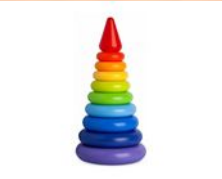

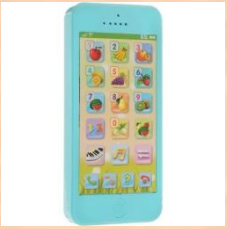

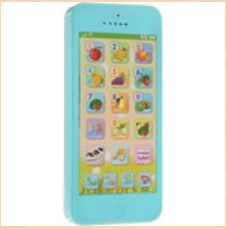

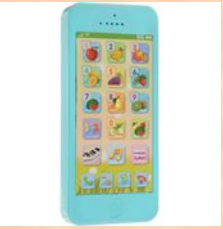

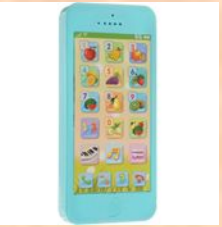

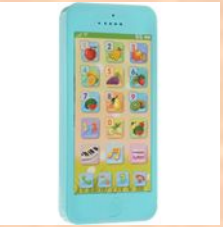

В коробке лежат игрушки разной формы. Какие формы ты видишь? Каких игрушек больше всего? Каких меньше всего? Каких поровну?

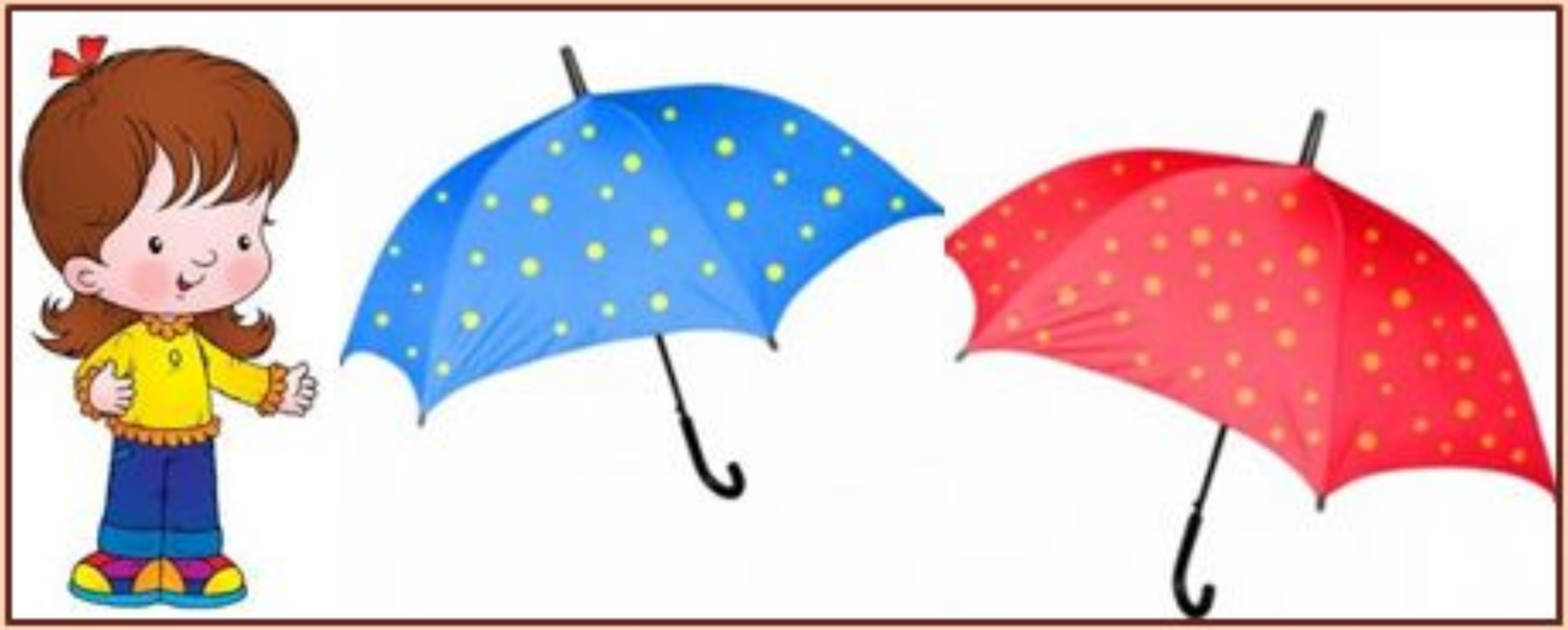

Чего больше: девочек или зонтиков?

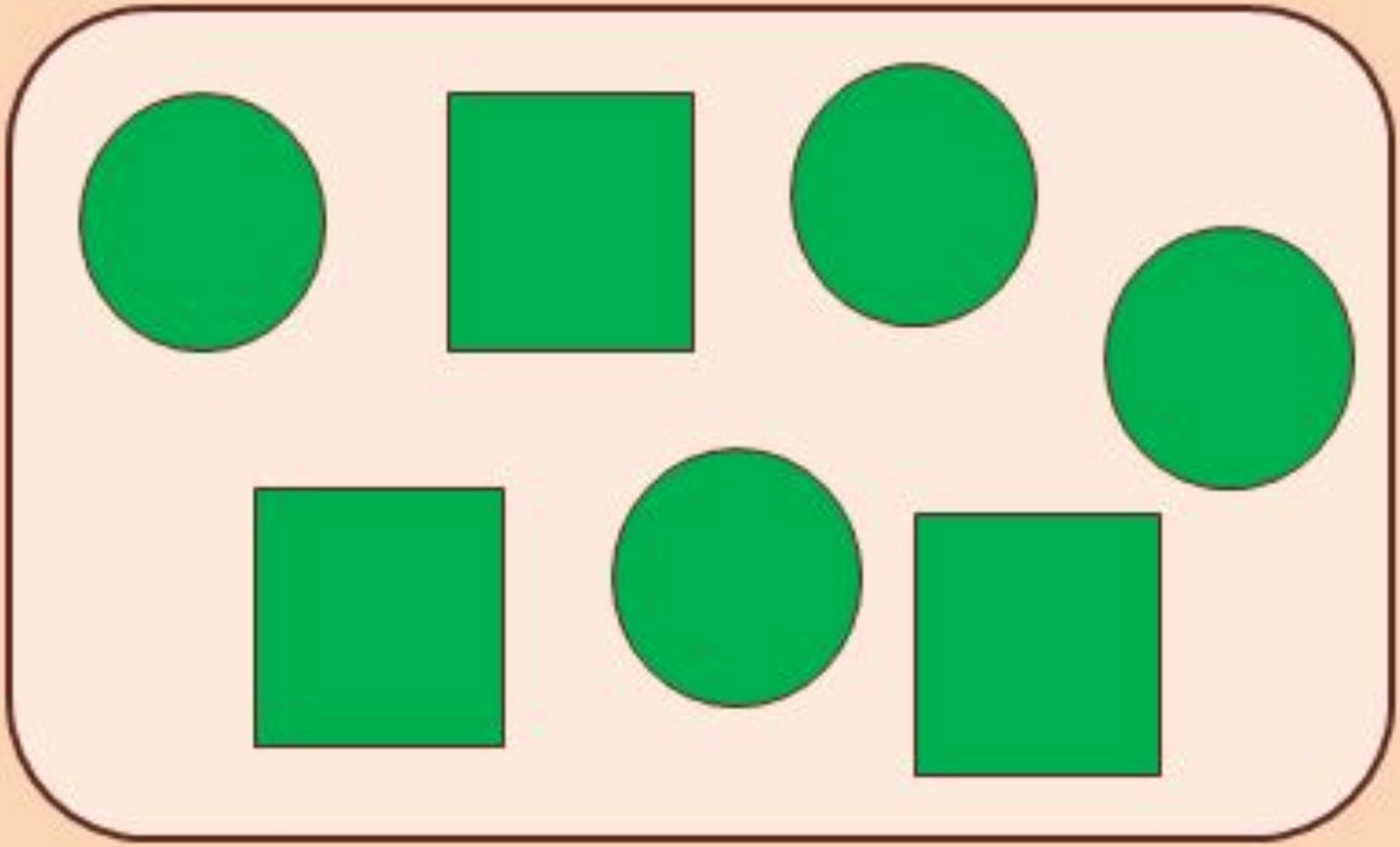

Чего меньше: кругов или квадратов?

Рассмотри каждую пару квадратов. В квадрате слева поставлено несколько точек. Сколько точек надо поставить в пустом квадрате, чтобы их было:

а)

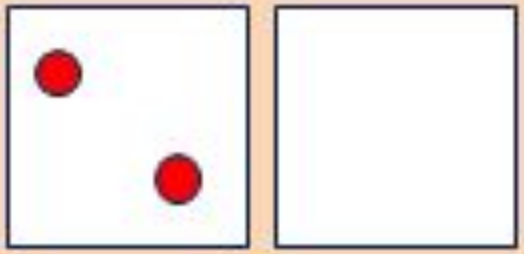

столько же;

б)

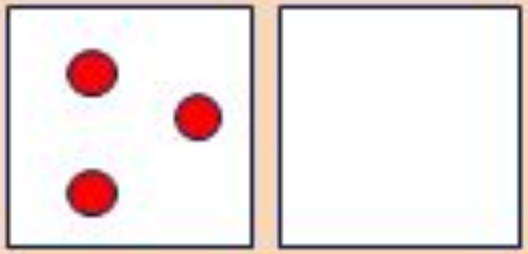

больше;

в)

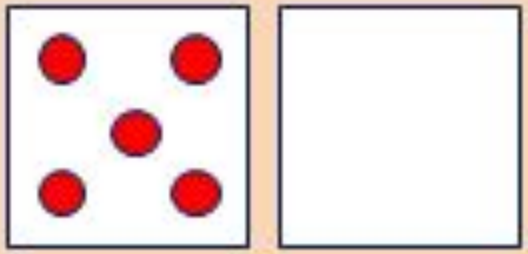

меньше

Найди лишнюю фигуру

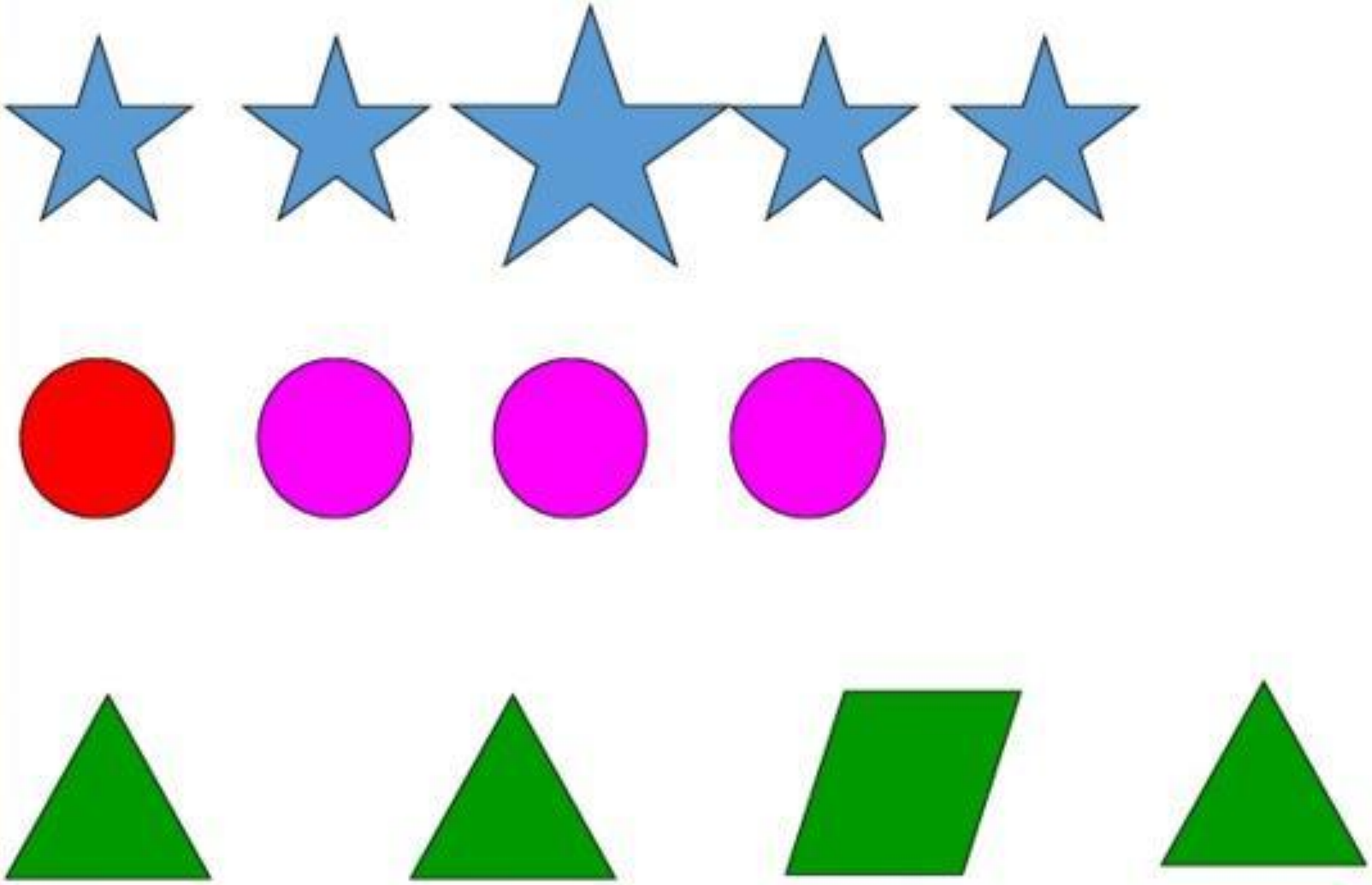

Знаки: >, <, =.

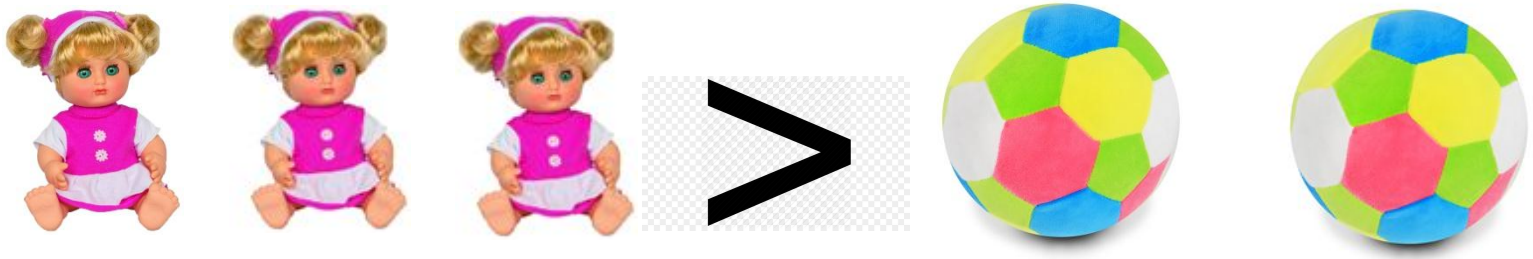

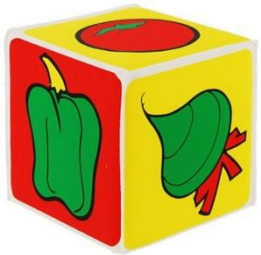

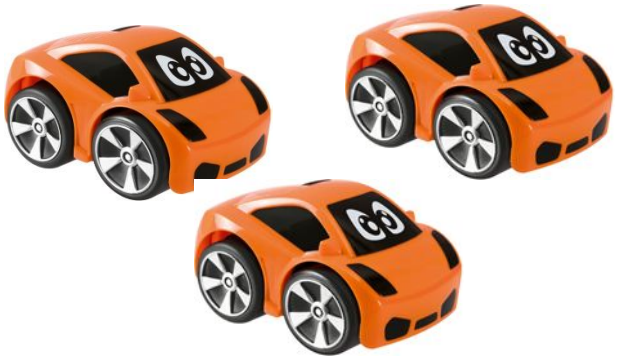

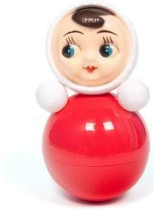

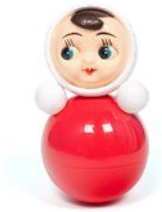

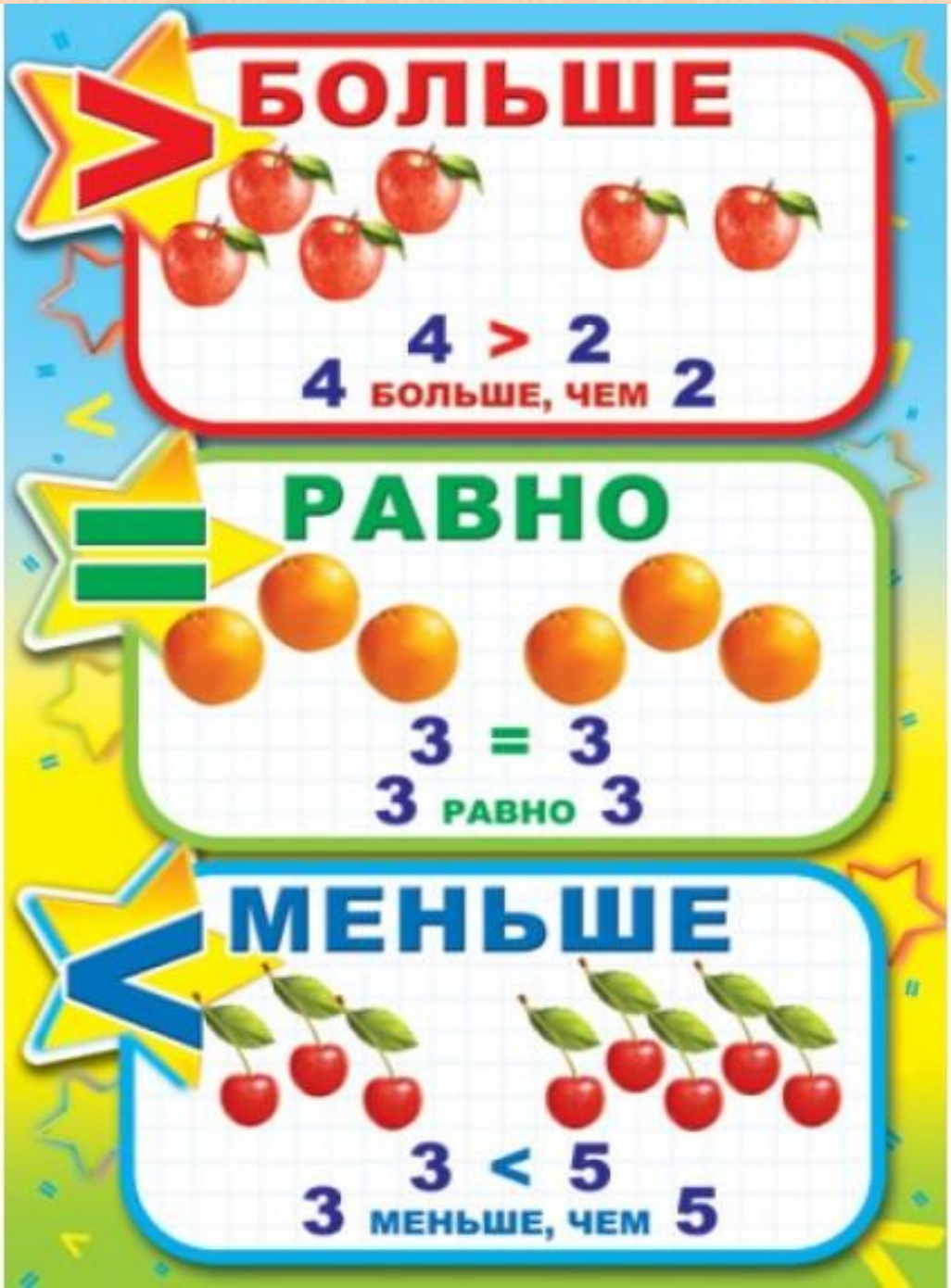
БОЛЬШЕ
4 > 2
4 БОЛЬШЕ, ЧЕМ 2
РАВНО
3 = 3
3 РАВНО 3
МЕНЬШЕ
3 < 5
3 МЕНЬШЕ, ЧЕМ 5

Поставь нужный знак

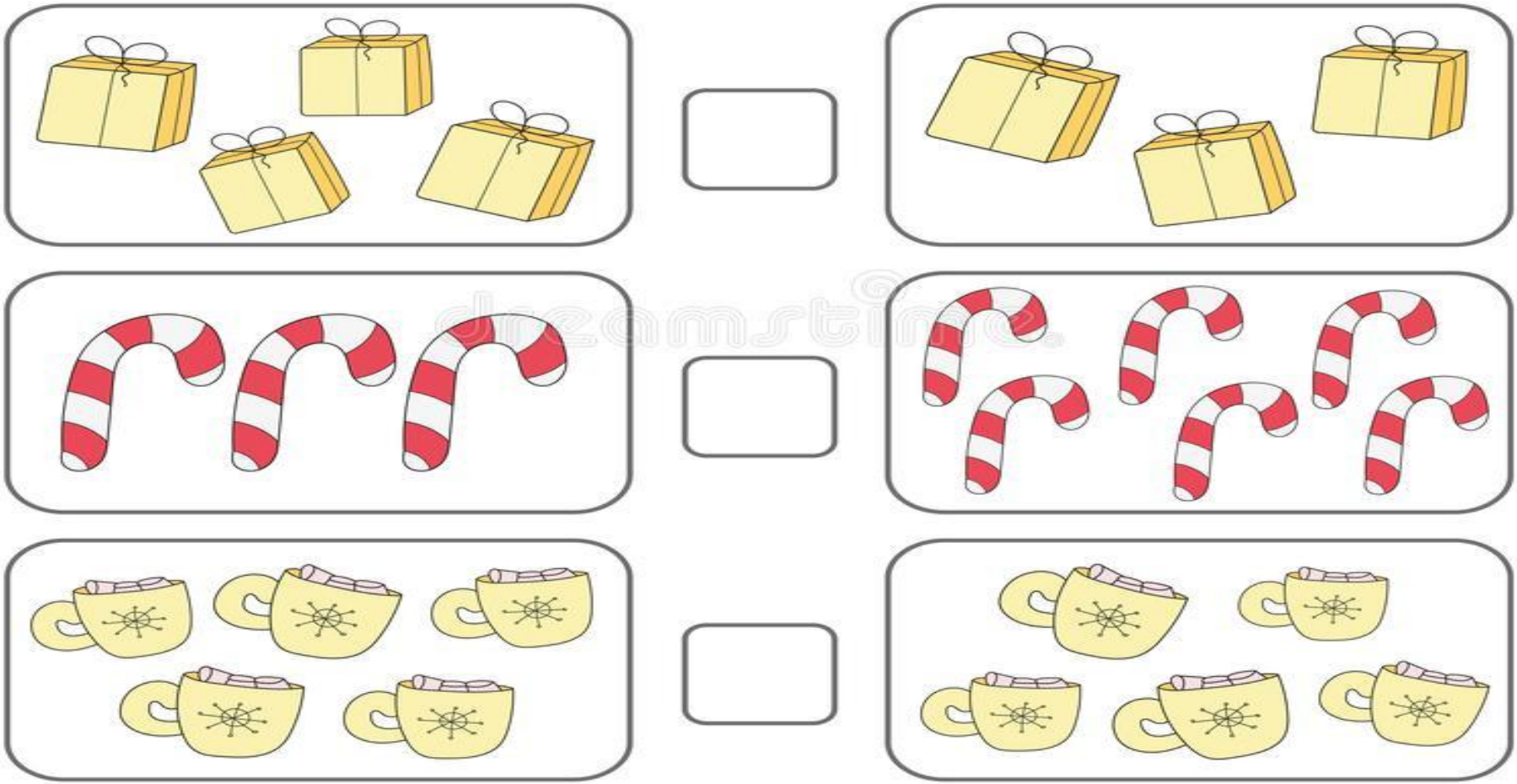

Молодцы! До новых встреч!!!

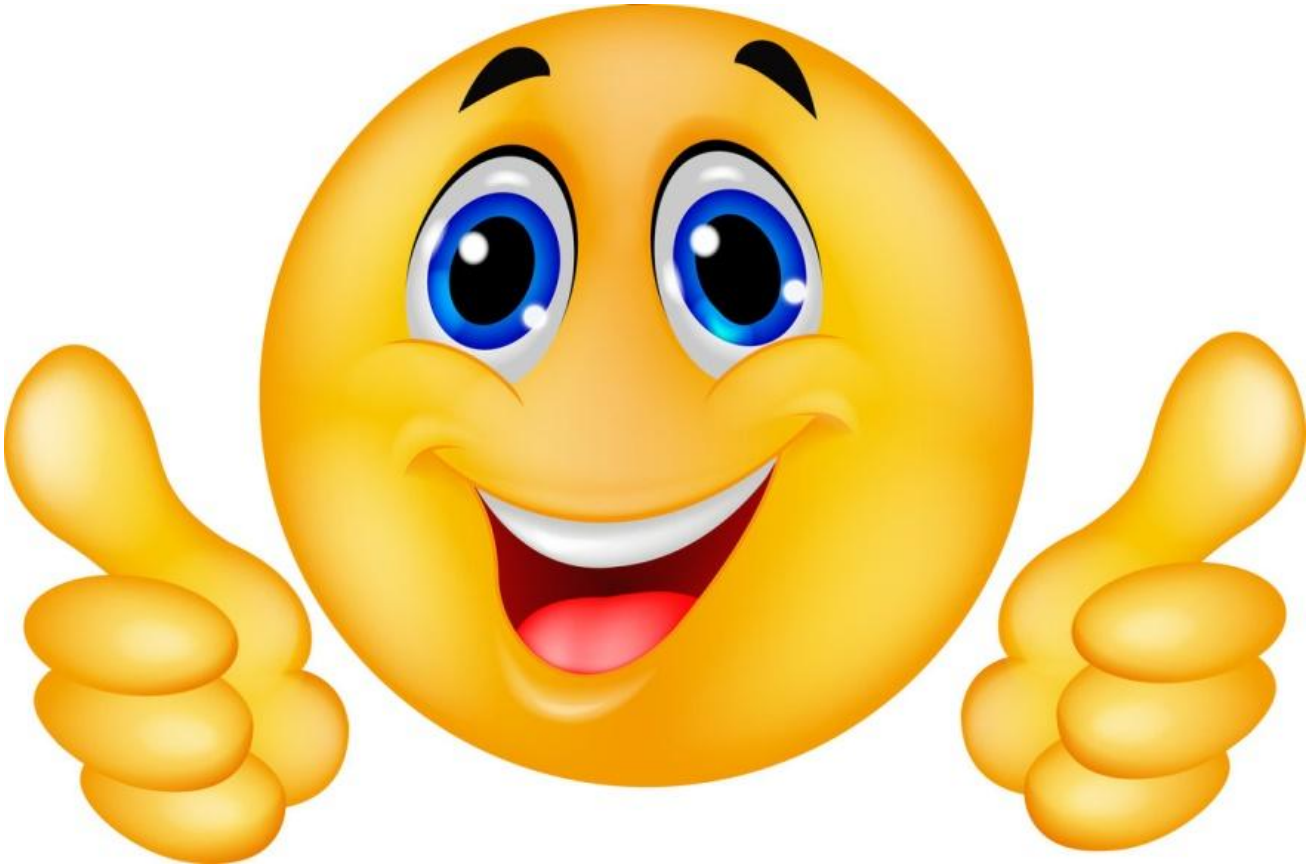