ЗАДАЧИ НА УВЕЛИЧЕНИЕ (УМЕНЬШЕНИЕ) ЧИСЛА НА НЕСКОЛЬКО ЕДИНИЦ

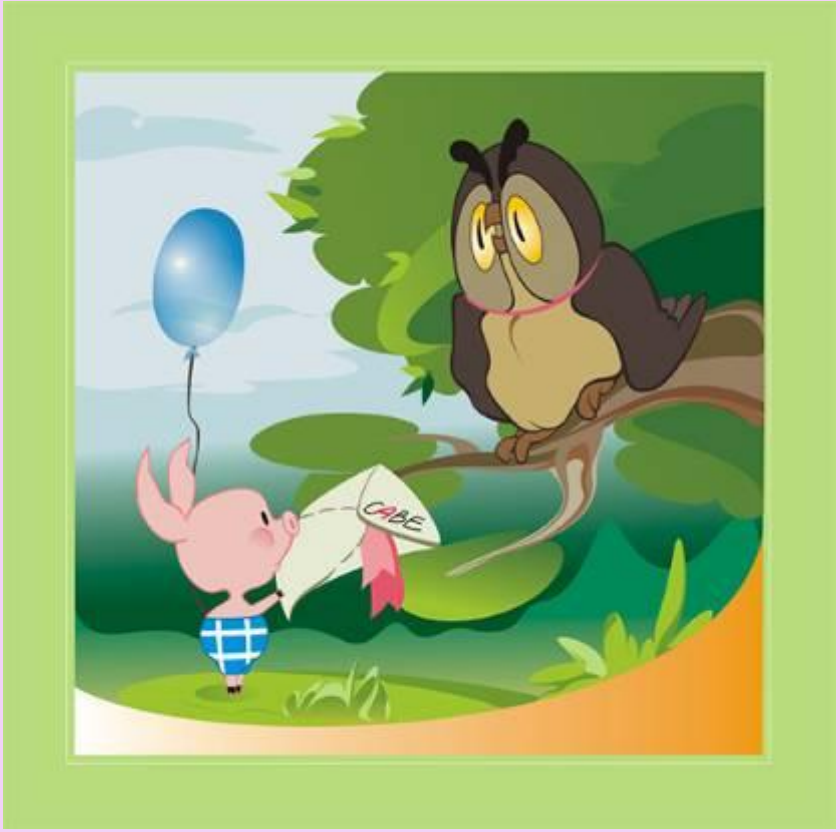

УСТНЫЙ СЧЁТ

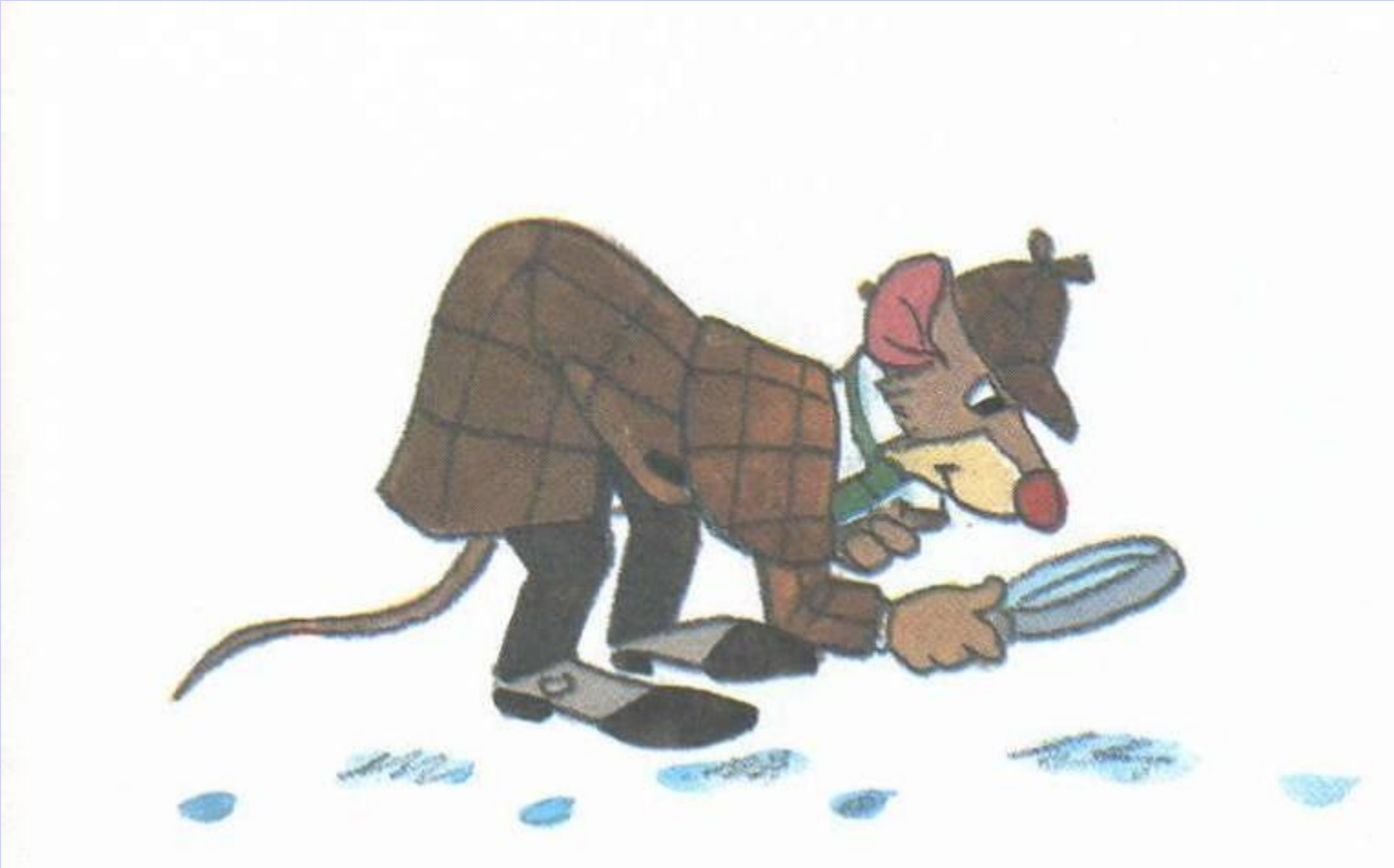

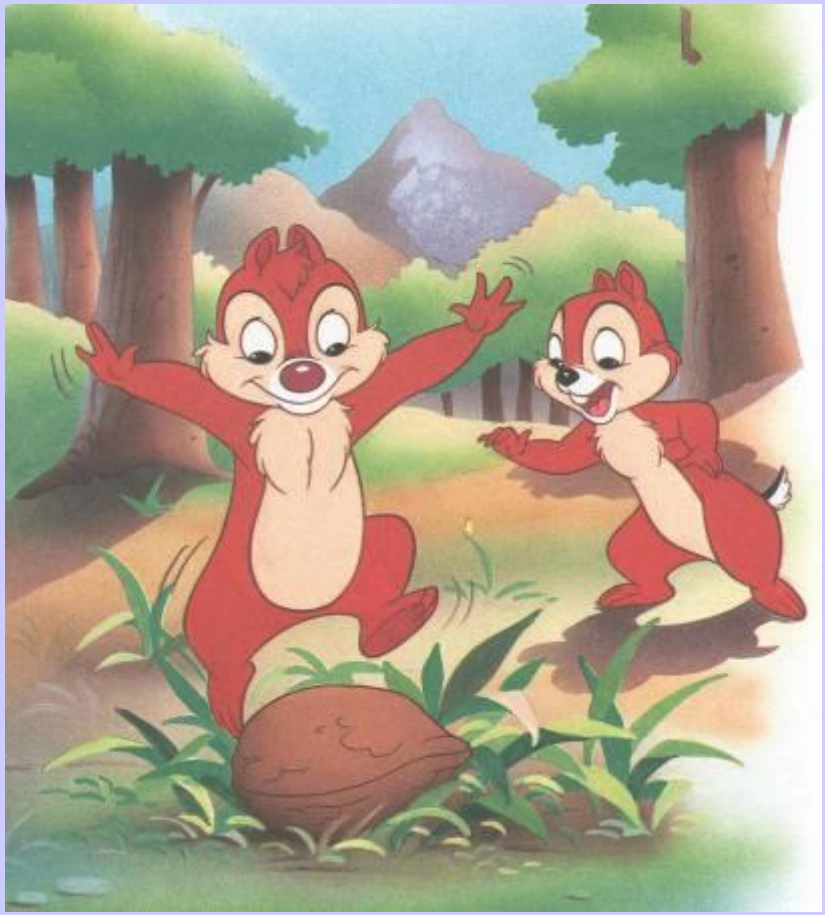

Назови числа:

от 5 до 10,

от 3 до 7,

от 9 до 2,

от 6 до 1.

Какое число идет перед числом

2,

4,

6,

8.

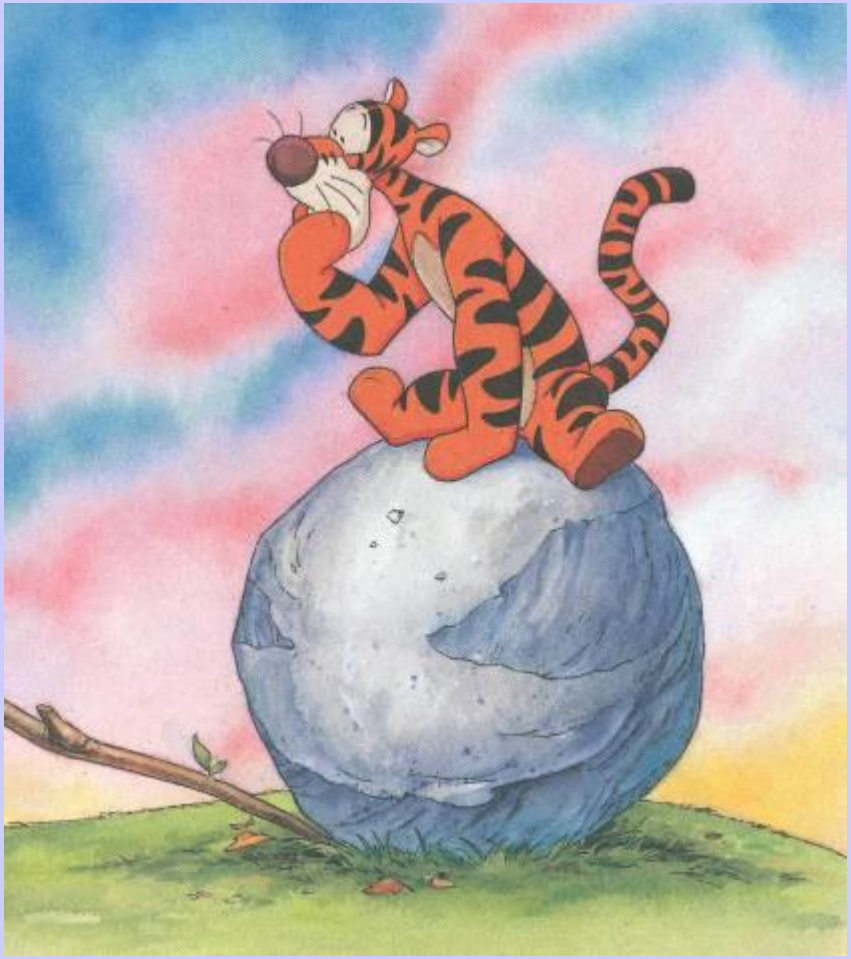

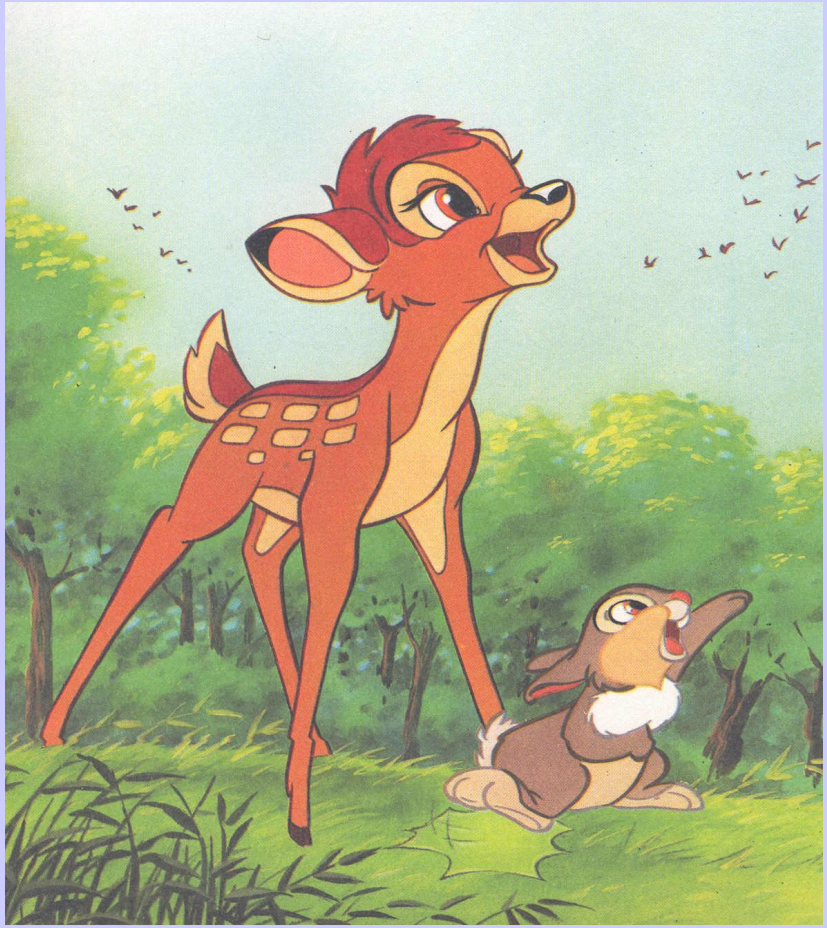

Назовите соседей чисел:

5,

8,

4.

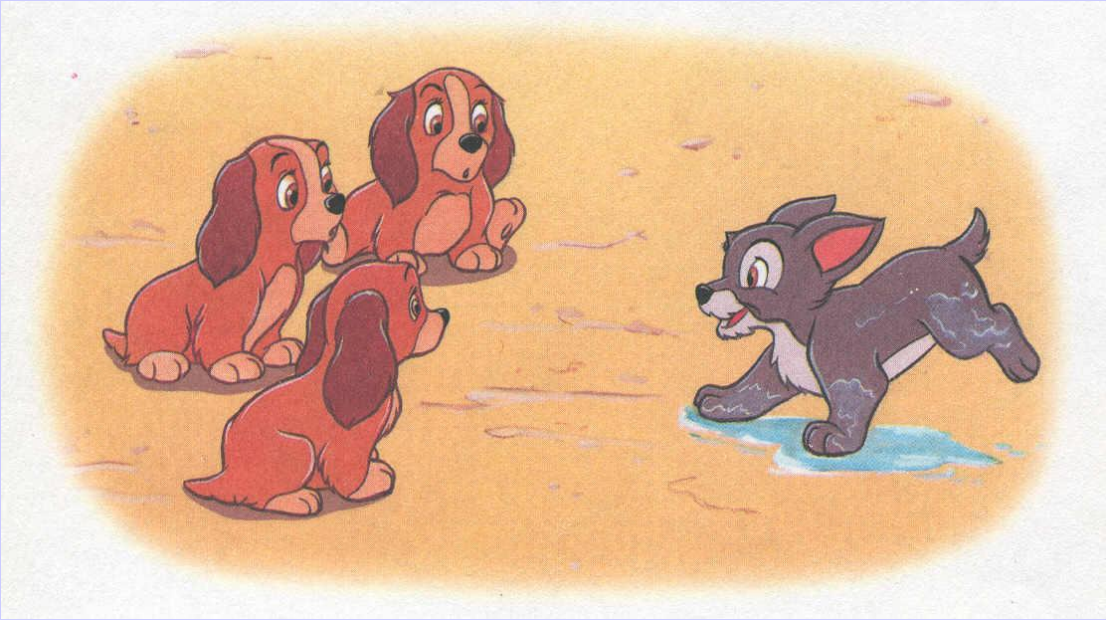

На картинке 3 рыжих щенка
и 1 серый щенок.

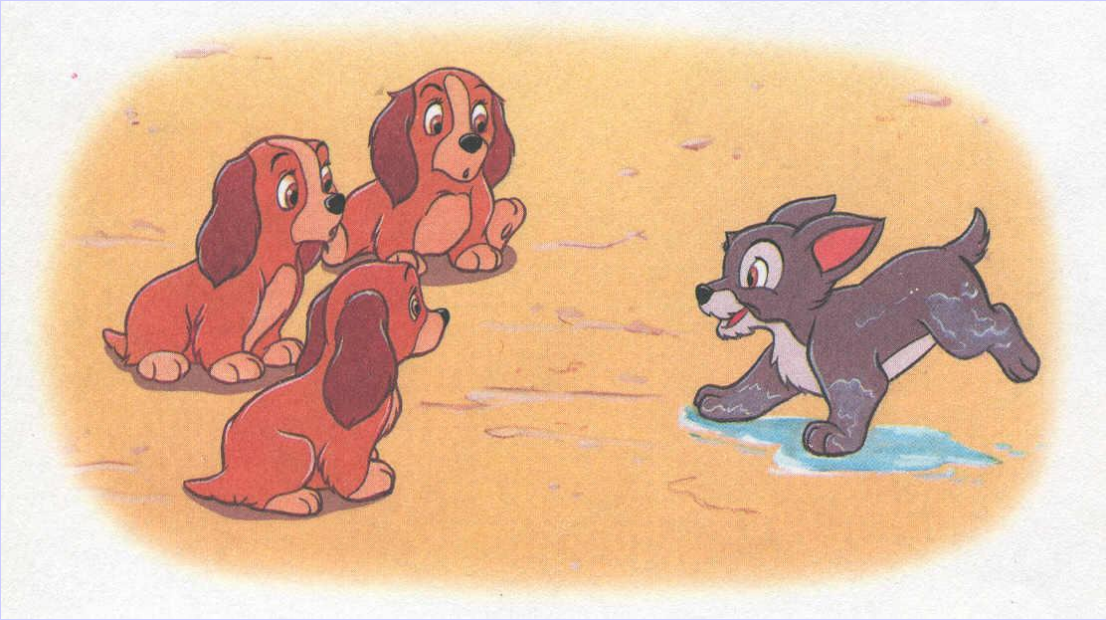

На картинке 3 рыжих щенков и 1 серый щенок. Сколько щенков на картинке?

На картинке 3 рыжих щенков и 1 серый щенок. Сколько щенков на картинке?

Решение:

3 + 1 = 4 (щ.)

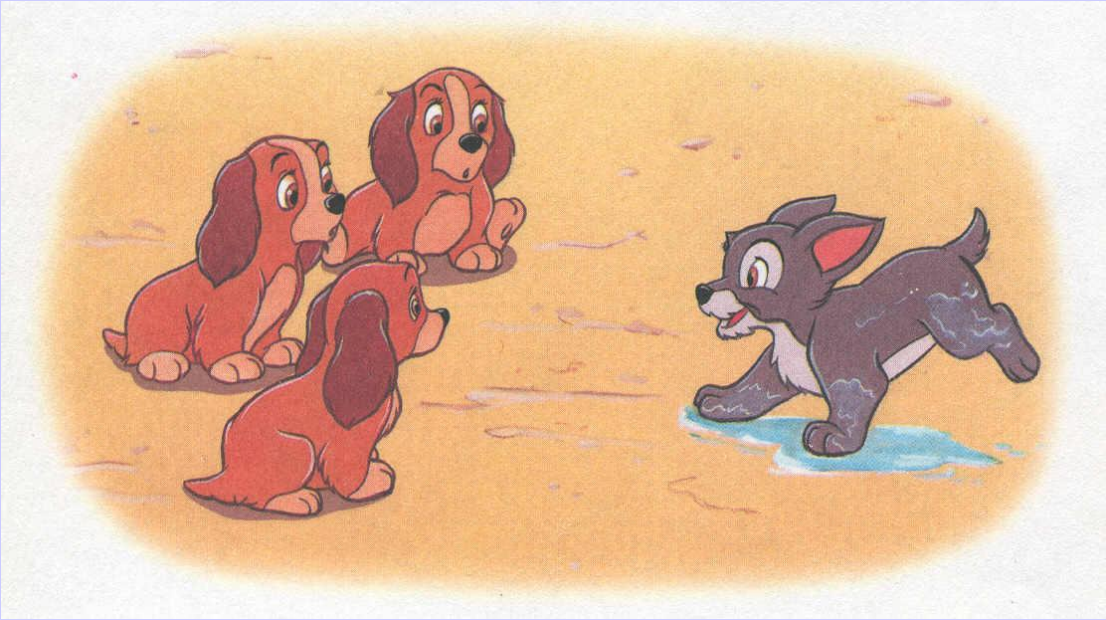

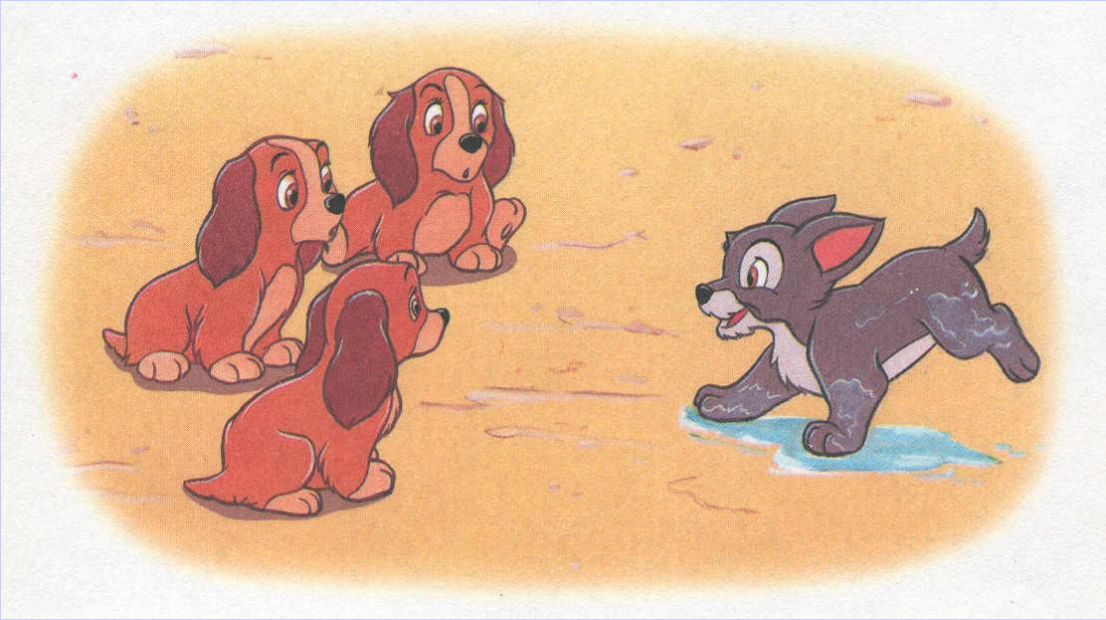

На картинке 3 рыжих щенков и 1 серый щенок. Сколько щенков на картинке?

Решение:

3 + 1 = 4 (щ.)

Ответ: 4 щ.

СЛЕВА	СПРАВА
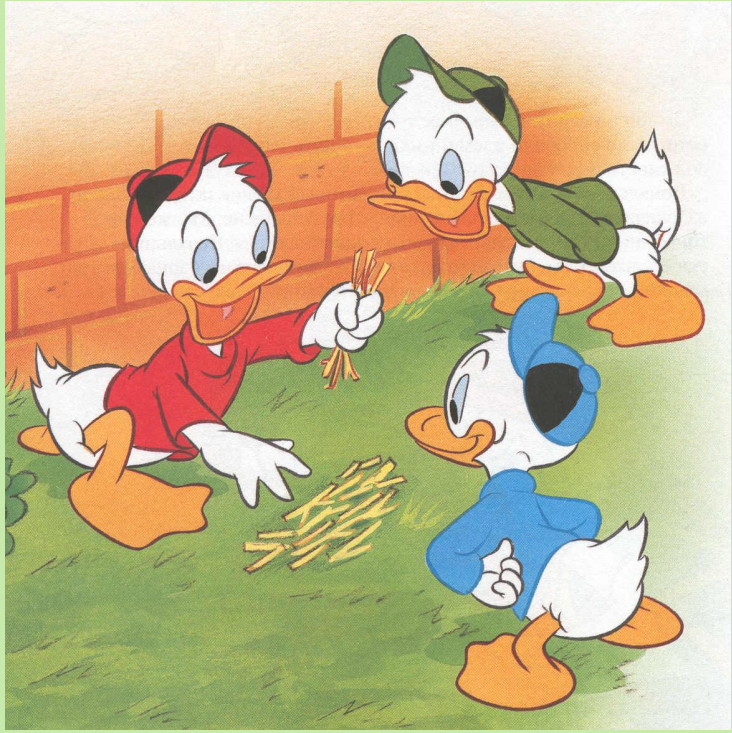	СТОЛЬКО ЖЕ

Слева на картинке изображены 3 утёнка. Справа – столько же. Сколько утят на картинке?

СЛЕВА	СПРАВА
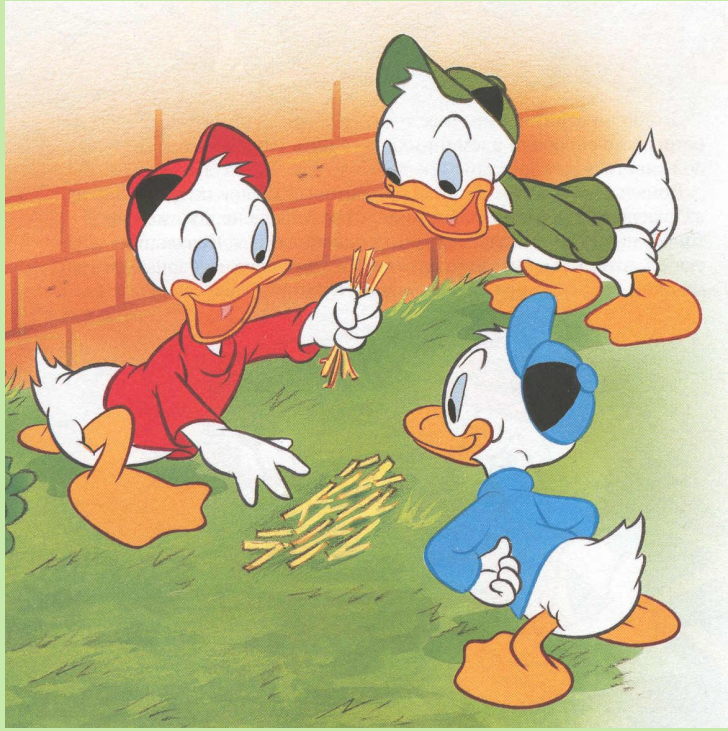	СТОЛЬКО ЖЕ

Слева на картинке изображены 3 утёнка. Справа – столько же. Сколько утят на картинке?

СЛЕВА	СПРАВА
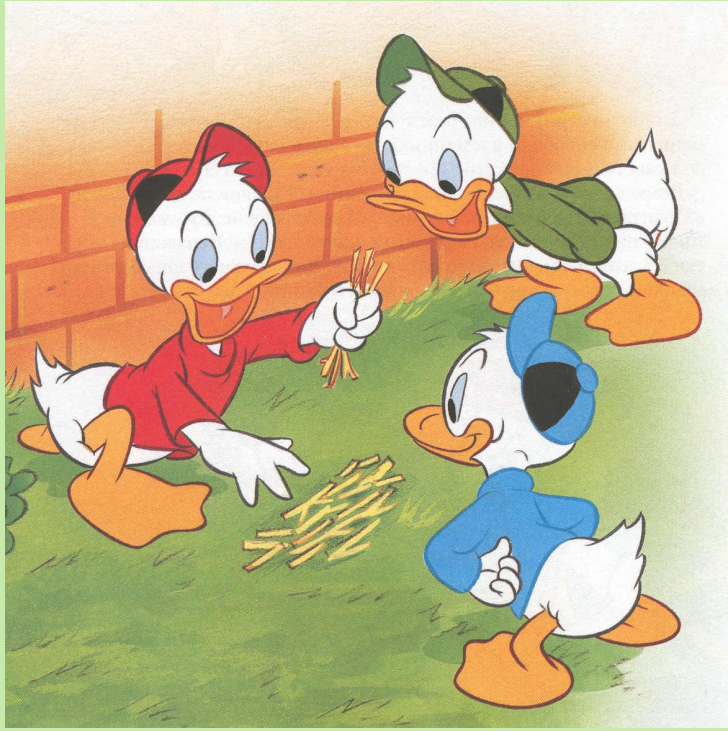	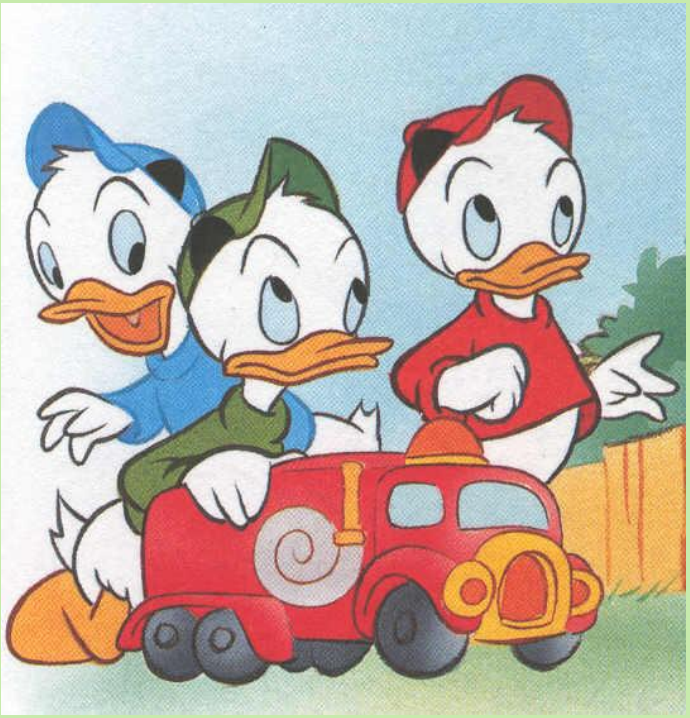

СЛЕВА	СПРАВА
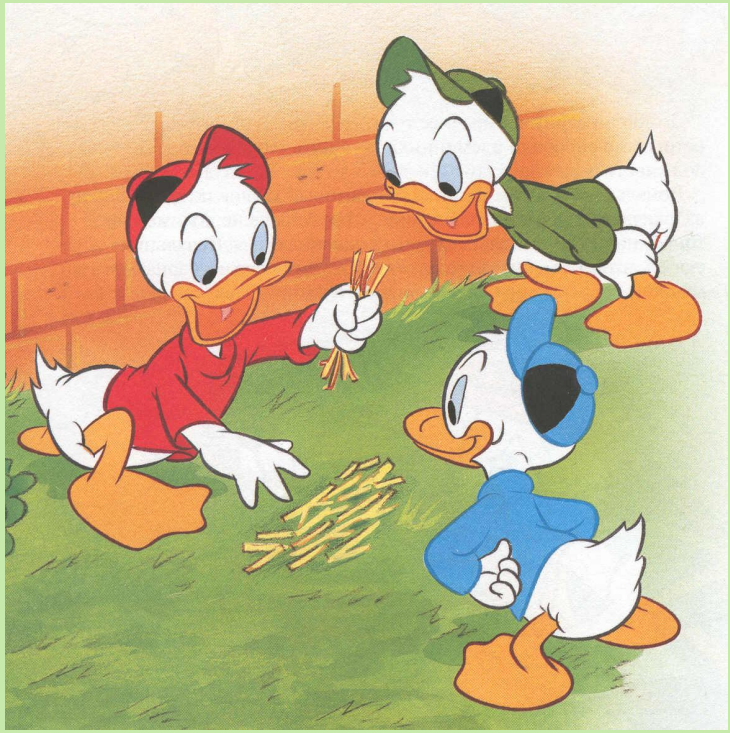	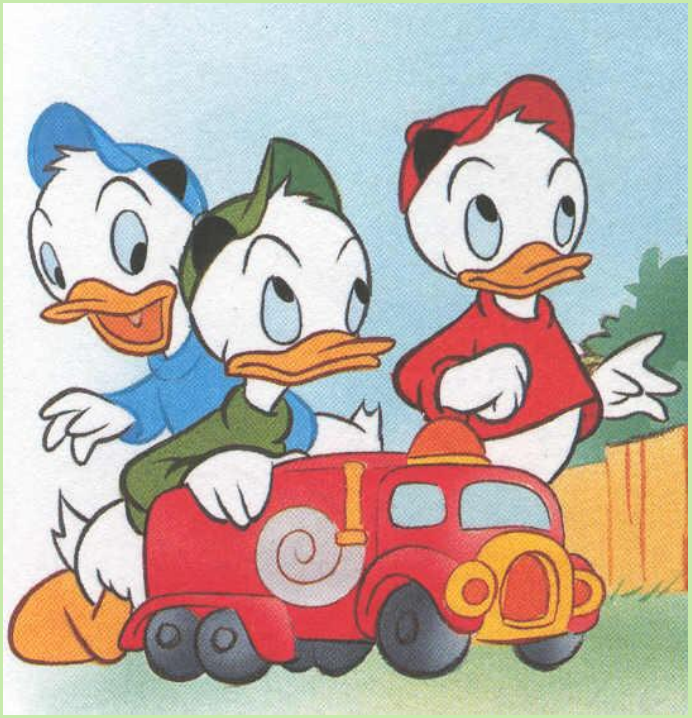

РЕШЕНИЕ:

3 + 3 = 6 (ут.)

СЛЕВА	СПРАВА
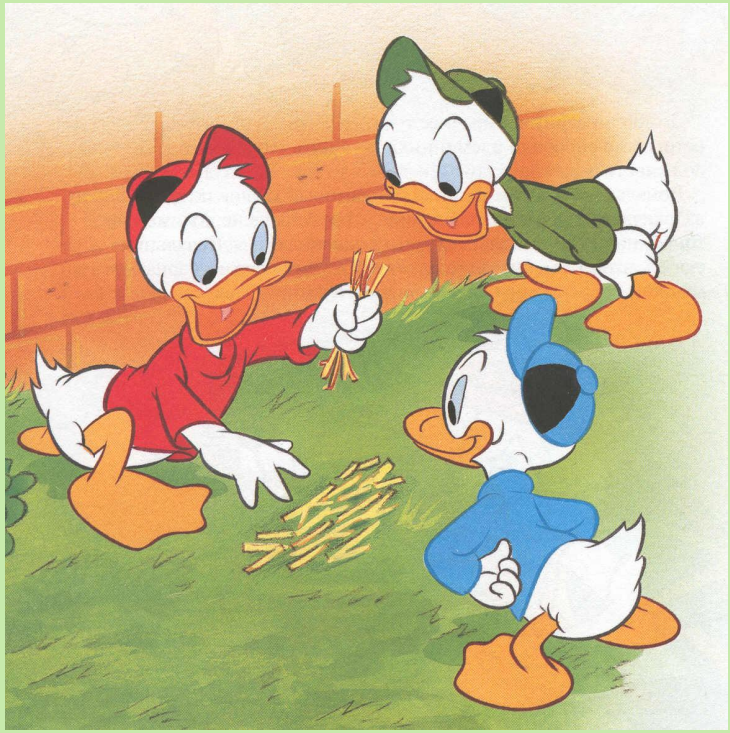	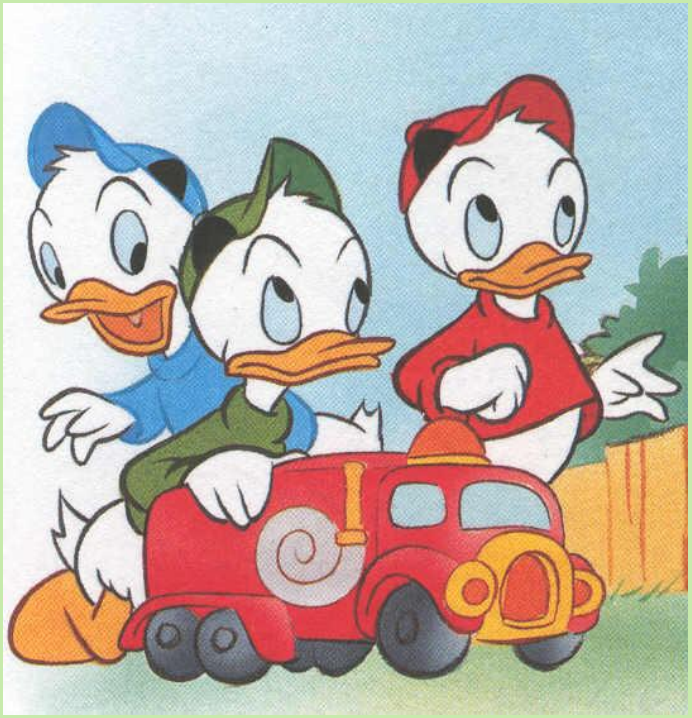

РЕШЕНИЕ:

3 + 3 = 6 (ут.)

Ответ: 6 утят.

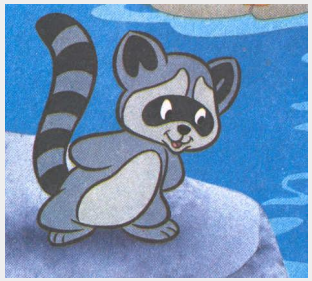

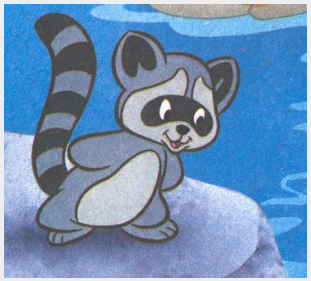

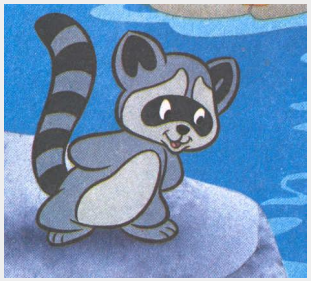

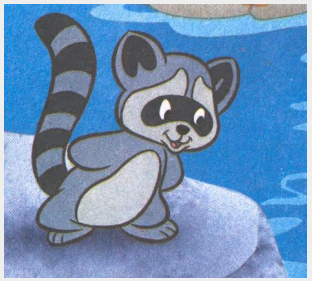

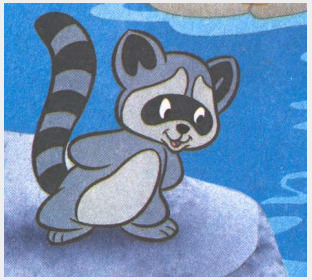

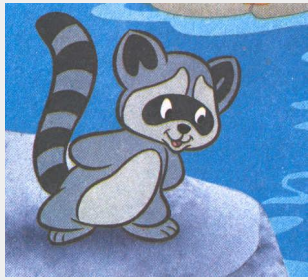

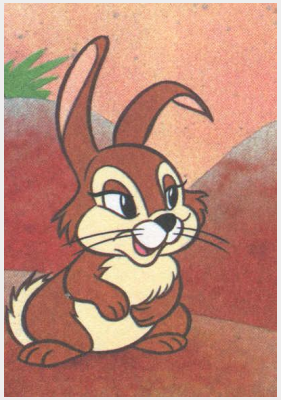

На поляне сидело 6 енотов, а зайцев – на 2 меньше. Сколько зайцев сидело на поляне?

- ?

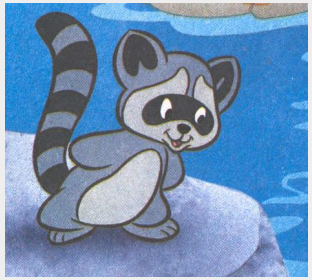
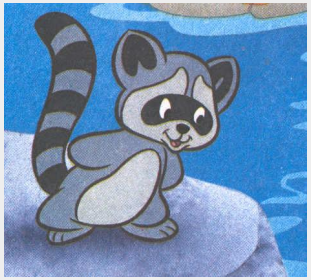
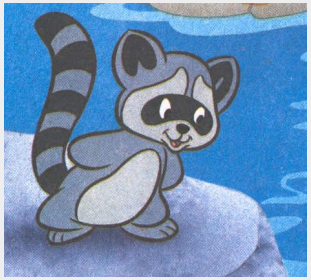
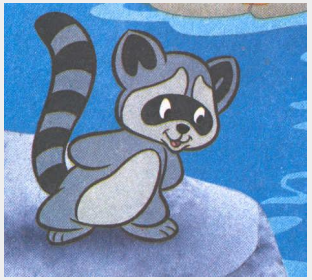
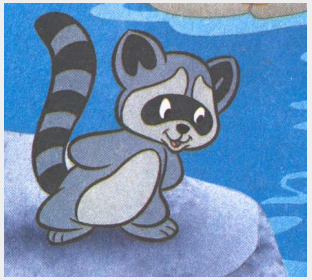
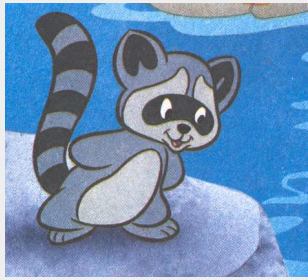

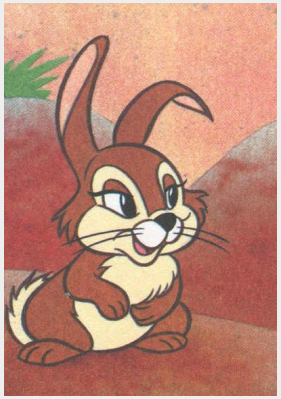
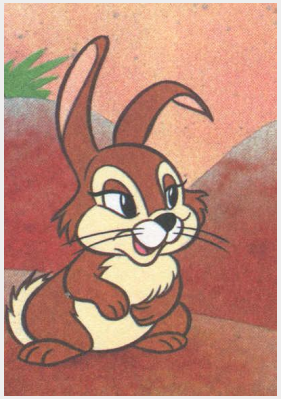
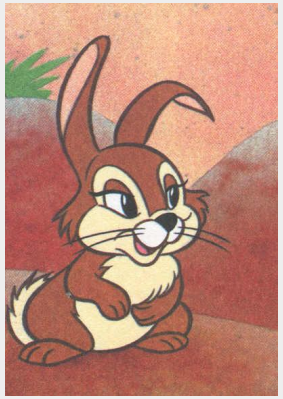
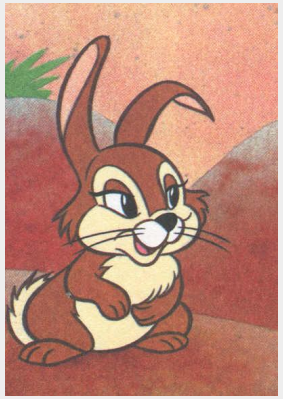
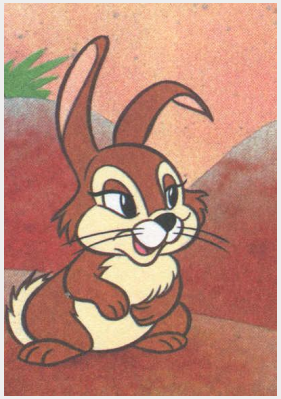
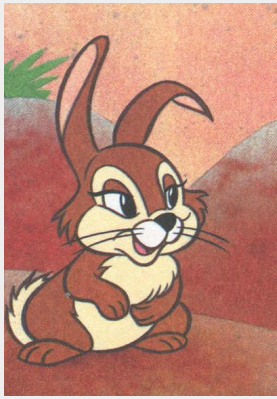

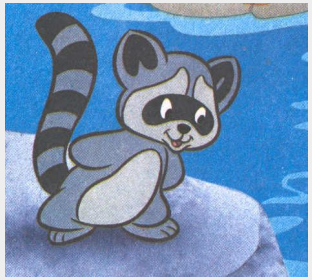
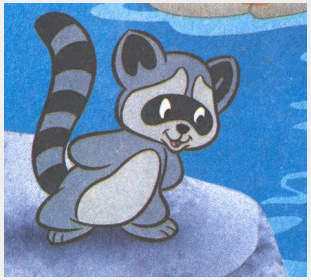
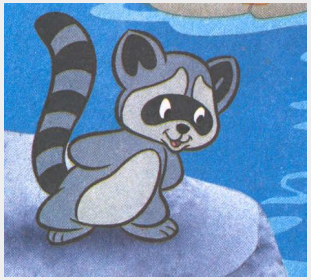
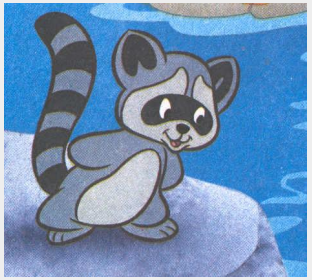
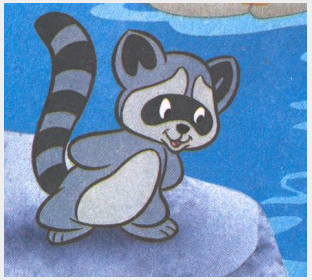
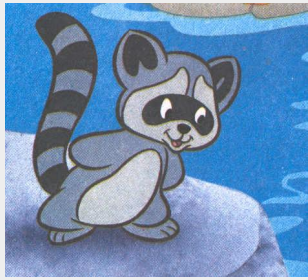

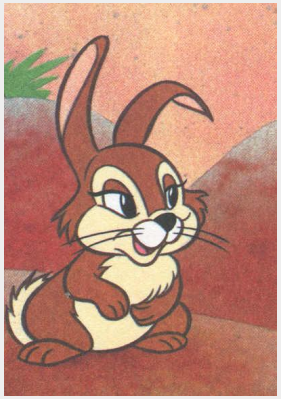
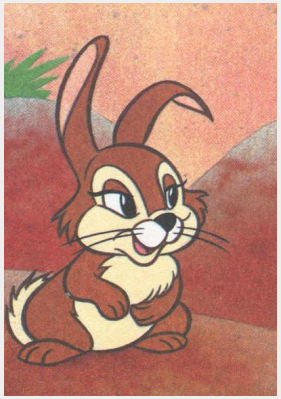
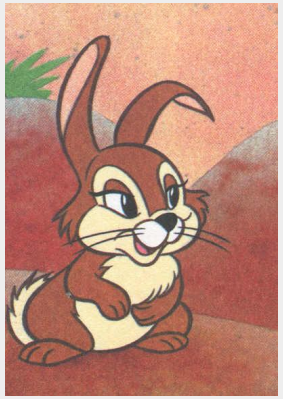
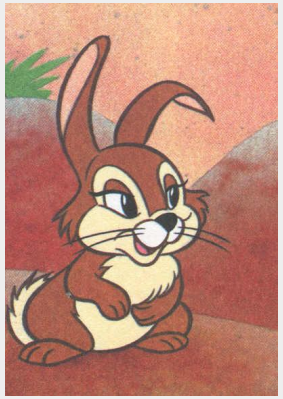

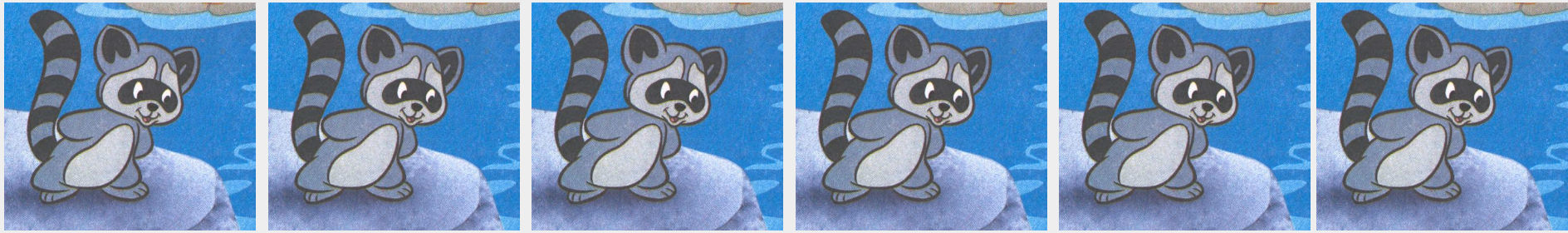

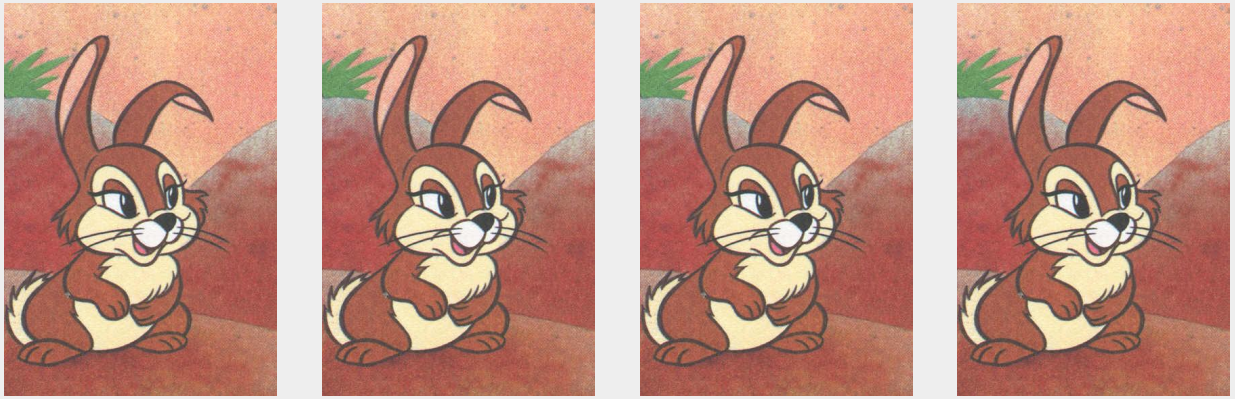

$6 - 2 = 4$ (з.)

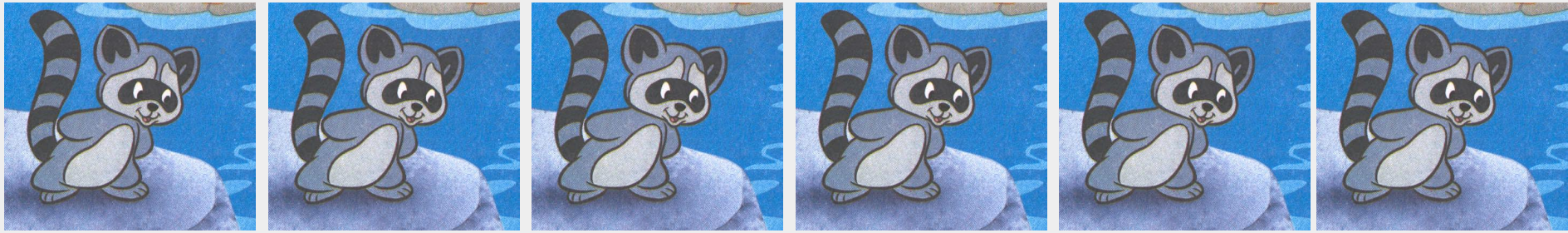

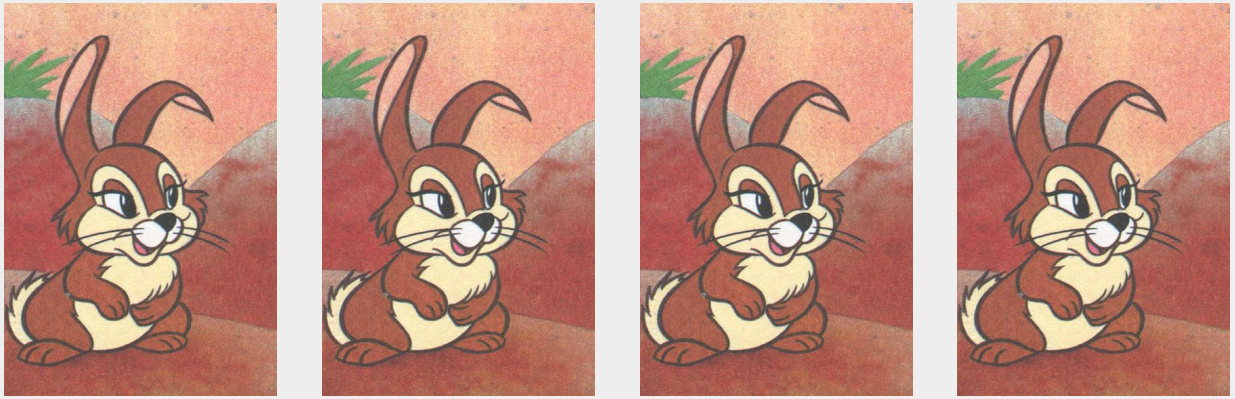

6 – 2 = 4 (з.)

Ответ: 4 з.

Чему мы научились сегодня на уроке?