Решение задач по теме «Многогранники»

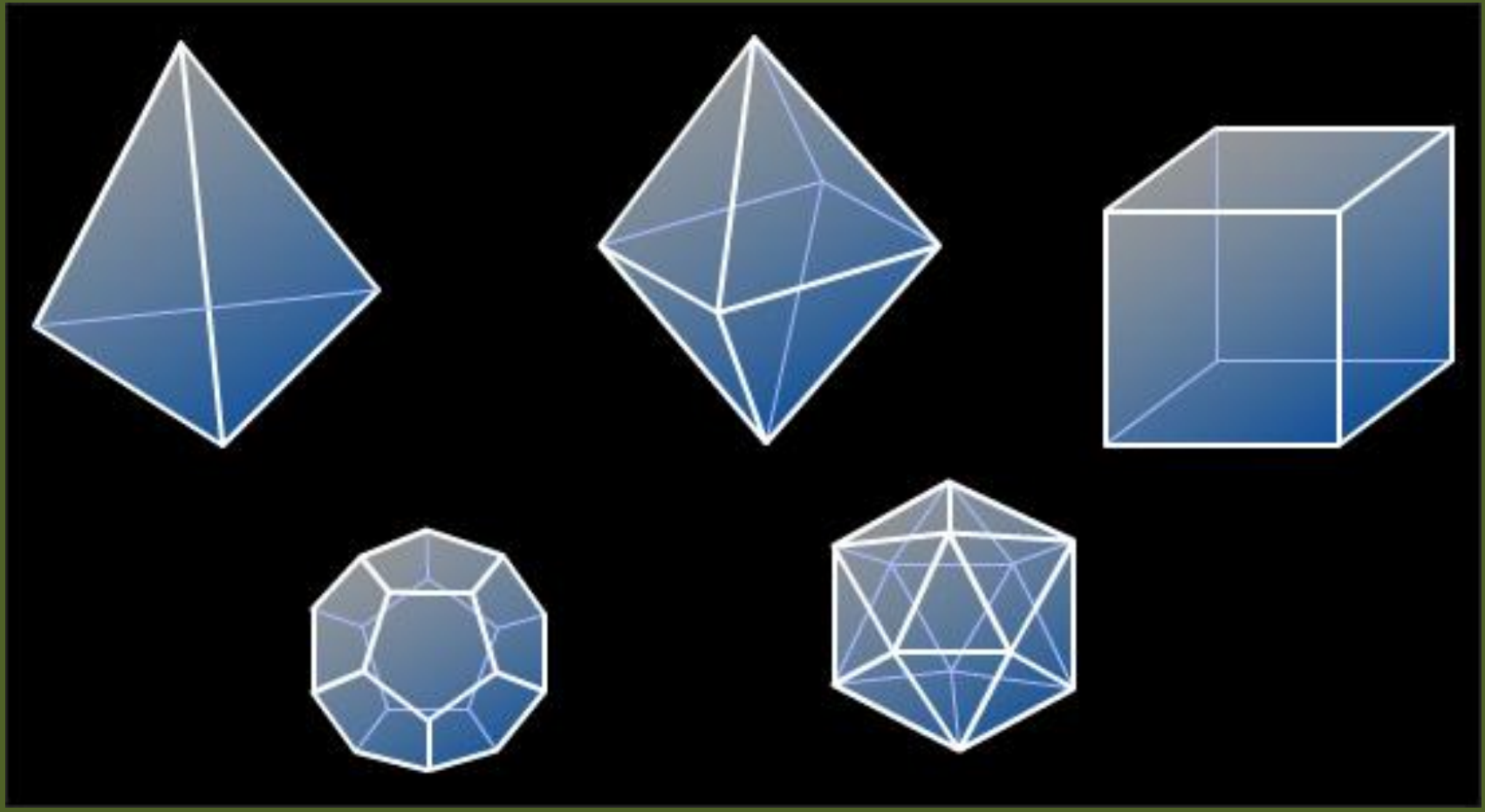

- Повторить теоретический материал по теме «Многогранники».
- Применять знания при решении задач.

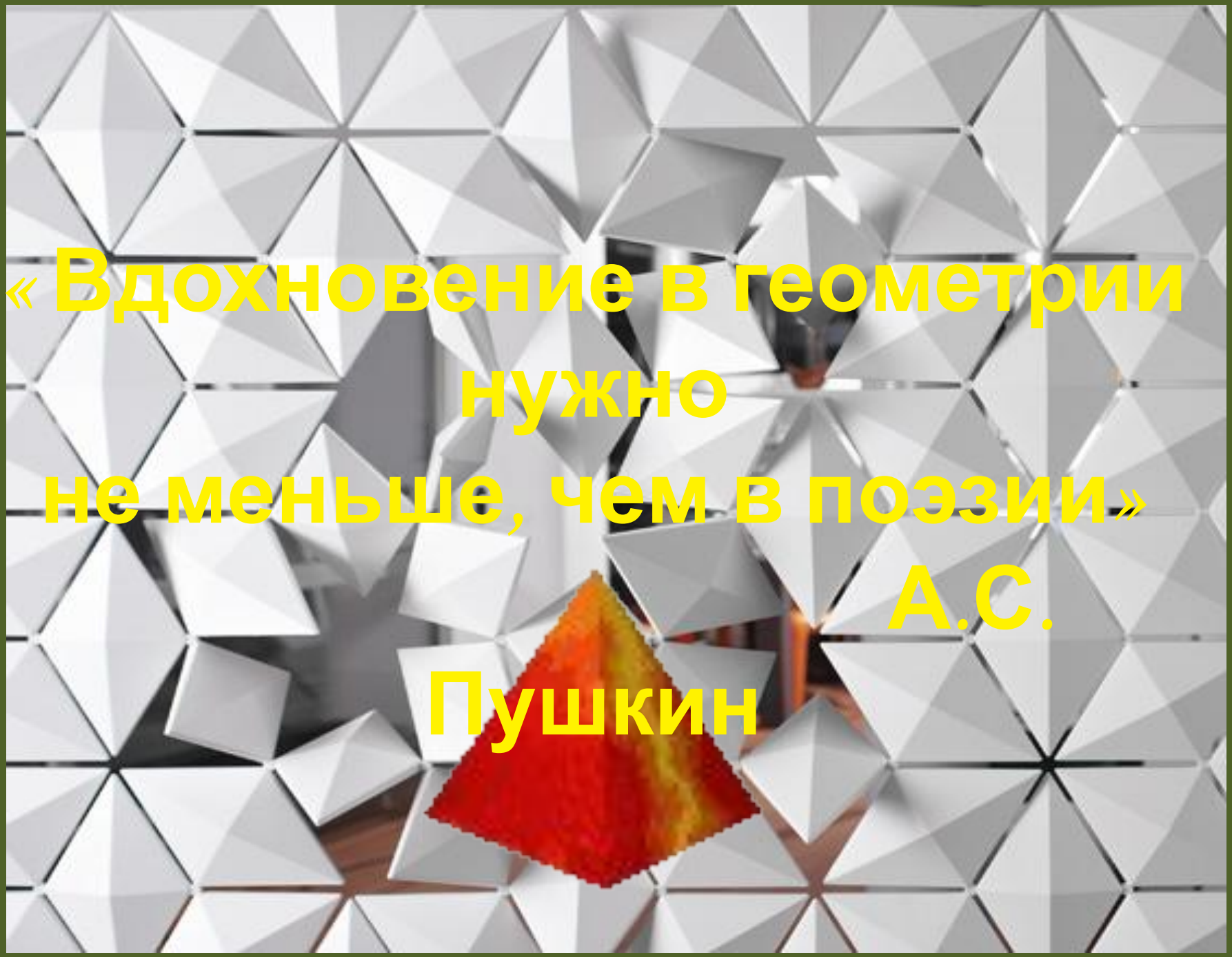

« Вдохновение в геометрии нужно
не меньше, чем в поэзии»
А.С. Пушкин

Формулы

1) Призма

$S_{полн} =$

2) Прямая (правильная) призма

$S_{бок} =$

3) Пирамида

$S_{полн} =$

4) Правильная пирамида

$S_{бок} =$

5) 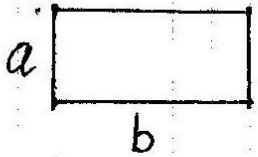

$S =$

6) 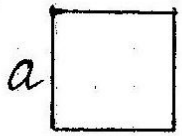

$S =$

7) 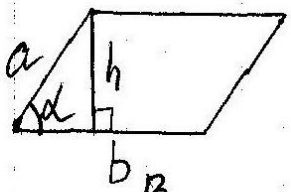

$S =$

$S =$

8) 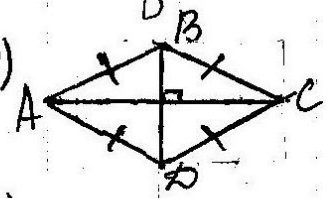

$S =$

9) 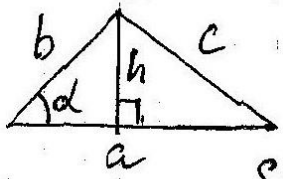

$S =$

$S =$

$S =$

10) 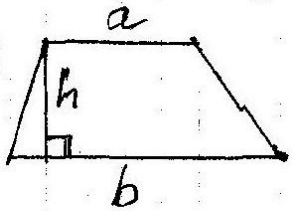

$S =$

11) 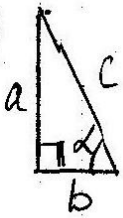

$S =$

$\sin\alpha =$ $\cos\alpha =$

$tg\,\alpha =$

12) 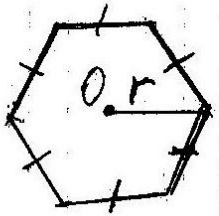

$S =$

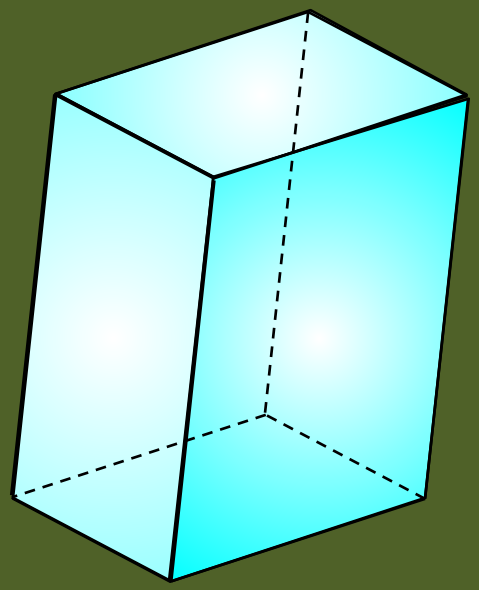

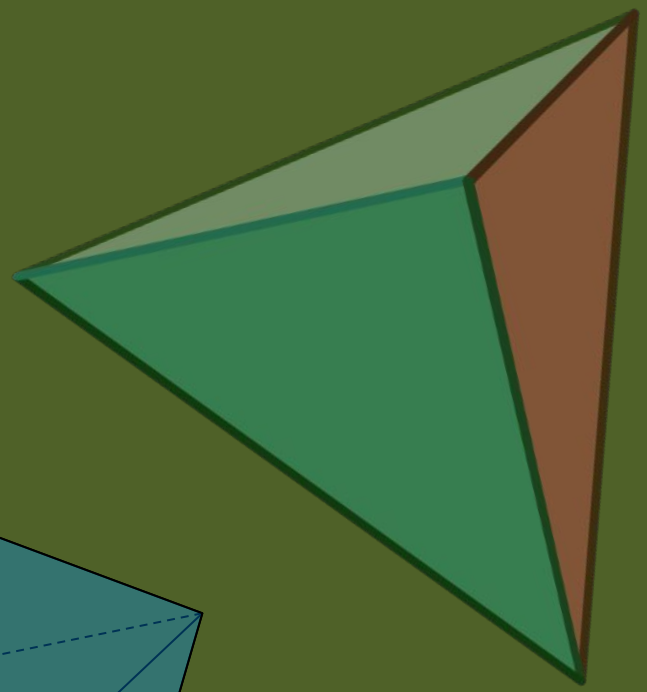

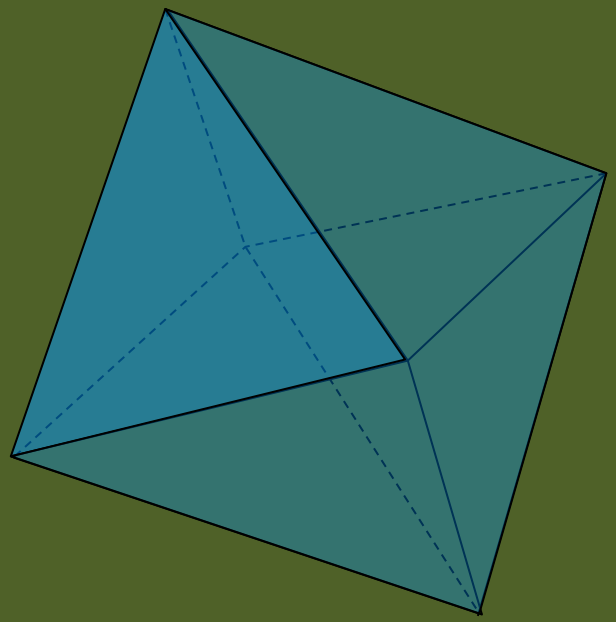

Что называют многогранником?

Какие многогранники называются выпуклыми?

1

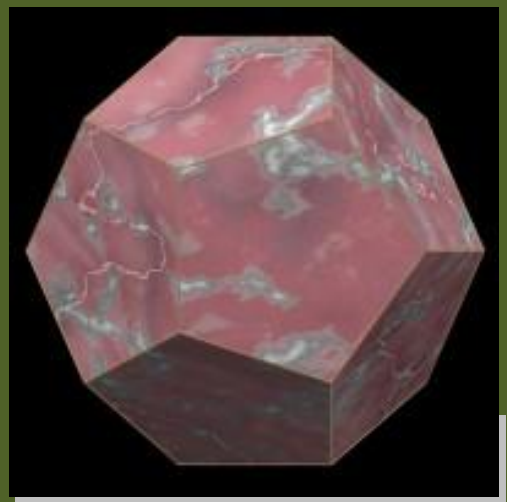

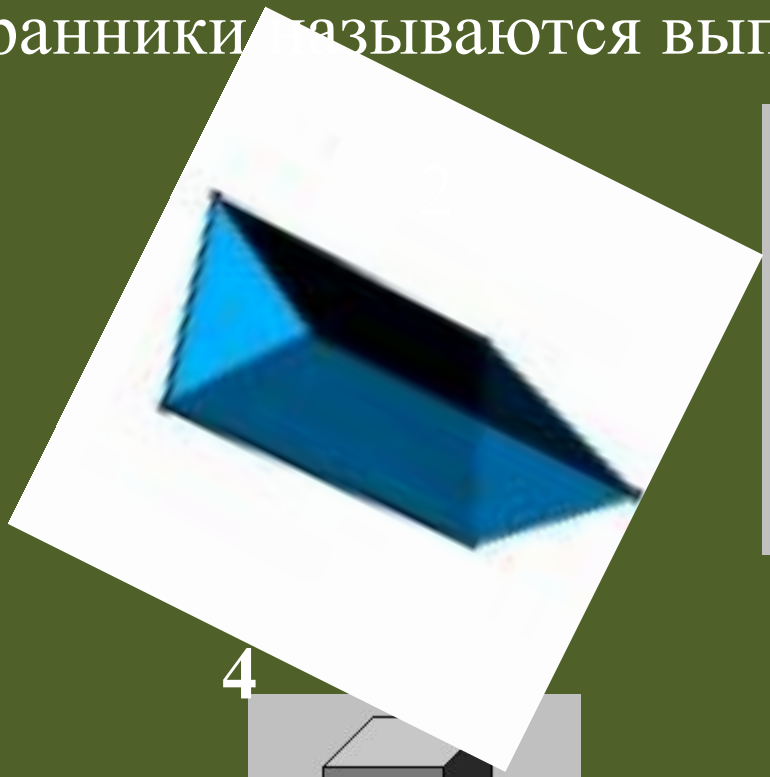

3

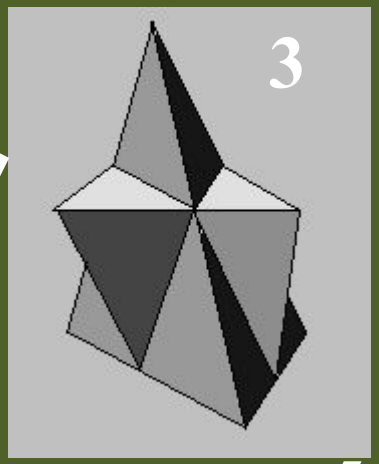

5

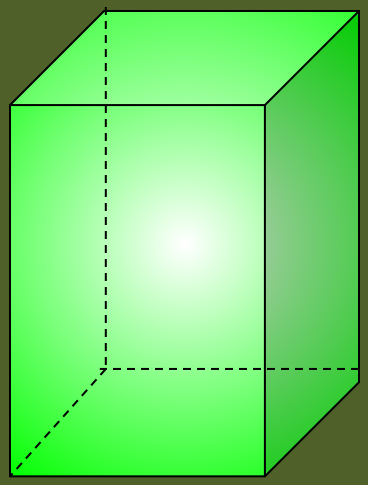

4

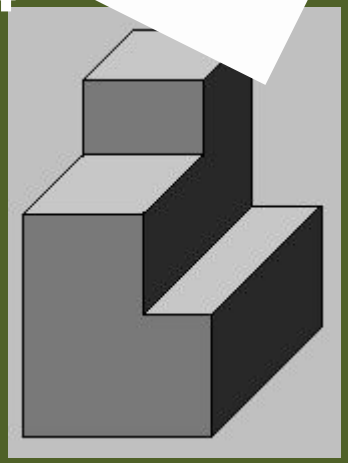

6

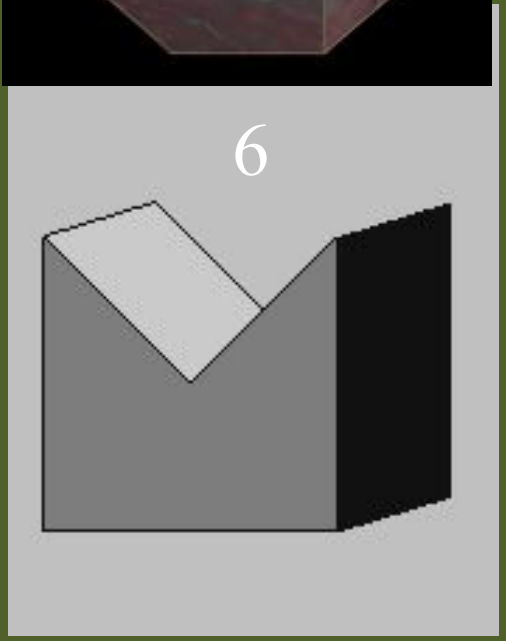

ПРИЗМА

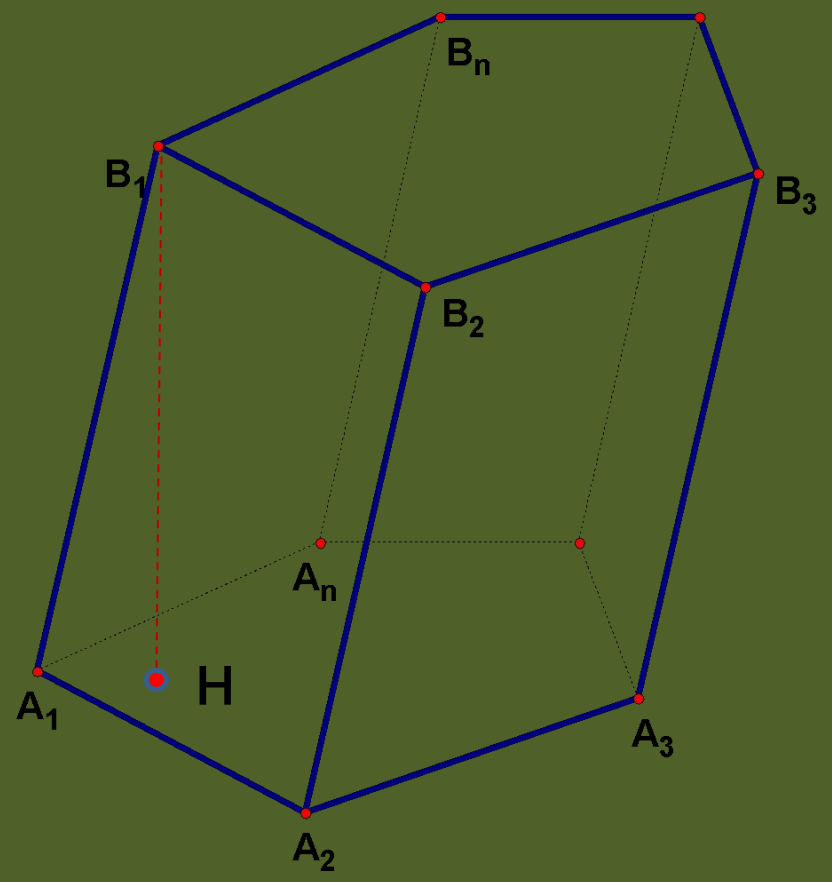

- Многогранник, составленный из двух равных многоугольников $A_1A_2\ldots A_n$ и $B_1B_2\ldots B_n$, расположенных в параллельных плоскостях, и n параллелограммов.

- основания
- боковые грани
- боковые ребра
- высота
- $S_{бок}$
- $S_{полн}$
- виды призм

$$S_{полн} = S_{бок} + 2S_{осн}$$

Прямая и правильная призмы

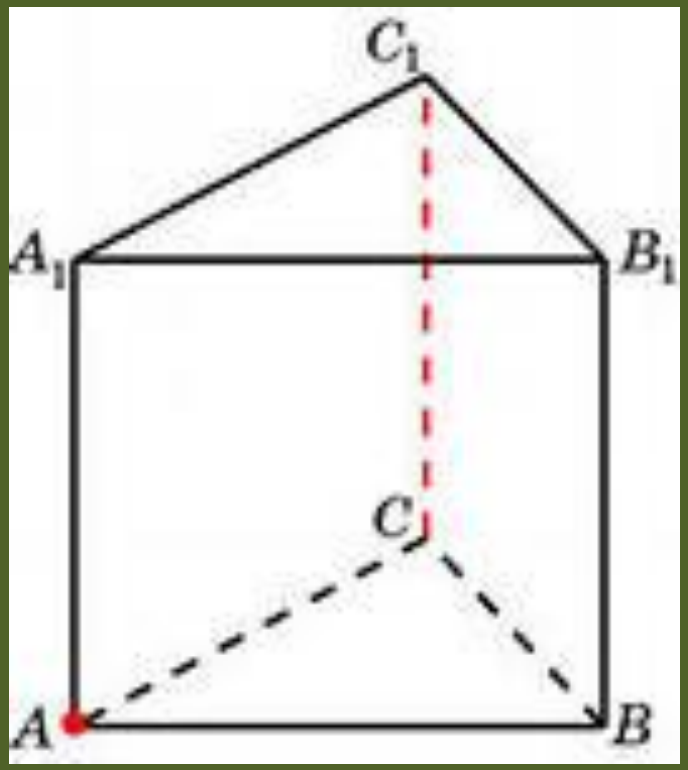

- основания
- боковые грани
- боковые ребра
- высота
- $S_{бок}$

$S_{бок} = P_{осн} h$

Правильные призмы

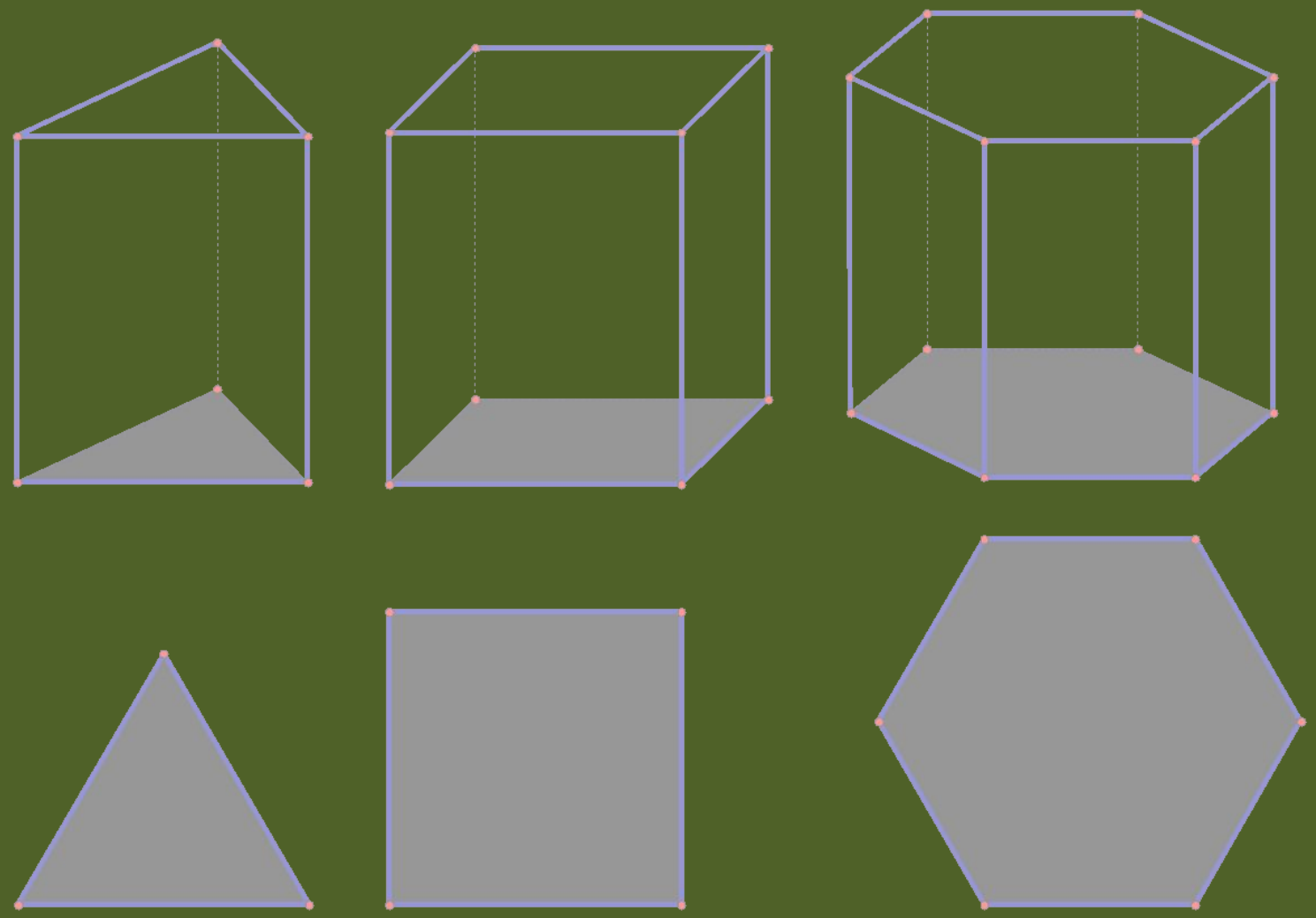

ПИРАМИДА

- Многогранник, составленный из n-угольника $A_1A_2\ldots A_n$ и n треугольников.

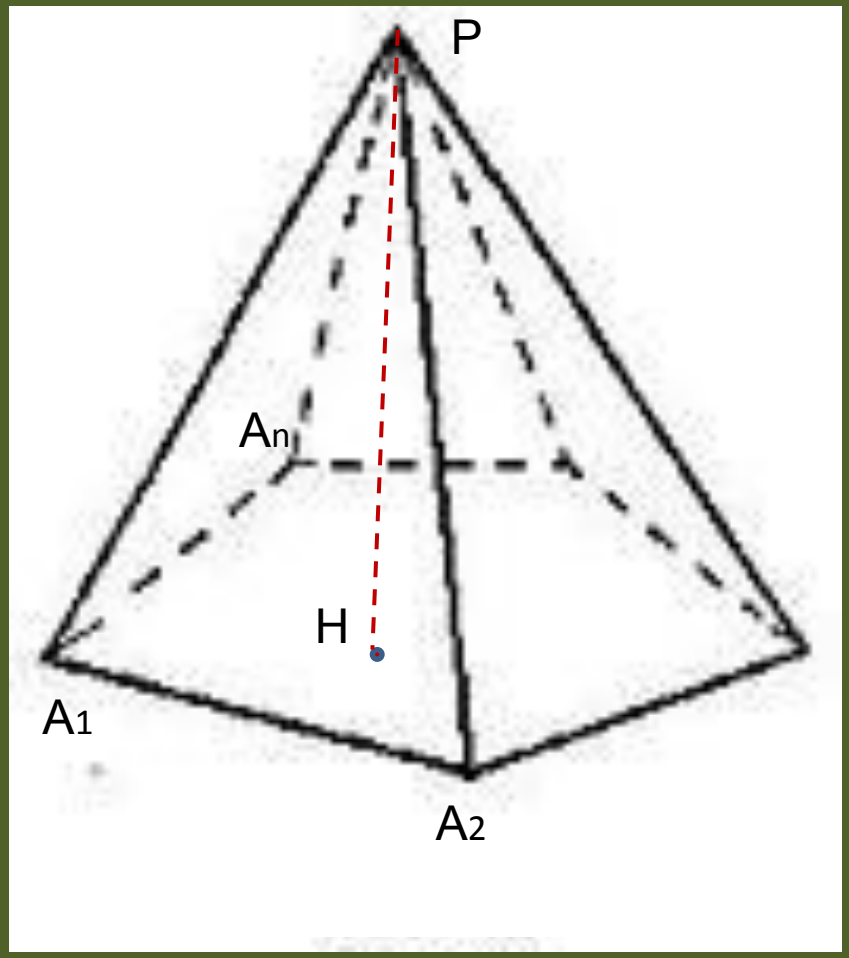

- основание
- боковые грани
- вершина
- боковые ребра
- высота
- $S_{бок} = S_{бок} + S_{осн}$
- $S_{полн}$
- виды пирамид

Правильная пирамида

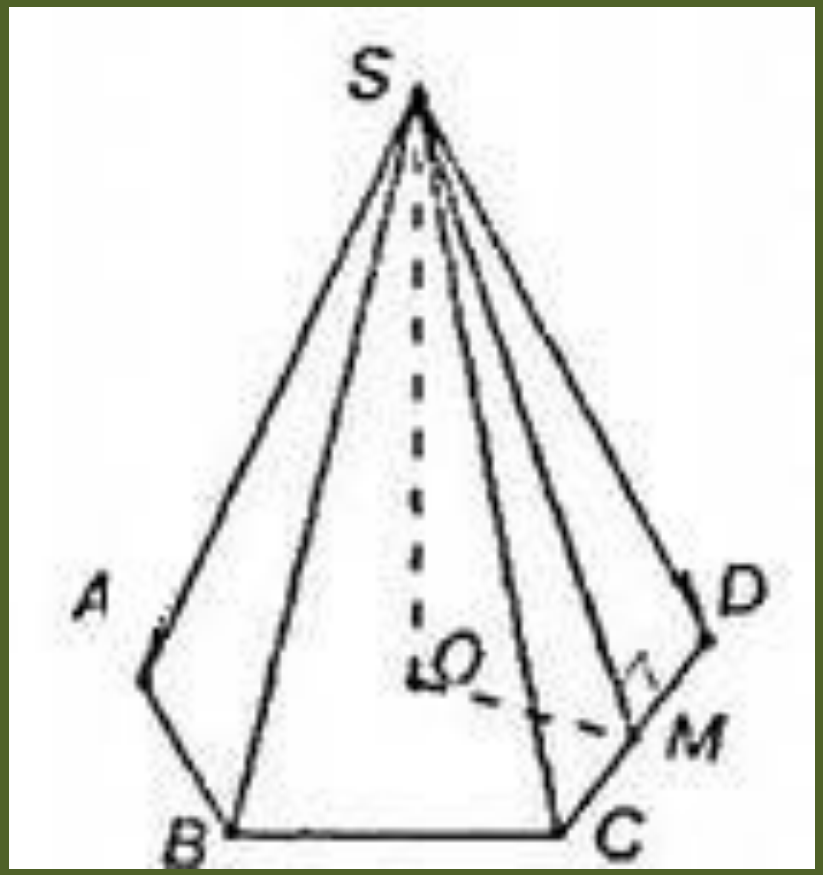

- основание
- боковые грани
- боковые ребра
- высота
- апофема
- $S_{бок} = \frac{1}{2} P_{осн} d$

- Призма, в основании которой лежит параллелограмм.

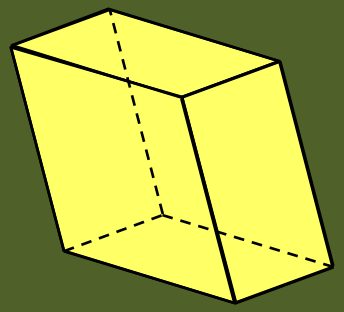

- Прямоугольный параллелепипед, у которого все три измерения равны.

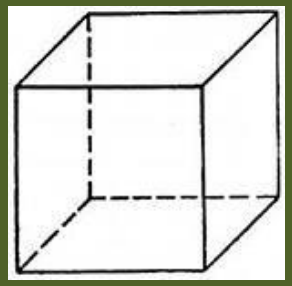

a

$S_{полн} = 6a^2$

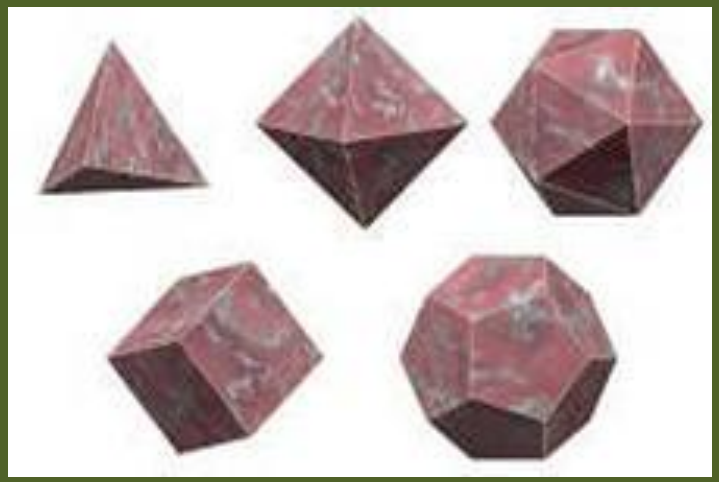

- Платоновы тела

Проверка формул

1) Призма

$S_{полн} = S_{бок} + 2S_{осн}$

2) Прямая (правильная) призма

$S_{бок} = P_{осн} h$

3) Пирамида

$S_{полн} = S_{бок} + S_{осн}$

4) Правильная пирамида

$S_{бок} = \frac{1}{2} P_{осн} d$

5)

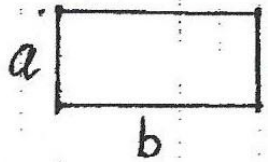

$S = ab$

6)

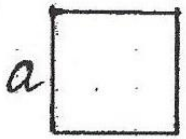

$S = a^2$

12)

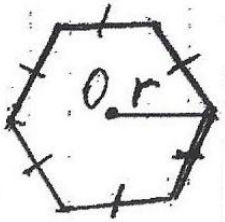

$S = \frac{1}{2} Pr$

7)

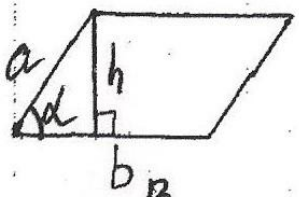

$S = bh$

$S = ab \sin\alpha$

8)

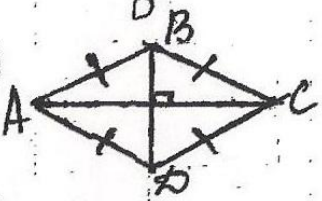

$S = \frac{1}{2} AC \cdot BD$

9)

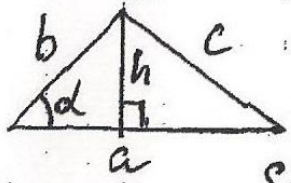

$S = \frac{1}{2} ah$

$S = \frac{1}{2} ab \sin\alpha$

$S = \sqrt{p(p-a)(p-b)(p-c)}$

10)

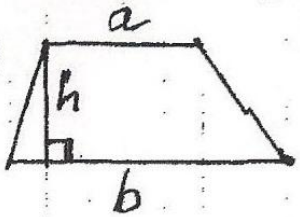

$S = \frac{a+b}{2} \cdot h$

11)

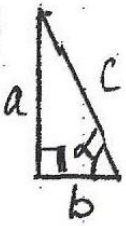

$S = \frac{1}{2} ab$

$\sin\alpha = \frac{a}{c}$ $\cos\alpha = \frac{b}{c}$

$tg\alpha = \frac{a}{b}$

Тест

1

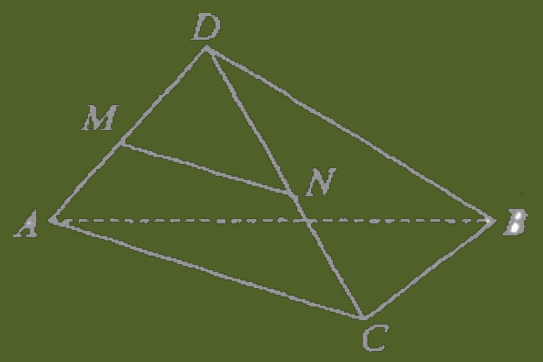

. Если точки *M* и *N* - середины рёбер *AD* и *DC* тетраэдра *DACB,* то неверным является утверждение:

- прямые *MN* и *AC* – параллельные
- прямые *MN* и *DC* – пересекающиеся
- прямые *MN* и *AD* – скрещивающиеся
- прямые *MN* и *DB* – скрещивающиеся

2. Из данных утверждений верным является:

- если прямые не имеют общих точек, то они параллельны
- если прямые параллельны, то они не имеют общих точек
- если две прямые параллельны одной и той же плоскости, то они -параллельны
- если две прямые перпендикулярны одной и той же прямой, то они – параллельны

3.

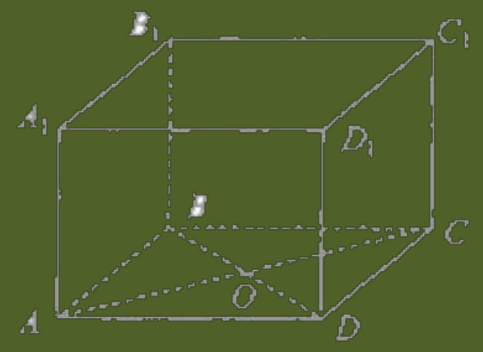

$ABCDA_1D_1C_1D_1$ - куб, *O* - точка пересечения диагоналей грани *ABCD*. Линейным углом двугранного угла $BACB_1$ является

- B_1BO
- B_1OB
- B_1OA
- угол не обозначен

4.

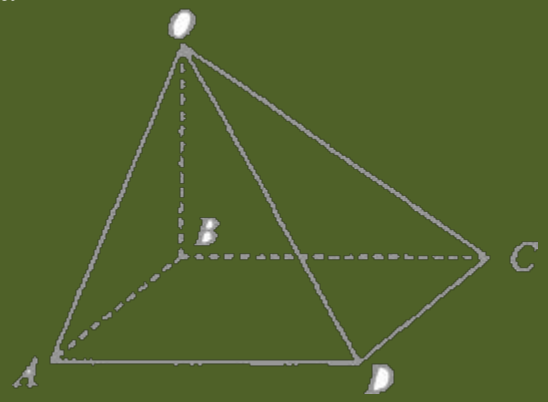

ABCD - прямоугольник. Отрезок BO перпендикулярен плоскости ABC. Расстояние от точки O до прямой DC равно длине отрезка

- OB
- OD
- OC
- BC

Уровень 1

Задача 1

Прямая призма

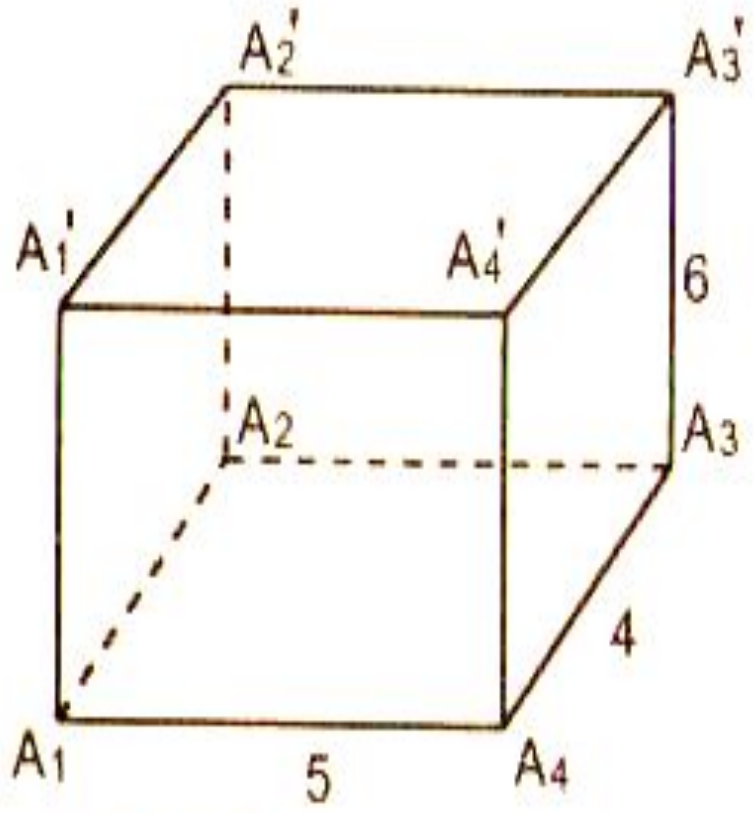

Дано: $A_1A_2A_3A_4$ – прямоугольник.

Найти: 1) $S_{бок}$; 2) $S_{полн}$.

Уровень 1

Задача 2

Правильная пирамида

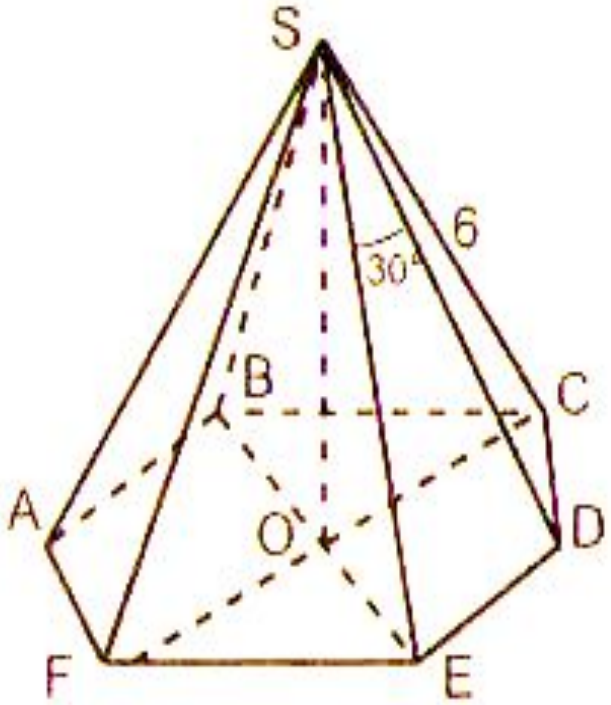

Найти площадь боковой поверхности пирамиды.

Уровень 1

Задача 3

Демоверсия ЕГЭ,2013

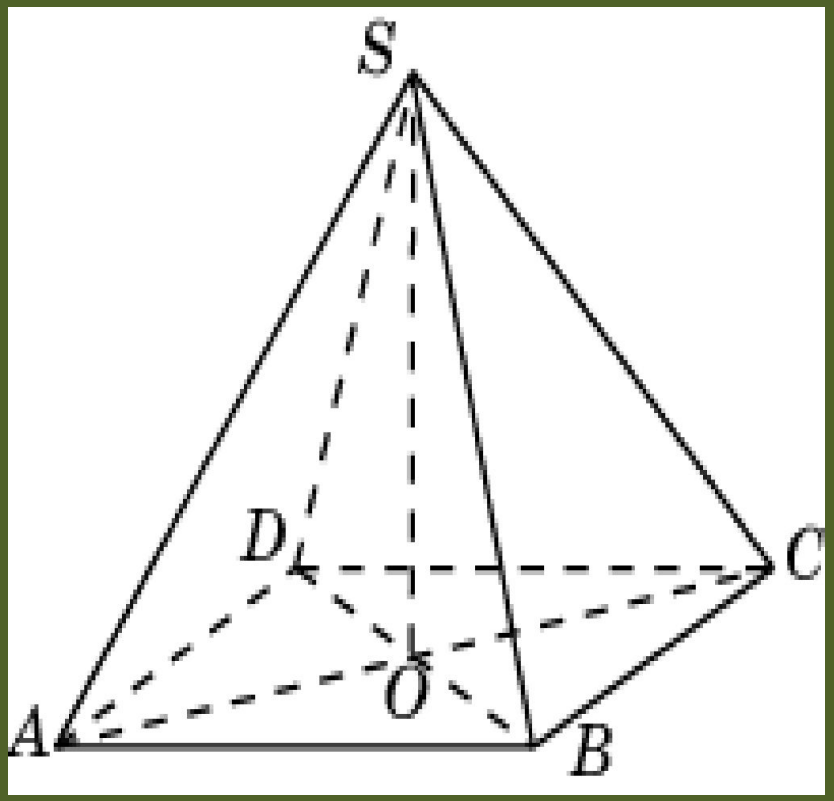

B9. Диагональ AC основания правильной четырёхугольной пирамиды $SABCD$ равна 6. Высота пирамиды SO равна 4. Найдите длину бокового ребра SB .

Уровень 2

Задача 1

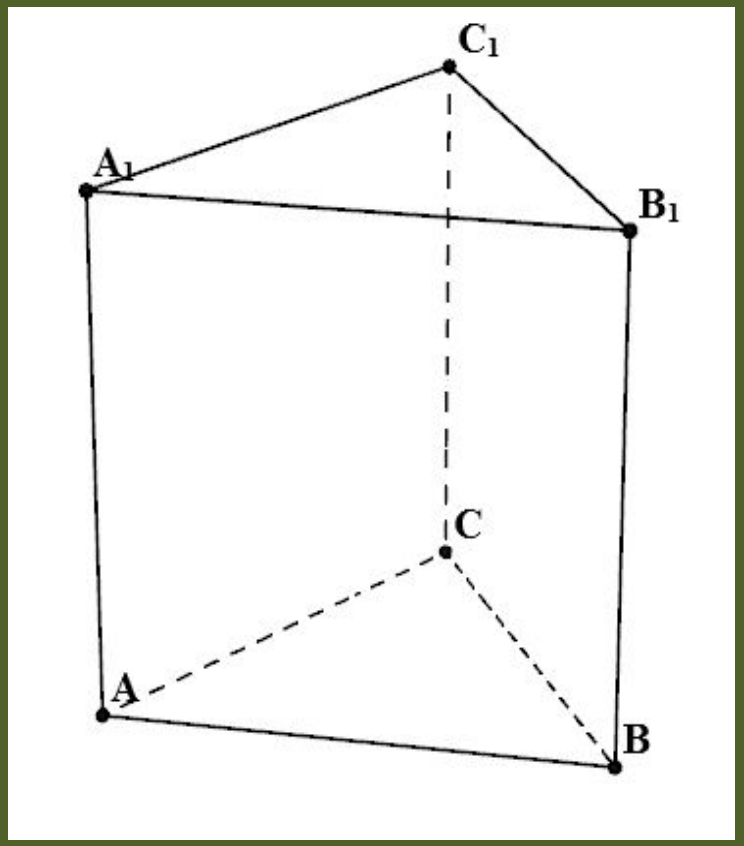

Демоверсия ЕГЭ,2013

C2. Сторона основания правильной треугольной призмы $ABCA_1B_1C_1$ равна 2, а диагональ боковой грани равна $\sqrt{5}$. Найдите угол между плоскостью A_1BC и плоскостью основания призмы.

Уровень 2

Задача 2

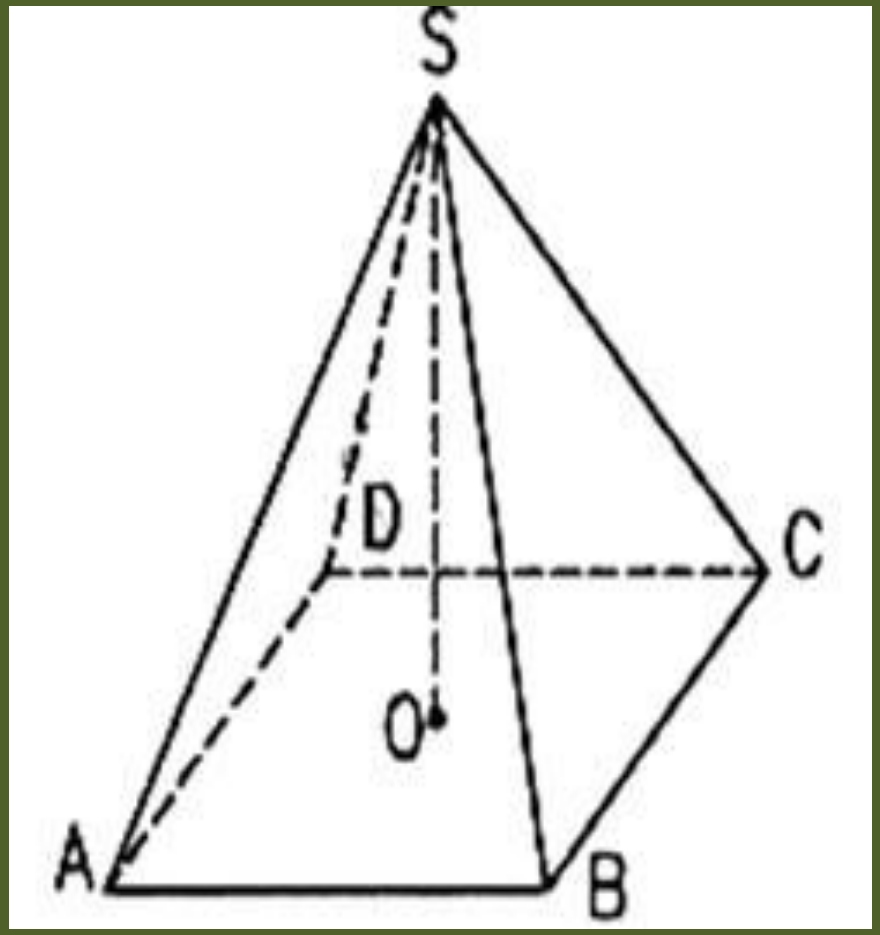

В правильной четырехугольной пирамиде сторона основания равна 6 см, а угол наклона боковой грани к плоскости основания равен 60^0. Найдите боковое ребро пирамиды.

Домашнее задание

- Повторить теорию
- Задачи:

<u>1уровень.</u> Сторона основания правильной треугольной призмы равна 6 см, а диагональ боковой грани 10 см. Найдите площадь боковой и полной поверхности призмы.

<u>2уровень.</u> DABC – пирамида, Δ ABC – правильный, со стороной 6 см. DA ⊥ ABC, двугранный угол DBCA равен 30^0. Найдите площадь боковой поверхности пирамиды.

- Тесты http://geometry.far.ru/var1.php

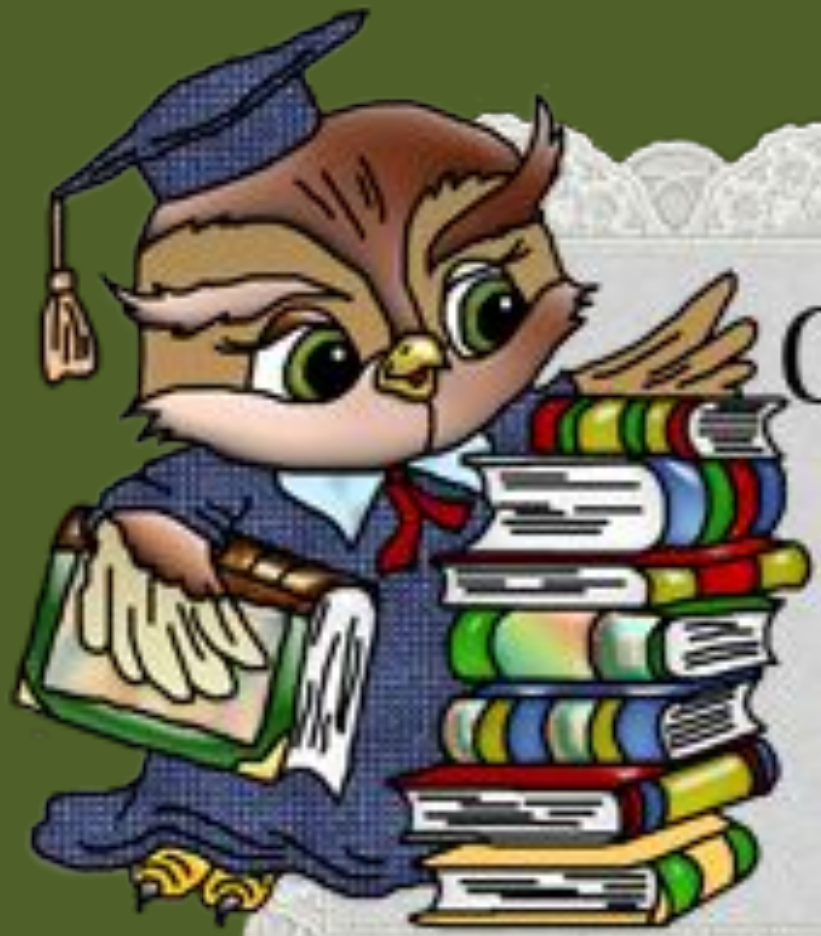

СПАСИБО
ЗА
УРОК!!!