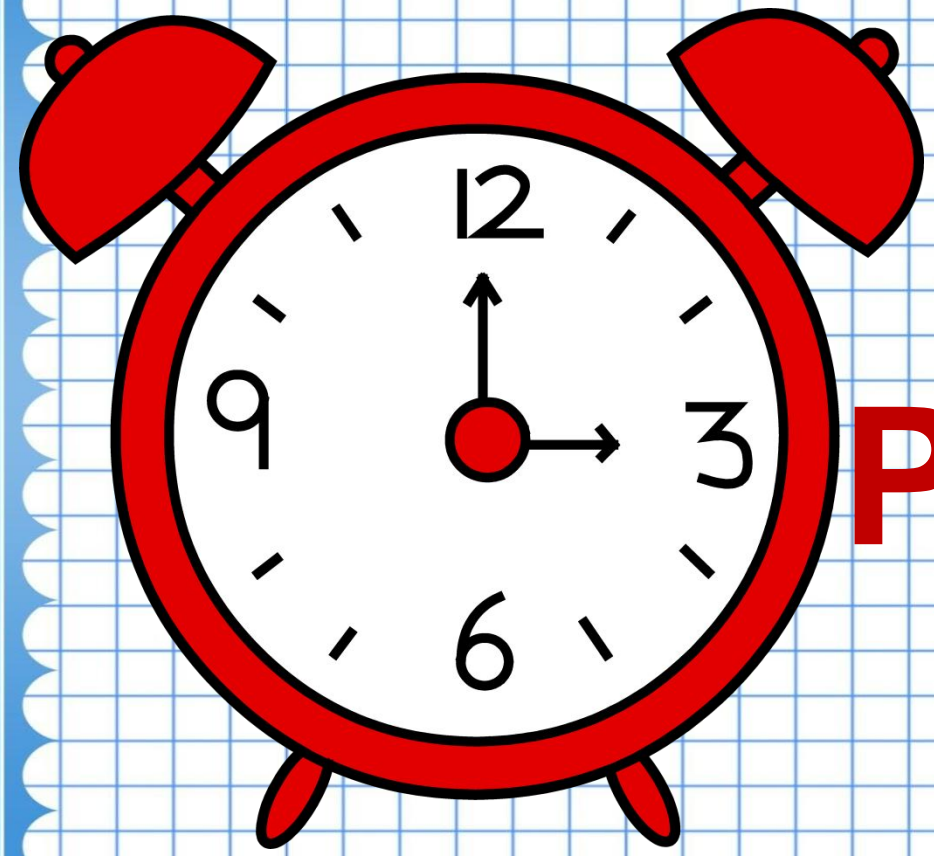

28 сентября

Раньше. Позже.

Послушай!

Послушай!

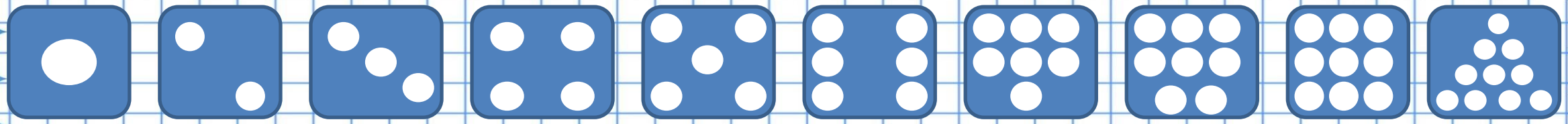

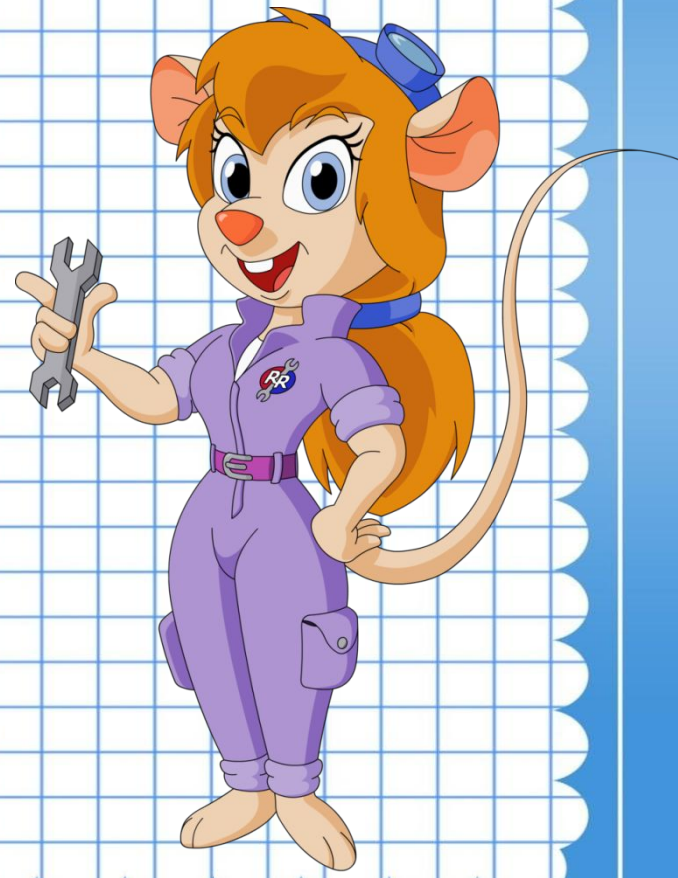

Давайло стоит перед числом 10.

Какое число идет за первым числом?

Назовите соседей числа 2.

Какое число стоит на первом месте?

Какое число за ним?

Какое число стоит между числами 3 и 5?

Игра «Потерялось число»

1 3 5 7 9

...

2...4...6...8...10.

Сначала послушай!

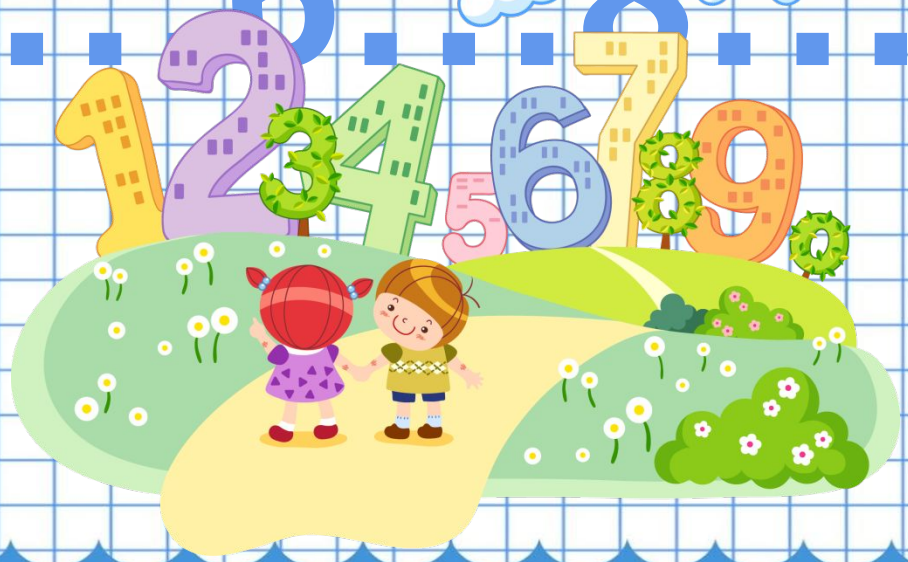

К + З =

З + Ф.. =

Ф – З К

Ф – К = З

...

Сначала послушай!

Заполни мешочки

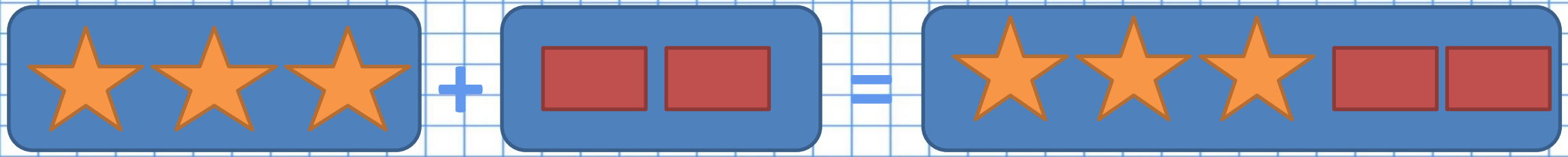

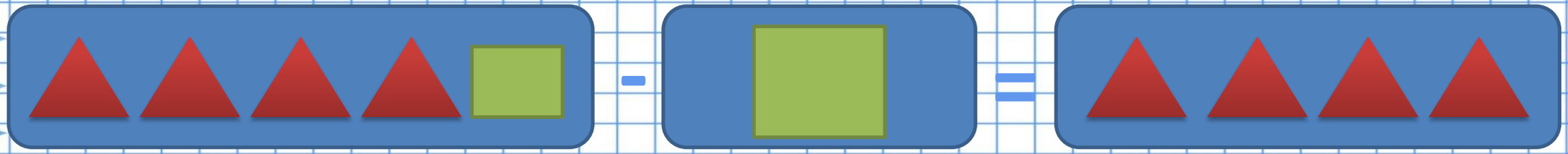

Сначала послушай!

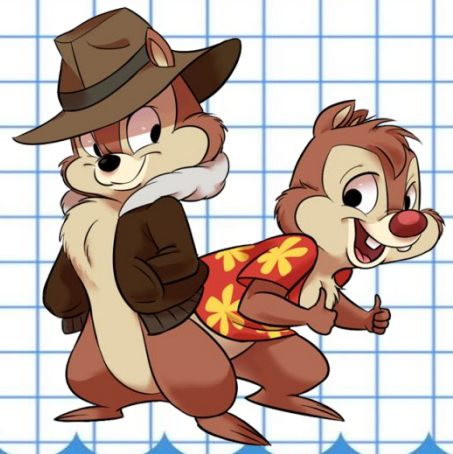

1

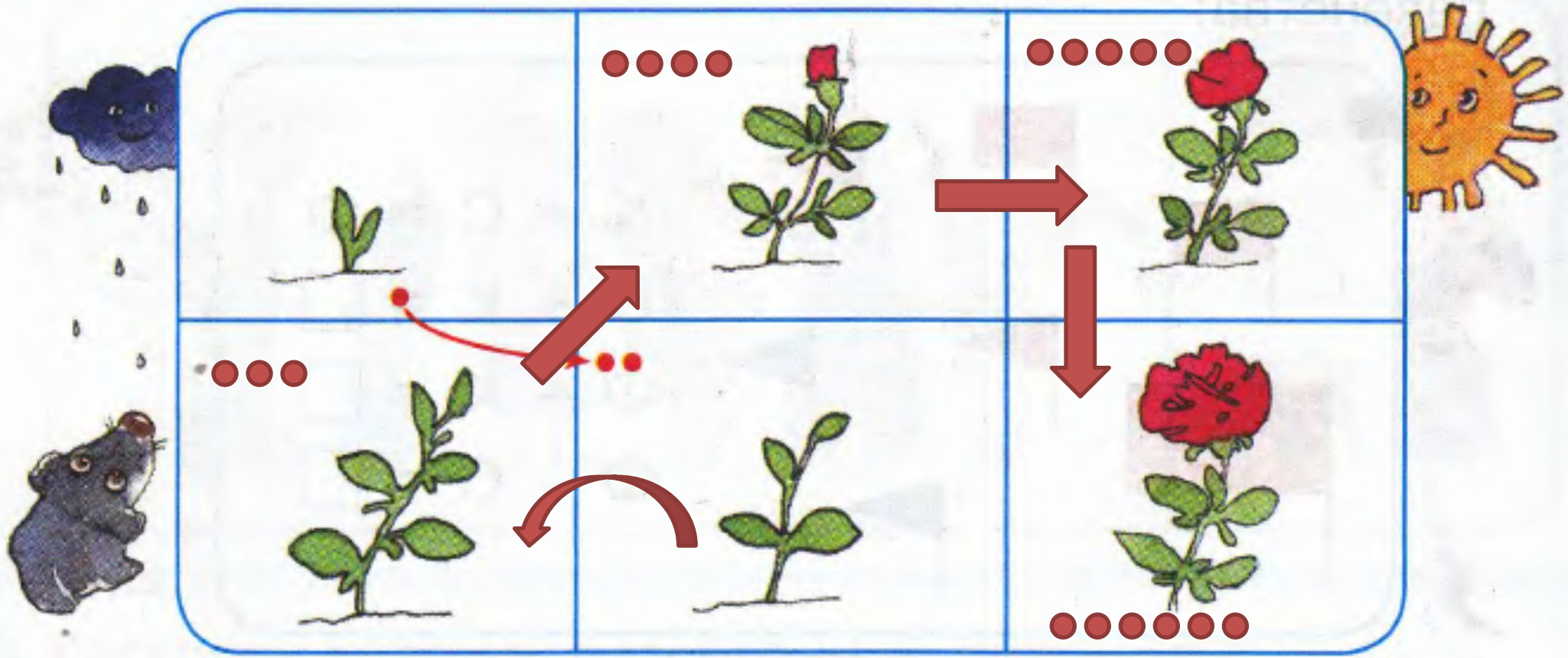

Что было раньше, а что позже?

Сначала послушай!

2 Расскажи, как всё было:

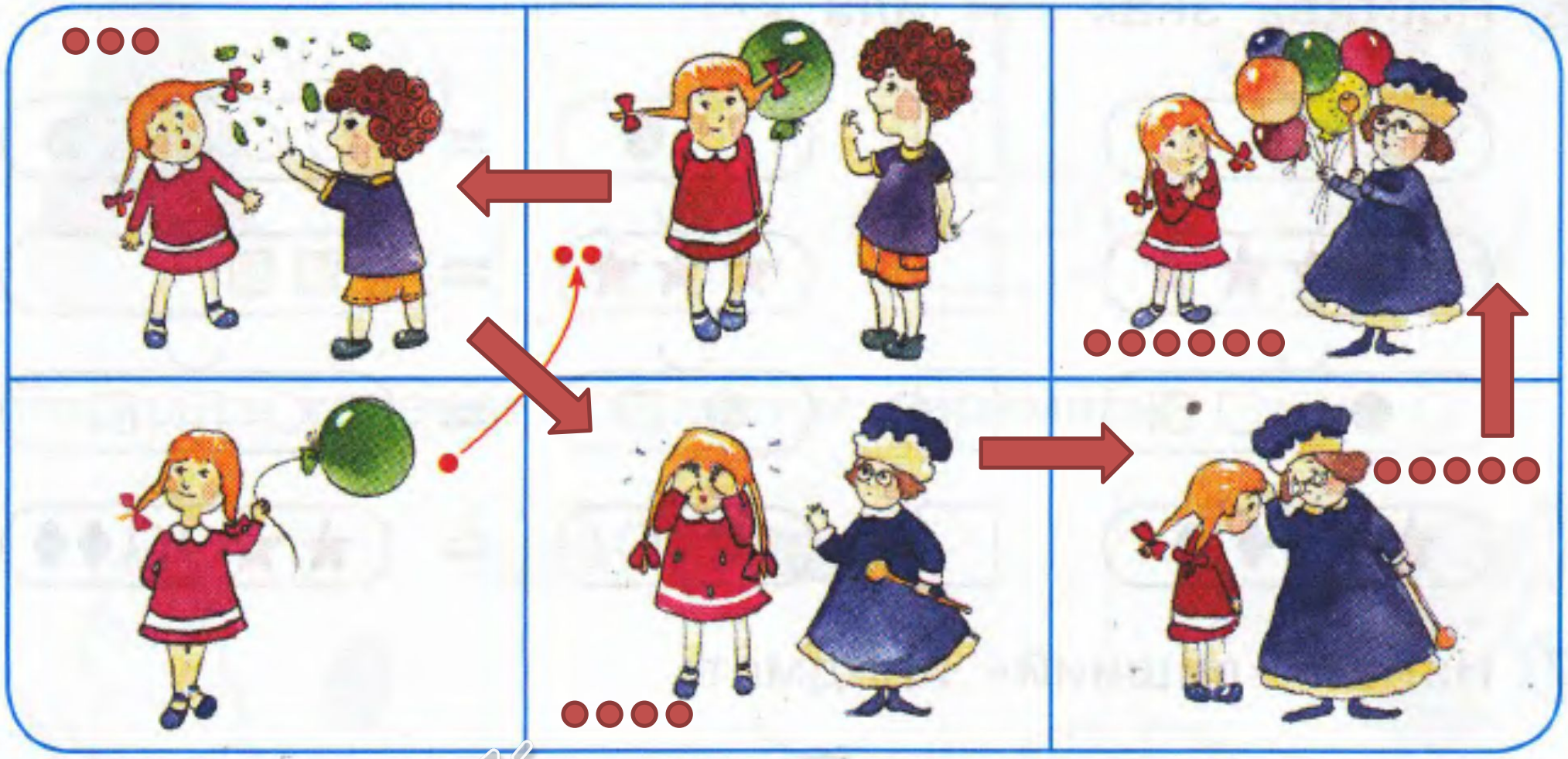

Сначала послушай!

3 Положи фигуры в пустые мешки:

а) 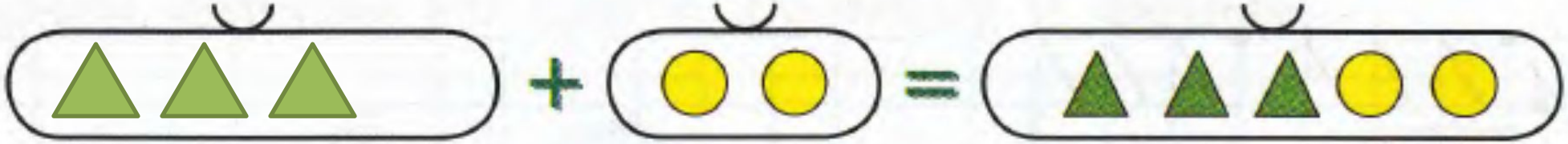

б) 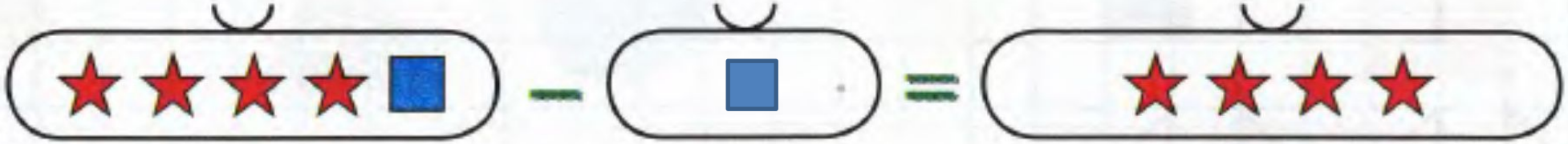

Сначала послушай!

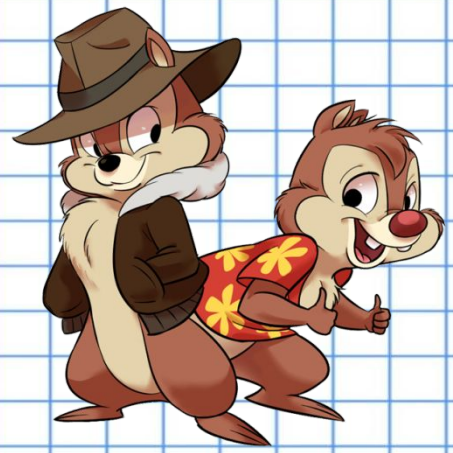

4

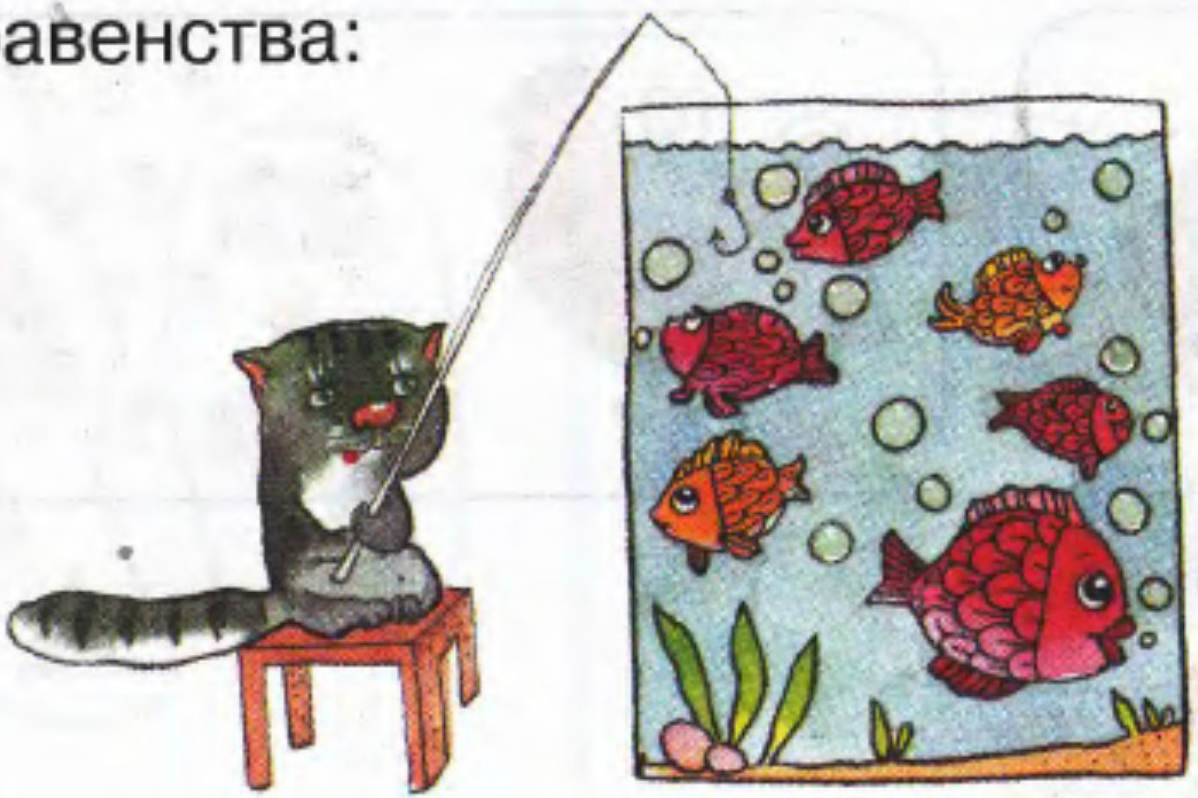

Разбей рыбок на группы по размеру и составь равенства:

Б + М = Р

М + Б = Р

Р – Б = М

Р – М = Б

На какие ещё группы можно разбить этих рыбок?

Сначала послушай!

5

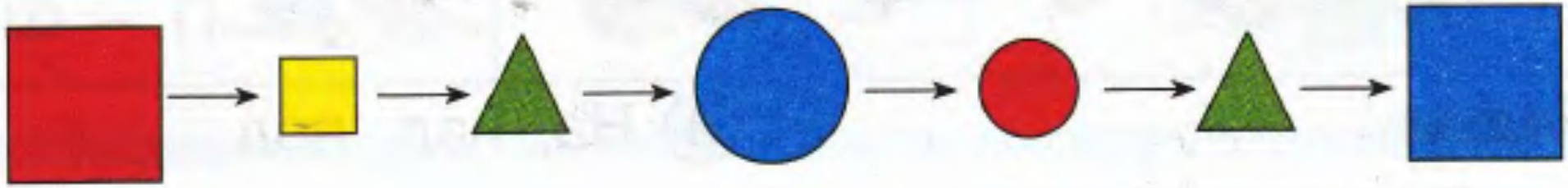

Что изменилось?

6

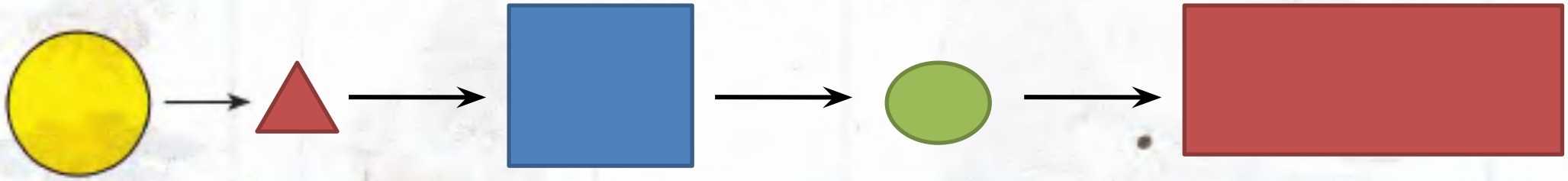

Измени цвет, форму и размер:

Сначала послушай!

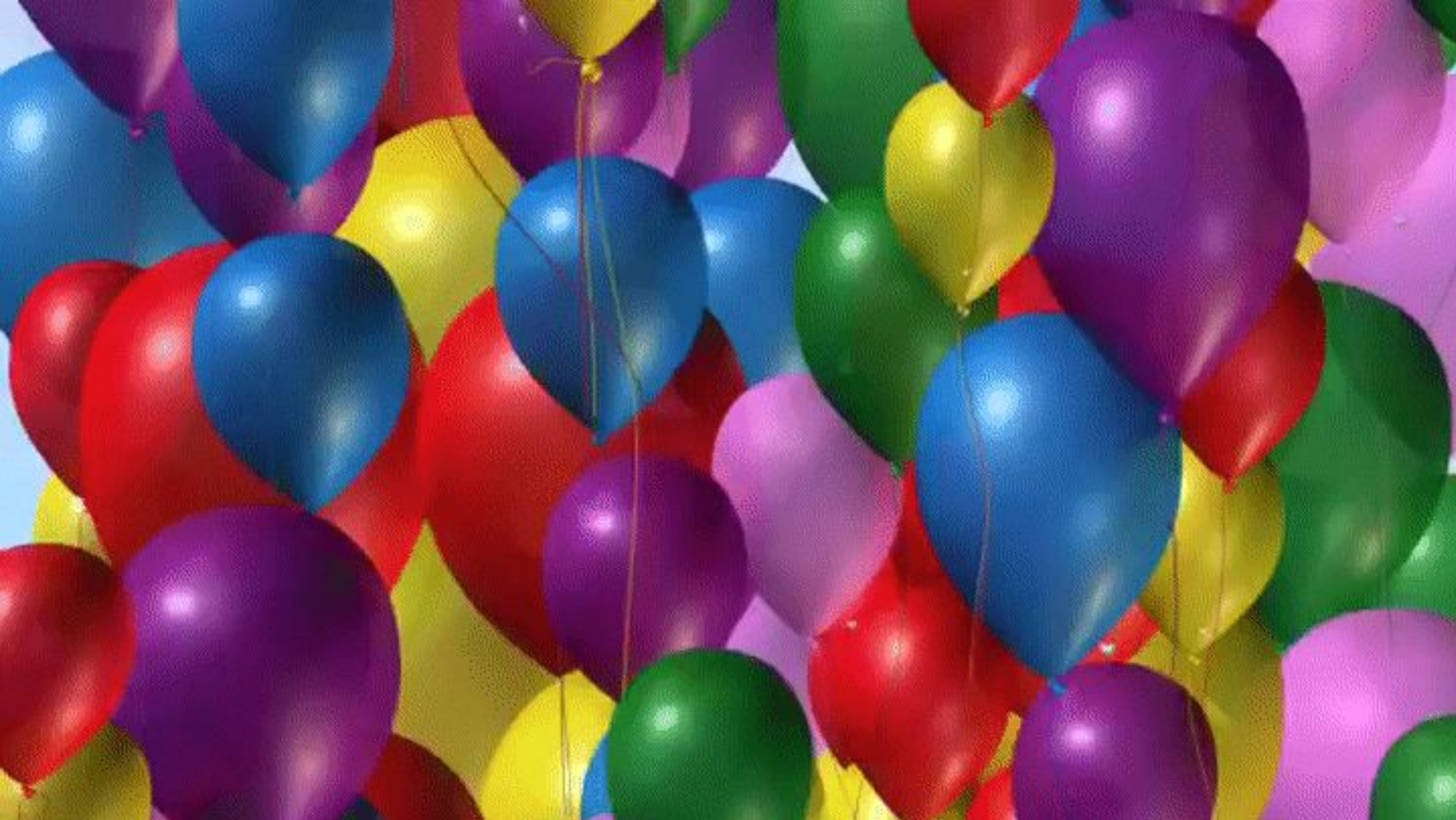

Послушай задание и выполни его самостоятельно.