ГОЛОВОЛОМКА

ОТ БАЯСТАНА

Сможете решить?

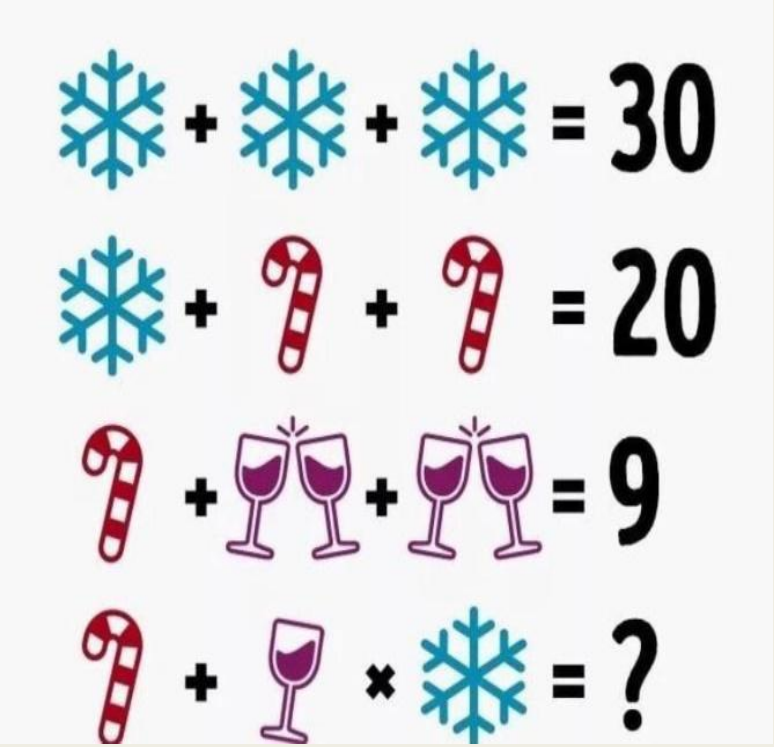

1) 80

2) 25

3) 30

4) 20

Кто умрет первым, если “E” столкнет камень

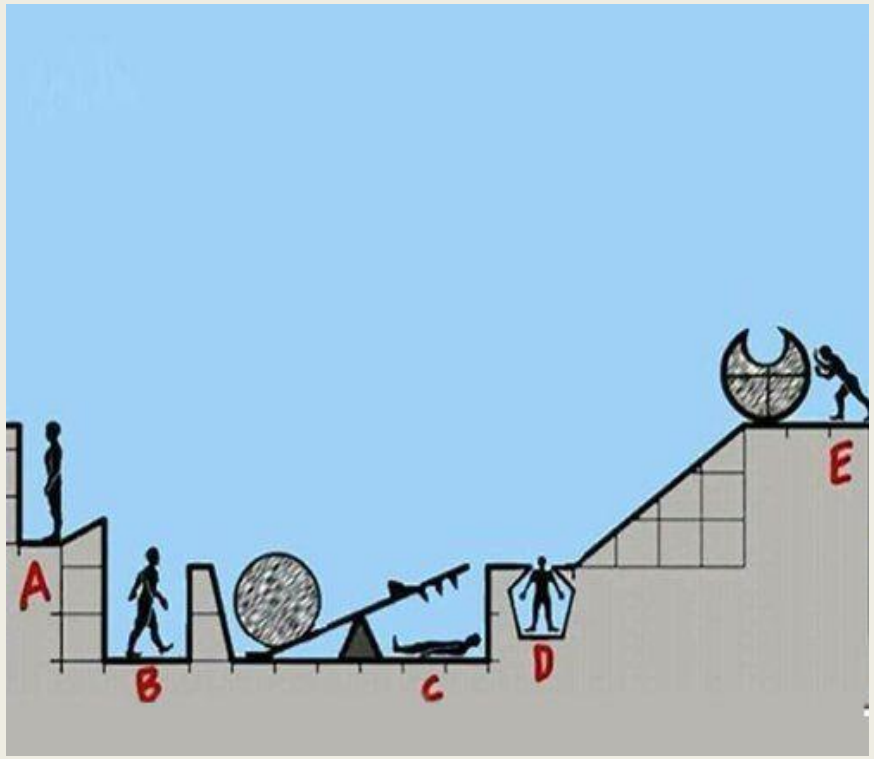

1) A

2) D

3) C

4) Никто

Какая емкость заполнится быстрее?

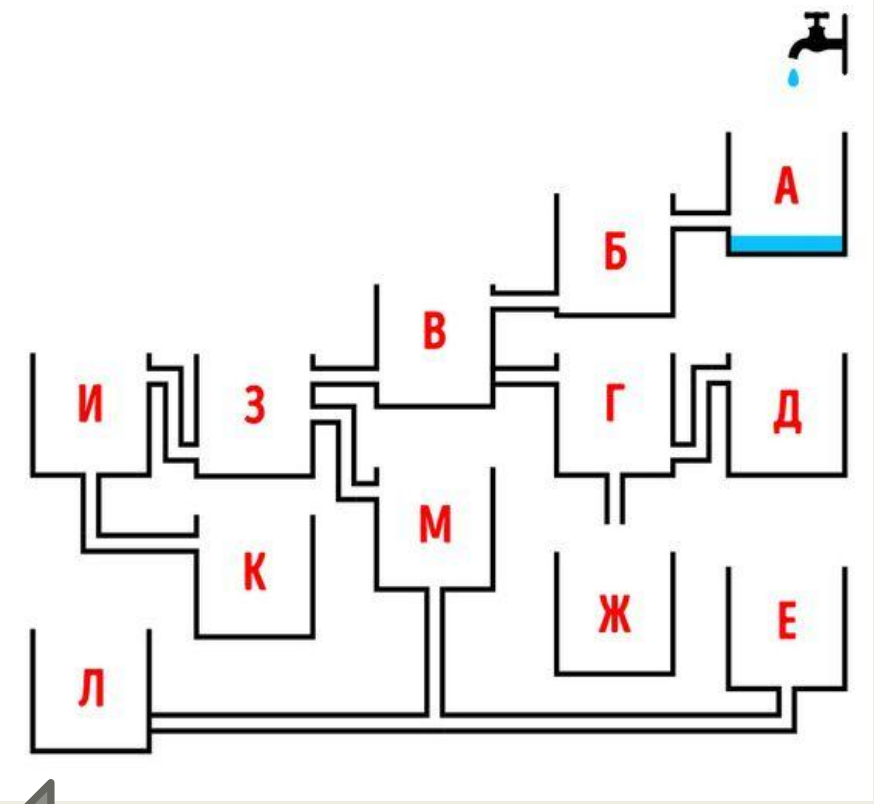

1) А

2) Е

3) Л

4) Ж

Молодец

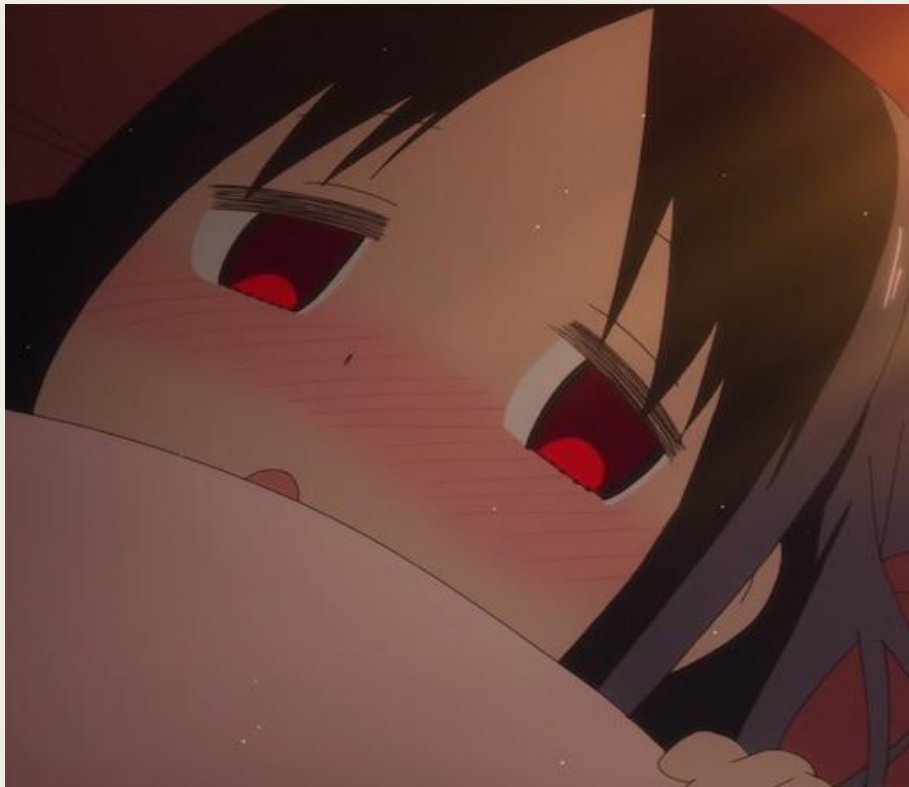

ты ответил Правильно!

НАЗАД

А? что? Это неправильно, перепроверь себя

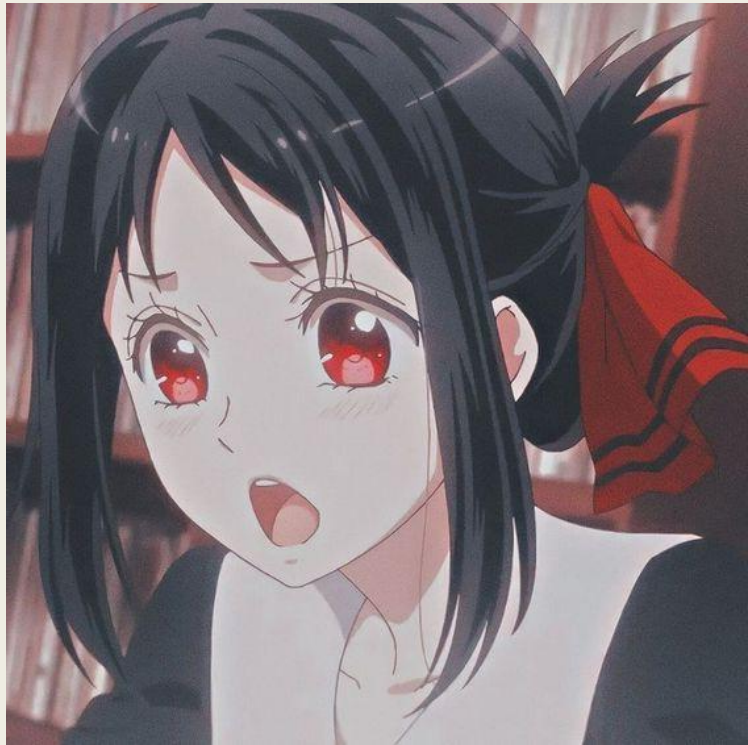

НАЗАД

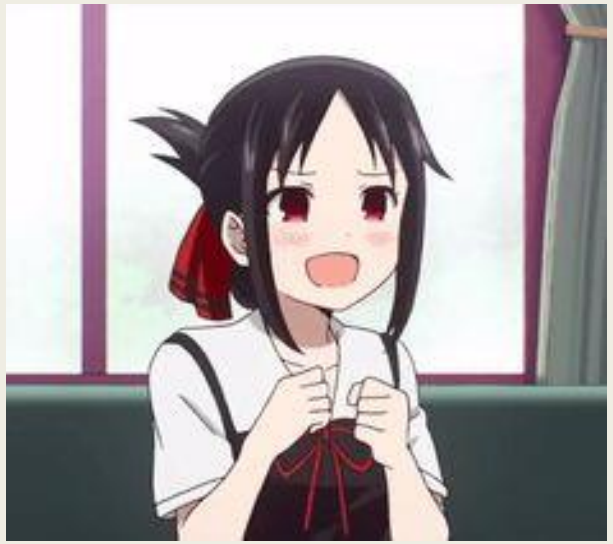

Спасибо за то что прошли мою головоломку!