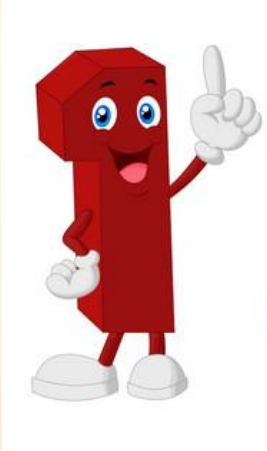

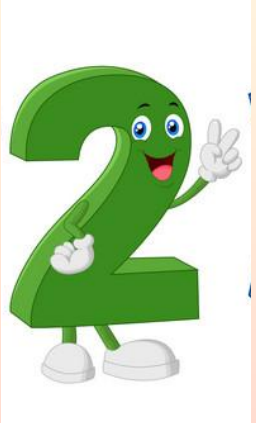

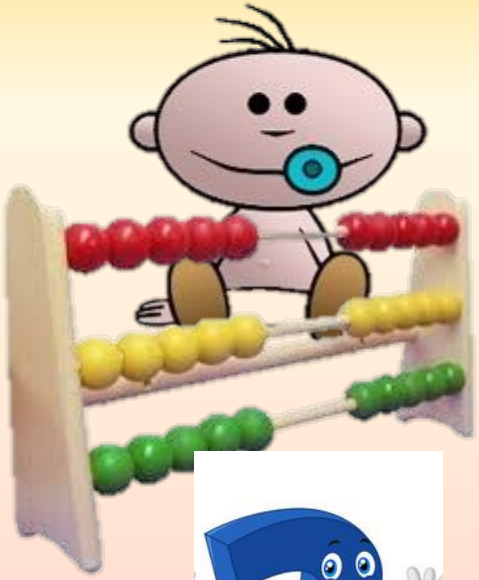

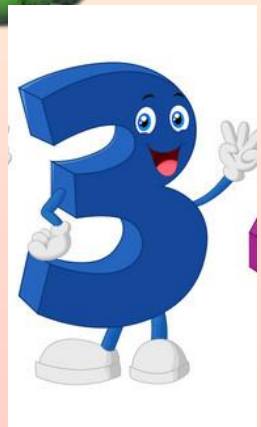

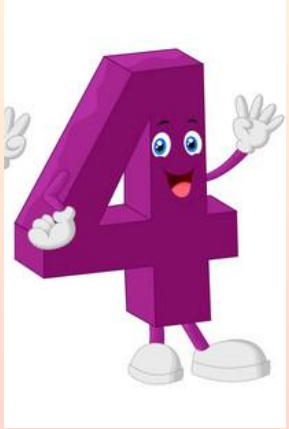

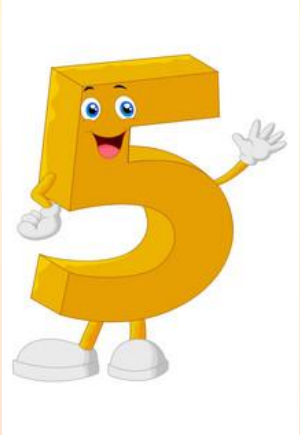

Начинаем мы считат

vk.com/matemama

Мама, посчитай-ка!
Начинаем мы считать.

vk.com/matemama

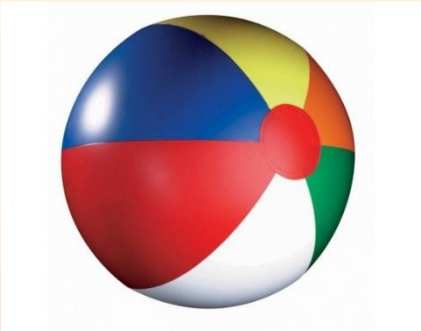
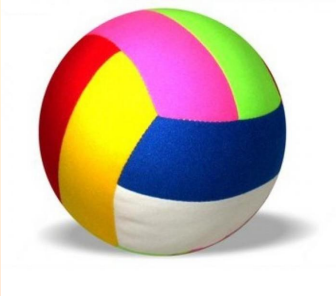
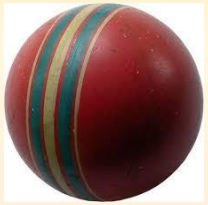
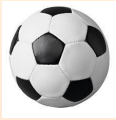
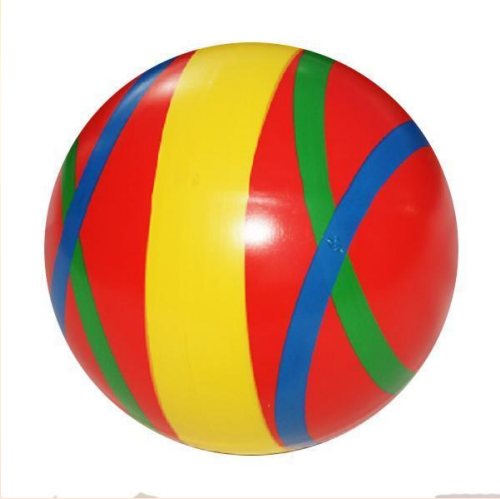

Покажи самый большой мяч и самый маленький.

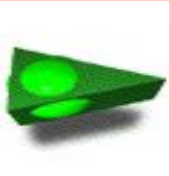

vk.com/matemama

Мама, посчитай-ка!
Начинаем мы считать.

vk.com/matemama

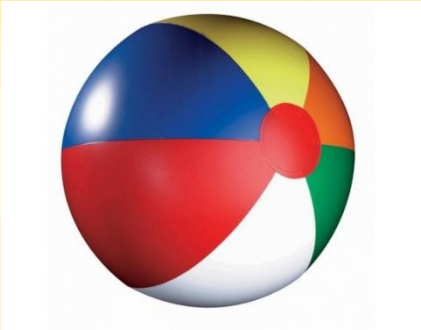
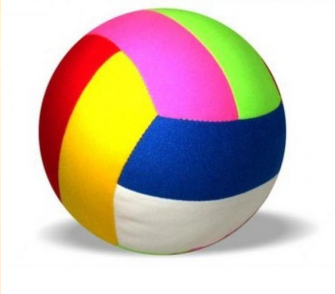
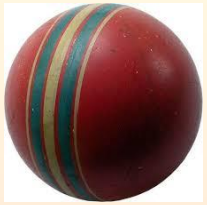
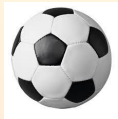
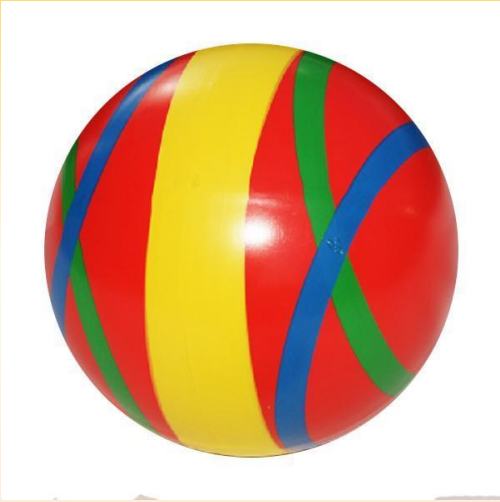

Расставь мячи, начиная с самого маленького и заканчивая самым большим.

vk.com/matemama

Мама, посчитай-ка!
Начинаем мы считать.

vk.com/matemama

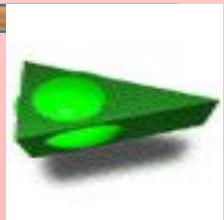

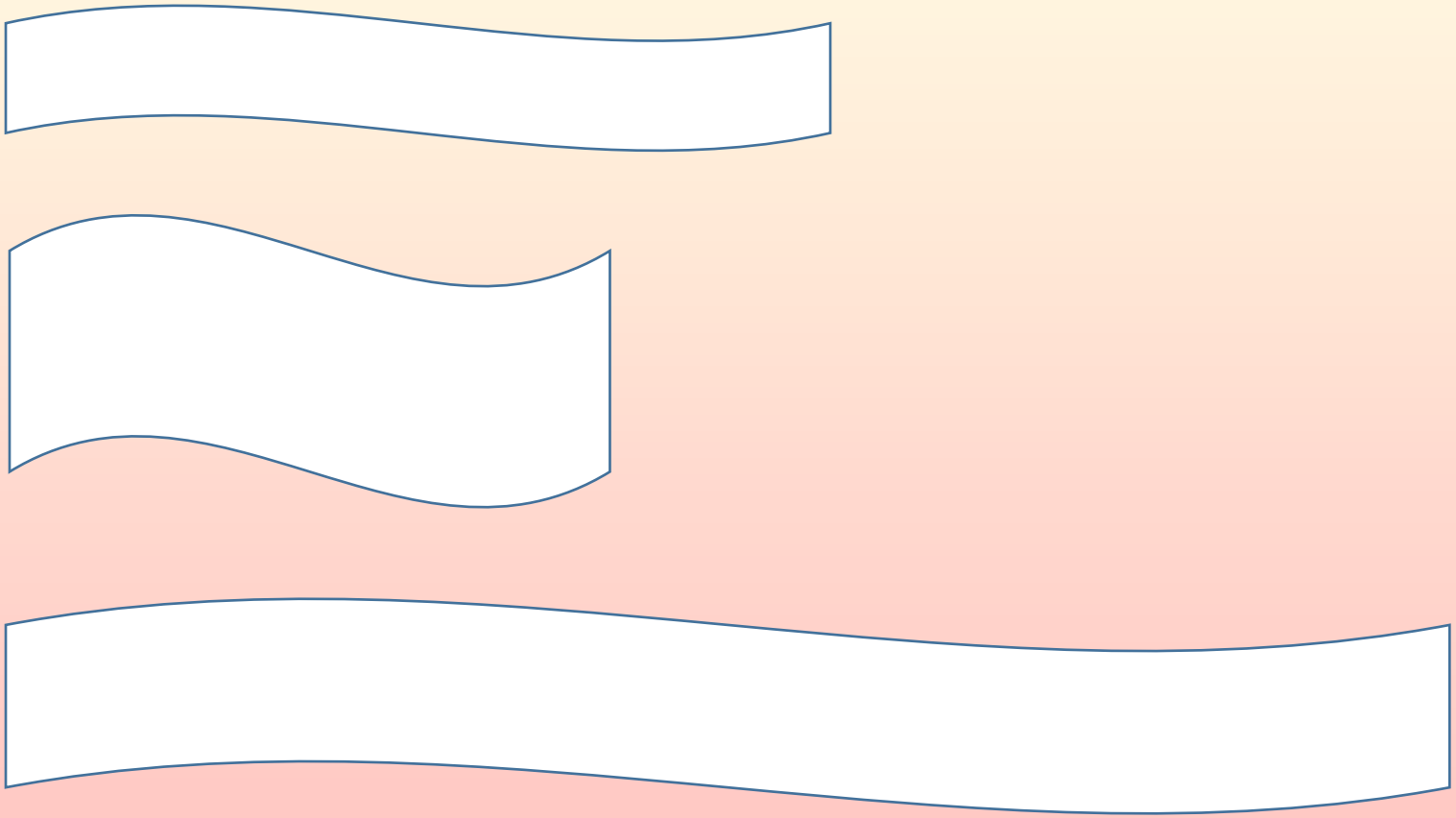

Покажи самую длинную ленту и она станет зелёной.
Покажи самую широкую ленту и она станет голубой.

vk.com/matemama

Мама, посчитай-ка!
Начинаем мы считать.

vk.com/matemama

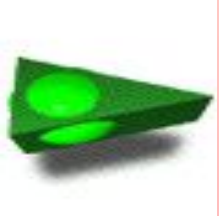

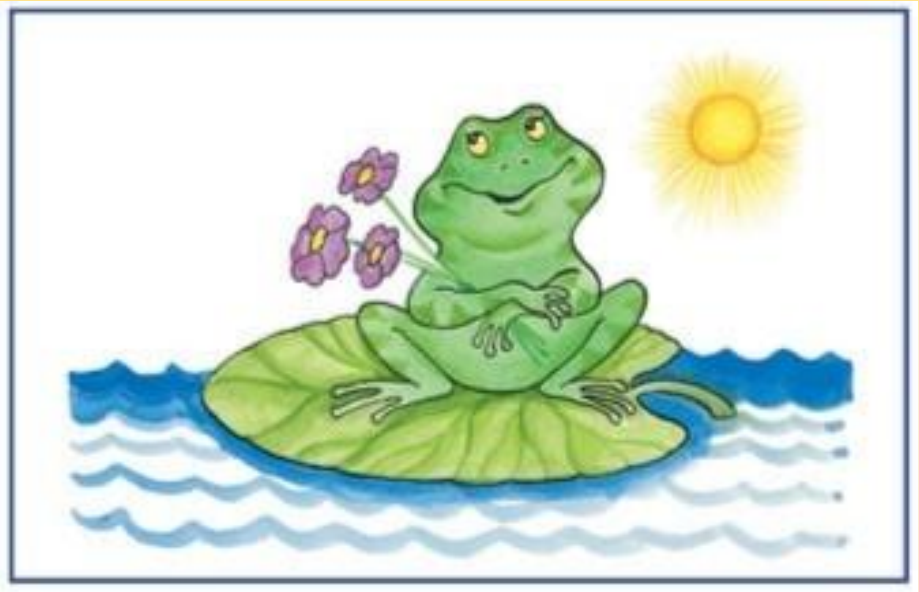

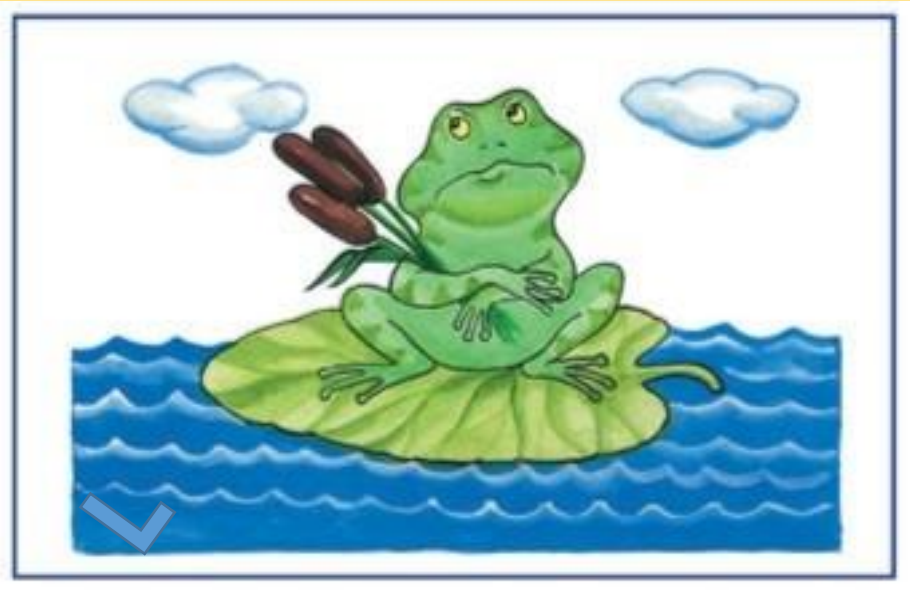

Найди
различия

vk.com/matemama

Мама, посчитай-ка!
Начинаем мы считать.

vk.com/matemama

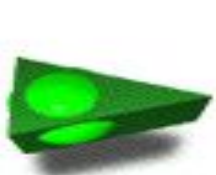

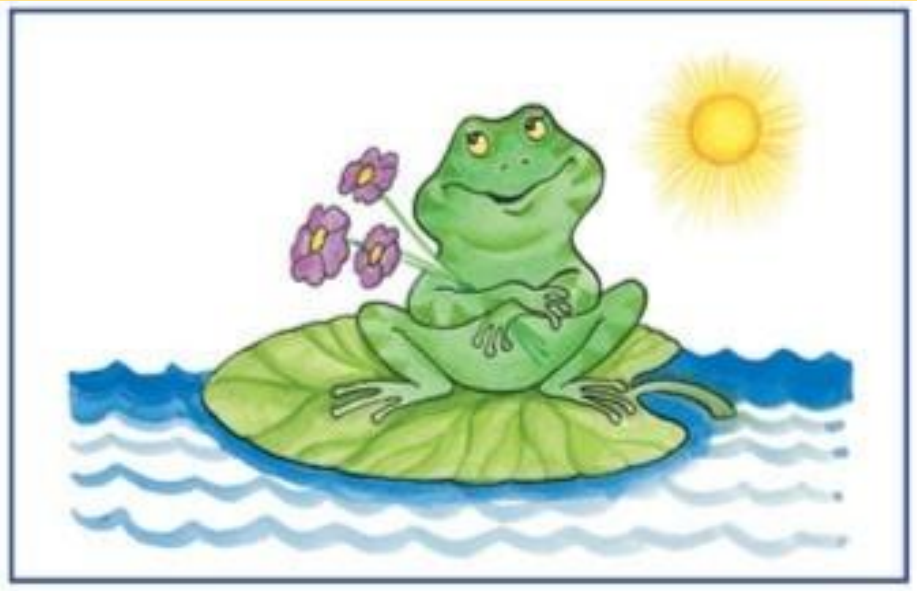

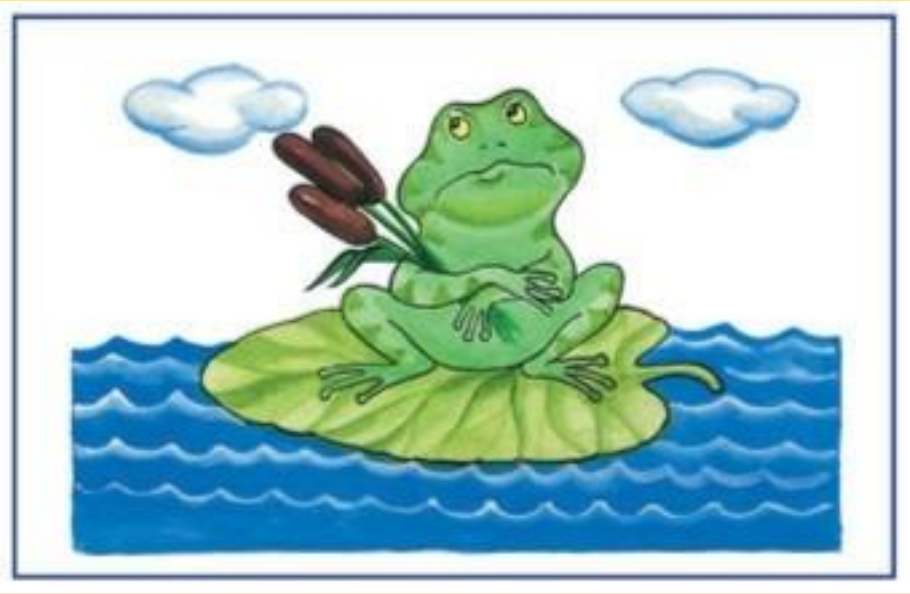

Найди
различия

vk.com/matemama

Мама, посчитай-ка!
Начинаем мы считать.

vk.com/matemama

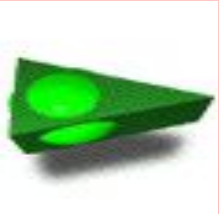

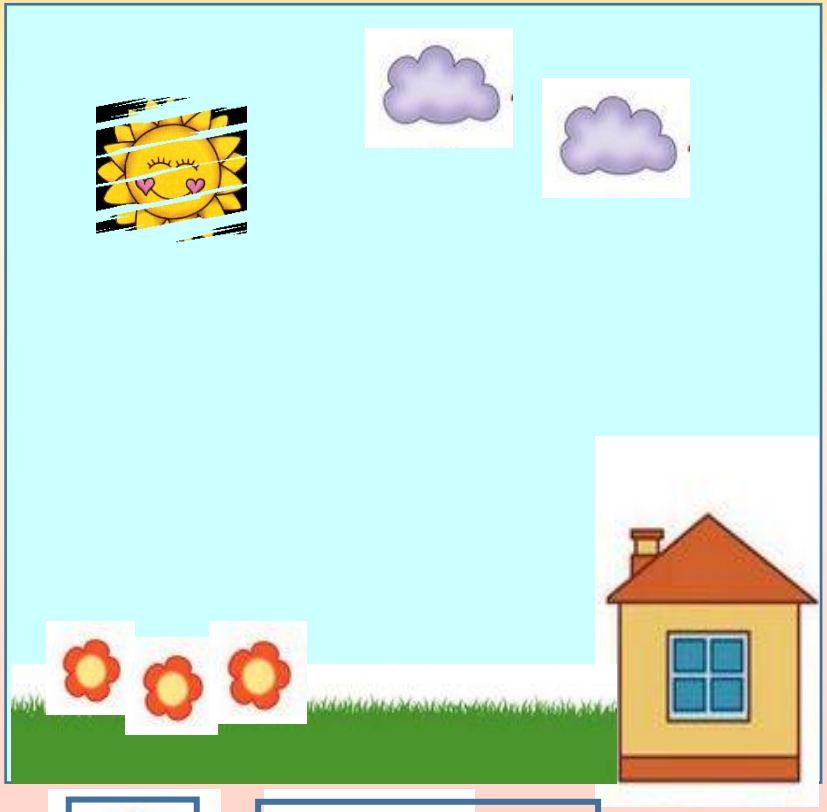

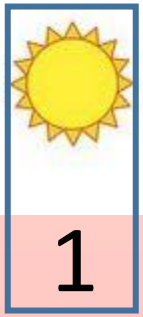

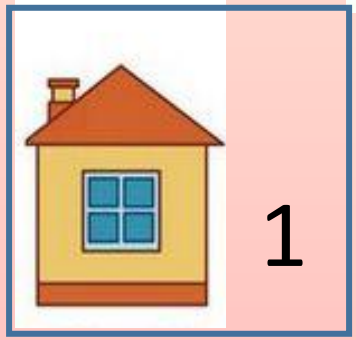

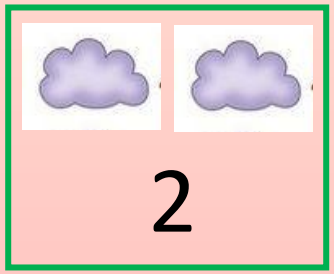

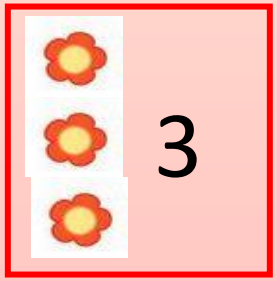

По небу облачка плывут.
ДВА их тут.
Светит солнышко давно
Оно ОДНО.

А цветочков, посмотри.

Сколько? ТРИ.

А сколько домиков?

vk.com/matemama

Мама, посчитай-ка!
Начинаем мы считать.

vk.com/matemama

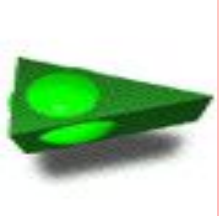

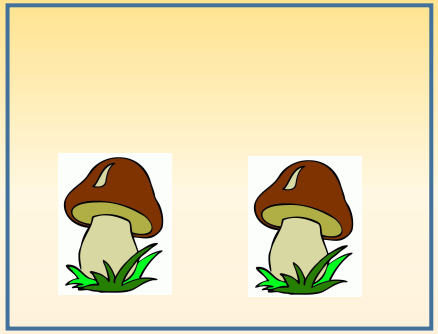

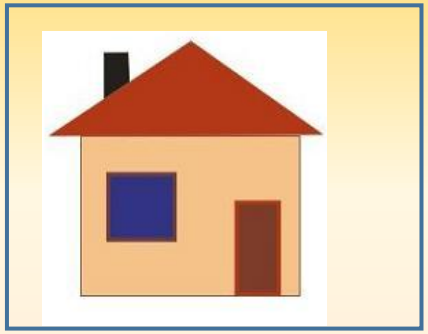

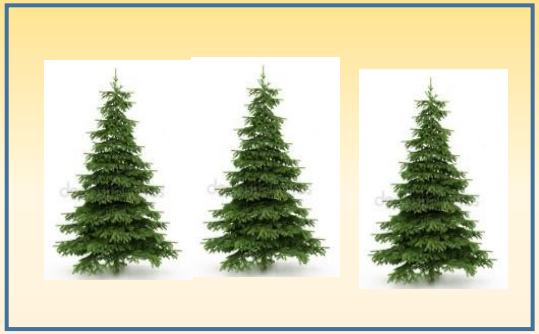

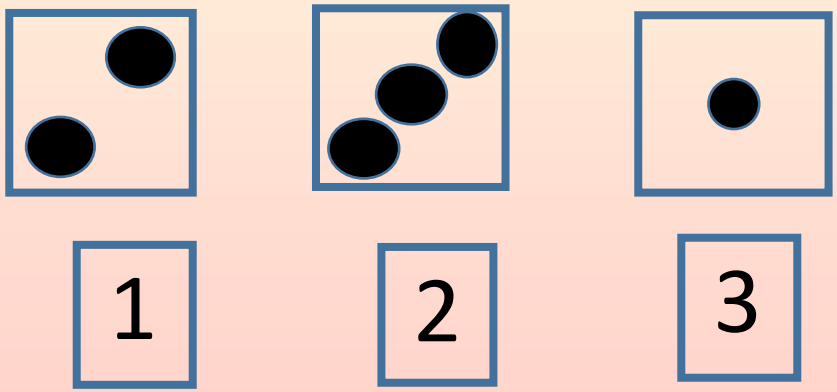

Поставьте под каждым рисунком квадрат с таким же количеством точек.
К каждому квадрату поставьте соответствующее число.

vk.com/matemama

Мама, посчитай-ка!
Начинаем мы считать.

vk.com/matemama

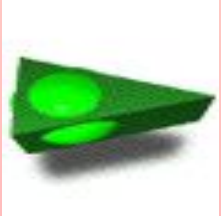

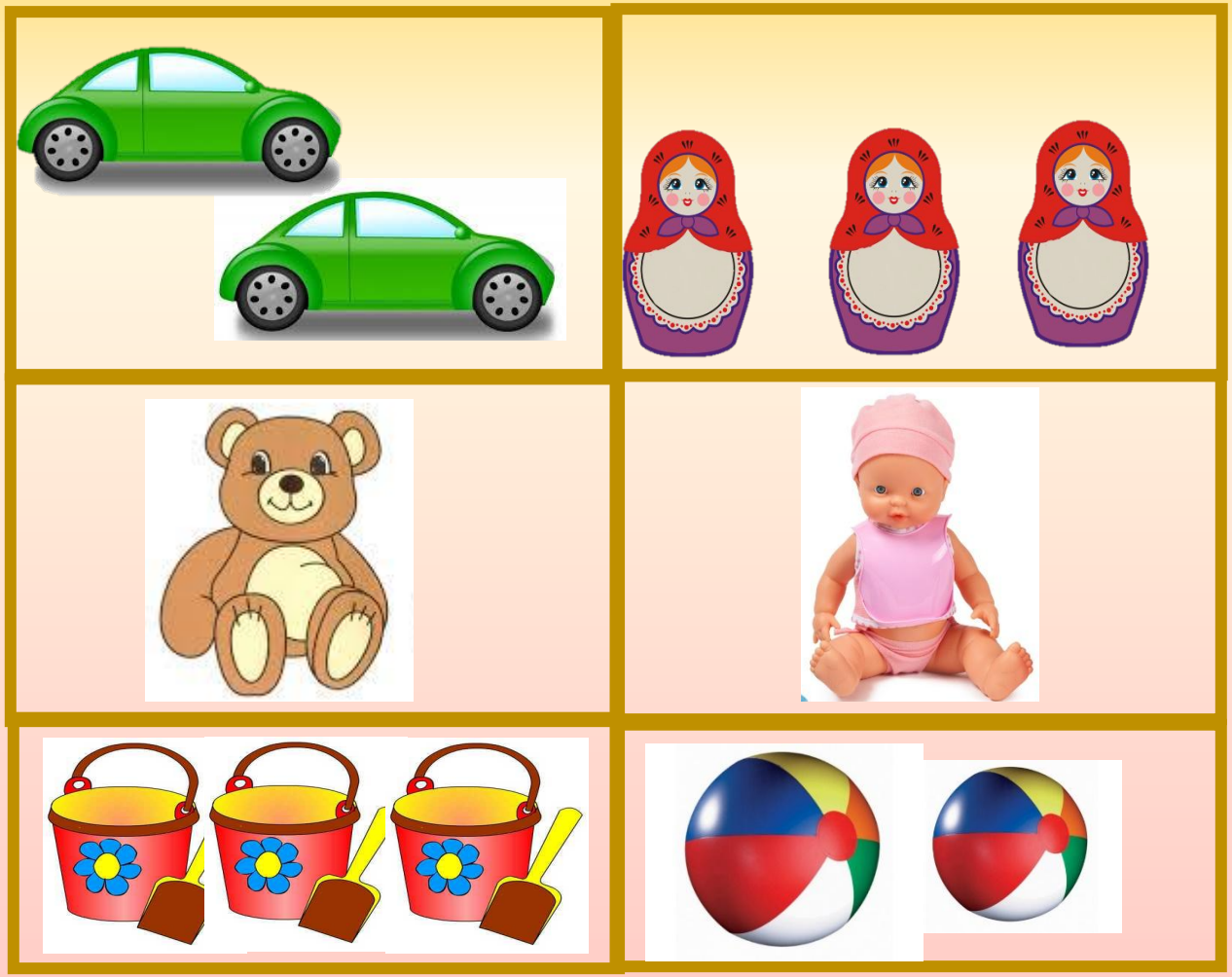

1 1

2 2

3 3

На какой полке сколько игрушек?

vk.com/matemama

Мама, посчитай-ка!
Начинаем мы считать.

vk.com/matemama

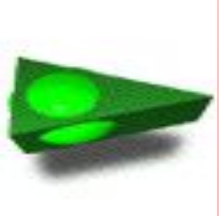

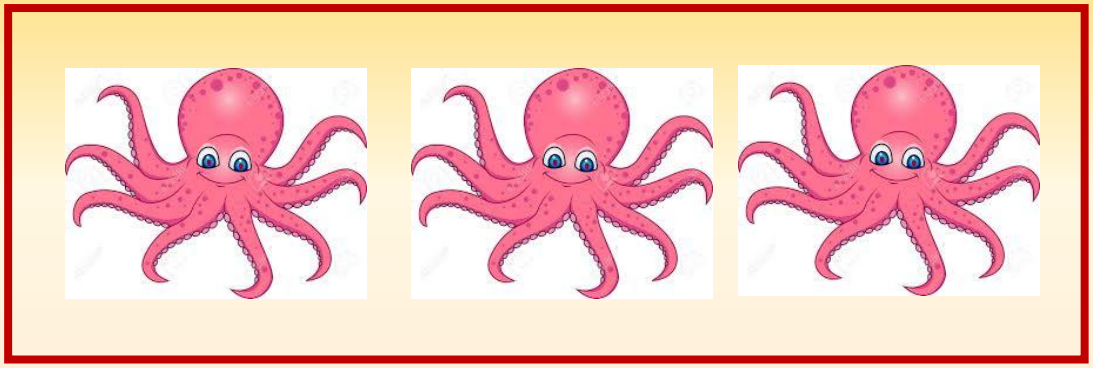

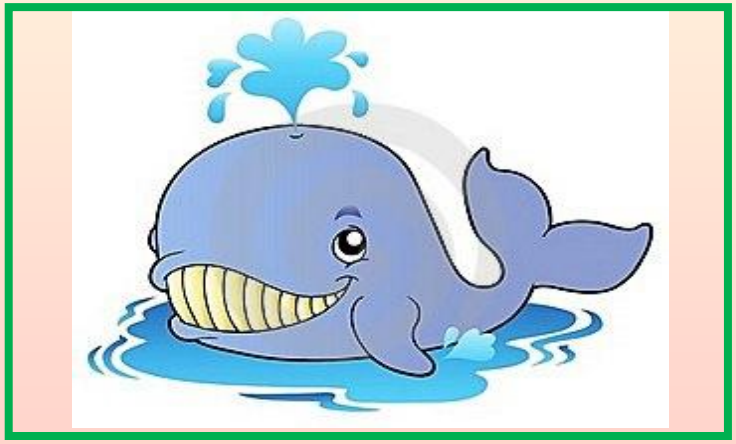

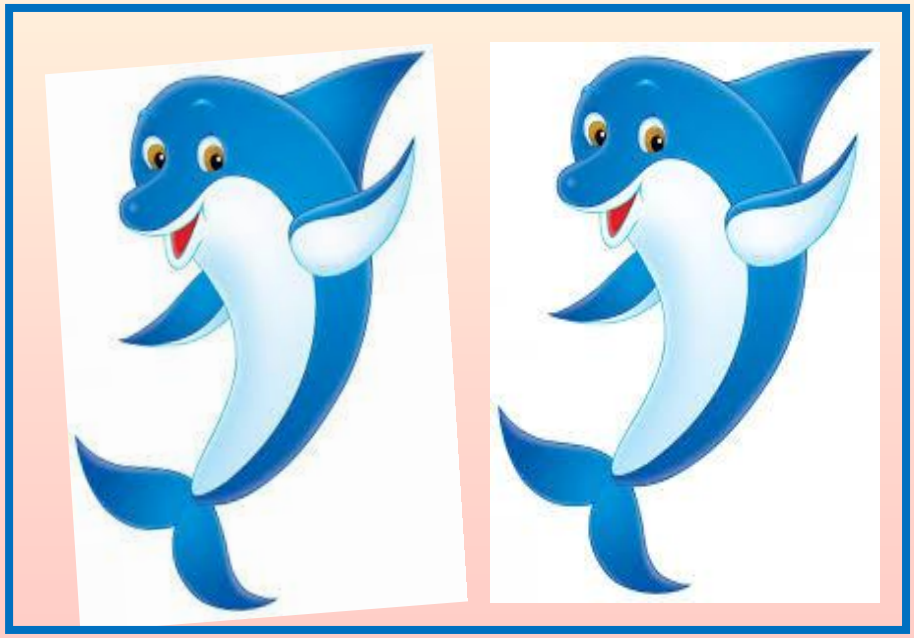

Сколько осьминогов?
Сколько китов?
А дельфинов?

1 2 3

vk.com/matemama

Мама, посчитай-ка!
Начинаем мы считать.

vk.com/matemama

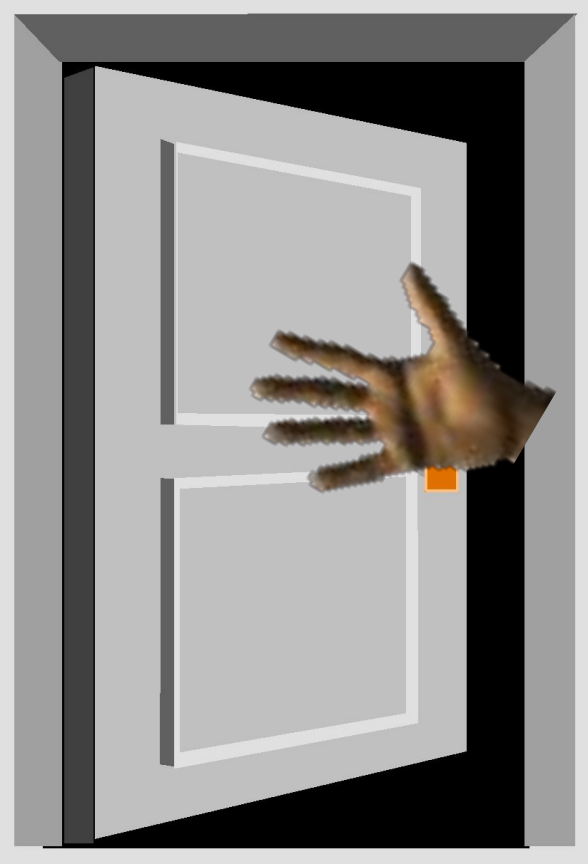

До новых встреч!

Мама, посчитай-ка!
Начинаем мы считать.

vk.com/matemama