Единицы времени

Век

Классная работа 20.11.17г

Тема:

12

100

мама
папа
сестра

Петров
Иванов
Сергеев

Расположите единицы измерения по возрастанию

Найдите лишнюю единицу измерения

миллиметр

дециметр

километр

квадратный метр

км

метр

сантиметр

м

дм

см

мм

Расположите единицы измерения по убыванию

Найдите лишнюю единицу измерения

грамм

килограмм

километр

центнер

т

тонна

ц

кг

г

Решим задачу

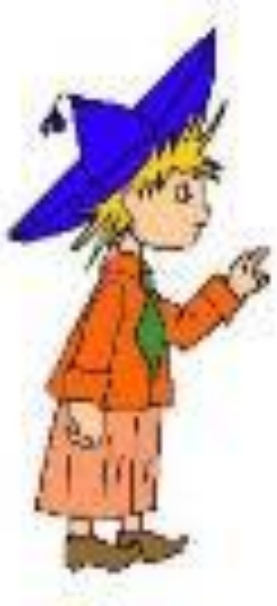

Незнайка сочинял стихи о своих друзьях 5 минут и 17 секунд. Сколько секунд он занимался этой трудной работой?

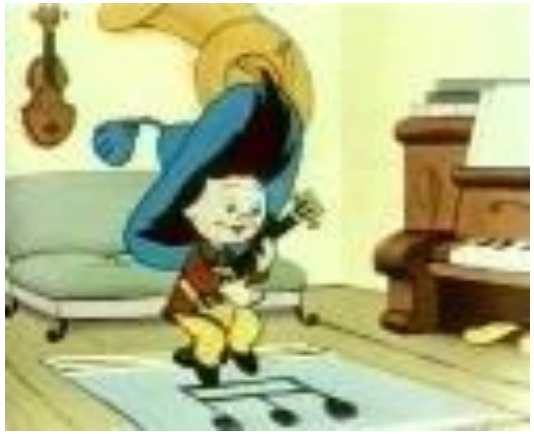

317 секунд

Единицы времени

- 1 год = 365 дней (366 дней)
- 1 месяц = 30 дней или 31 день

  (в феврале 28 или 29 дней)
- 1 неделя = 7 суток
- 1 сутки = 24 часа
- 1 час = 60 минут
- 1 минута =60 секунд

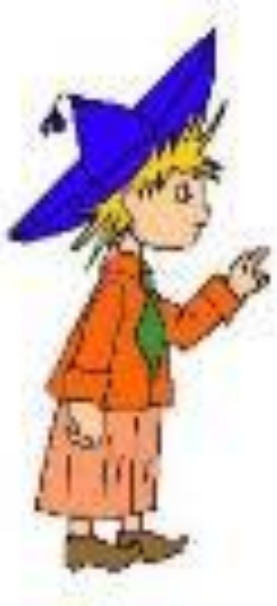

Единица времени. Век.

Единицы времени

- Секунда
- Минута
- Час
- Сутки
- Неделя
- Месяц
- Год
- Век

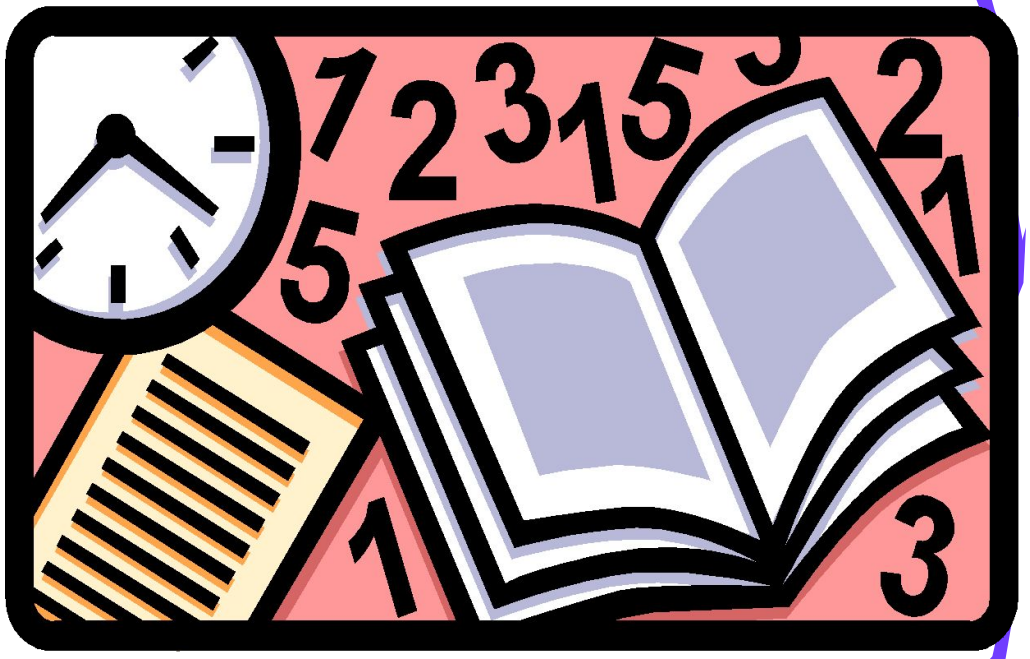

ЕДИНИЦЫ ВРЕМЕНИ

1 век = 100 лет

20 *ноября*

2017 *ГОД*

21 *ВЕК*

21 *век* **= 2100** *лет*

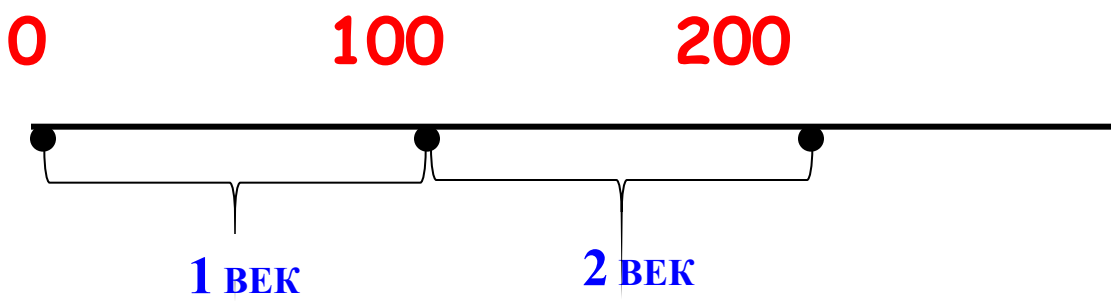
0
100
200
1 век
2 век

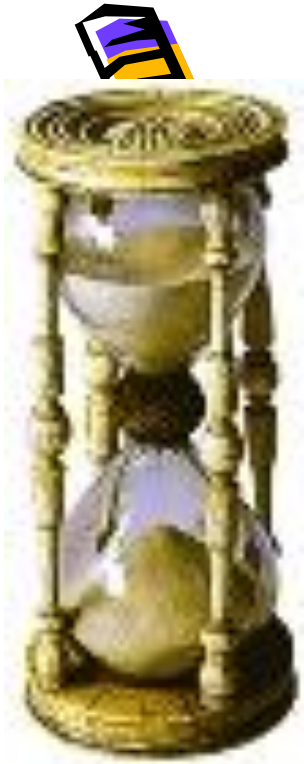

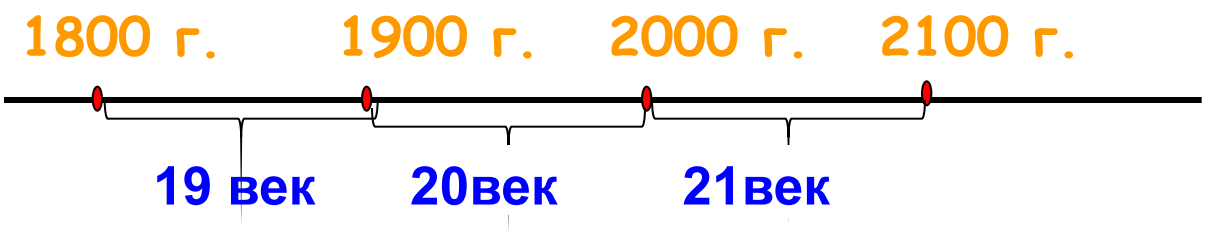

- Какой век закончится 31 декабря 1900 года?
- Какой век закончится 31 декабря 2000 года?
- Какой век начался 1 января 2001 года?

Назовите век для каждого выделенного года.

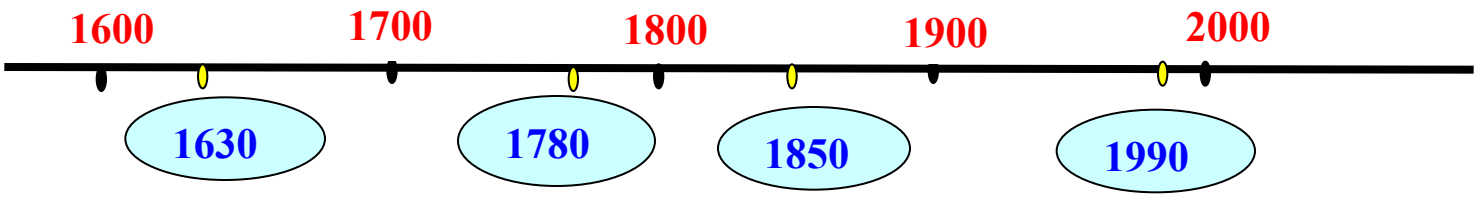

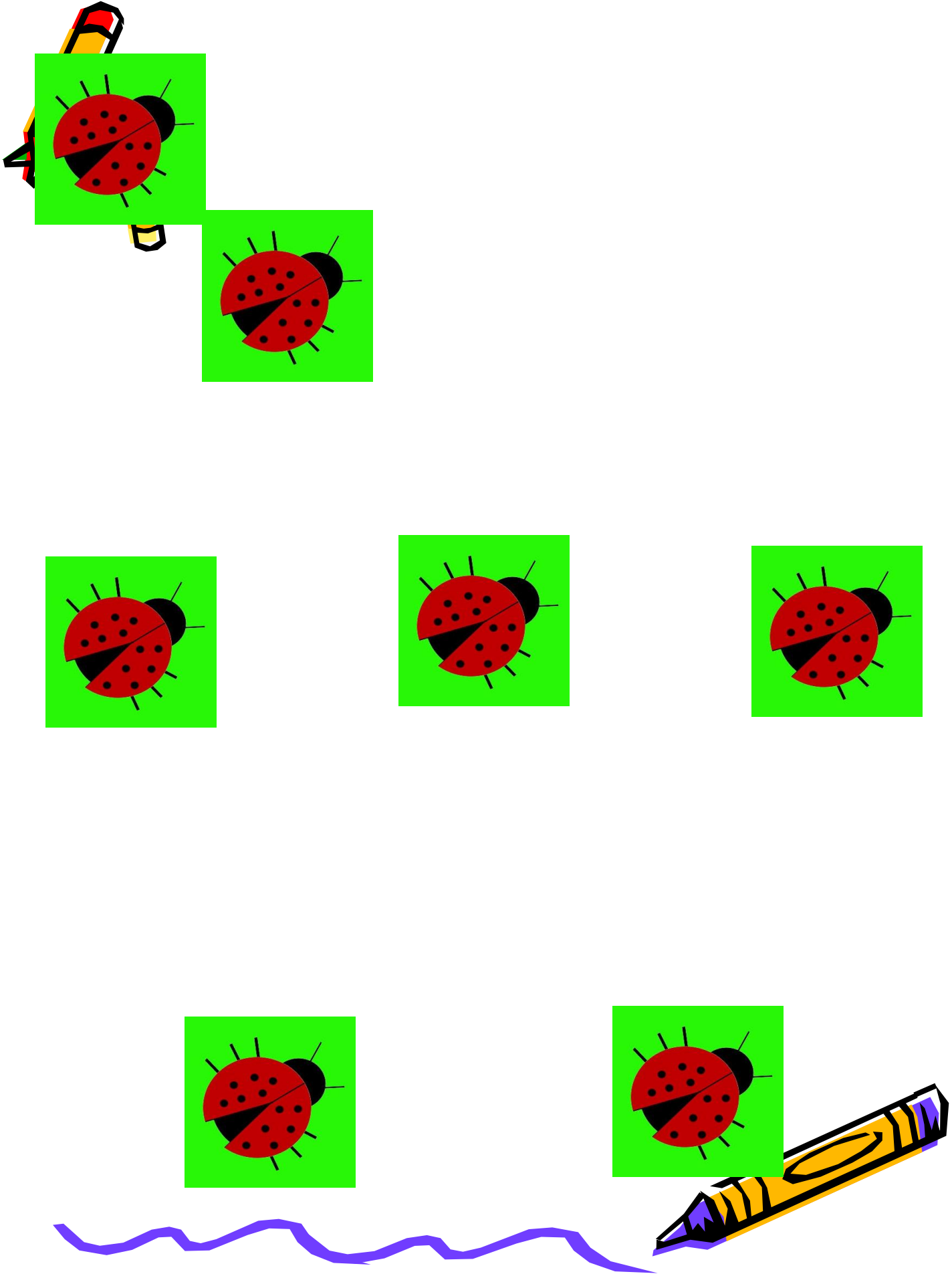

Работа по учебнику с.51
№ 247-249

Расшифруйте пословицы и поговорки

- 100 лет живи, 100 лет учись
- Век живи, век учись.
- Делу время, а потехе 60 минут.
- Делу время, а потехе час.

- 48 ч =… сут
- 120 мин = … ч
- 3 года = …мес.
- 60 мес. = … лет
- 5 мин. =… с
- 600 с = … мин.

8 ч = … мин

180 мин = … ч

48 мес. = … лет

2 года = … мес.

4 мин. = … с

2 сут = … ч

Взаимопроверка

- 48 ч = 2 сут
- 120 мин = 2 ч
- 3 года = 36мес.
- 60 мес. = 5 лет
- 5 мин. = 300 с
- 600 с = 10 мин.

8 ч = 480 мин

180 мин = 3 ч

48 мес. = 4 лет

2 года = 24 мес.

4 мин. = 240с

3 сут = 72 ч

Оцени!

«5» - 0 ош

«4» - 1-3 ош

«3» - 4-6 ош

«2» - 7 ош и более

- Тест:

1) В какой записи век не соответствует году?

А) 1478г. – 15 век

Б) 1602г. – 16 век

В) 1961г. – 20 век

2) Сколько в 3-х часах:

А) 300;

Б) 150;

В) 180.

3) В каком выражении знак сравнения поставлен неверно:

А) 1 век > 207 лет;

Б) 2 мин. 50 с. < 200 с.;

В) 2 ч. > 100 мин.

4) Занятия начинаются в 8ч. 30мин. утра – 4ч. в классе и 1ч. в спортзале. В какое время заканчиваются занятия?

А) 12ч. 30мин.

Б) 14ч.

В) 13ч. 30мин.

Правильные ответы

Б

В

А

В

ВЕК

1 век = 100 лет

Домашнее задание:

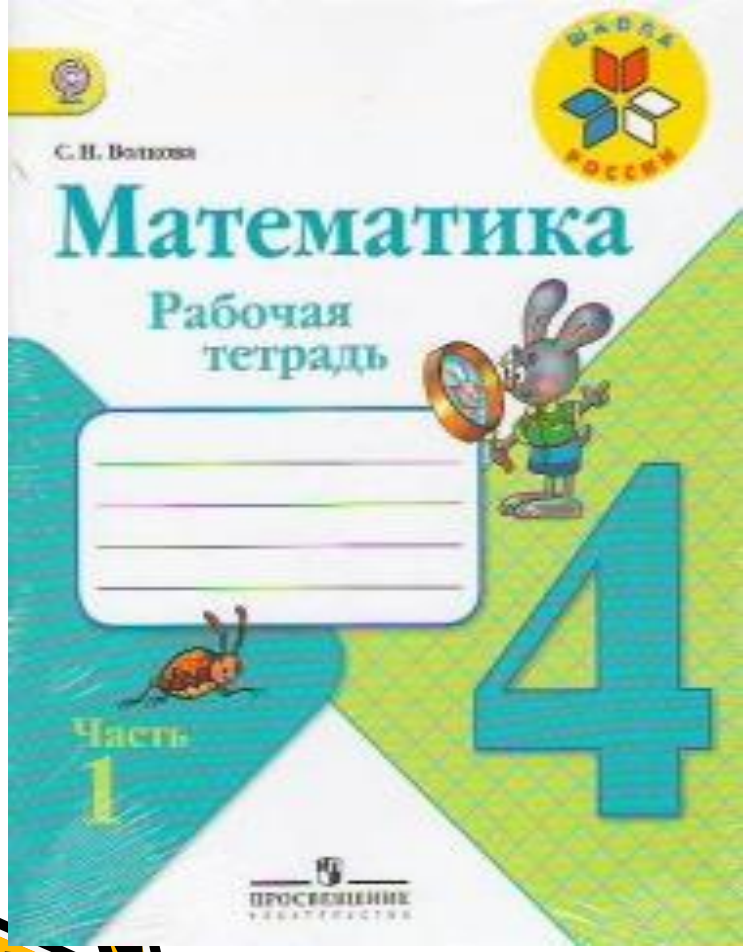

Раб. тет. с. 41-42

МОЛОДЦЫ !

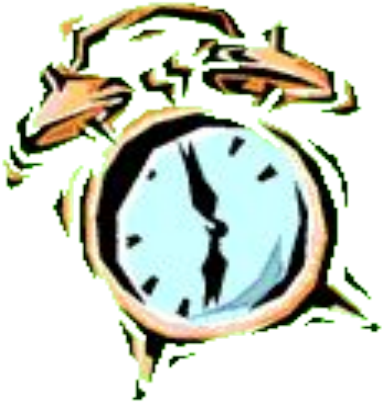

Спасибо за урок !

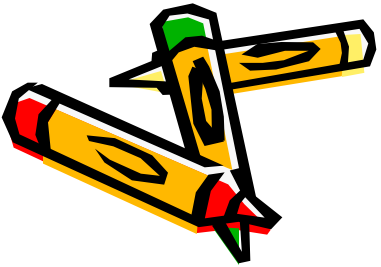