ПРИМЕНЕНИЕ ВЕКТОРОВ К РЕШЕНИЮ ЗАДАЧ

9 КЛАСС

Реши устно

$$\overrightarrow{АД} + \overrightarrow{ДМ}$$

$$\overrightarrow{АД} - \overrightarrow{АК}$$

$$\overrightarrow{АД} - \overrightarrow{МД}$$

$$\overrightarrow{АД} + \overrightarrow{ДА}$$

Упростите выражение

$$\overrightarrow{EA}+\overrightarrow{PC}-\overrightarrow{QM}-\overrightarrow{PA}+\overrightarrow{QN}+\overrightarrow{CF}$$

а) $\overrightarrow{EF}+\overrightarrow{MN}$

б) $\overrightarrow{EA}+\overrightarrow{CP}+\overrightarrow{MN}$

в) $\overrightarrow{MN}$

Решение задач

$$\overrightarrow{MN} + \overrightarrow{KE} - \overrightarrow{AN} - \overrightarrow{BA} - \overrightarrow{KB} + \overrightarrow{EC} =$$

$$\overrightarrow{MN} + \left(\overrightarrow{KE} - \overrightarrow{KB}\right) + \overrightarrow{NA} + \overrightarrow{AB} + \overrightarrow{EC} =$$

$$\overrightarrow{MN} + \overrightarrow{BE} + \left(\overrightarrow{NA} + \overrightarrow{AB}\right) + \overrightarrow{EC} =$$

$$\overrightarrow{MN} + \overrightarrow{BE} + \overrightarrow{NB} + \overrightarrow{EC} =$$

$$\overrightarrow{MN} + \overrightarrow{NB} + \overrightarrow{BE} + \overrightarrow{EC} = \overrightarrow{MB} + \overrightarrow{BC} = \overrightarrow{MC}$$

Решение задач

1. Упростите выражение

$$\overrightarrow{MN} + \overrightarrow{KE} - \overrightarrow{AN} - \overrightarrow{BA} - \overrightarrow{KB} + \overrightarrow{EC}$$

2. Из условия

$$\overrightarrow{DM} - \overrightarrow{EF} + \overrightarrow{ED} + \overrightarrow{MK} + \vec{x} = \overrightarrow{PK} - \overrightarrow{PC} + \overrightarrow{FA}$$

найдите вектор $\vec{x}$.

Решение задачи №2

$$2.\ \overrightarrow{DM} - \overrightarrow{EF} + \overrightarrow{ED} + \overrightarrow{MK} + \vec{x} = \overrightarrow{PK} - \overrightarrow{PC} + \overrightarrow{FA}$$

$$\left(\overrightarrow{DM} + \overrightarrow{MK}\right) + \left(\overrightarrow{FE} + \overrightarrow{ED}\right) + \vec{x} = \left(\overrightarrow{PK} - \overrightarrow{PC}\right) + \overrightarrow{FA}$$

$$\overrightarrow{DK} + \overrightarrow{FD} + \vec{x} = \overrightarrow{CK} + \overrightarrow{FA}$$

$$\overrightarrow{FD} + \overrightarrow{DK} + \vec{x} = \overrightarrow{CK} + \overrightarrow{FA}$$

$$\overrightarrow{FK} - \overrightarrow{FA} + \vec{x} = \overrightarrow{CK} + \overrightarrow{FA} - \overrightarrow{FA}$$

$$\overrightarrow{AK} + \vec{x} = \overrightarrow{CK}$$

$$\overrightarrow{AK} - \overrightarrow{AC} = \overrightarrow{CK} \qquad \vec{x} = -\overrightarrow{AC}$$

Решение задач

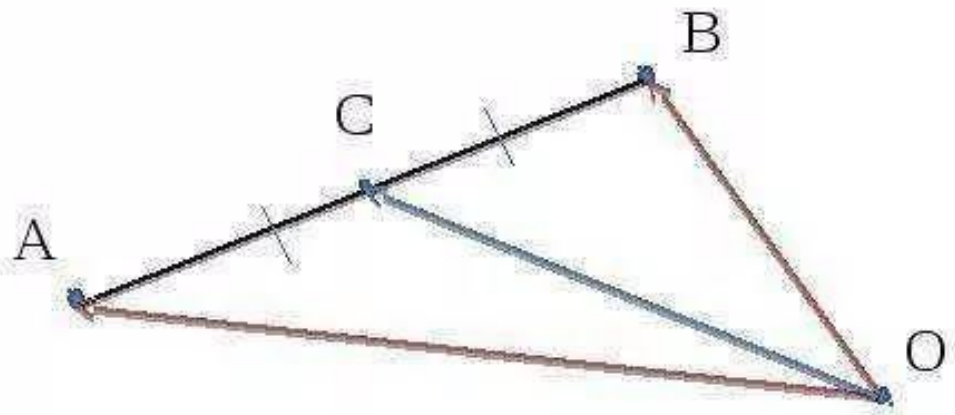

Точка C – середина отрезка AB, а O – произвольная точка плоскости. Доказать, что $\overrightarrow{OC} = \frac{1}{2}\left(\overrightarrow{OA} + \overrightarrow{OB}\right)$

Доказательство

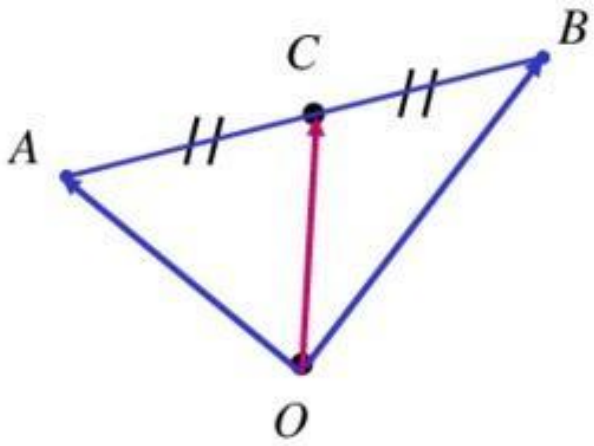

Точка C – середина отрезка AB,
O – произвольная точка плоскости

Докажите:

$$\overrightarrow{OC} = \frac{1}{2}\left(\overrightarrow{OA} + \overrightarrow{OB}\right)$$

$$\overrightarrow{OC} = \overrightarrow{OA} + \overrightarrow{AC}$$

$$\overrightarrow{OC} = \overrightarrow{OB} + \overrightarrow{BC}$$

$$2\overrightarrow{OC} = \overrightarrow{OA} + \overrightarrow{AC} + \overrightarrow{OB} + \overrightarrow{BC}$$

$$\overrightarrow{AC} + \overrightarrow{BC} = \vec{0}$$

$$2\overrightarrow{OC} = \overrightarrow{OA} + \overrightarrow{OB}$$

$$\overrightarrow{OC} = \frac{1}{2}\left(\overrightarrow{OA} + \overrightarrow{OB}\right)$$

Решение задач

1

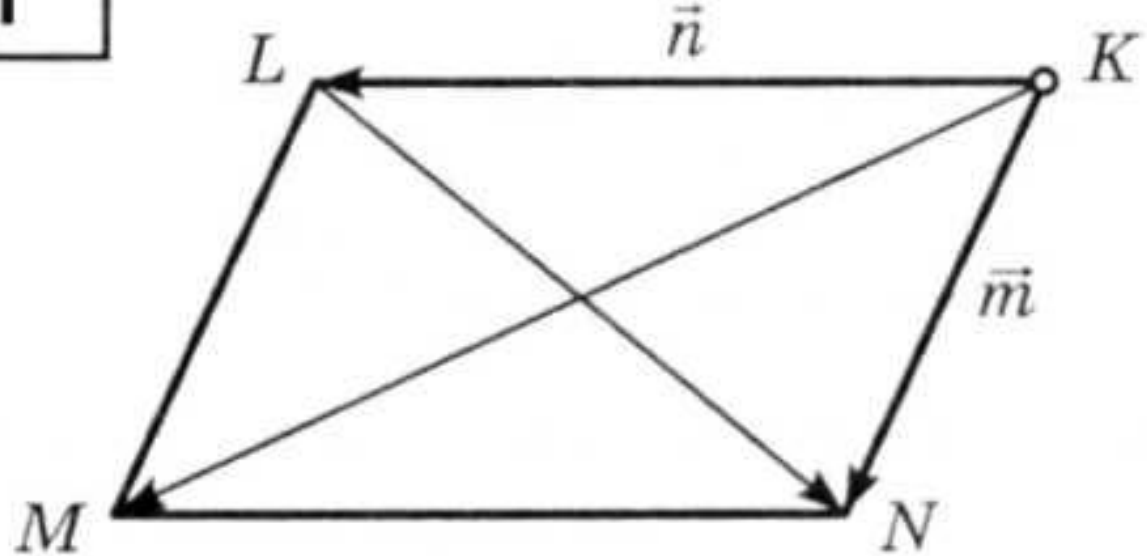

$MNKL$ — параллелограмм
Выразите векторы $\overrightarrow{LN}$ и $\overrightarrow{KM}$ через векторы $\vec{m}$ и $\vec{n}$

Решение задач

2

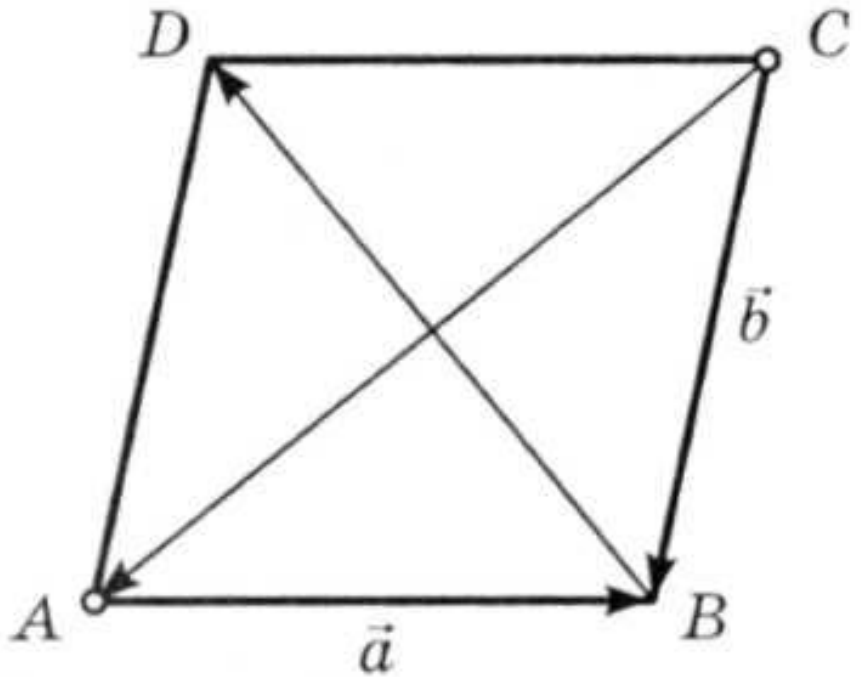

$ABCD$ — ромб

Выразите векторы $\overrightarrow{BD}$ и $\overrightarrow{CA}$ через векторы $\vec{a}$ и $\vec{b}$

Решение задач

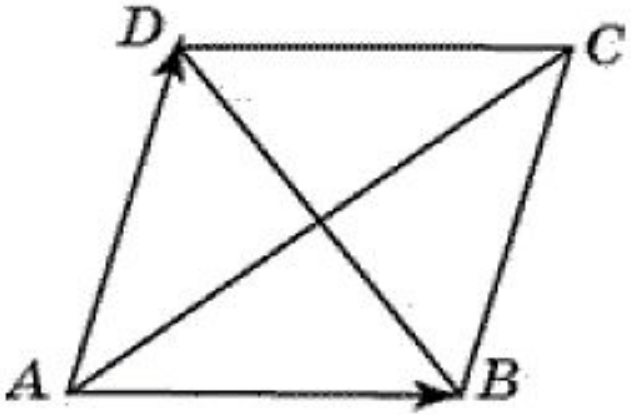

Диагонали ромба $ABCD$ равны 12 и 16. Найдите длину вектора $\overrightarrow{AB} + \overrightarrow{AD}$.

Найдём вектор, который будет являться суммой векторов $\overrightarrow{AB}$ и $\overrightarrow{AD}$. Вектор $\overrightarrow{BC}$ равен вектору $\overrightarrow{AD}$. Значит,

$$\overrightarrow{AB} + \overrightarrow{AD} = \overrightarrow{AB} + \overrightarrow{BC} = \overrightarrow{AC}$$

Длина вектора $\overrightarrow{AC}$ это длина диагонали AC, она равна 16.

Ответ: 16

Решение задач

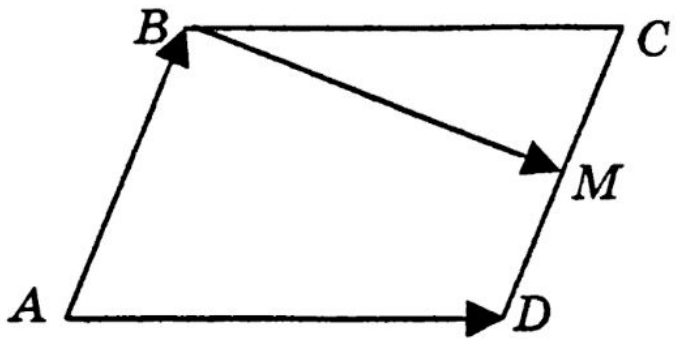

На чертеже $ABCD$ — параллелограмм, $DM = MC$, $\vec{a} = \overrightarrow{AB}$, $\vec{b} = \overrightarrow{AD}$. Тогда через векторы $\vec{a}$ и $\vec{b}$ вектор $\vec{c} = \overrightarrow{BM}$ будет выражаться как $\vec{c}$ = _____

Реши самостоятельно

Упростить векторное выражение: $\overline{AC}-\overline{DC}+\overline{DN}-\overline{AM}$

Даны параллелограмм ABCD и точка O.
Докажите, что $\overline{OA}+\overline{OC}=\overline{OB}+\overline{OD}$