Реши цепочку примеров.

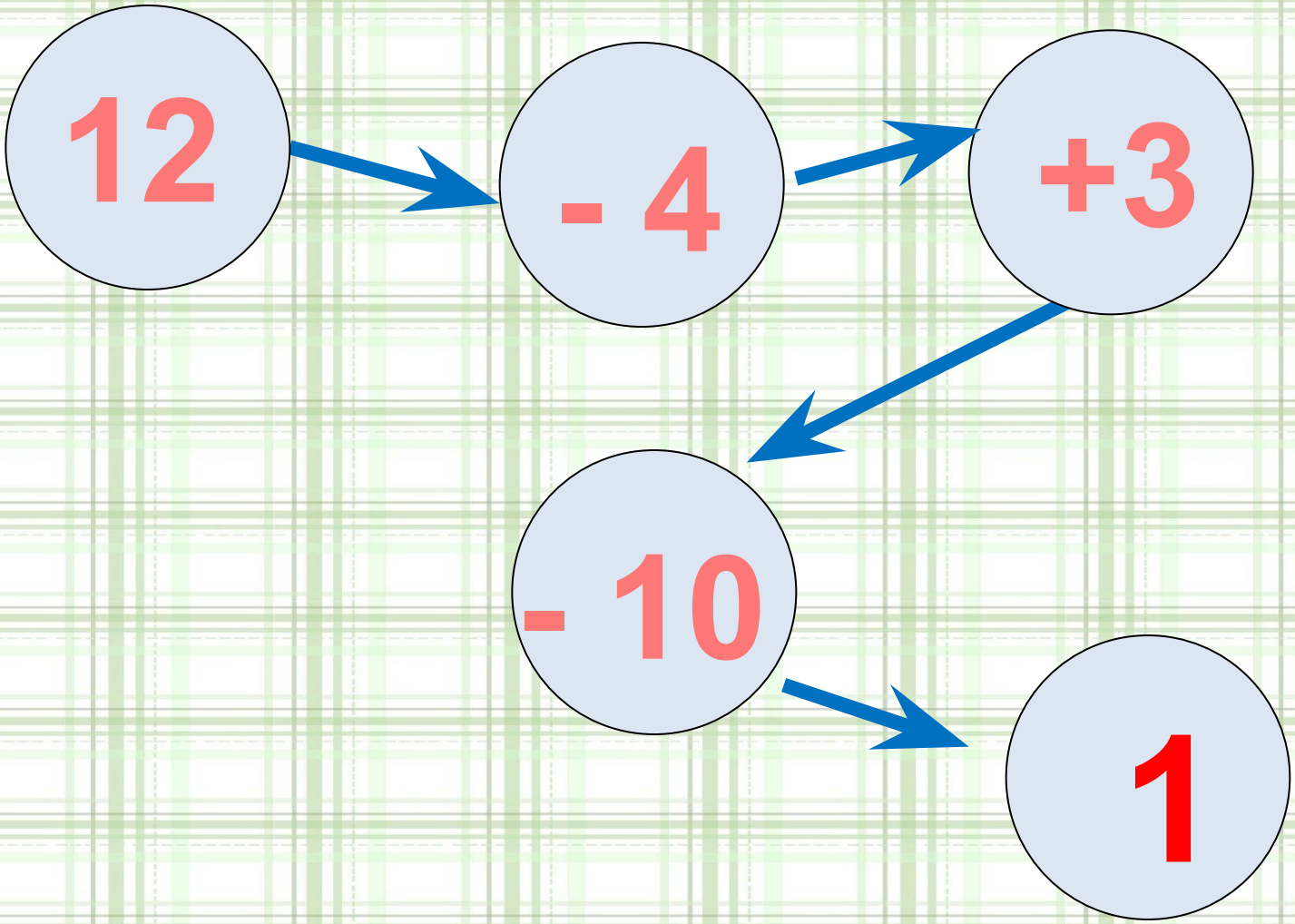

Реши цепочку примеров.

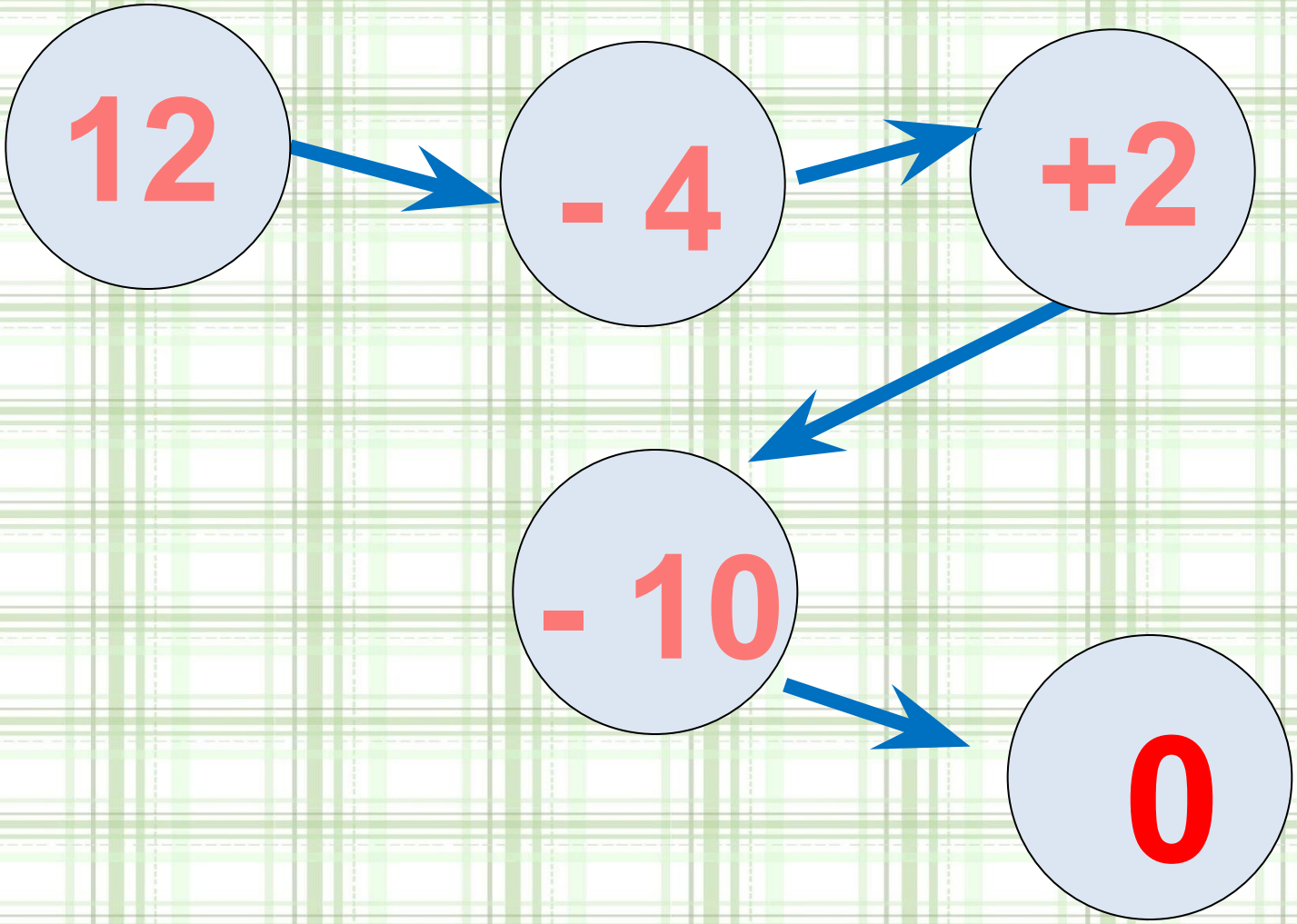

Когда на тарелку с пирожками положили ещё 3 пирожка, на тарелке стало 8 пирожков. Сколько пирожков было на тарелке?

5

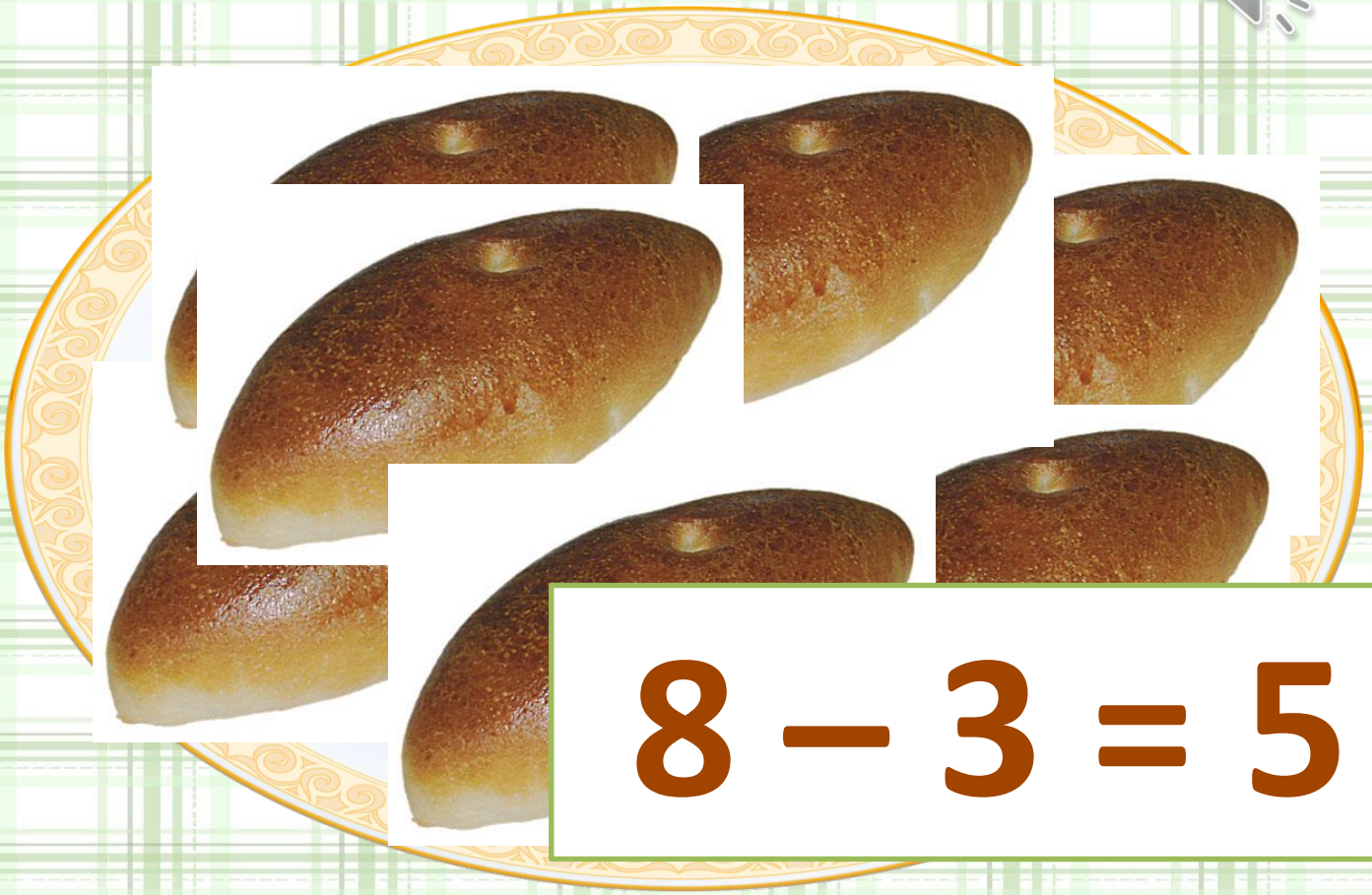

8 – 3 = 5

Папа купил 6 кг картофеля и 2 кг моркови. На сколько больше кг картофеля, чем моркови, купил папа?

на 4 кг

6 – 2 = 4

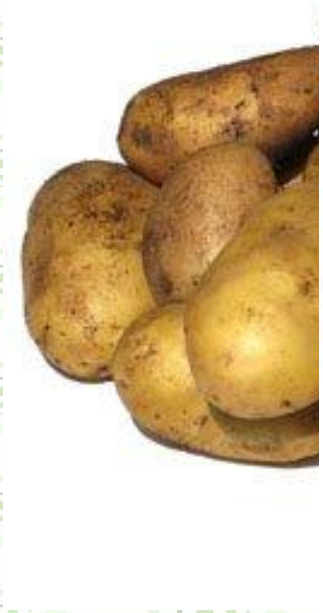

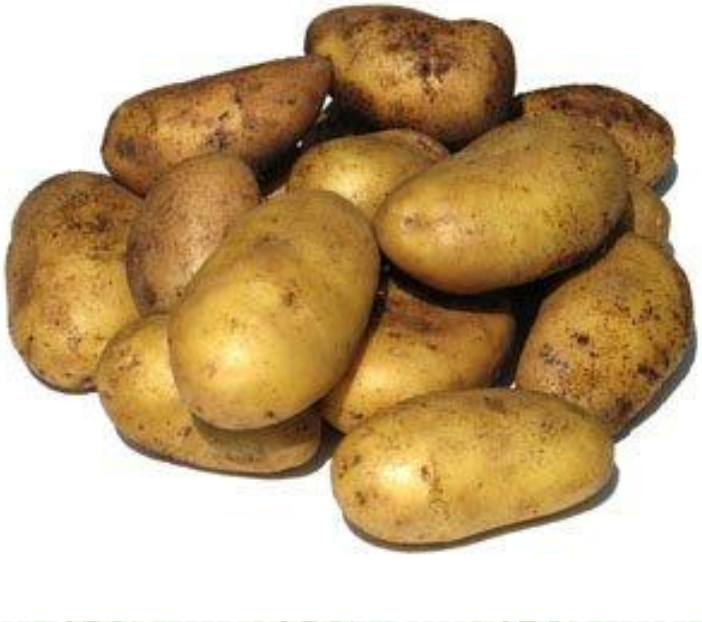

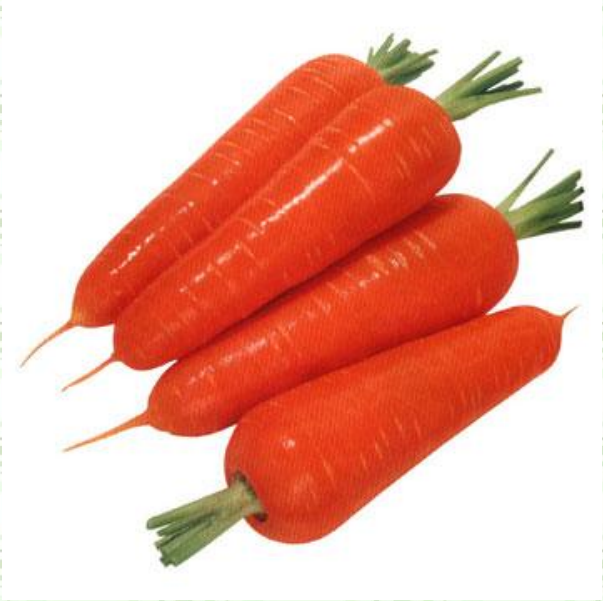

В первый день Артём прочитал 6 страниц, а во второй на 2 страницы меньше. Сколько страниц прочитал Артём во второй день?

6 – 2 = 4 стр.

Сколько за два дня?

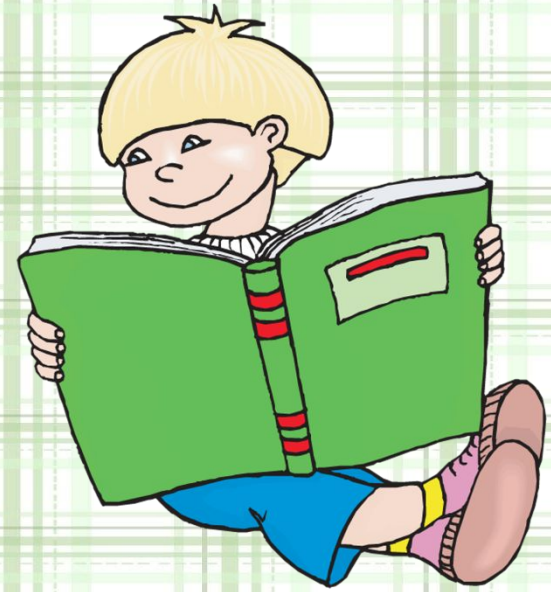

6 + 4 = 10 стр.

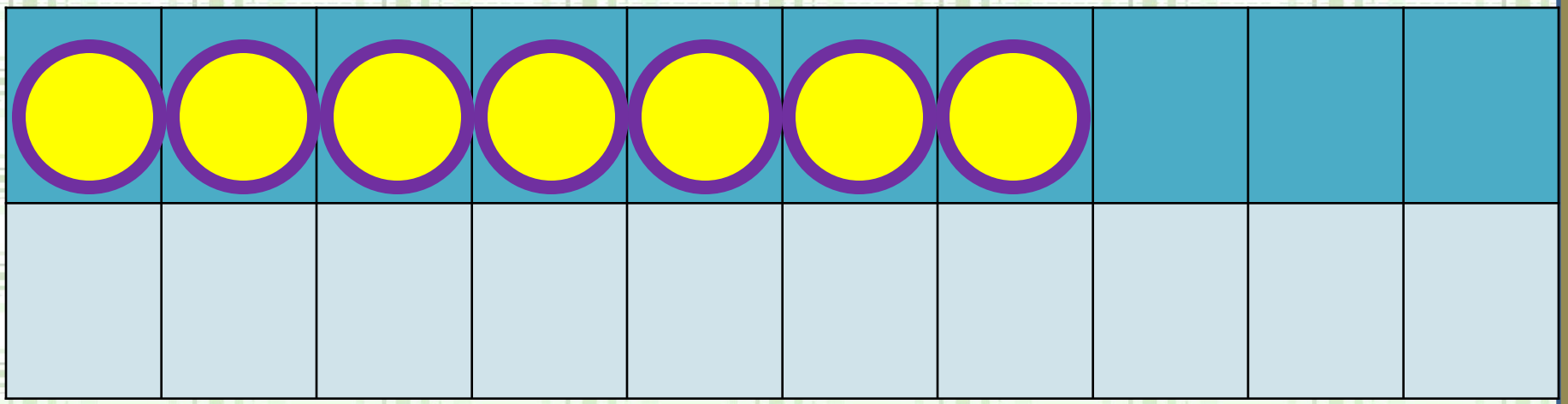

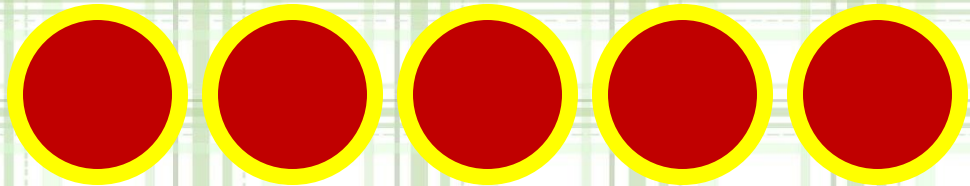

7 + 5

7 + 3 + 2

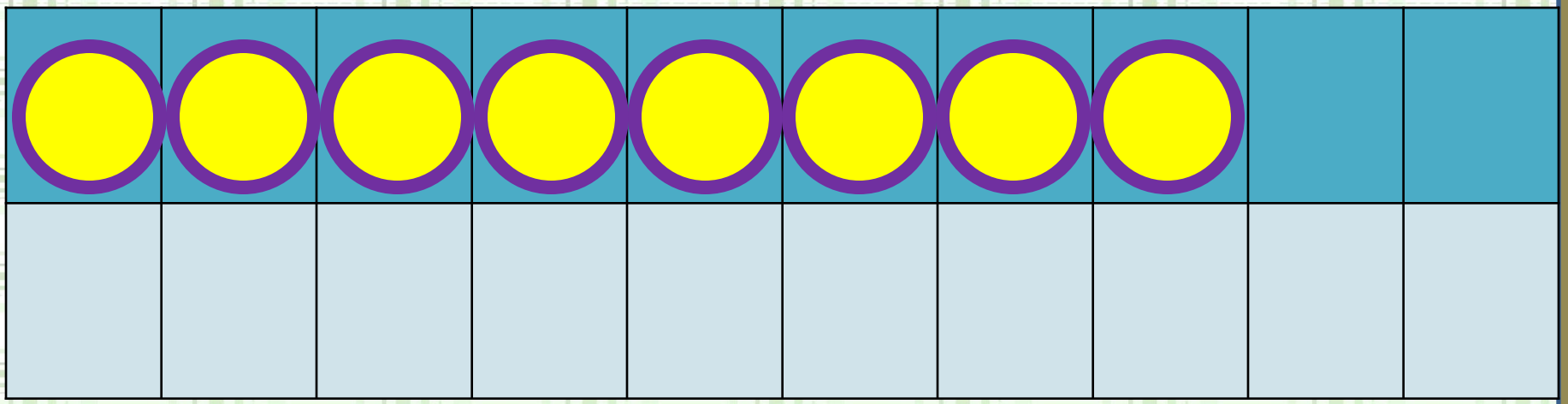

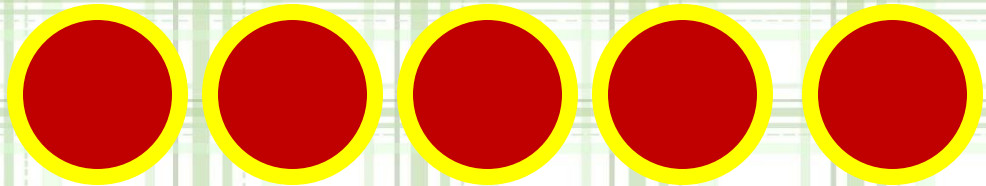

8 + 5

8 + 2 + 3

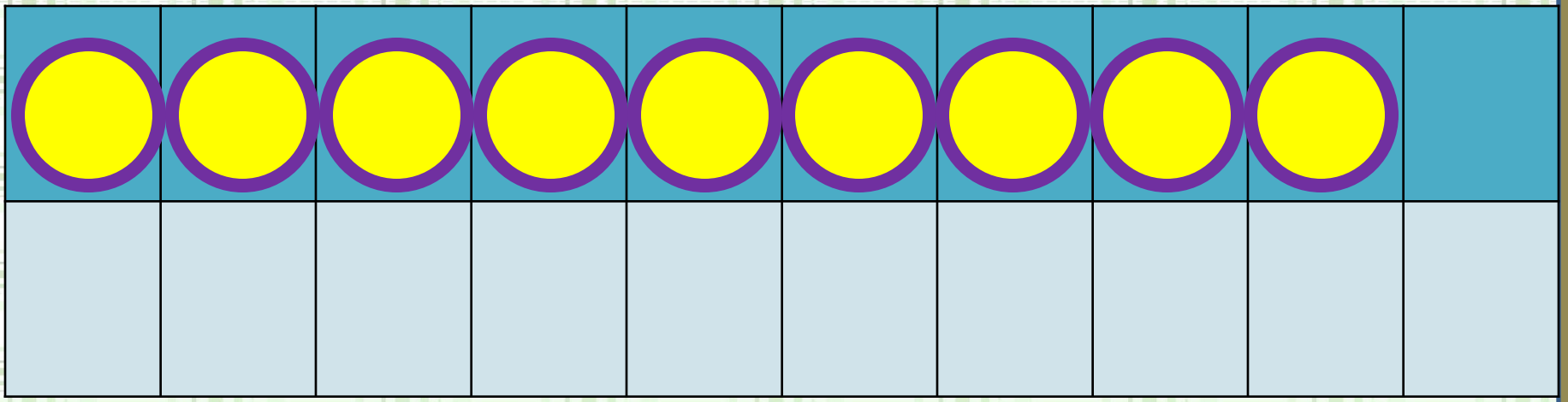

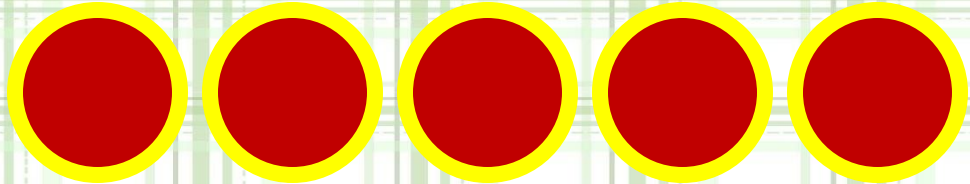

9 + 5

9 + 1 + 4

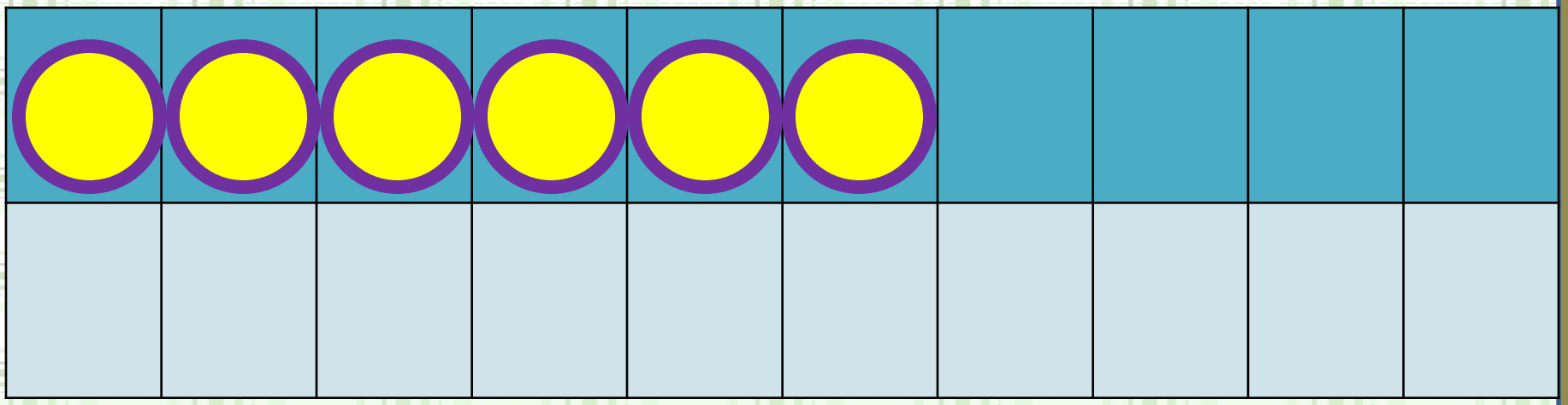

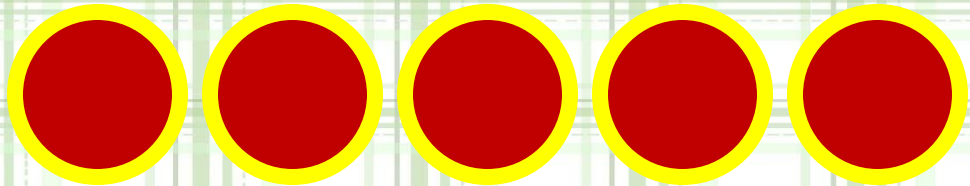

6 + 5

6 + 4 + 1

Запомни!

6 + 5 = 11

7 + 5 = 12

8 + 5 = 13

9 + 5 = 14

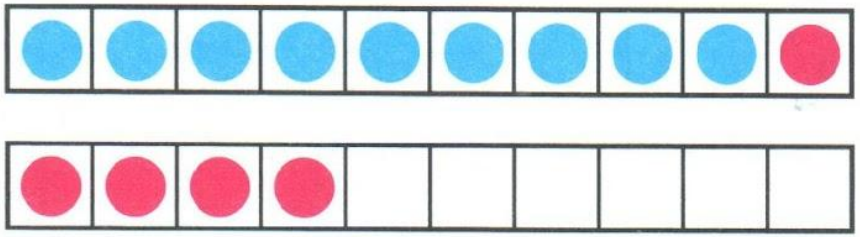

Объясни, как к числу 9 прибавить 5.

$$\frac{9 + 5}{9 + 1 + \square}$$

Рассуждая так же, вычисли.

$$\frac{8 + 5}{8 + 2 + \square} \qquad \frac{7 + 5}{7 + 3 + \square} \qquad \frac{6 + 5}{6 + \square + \square}$$

Запомни!

9+5=14	**8+5=13**	**7+5=12**	**6+5=11**

1. 8 + 2 + 6 7 + 3 + 3 14 − 4 − 5
8 + 2 + 5 7 + 3 + 4 14 − 4 − 4
8 + 2 + 4 7 + 3 + 5 14 − 4 − 3

2. Антон, Коля и Дима стреляли в цель. Сколько очков набрал каждый мальчик?

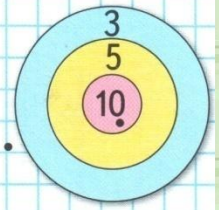

Антон

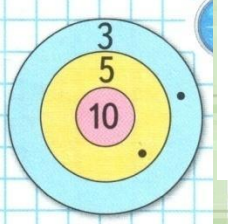

Дима

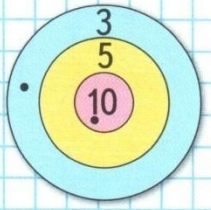

Коля

3. У Олиной кошки родились 3 рыжих котёнка и 2 пёстрых. Оля подарила 1 котёнка подруге. Сколько котят осталось?