Математика

Задачи на увеличение числа в несколько раз.

УМК «Школа России», 3 «В» класс.

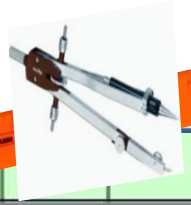

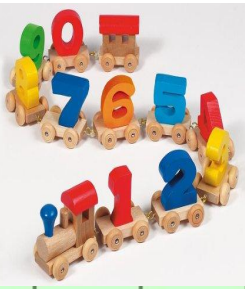

6 октября.

Минутка чистописания.

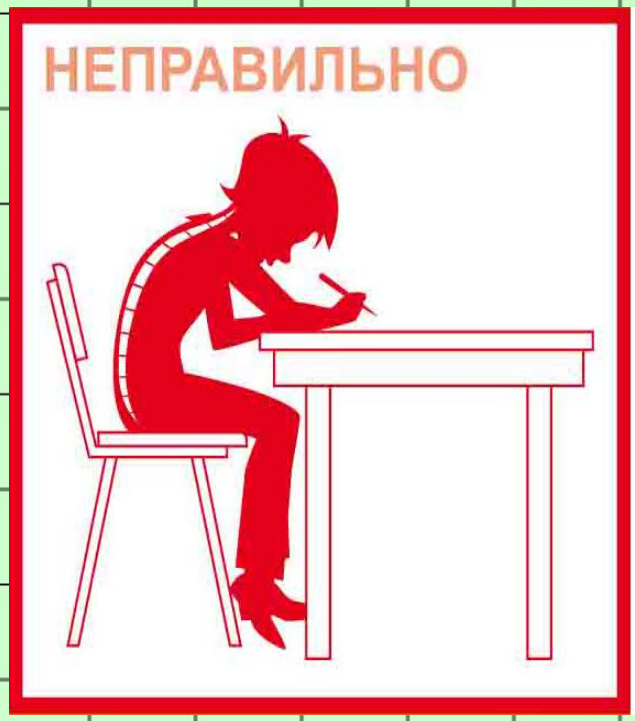

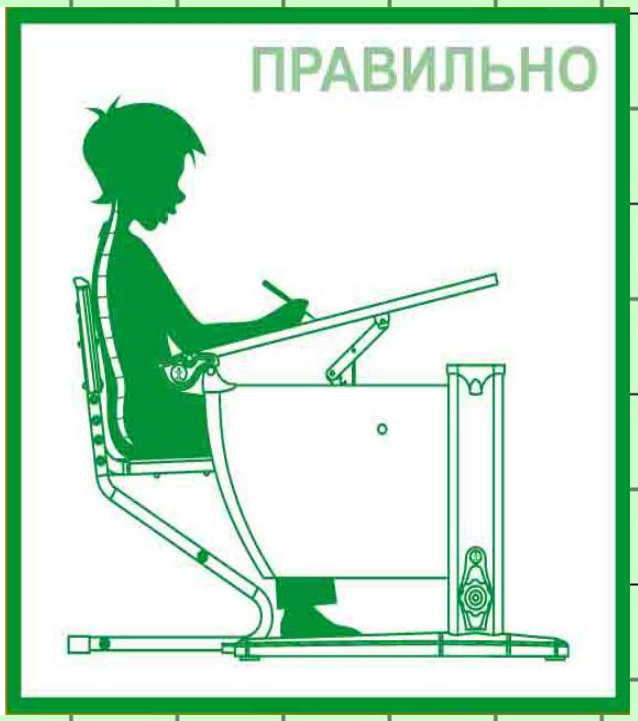

Повторение!

Сложение:

1 слагаемое,

2 слагаемое,

сумма

Вычитание:

уменьшаемое,
вычитаемое,
разность

Умножение:

1 множитель,
2 множитель,
произведение

Деление:

делимое,
делитель,
частное

Устный счёт.
Назовите числа, которые <u>не являются</u> результатом умножения на 4.

13 24 12

18 29 20

21 11 32

27 16

ПРОВЕРИМ.

13	18	29	21	11	27
ч	а	з	д	и	а

Расположи числа в порядке убывания.

29	27	21	18	13	1
з	а	д	а	ч	и

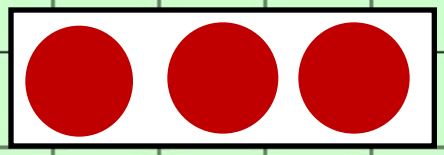

Стр. 36. Сколько красных кружков?

- 3.

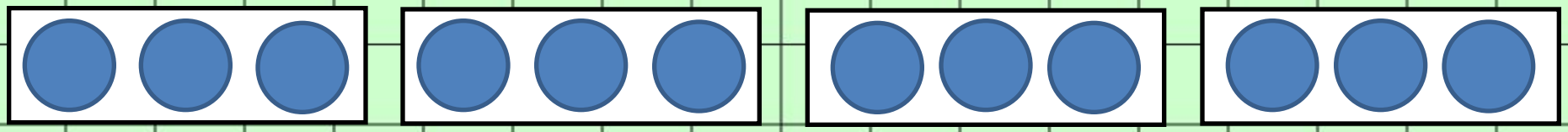

Что можно сказать о синих кружках?

Их 4 раза по 3.

Как сказать во сколько раз синих кружков больше?

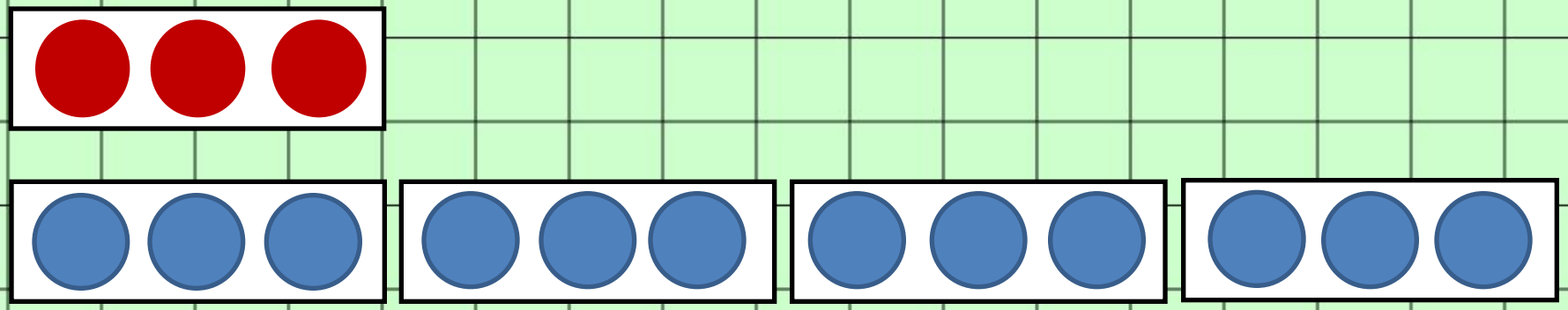

Синих кружков <u>в 4 раза больше</u>, чем красных.

Как можем узнать сколько синих кружков?

3 + 3 + 3 + 3 = 12 (кр.)

Как эту запись можно записать в виде умножения?

3• 4 = 12 (кр.)

Какой из этих способов рациональней?

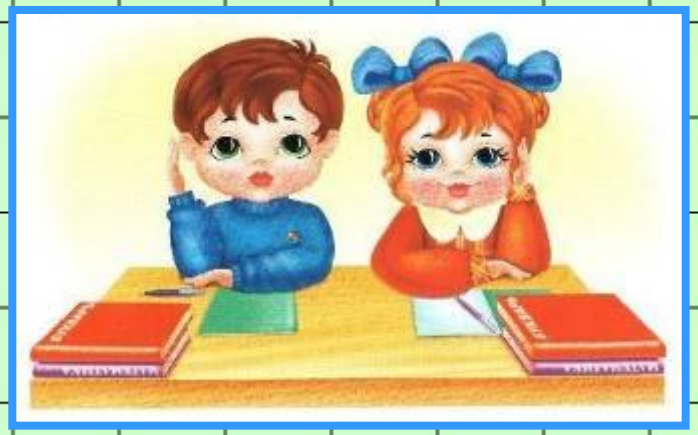

3 + 3 + 3 + 3 = 12 (кр.)

3• 4 = 12 (кр.)

Сформулируйте вывод, как решить задачу, где одно число больше другого <u>в</u> несколько раз.

Работа по учебнику.

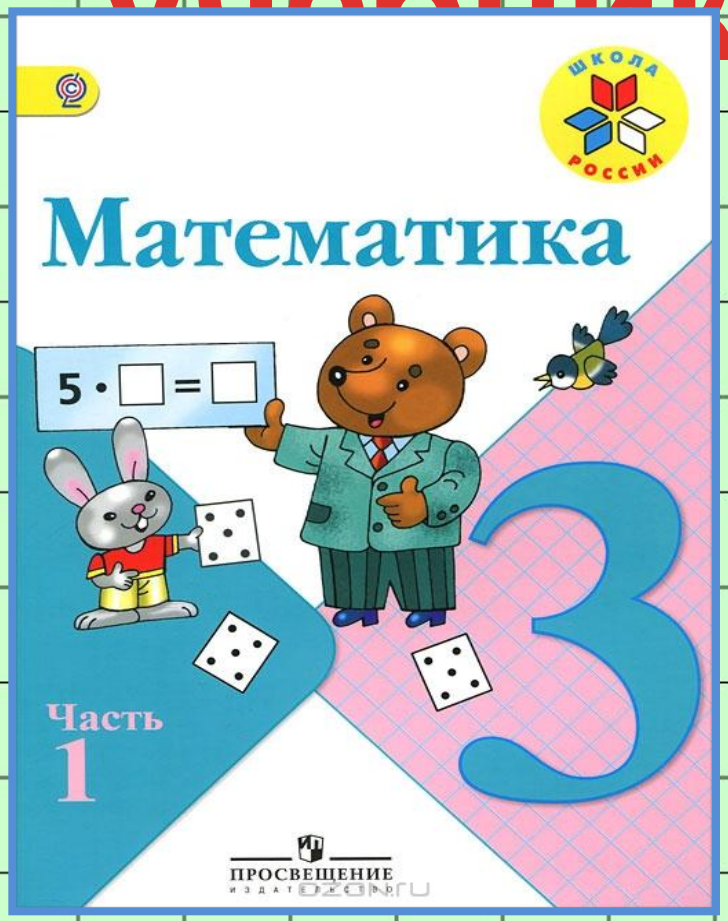

С.36 № 1.

Решаем задачу.

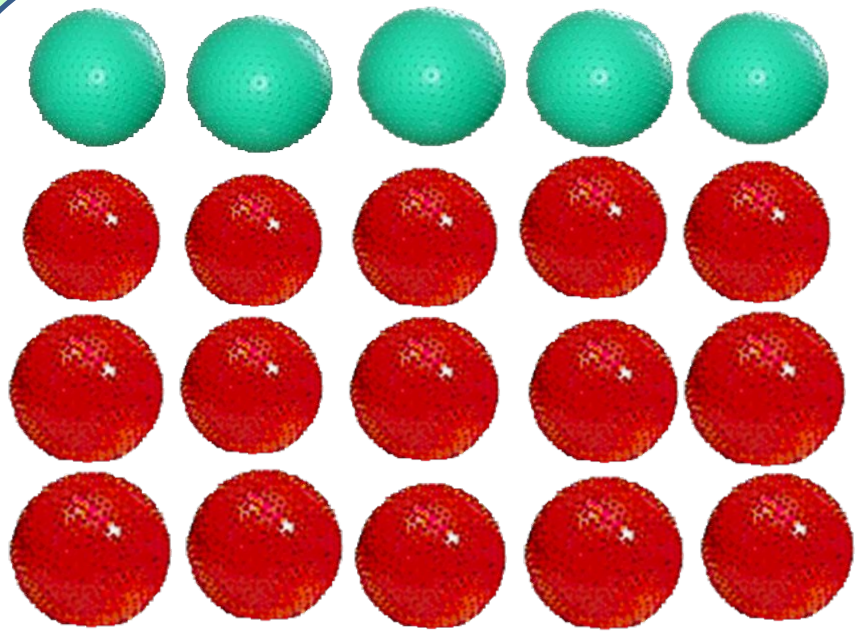

5 • 3 = 15 (м.)-красных

Ответ: 15 красных мячей купили.

Повторение.

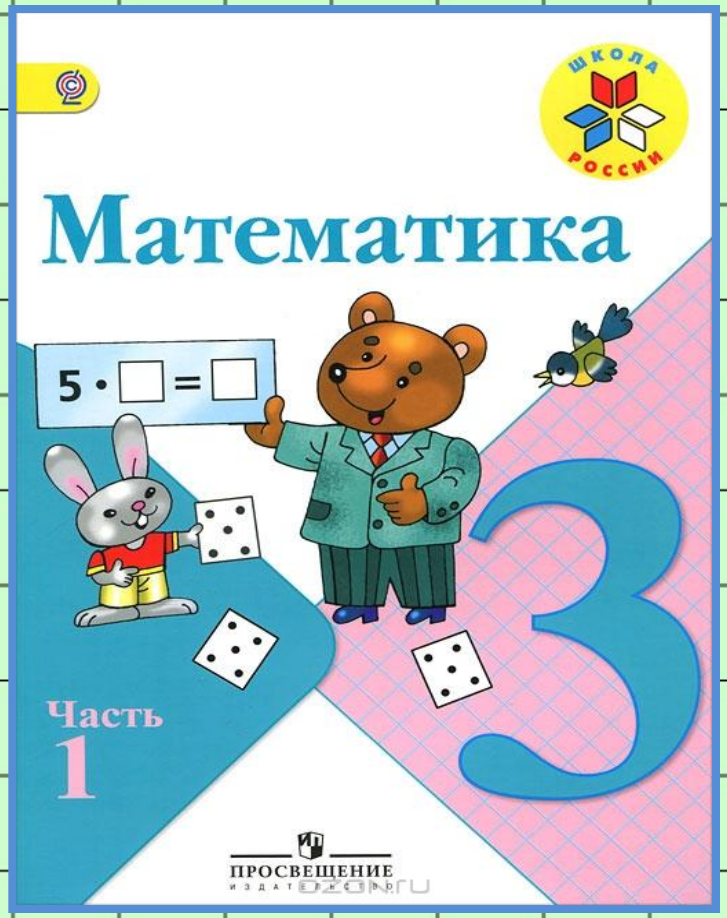

С.36 № 2 (1) .

Решение задачи.

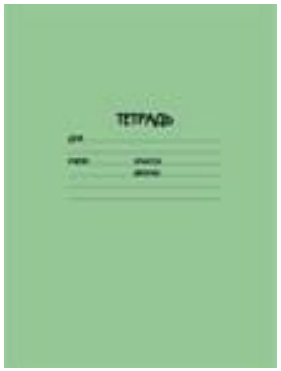

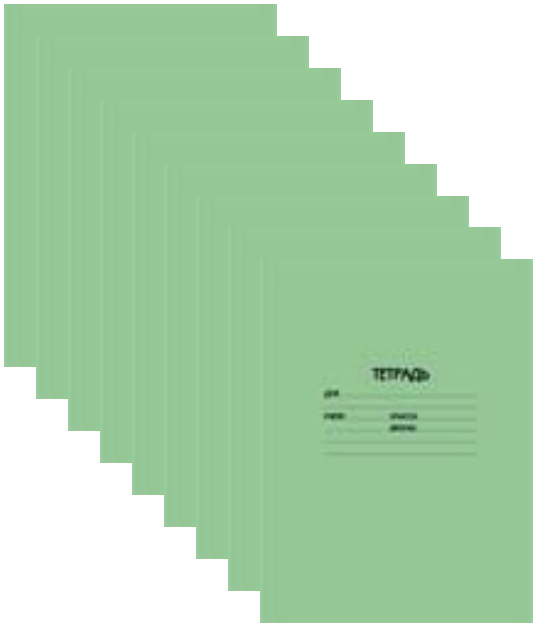

3 р.

? Р.

Цена	Количество	Стоимость
3 руб.	9	? Руб.

Самостоятельно составь и реши обратные задачи.

Цена	Количество	Стоимость
? Руб.	9 шт.	27 руб.
3 руб.	? шт.	27 руб.

Проверка.

Как узнали сколько стоит тетрадь?

27 : 9 = 3 (р.)

Как узнали сколько можно купить тетрадей на 27 р.?

27 : 3 = 9 (шт.)

Работа по учебнику.

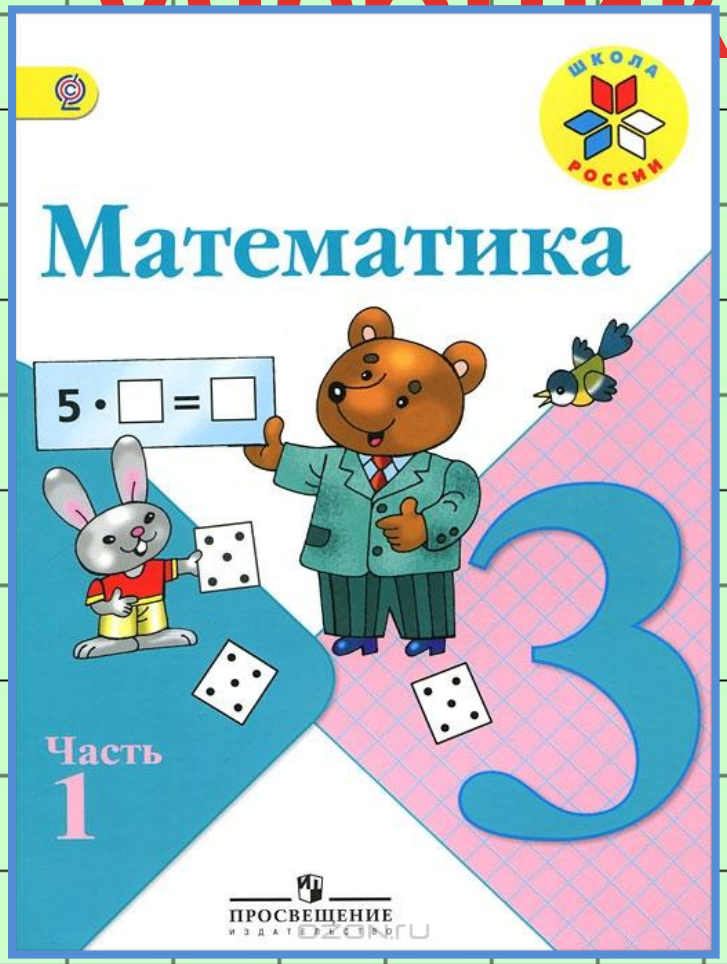

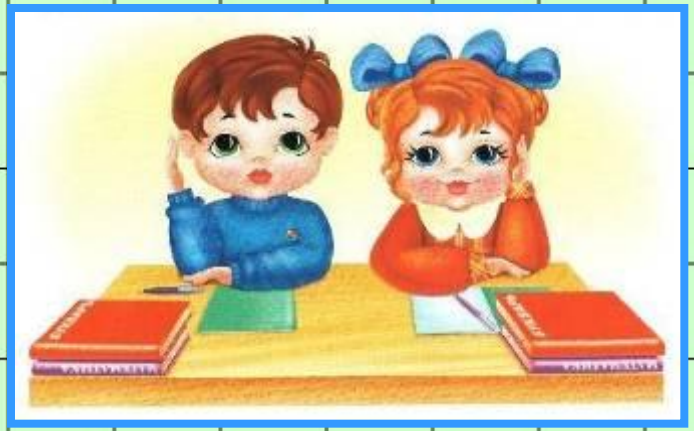

С.37 № 1.

1) У Васи 2 машинки, а у Коли **в 3 раза больше**, чем у Васи.
Сколько машинок у Коли?

У Васи

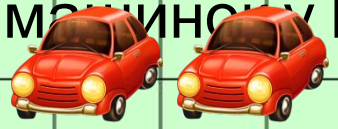

У Коли

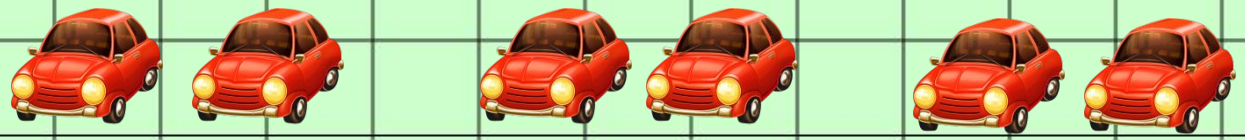

2 • 3 = 6 (м.)

Ответ: 6 машин у Коли

2) У Вити 2 машинки, а у Миши **на 3** машинки **больше**, чем у Вити. Сколько машинок у Миши?

У Вити

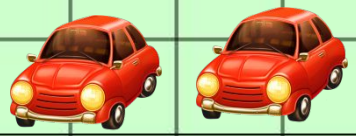

У Миши

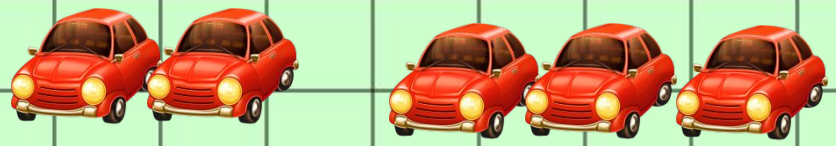

2 + 3 = 5 (м.)

Ответ: 5 машинок у

Краткая запись

У Васи - 2 машинки

У Коли - ? в 3 раза больше,чем

Решение:

2х3=6 (маш.) – у Коли

Ответ: у Коли было 6 машинок.

У Вити- 2 машинки

У Миши- ? на 3 м. больше,чем

Решение:

2+3=5 (маш.)- у Миши.

Ответ: 5 машинок было у Миши.

ВЫВОД

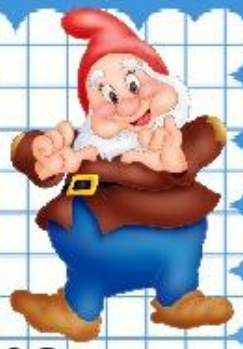

ЗАПОМНИ

Увеличить число на несколько единиц – значит прибавить

$$a + b$$

Увеличить число в несколько раз – значит умножить

$$a \cdot b$$

Итог урока:

На уроке я узнал…

(вспомните вывод, и выучите его наизусть)

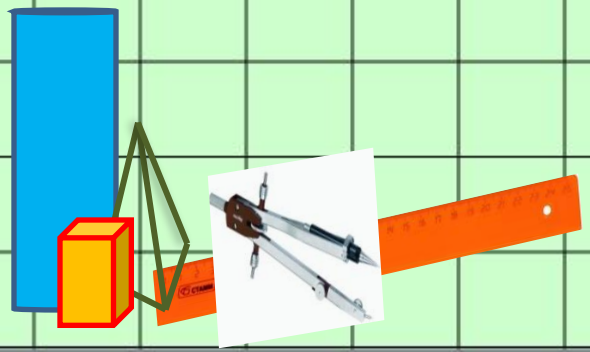

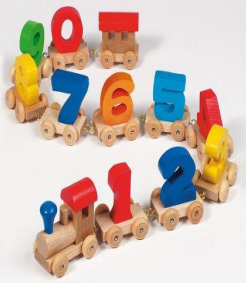

Самооценка

Метод «Светофор»

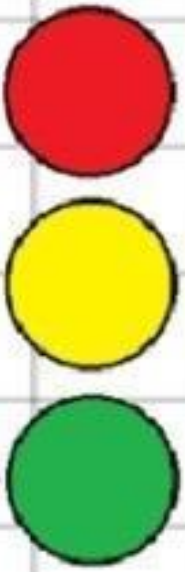

красный сигнал- если трудно, нужна помощь

жёлтый сигнал- если понятно не всё, нужен совет

зелёный сигнал- всё понятно, цель достигнута, могу помочь

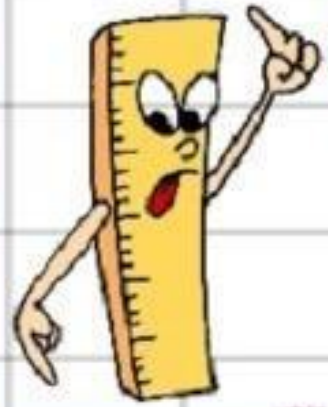

Молодцы!

Спасибо за урок!

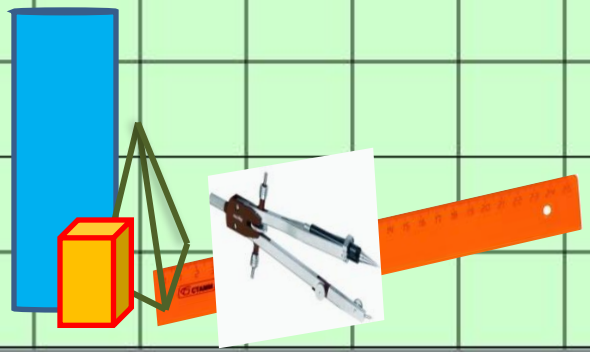

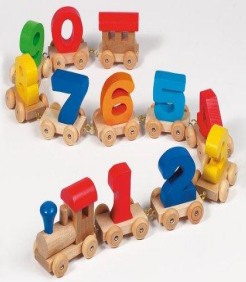