Австралия: образ материка

Презентация Алгаскиной Г.Ф.
МБОУ «Крайнешешмарская ООШ»

План описания материка

1. Положение относительно экватора; тропиков; нулевого меридиана;
2. Крайние точки материка и их координаты;
3. Вычислить протяженность материка с С на Ю по меридиану 142° в. д. и с З на В по параллели 26°ю.ш.;

- 4. В каких климатических поясах располагается?
- 5. Расположение материка относительно других материков.

Физическая карта Австралии

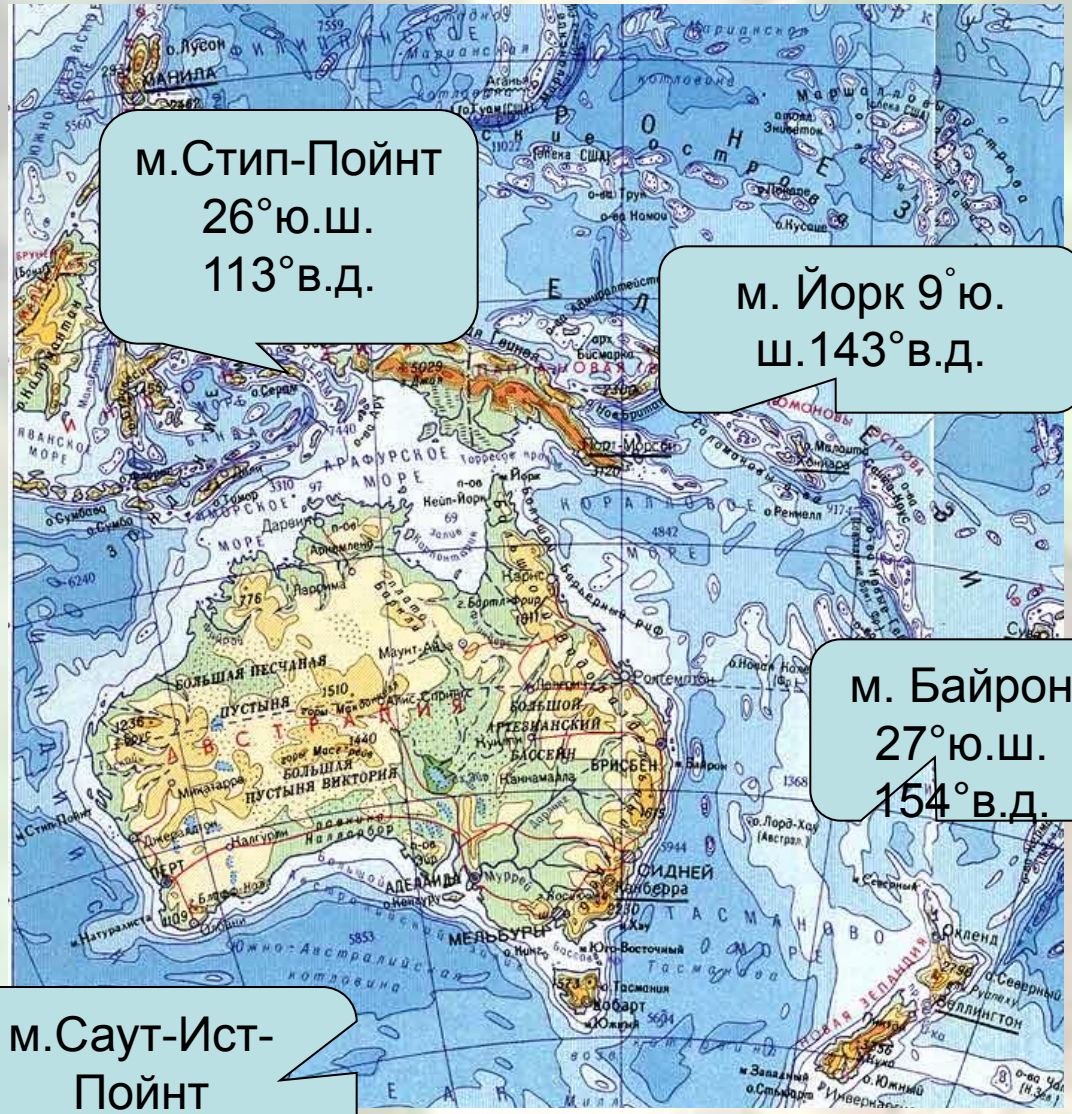

Площадь с островами 8,89 млн. км^2, без островов 7,63 млн.км^2.

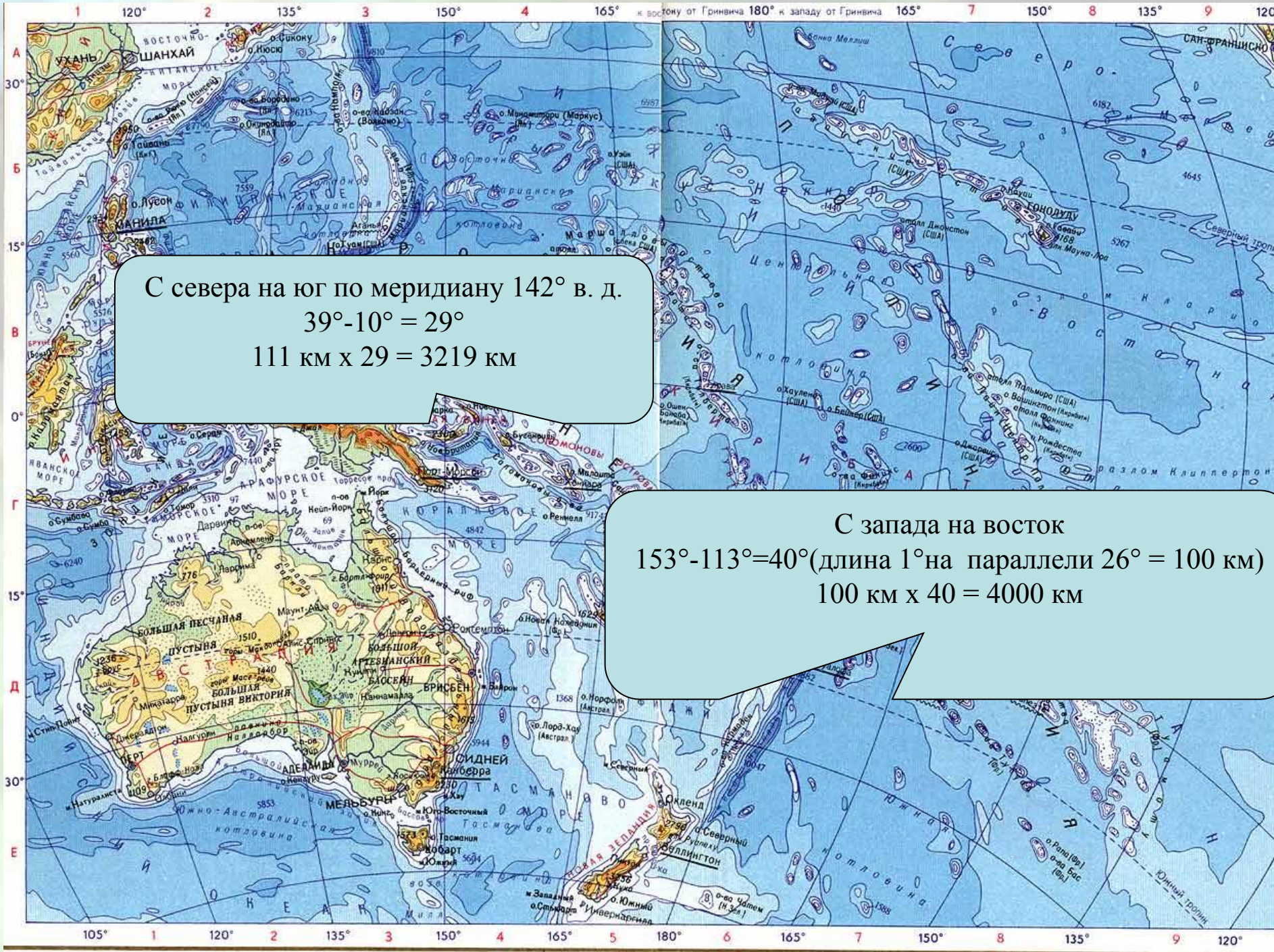
С севера на юг по меридиану 142° в. д.
39°-10° = 29°
111 км х 29 = 3219 км
С запада на восток
153°-113°=40°(длина 1°на параллели 26° = 100 км)
100 км х 40 = 4000 км
ШАНХАЙ
МАНИЛА
ГОНОЛУЛУ
САН-ФРАНЦИСКО
СИДНЕЙ
МЕЛЬБУРН
ПЕРТ
АДЕЛАИДА
БРИСБЕН
Канберра
Веллингтон
Окленд
Хобарт
Порт-Морсби
Маунт-Ад
Рокгемптон
Большая песчаная пустыня
Большая пустыня Виктория
Большой Артезианский бассейн
Коралловое море
Арафурское море
Тасманово море
Новая Зеландия
Южно-Австралийская котловина
Тасманова котловина
Центральная Тихоокеанская котловина
Восточно-Тихоокеанское поднятие
Разлом Клиппертон
Южный тропик
Северный тропик
Экватор

Рельеф

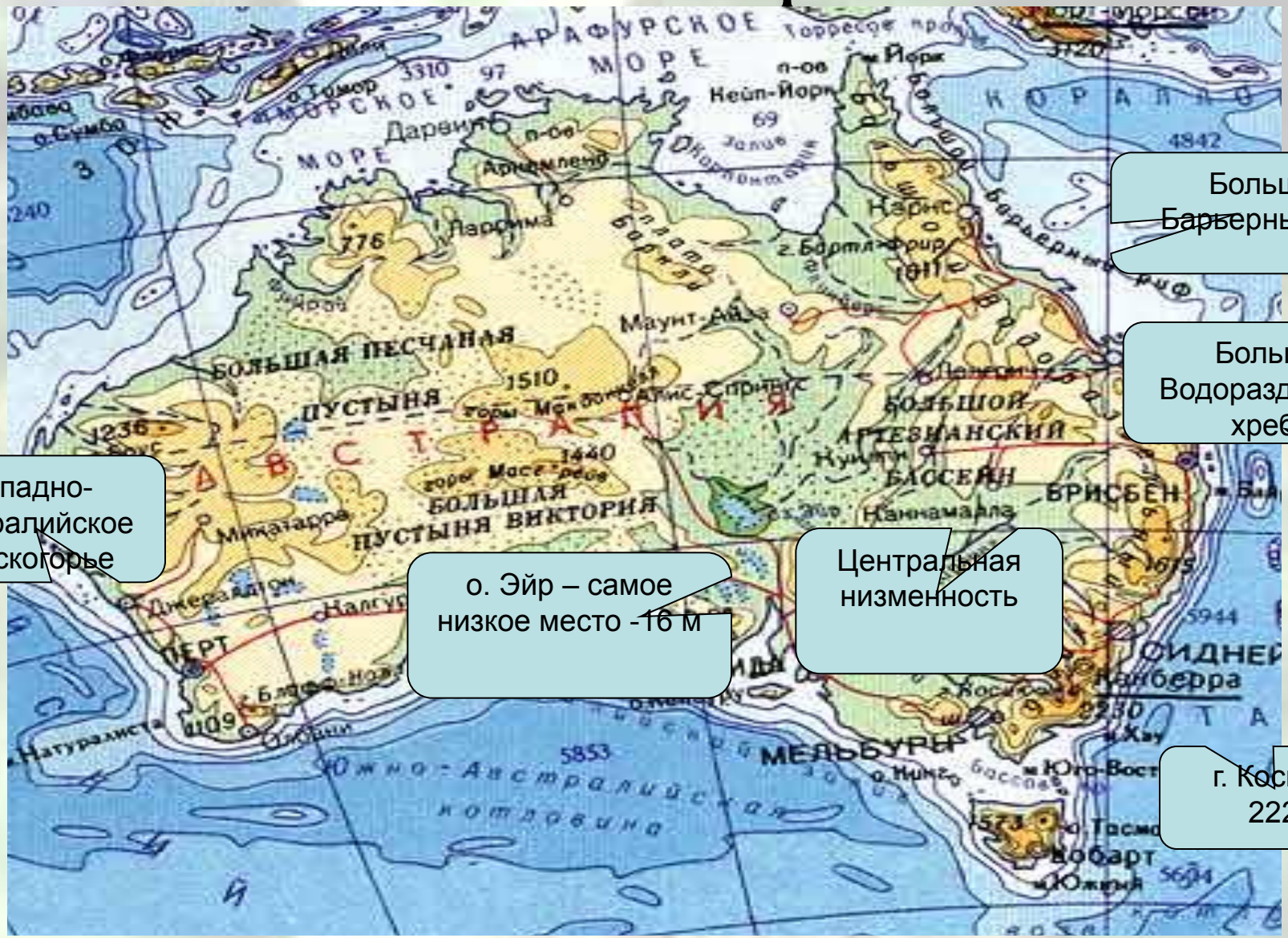
АРАФУРСКОЕ МОРЕ
Кейп-Йорк
Дарвин
Арнемленд
Ларсима
Карнс
Большая Песчаная пустыня
Большая пустыня Виктория
Большой Артезианский бассейн
Брисбен
Канберра
Мельбурн
Сидней
Перт
Хобарт
Южно-Австралийская котловина
Большой Барьерный риф
Большой Водораздельный хребет
Западно-Австралийское плоскогорье
о. Эйр – самое низкое место -16 м
Центральная низменность
г. Косцюшко 2228 м

Полезные ископаемые

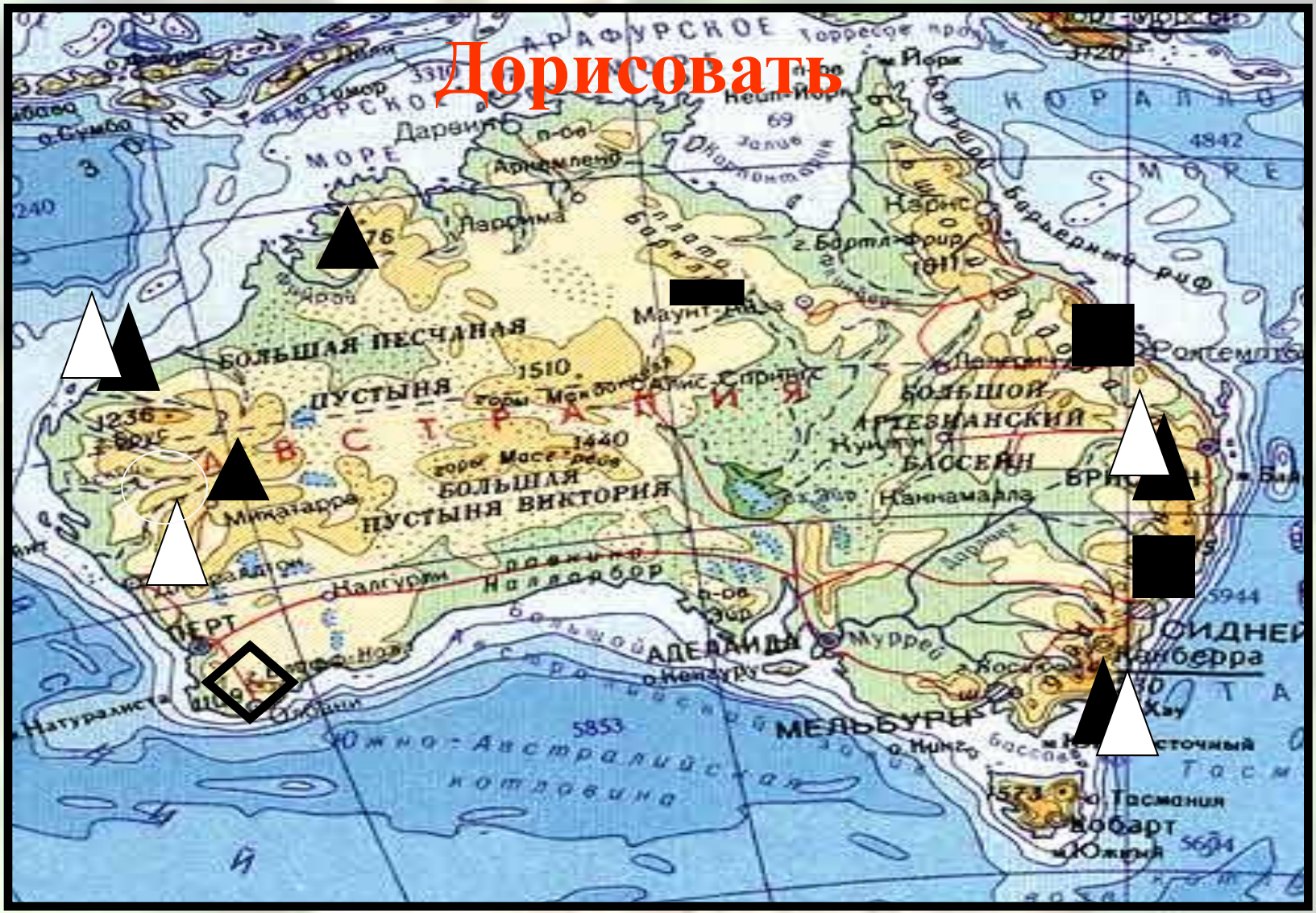

Своеобразный органический мир

Реликты - животные и растения, сохранившихся от прошлых геологических эпох.

Мезозойская эра

Ехидна

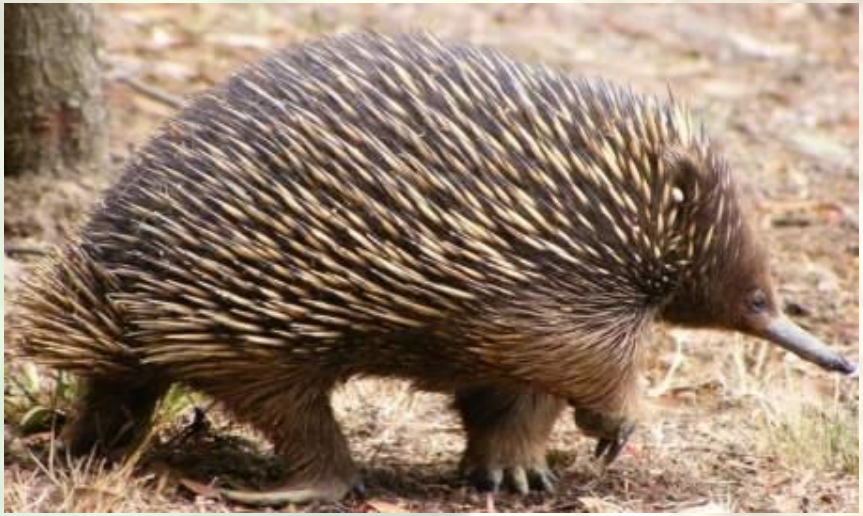

Утконос

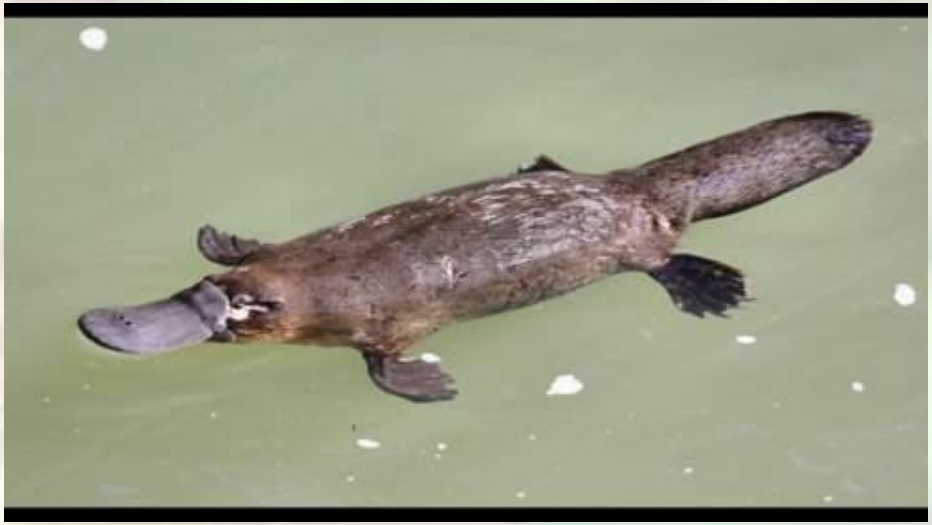

Малонаселенный (заселенный)

Маленький

Удаленный

Пустынный

Засушливый

Старый по геологическому возрасту

Австралия - самый… материк

Маловодный

Низкий

Страна, занимающая целый материк

Плоский

Спокойный

Своеобразный органический мир