Тема:
«Понятия «равно», «не равно»

Задание 3

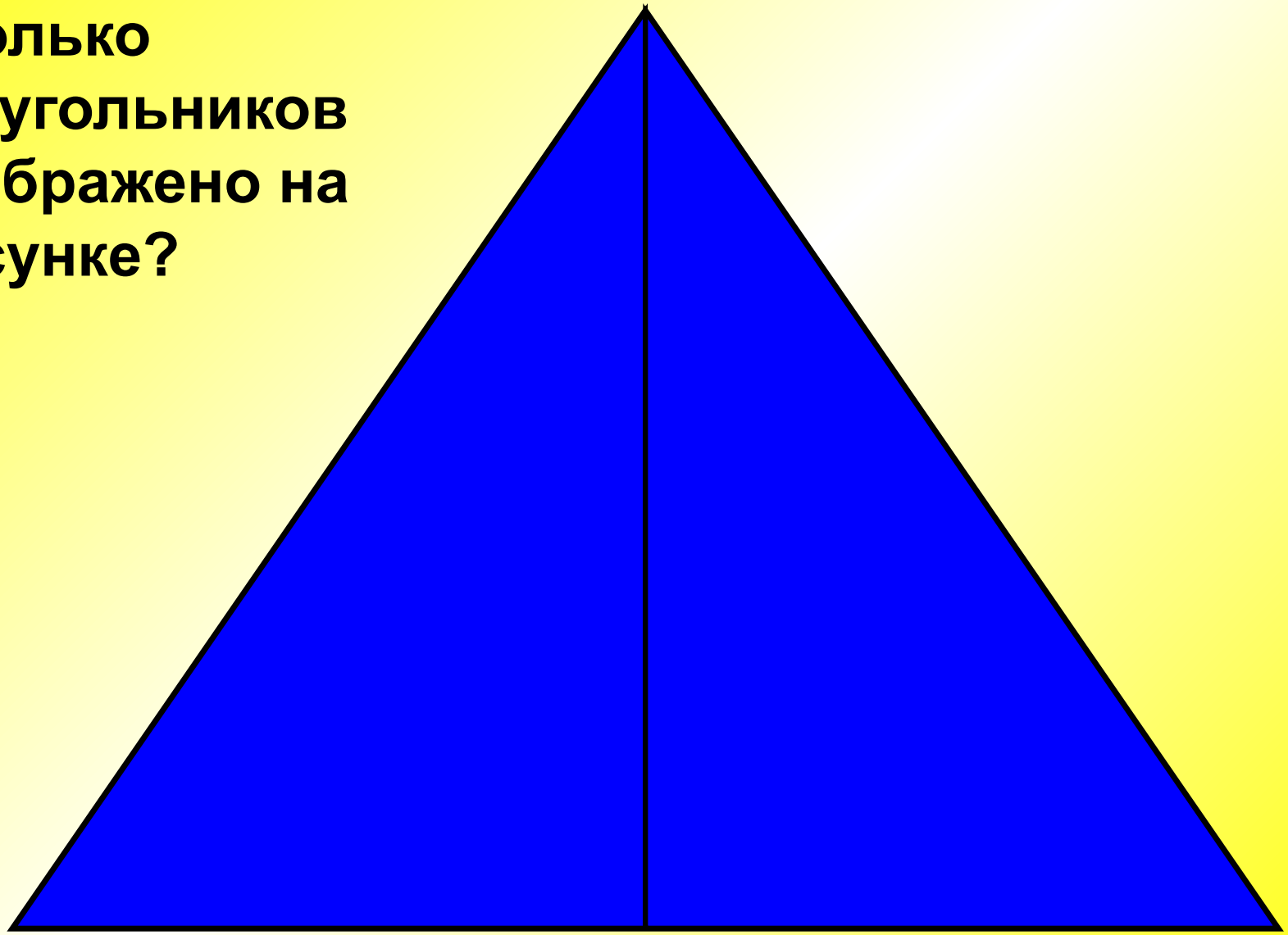

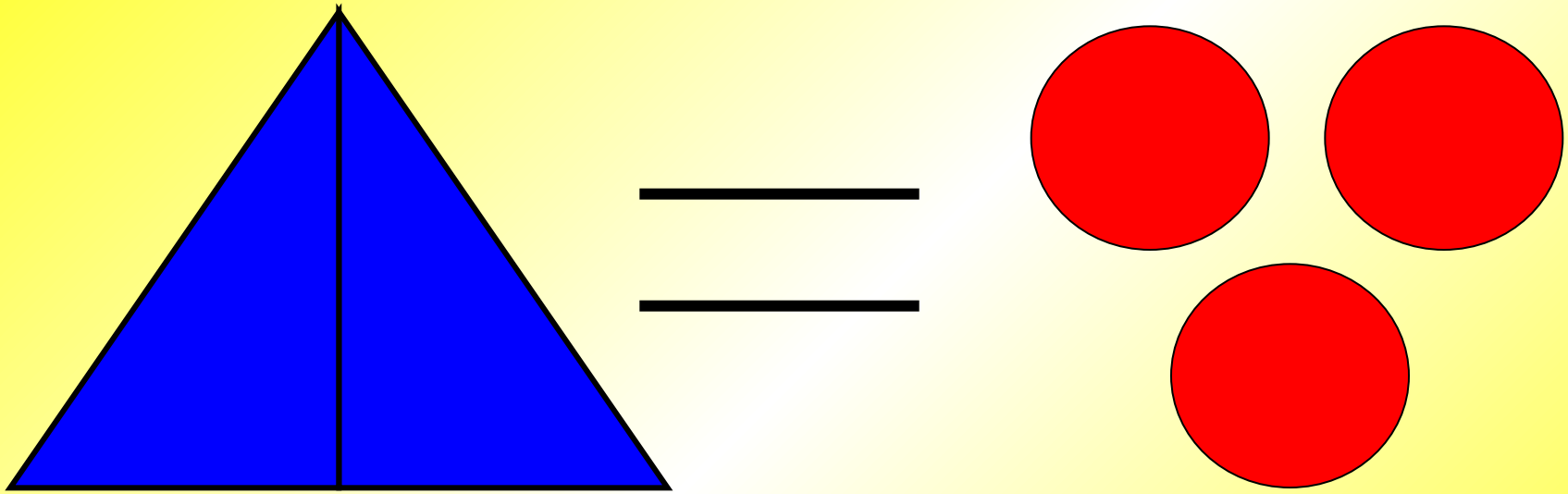

Сколько треугольников изображено на рисунке?

Игра «Хлопни столько же»

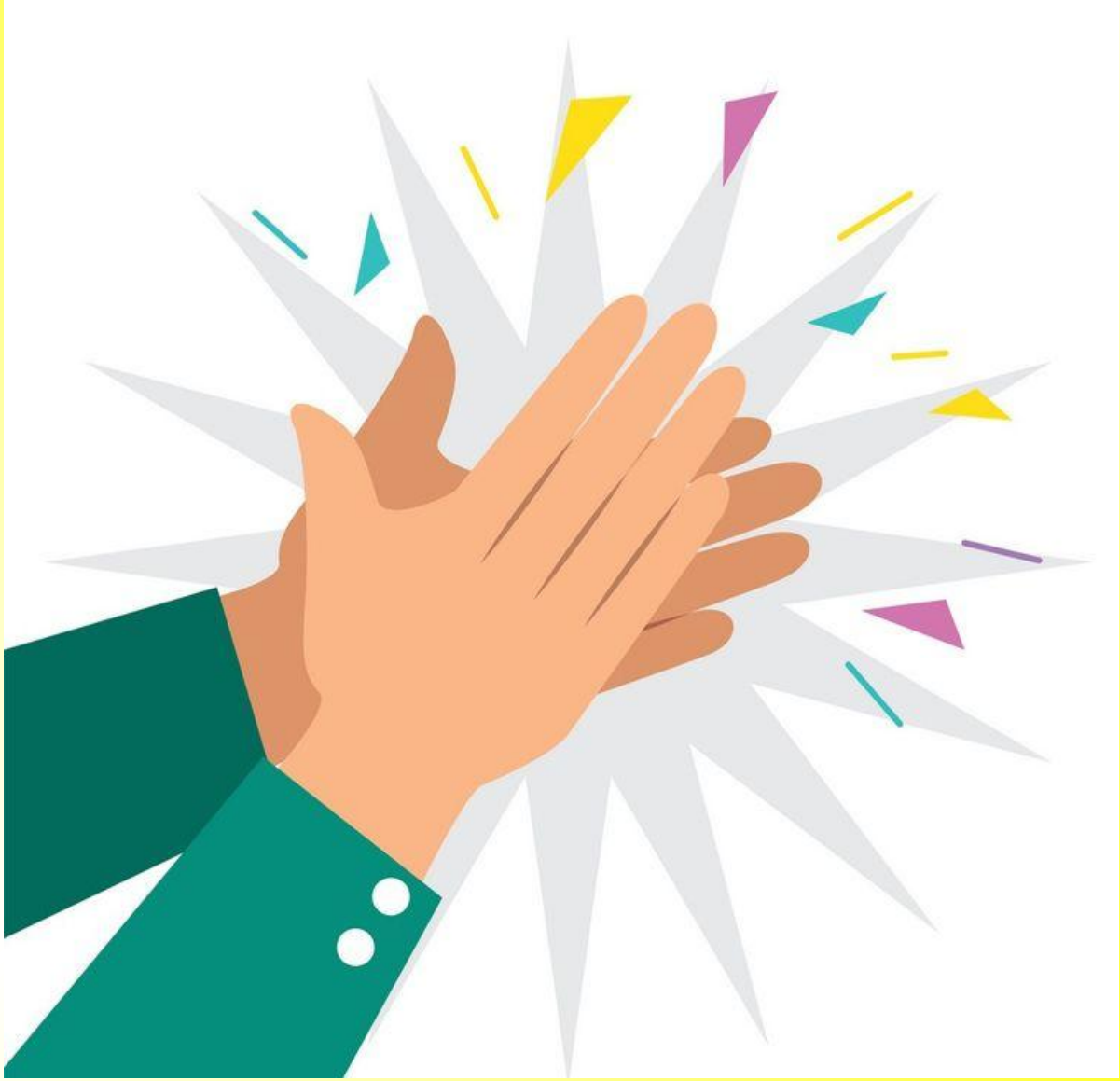

Игра «Хлопни столько же»

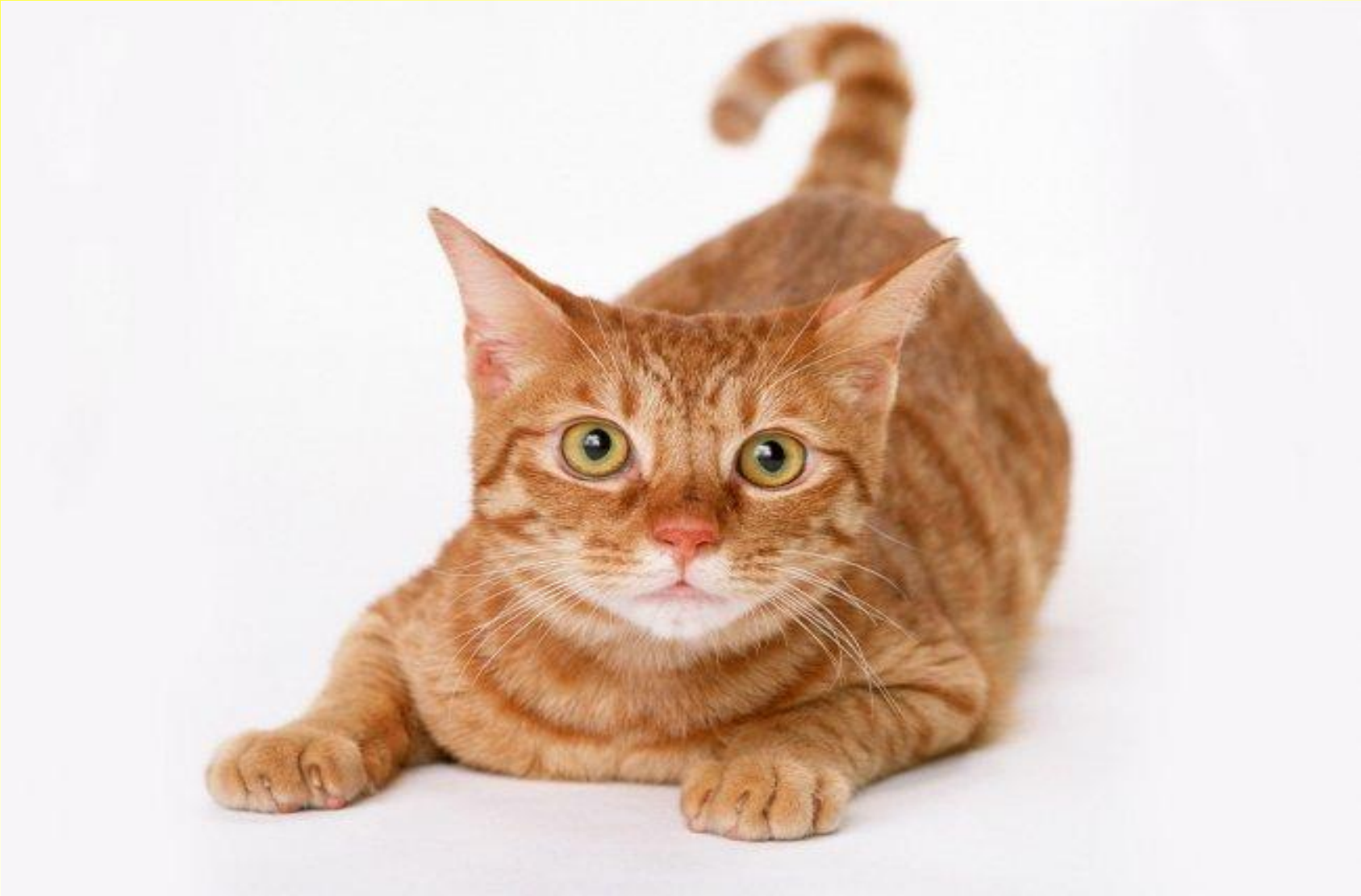

- Сколько хвостов у кота;

Игра «Хлопни столько же»

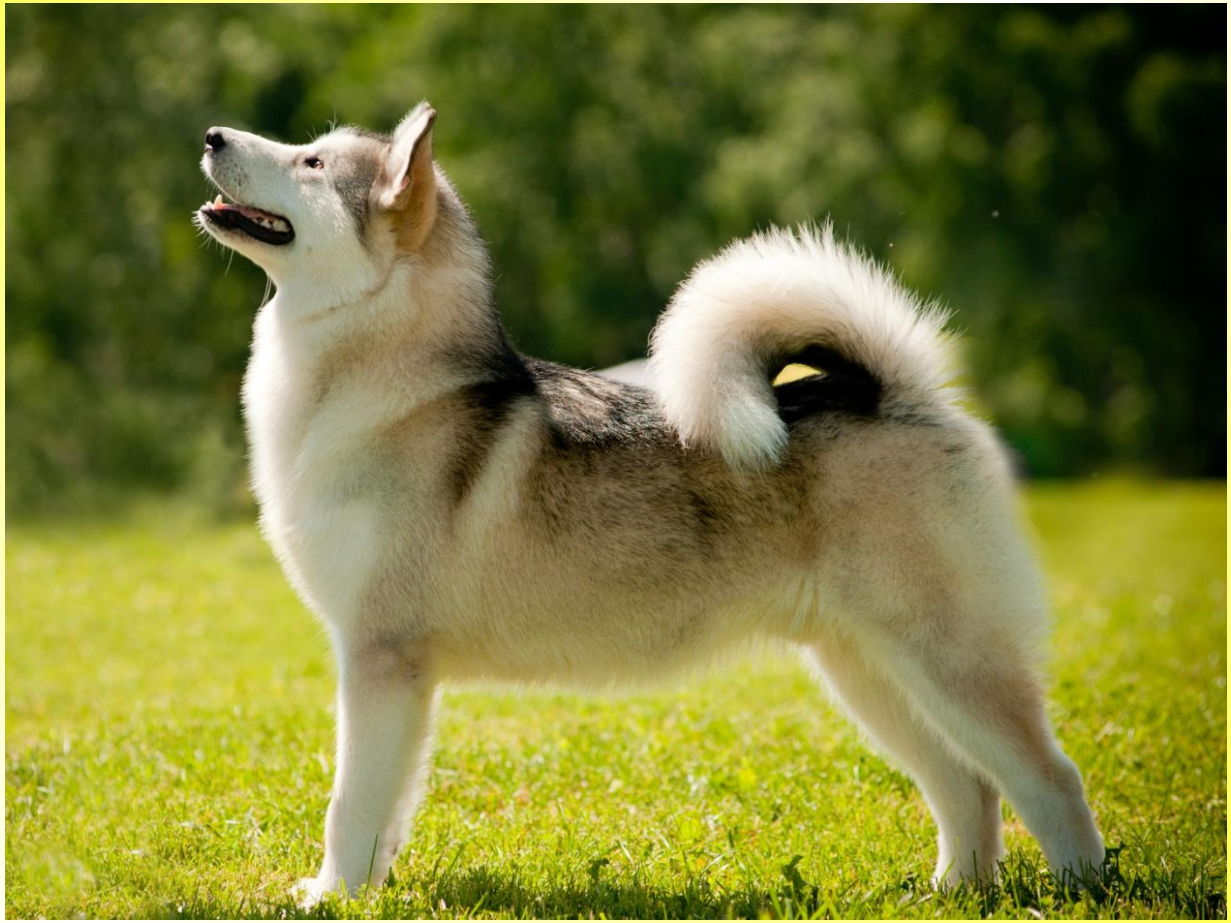

- Сколько лап у собаки;

Игра «Хлопни столько же»

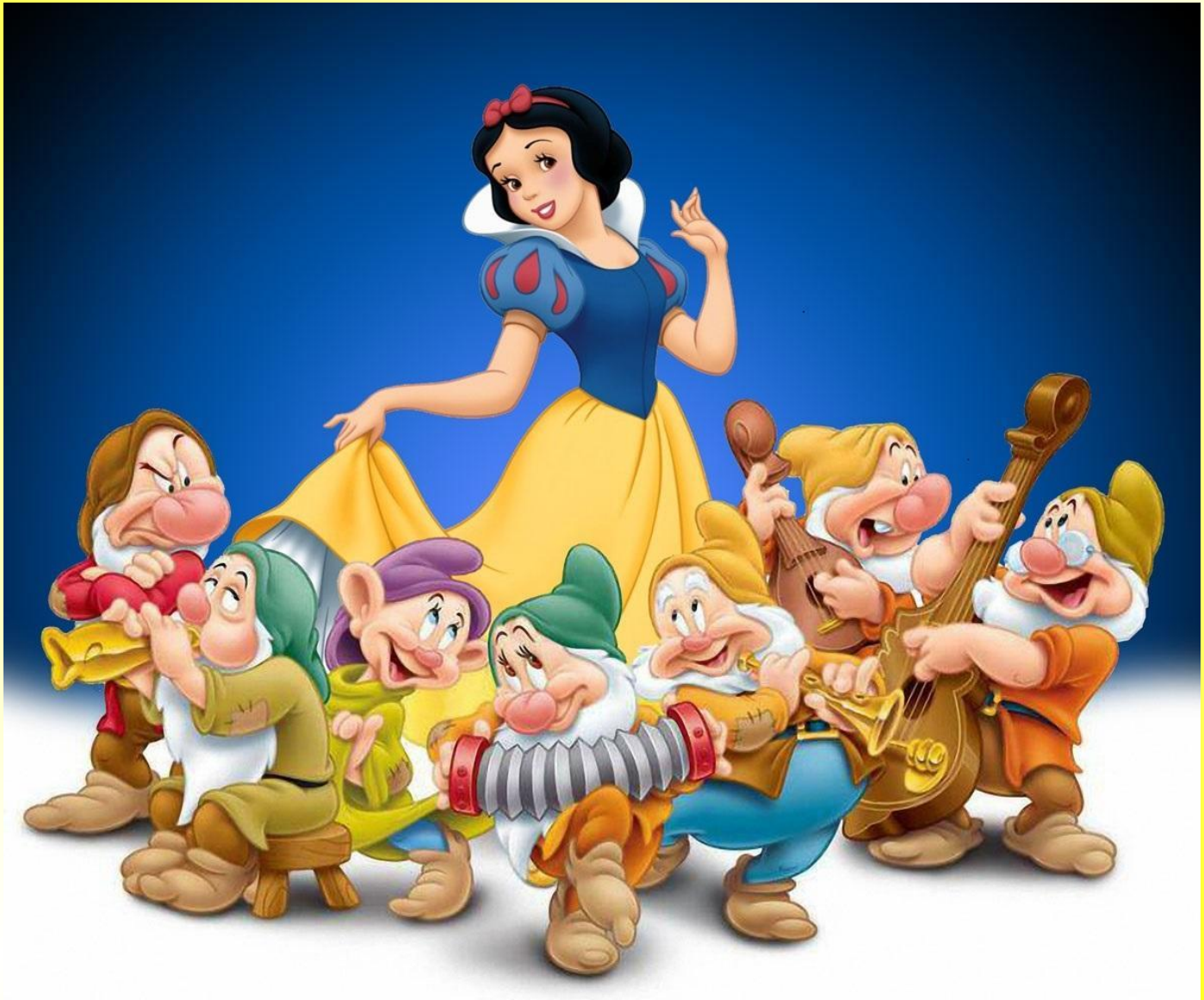

- Сколько гномов было у Белоснежки;

Игра «Хлопни столько же»

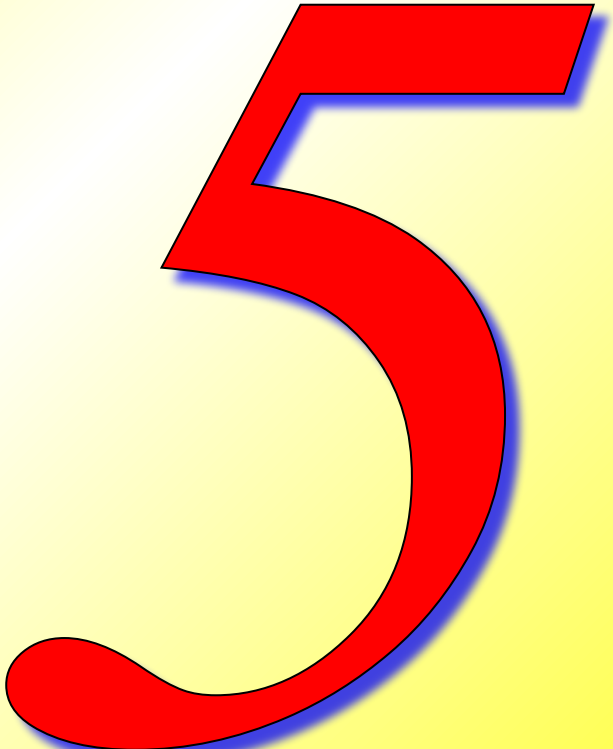

- Какая самая хорошая оценка в школе;

Игра «Хлопни столько же»

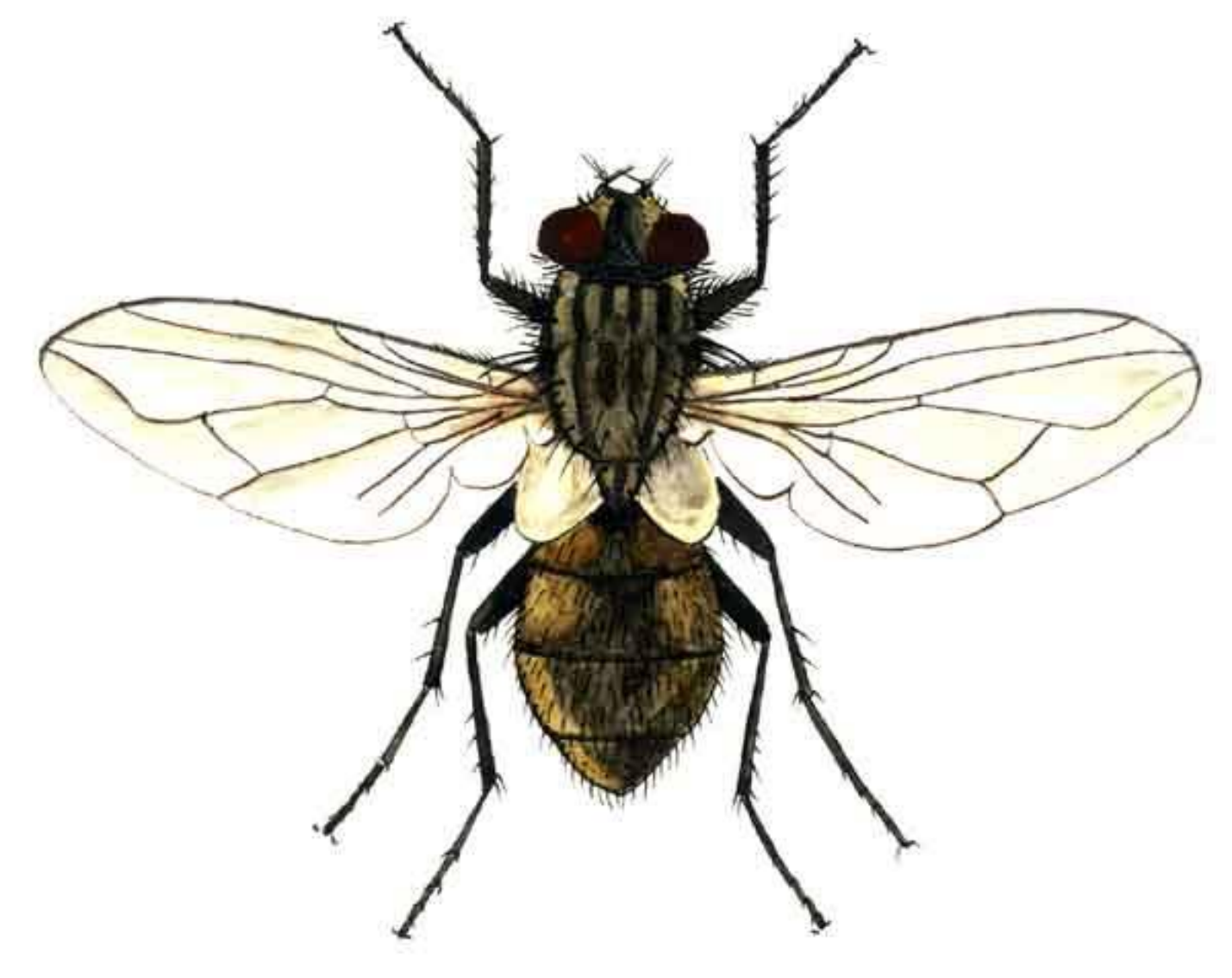

- Сколько лап у мухи (6);

Игра «Хлопни столько же»

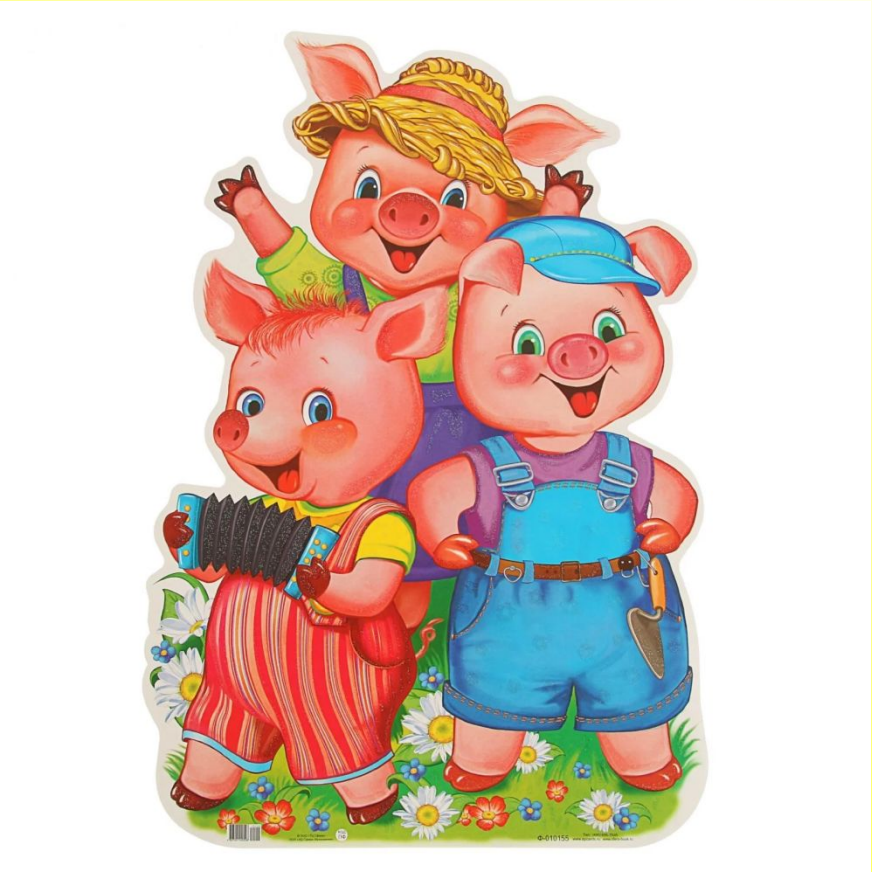

- Сколько было поросят в сказке про волка и поросят

Задачка:

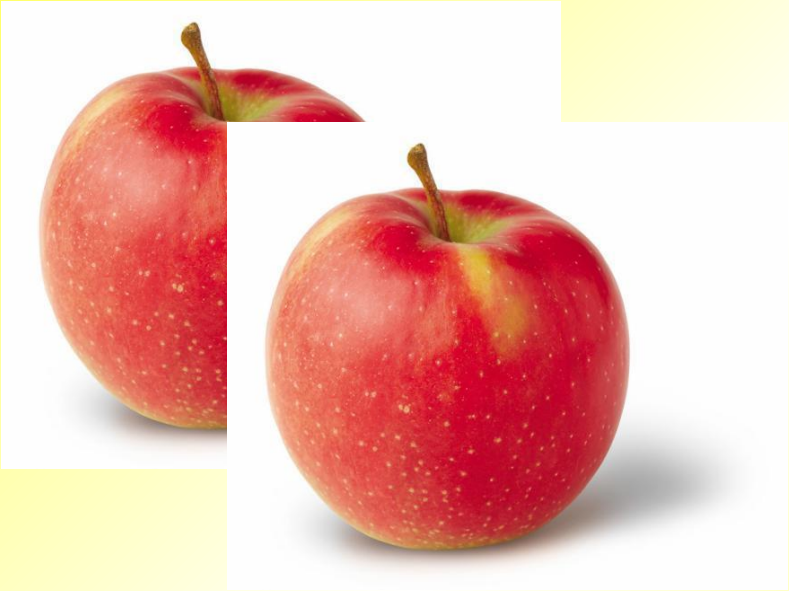

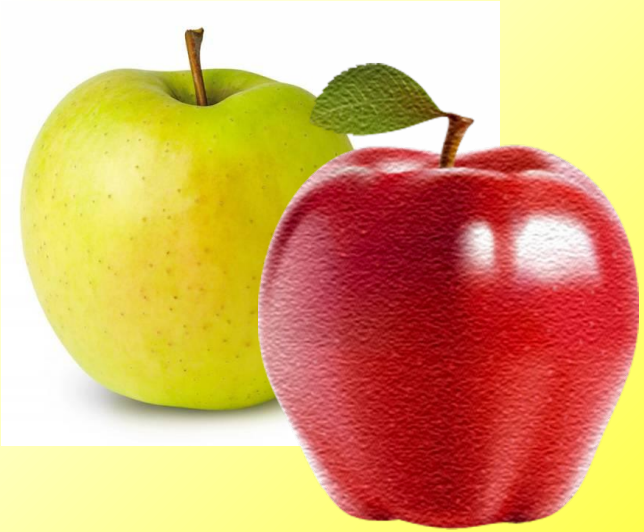

- У Маши 2 яблока, а у Саши столько же. Сколько у Саши?

Поставь знак = или ≠

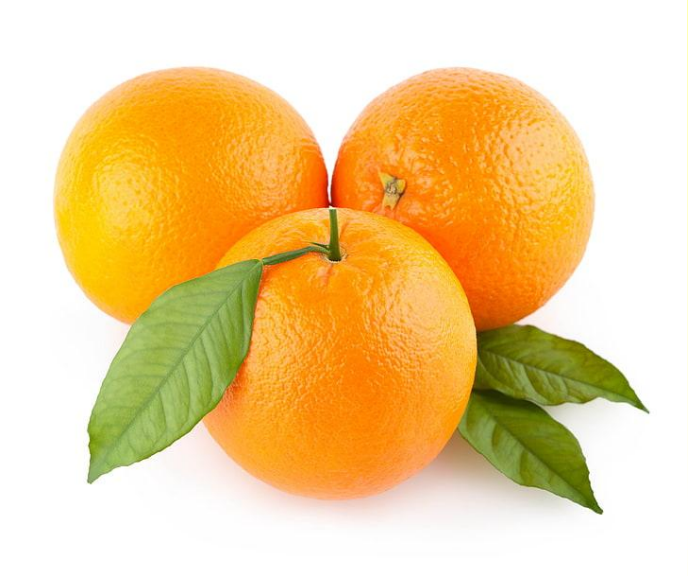

=

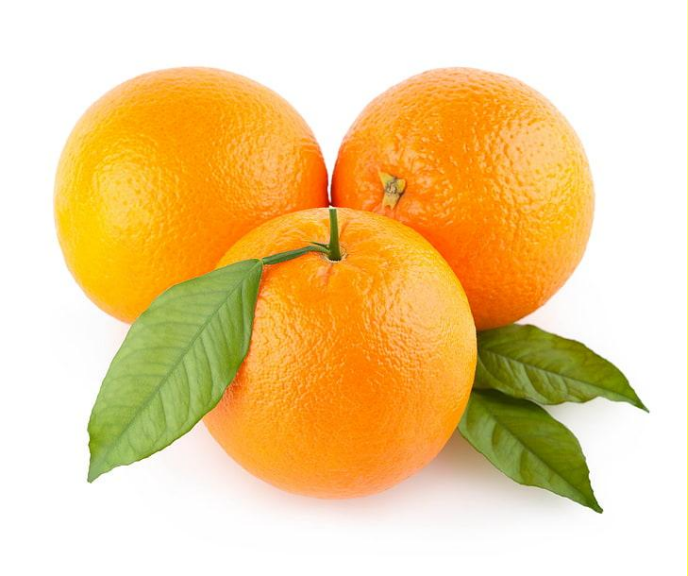

Поставь знак = или ≠

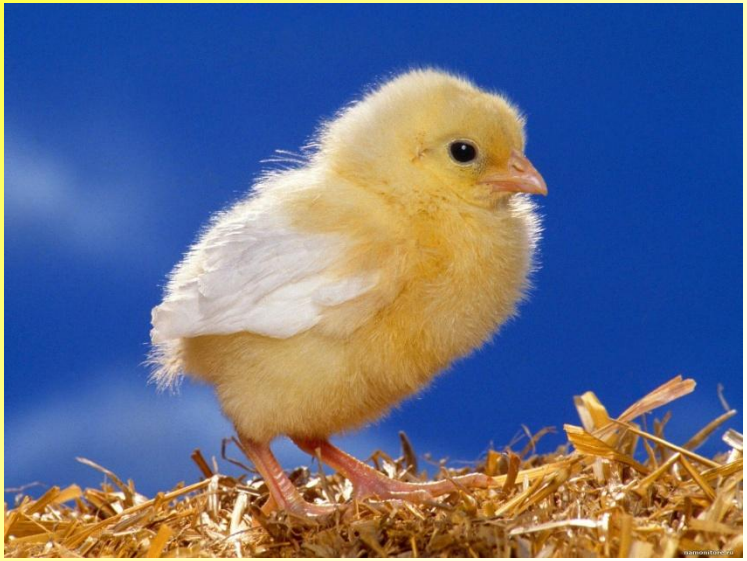

≠

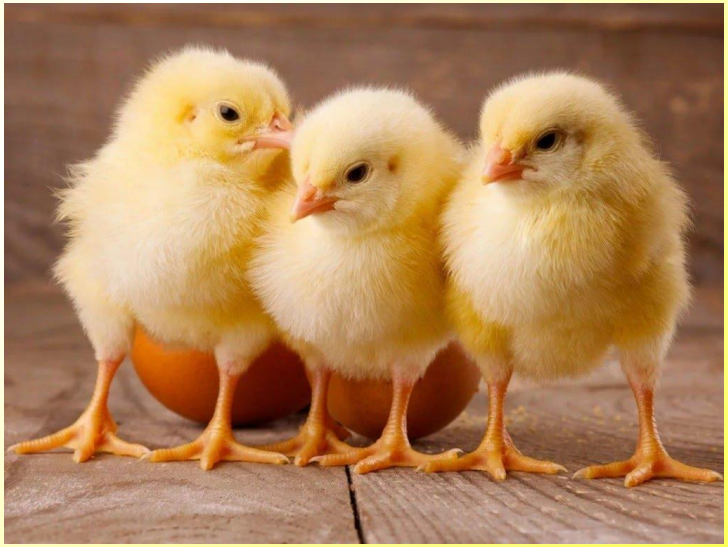

Спасибо за урок!

До новых встреч!