Практикум по исторической географии. Темы 26-30:

Тема 26. Советское государство в период НЭПа (1921-1929 гг.)
Тема 27. СССР в период первых пятилеток (1929-1939 гг.)
Тема 28. Международные отношения и советская внешняя политика в 1920-х — 1930-х гг.
Тема 29. СССР во Второй мировой войне (1939-1945 гг.)
Тема 30. СССР в период позднего сталинизма (1945-1953 гг.)

Автор разработки: Маховиков Д.В. https://vk.com/d_makhovikov
Сообщество для подготовки к ЕГЭ по истории: https://vk.com/clubege2019history

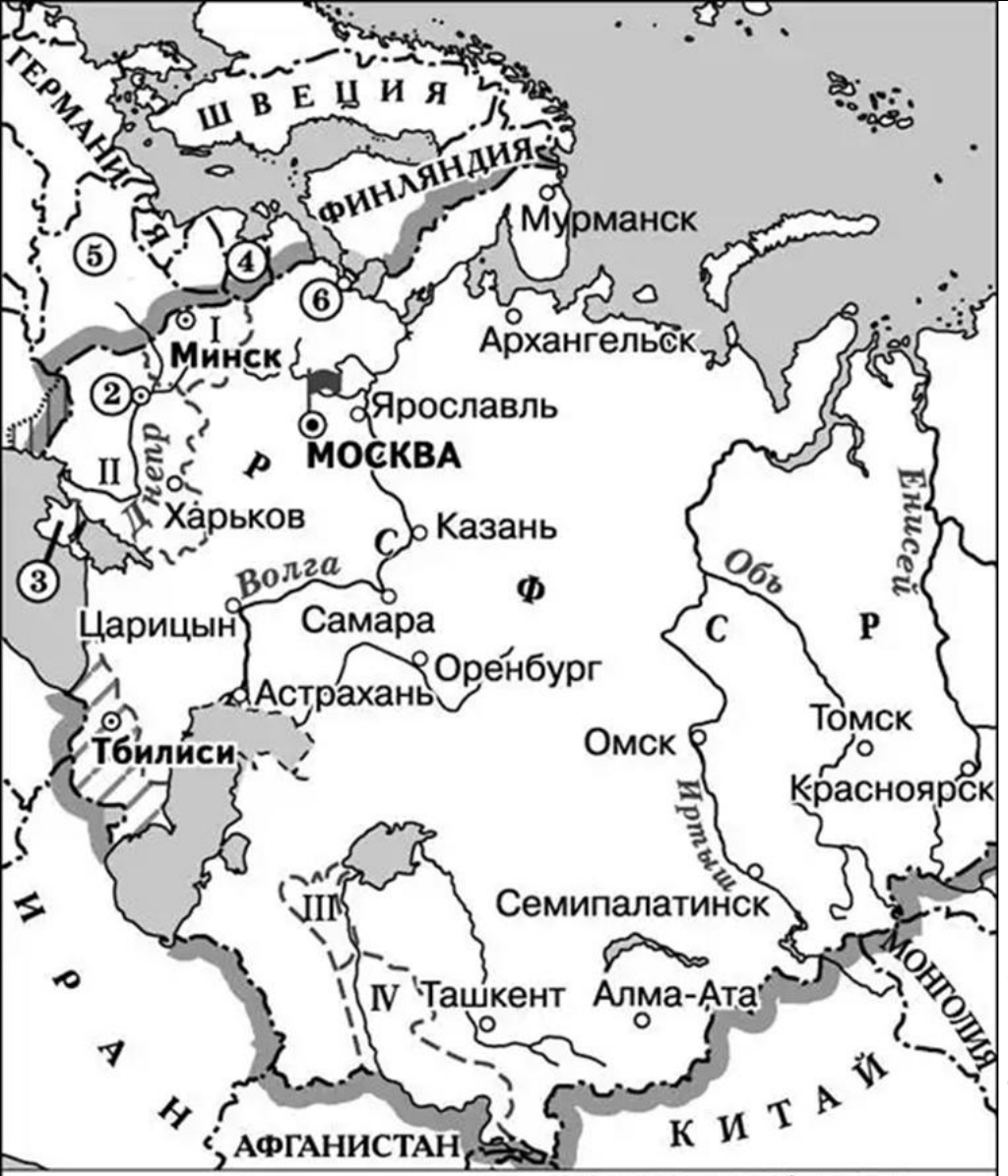

№ 13. Заполните пропуск в предложении (укажите десятилетие): «Историческая ситуация, обозначенная на схеме, относится к тысяча девятьсот _____ годам». Ответ запишите словом.

№ 14. Укажите название государства, обозначенного на схеме цифрой «5».

№ 15. Укажите фамилию военачальника, войска которого на заключительном этапе Гражданской войны были разгромлены Красной армией на территории, обозначенной на схеме цифрой «3».

№ 16. Какие суждения, относящиеся к схеме, являются верными? Выберите три суждения из шести предложенных.

1) Государство, обозначенное на схеме цифрой «4», вошло в состав СССР в 1940 г.

2) Штриховкой, обозначенной в легенде схемы цифрой «1», показана только территория Грузии.

3) Город, обозначенный на схеме цифрой «6», до 1918 г. был столицей России.

4) Город, обозначенный на схеме цифрой «2», вошёл в состав России в XVII в.

5) Территория Бессарабии, заштрихованная на схеме, вошла в состав СССР в 1945 г.

6) Все города, обозначенные и подписанные на данной схеме, в настоящее время носят те же названия.

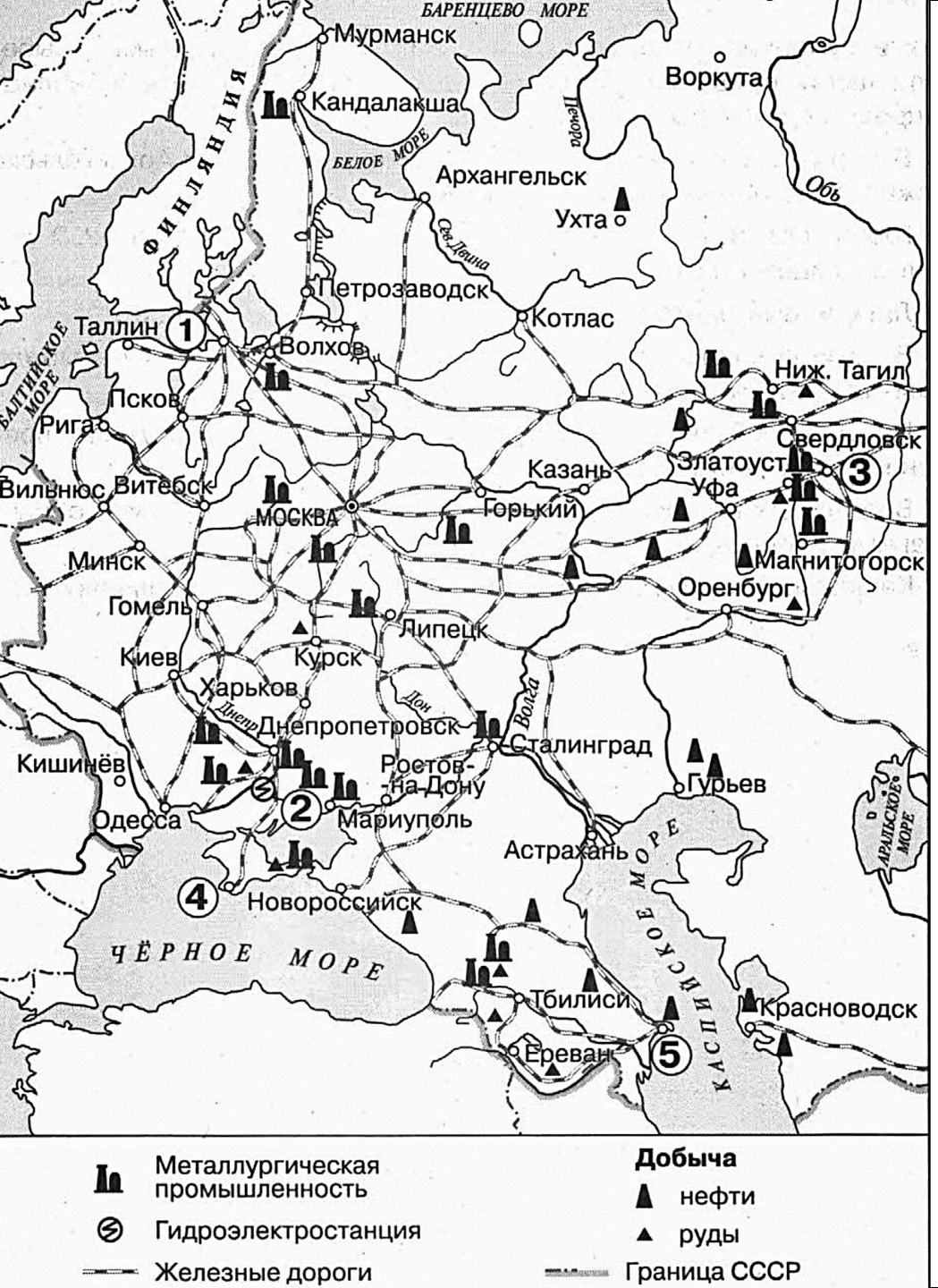

№ 13. Заполните пропуск в предложении (укажите десятилетие): «Строительство гидроэлектростанции, обозначенной на схеме цифрой «2», было начато в 19 _____ годах».

№ 14. Укажите название города, обозначенного на схеме цифрой «3».

№ 15. Укажите название города-порта, обозначенного на схеме цифрой «4».

№ 16. Какие суждения, относящиеся к схеме, являются верными. Выберите три суждения из шести предложенных.

1) Город, обозначенный на схеме цифрой «1», более 200 лет был столицей России.

2) Липецк был центром нефтедобычи.

3) В период, к которому относится схема, из Москвы до Воркуты можно было добраться по железной дороге.

4) На схеме обозначен город, который в дореволюционные времена назывался Царицын.

5) Кандалакша была центром металлургической промышленности.

6) Под цифрой «5» на карте отмечен Ташкент.

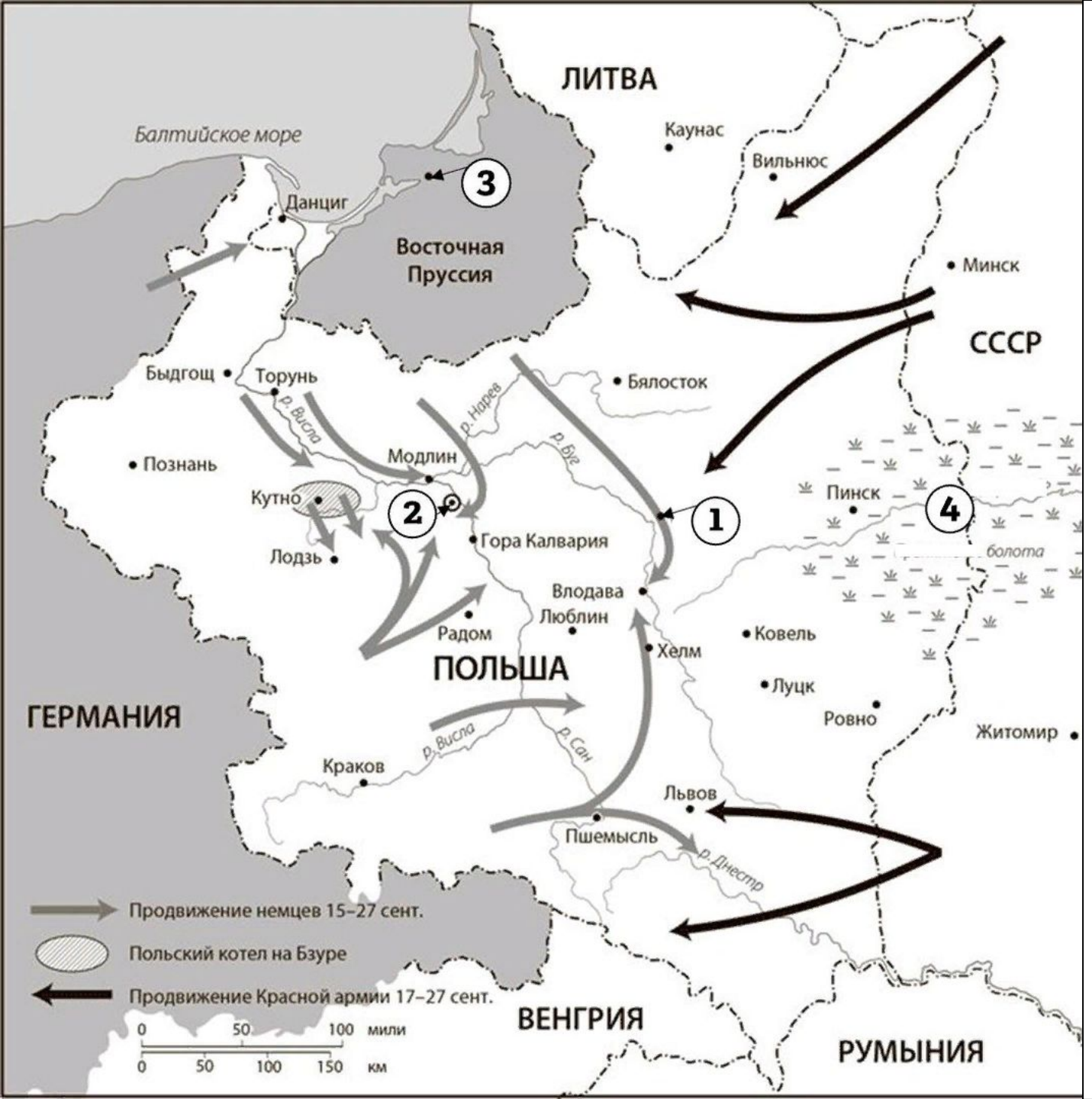

№ 13. Заполните пропуск. «События, отраженные на карте, происходили в тысяча девятьсот_____году»

№ 14. Укажите название города под цифрой 1

_____

№ 15. Укажите название реки под цифрой «4»

_____

№ 16. Какие из представленных суждений являются верными?

1) Город под цифрой «1» после завершения кампании, отраженной на карте, войдет в состав Германии

2) Город под цифрой «3» сейчас входит в состав ФРГ

3) В городе под цифрой «2» в период войны, одна из кампаний которой отражена на карте, находилось крупнейшее гетто для евреев

4) Болота, отмеченные на карте в бассейне реки под цифрой «4», станут естественной преградой, отделяющей действия группы армий «Центр» и «Север» во время кампании 1941 года Великой отечественной войны.

5) Крепость в городе под цифрой «1» имеет статус крепости-героя.

6) Город под цифрой «3» сейчас носит имя одного из деятелей большевистской партии.

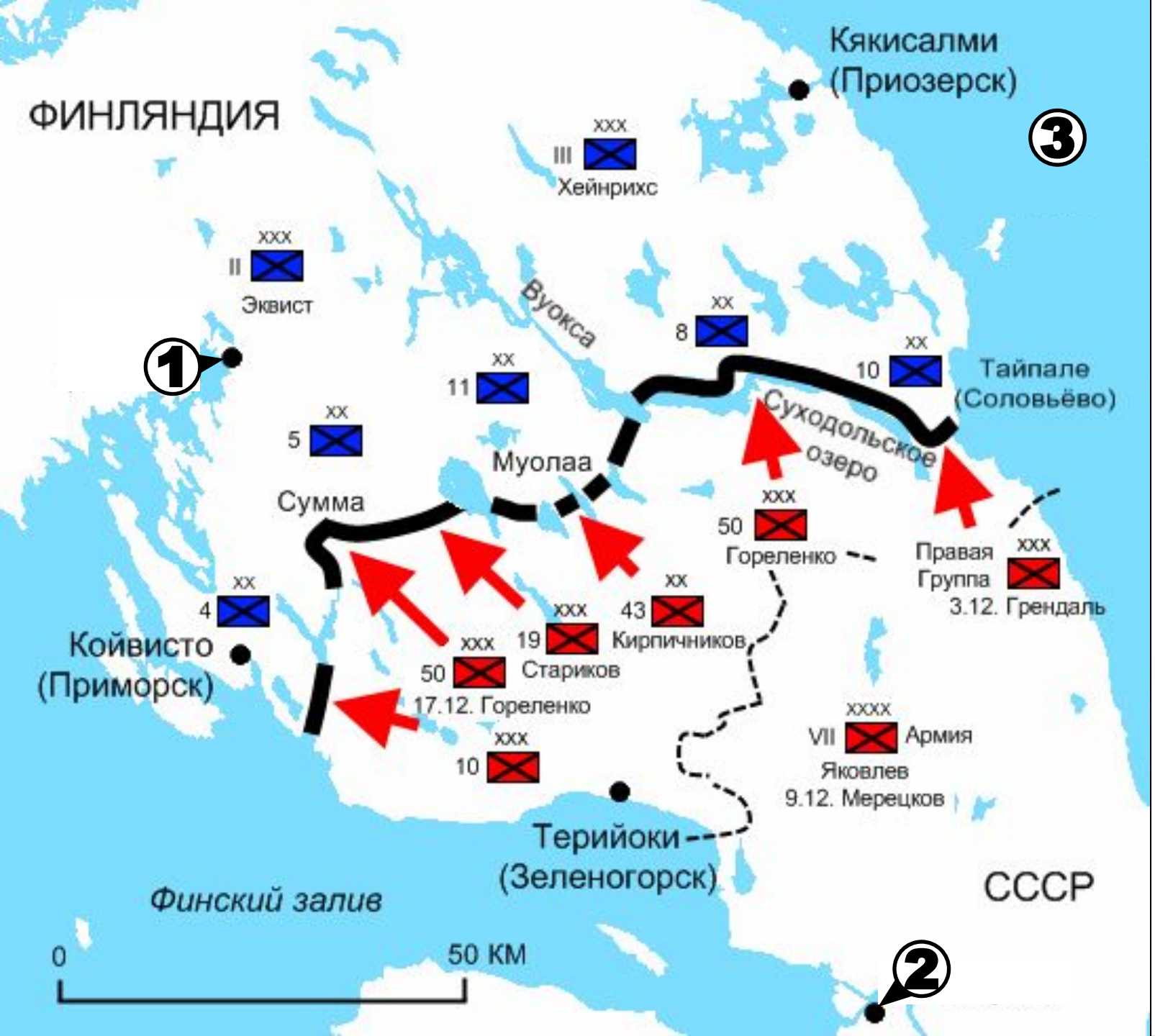

№ 13. Заполните пропуск. «Война, события которой отражены на схеме, завершилась в тысяча девятьсот _____ году»

№ 14. Укажите название города под цифрой «1»

№ 15. Укажите название города под цифрой «2».

№ 16. Какие из представленных суждений являются верными?

1) Город под цифрой «1» не войдет в состав СССР после завершения войны, события которой отражены на карте.

2) Мирный договор, завершивший войну, был подписан в столице СССР

3) Одной из причин войны, события которой отражены на карте, было желание советского руководства обезопасить город под цифрой «2», отодвинув от него границу.

4) СССР потерял убитыми и ранеными в этой войне меньше людей, чем противник.

5) На карте отражена последняя в истории война между Финляндией и СССР

6) По озеру, отмеченному на карте цифрой «3», в период блокады Ленинграда шла «Дорога жизни»

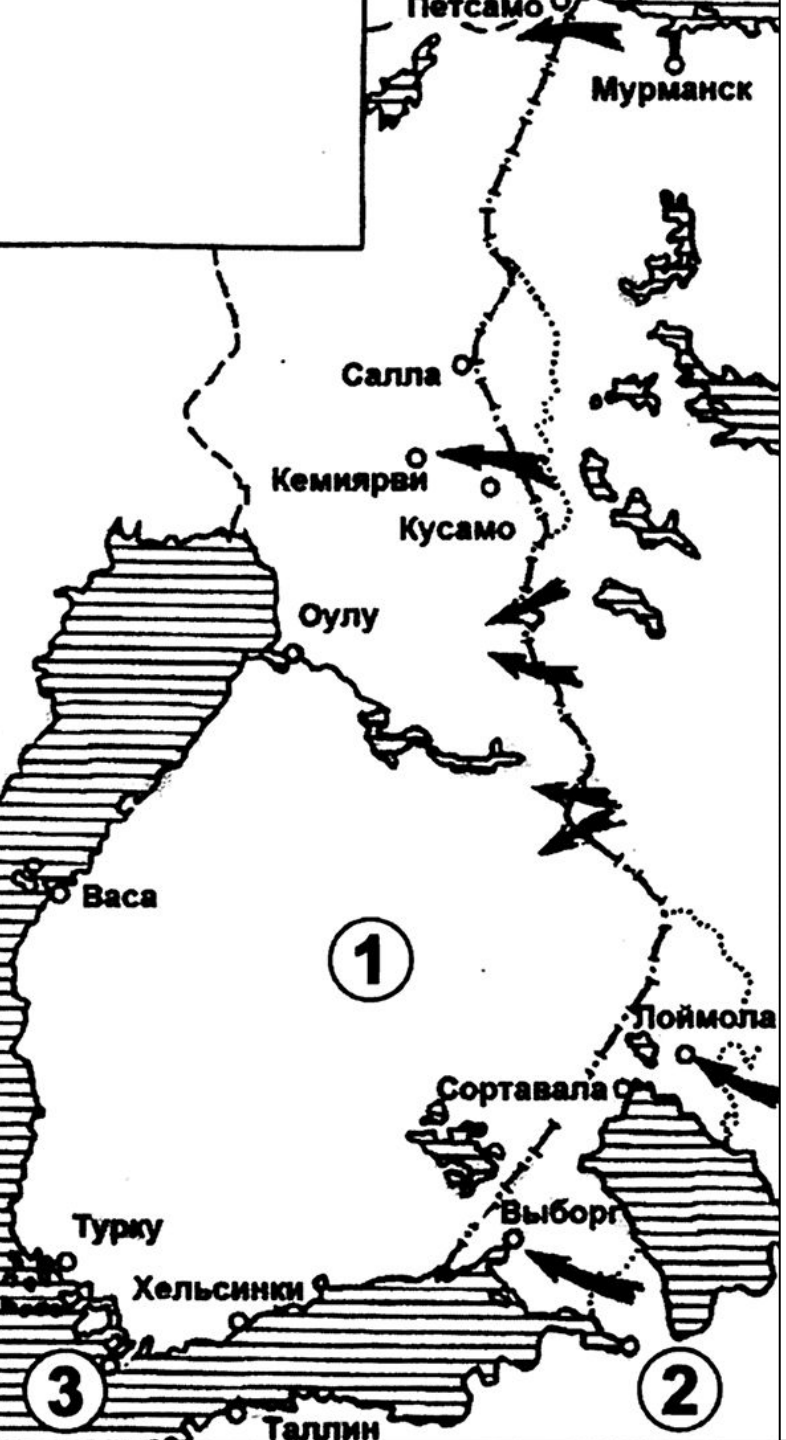

№ 13. Напишите название обозначенной на схеме цифрой «1» страны, войне СССР с которой посвящена схема.

№ 14. Напишите фамилию руководителя СССР в период этой войны.

№ 15. Напишите название советского города, обозначенного на схеме цифрой «2».

№ 16. Какие суждения, относящиеся к событиям, отраженным на схеме, являются верными? Выберите три суждения из шести предложенных.

1) Начало войны относится к 1939 г.

2) Союзниками СССР в этой войне были США и Великобритания.

3) Результатом войны стало присоединение к СССР территории с городом Выборгом.

4) Основные военные действия в этой войне пришлись на зимний период.

5) СССР потерпел поражение в этой войне.

6) В ходе войны противник не оказал советским войскам серьезного сопротивления.

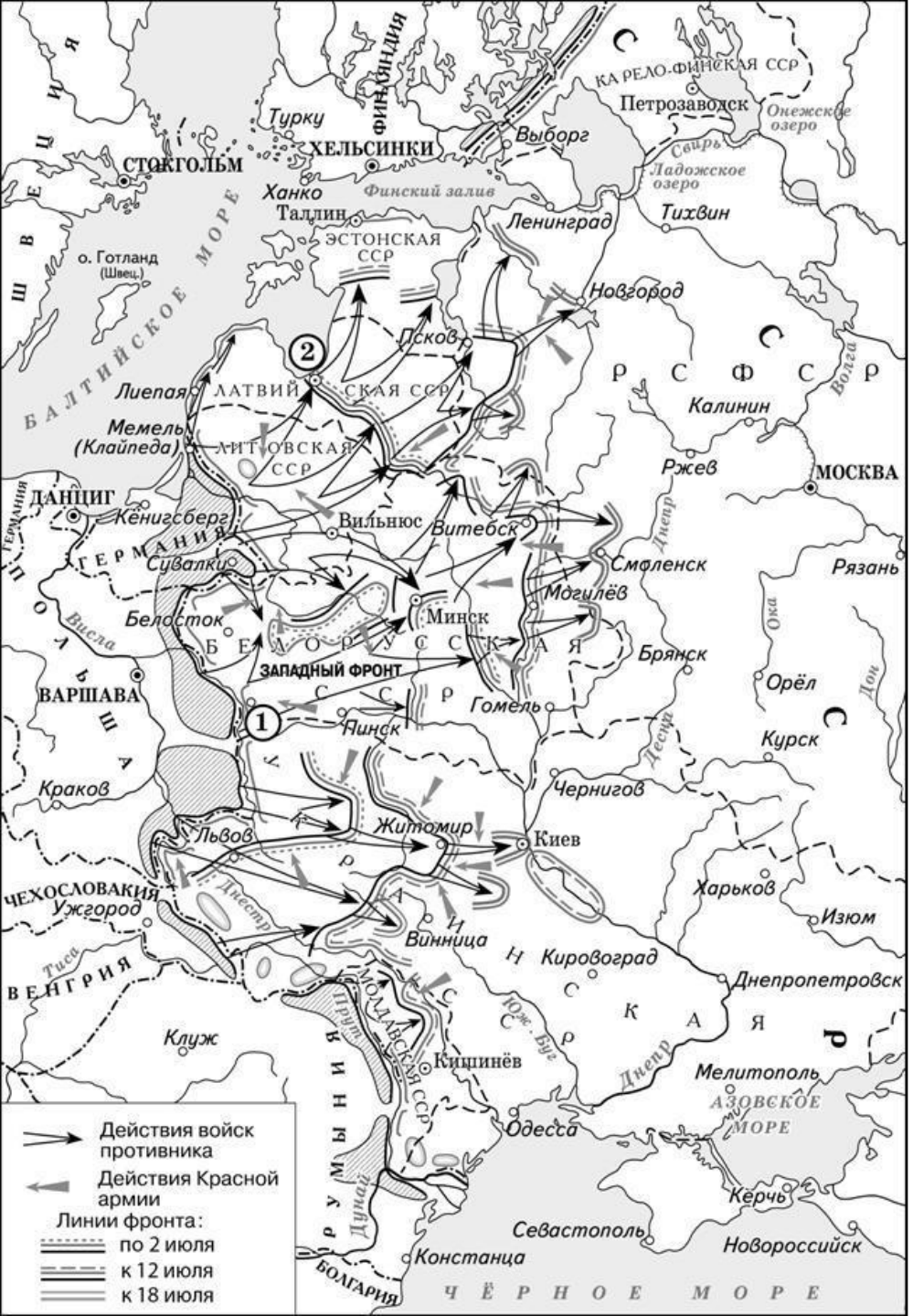

№ 13. Заполните пропуск в предложении: «События, обозначенные на схеме стрелками, произошли в тысяча девятьсот _____ г.» Ответ запишите словом (словосочетанием).

№ 14. Укажите фамилию советского генерала, командовавшего Западным фронтом в самом начале войны, события которой обозначены на схеме.

№ 15. Укажите название города, обозначенного на схеме цифрой «1».

№ 16. Какие суждения, относящиеся к событиям, обозначенным на схеме, являются верными? Выберите три суждения из шести предложенных.

1) На схеме отражены события блокады Ленинграда.
2) Смоленск был захвачен противником ко 2 июля.
3) Город, обозначенный на схеме цифрой «2», вошёл в состав СССР в 1940 г.
4) К 12 июля противнику удалось захватить Витебск.
5) В период, когда произошли события, обозначенные на схеме стрелками, Франция уже капитулировала перед противником.
6) На схеме обозначены стрелками события Московской битвы.

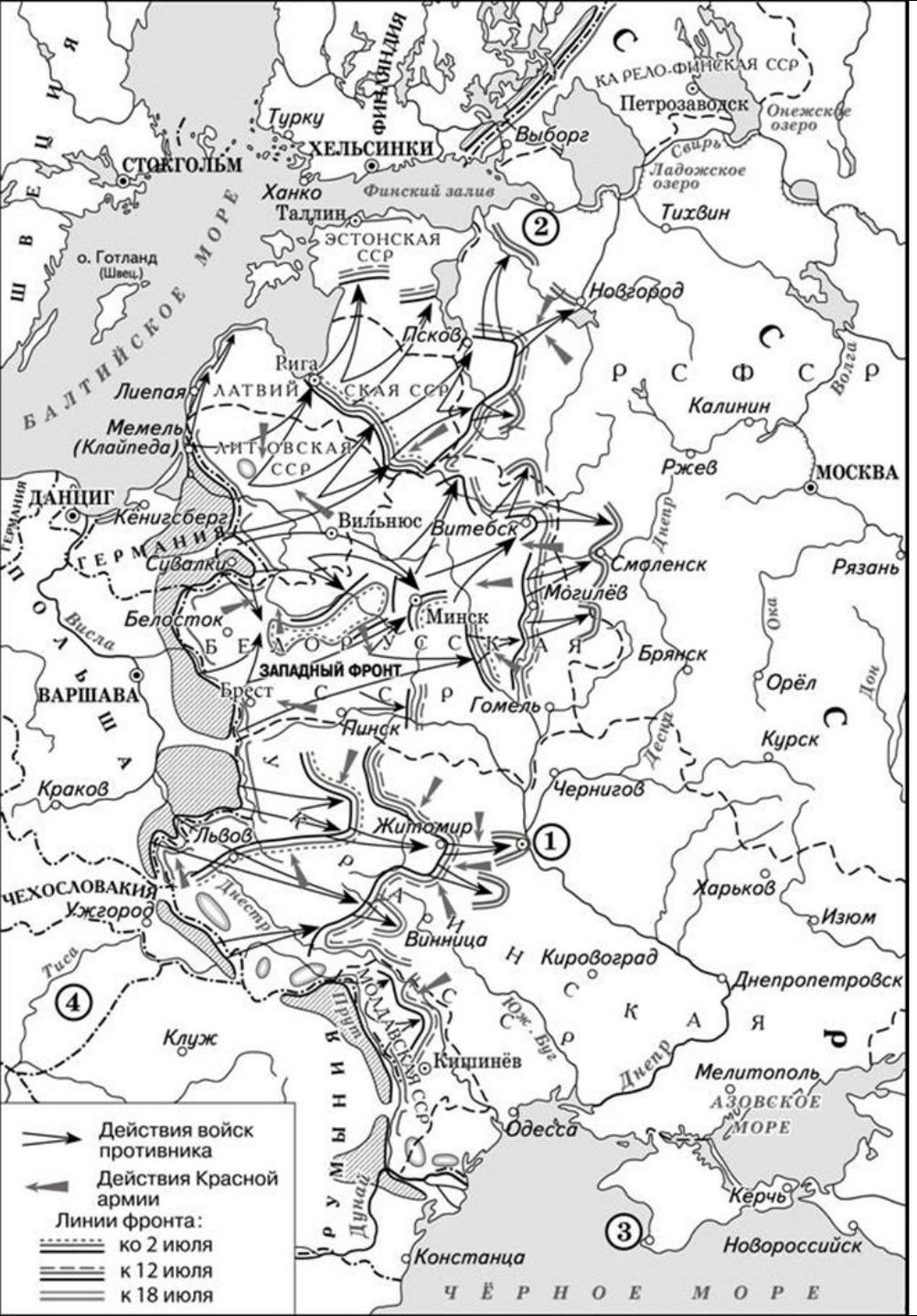

№ 13. Заполните пропуск в предложении: «События, обозначенные на схеме, произошли в тысяча девятьсот _____ году».

№ 14. Укажите название города, обозначенного на схеме цифрой «2» в период, когда происходили события, отображённые на схеме.

№ 15. Укажите фамилию командующего Западным фронтом Красной армии в начальный период обозначенных на схеме событий.

№ 16. Какие суждения, относящиеся к исторической ситуации, обозначенной на схеме, являются верными? Выберите три суждения из шести предложенных.

1) Псков был захвачен фашистами ко 2 июля.

2) Витебск был захвачен фашистами к 12 июля.

3) Город, обозначенный на схеме цифрой «1», был освобождён от фашистов в ноябре 1943 г.

4) Город, обозначенный на схеме цифрой «3», был захвачен фашистами в том же году, когда произошли события, отображённые на схеме.

5) Страна, территория которой обозначена цифрой «4», в период событий, отображённых на схеме, была союзницей фашистской Германии.

6) События, обозначенные на схеме стрелками, начались в мае.

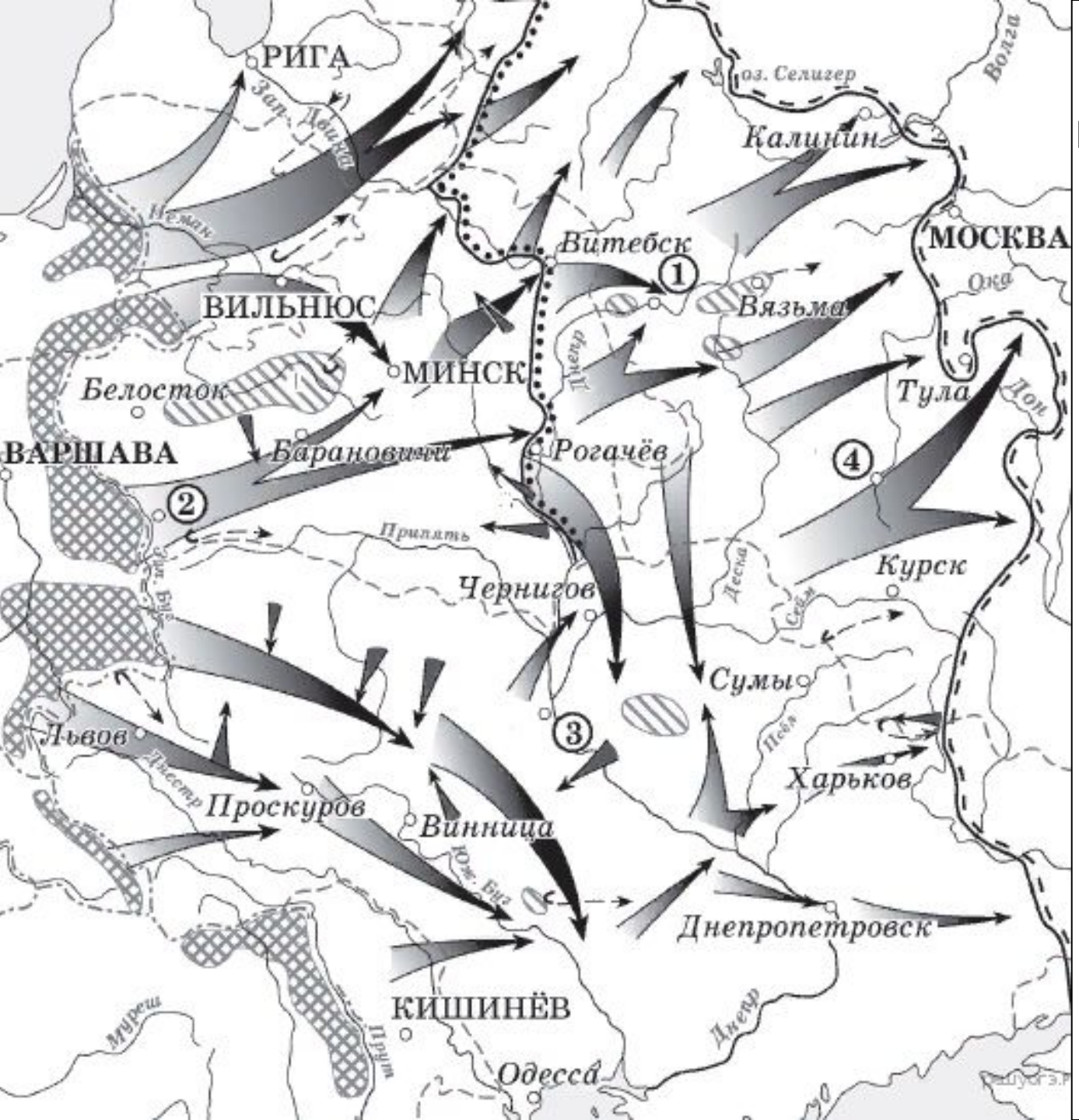

№ 13. Заполните пропуск. «События, отраженные на карте, происходили в тысяча девятьсот_____ году».

№ 14. Укажите название города под цифрой «1».

№ 15. Укажите название города под цифрой «2».

№ 16. Какие суждения, относящиеся к событиям, обозначенным на схеме, являются верными? Выберите три суждения из шести предложенных.

1) Город под цифрой «3» был захвачен немцами в сентябре.

2) Город под цифрой «4» будет освобожден от оккупации в 1943 году.

3) На карте отражена первая фаза операции «Тайфун».

4) Город под цифрой «4» будет освобожден от оккупации в 1945 году.

5) Город под цифрой «1» будет освобожден от оккупации в 1942 году.

6) На карте отражен ход немецкой операции «Блау».

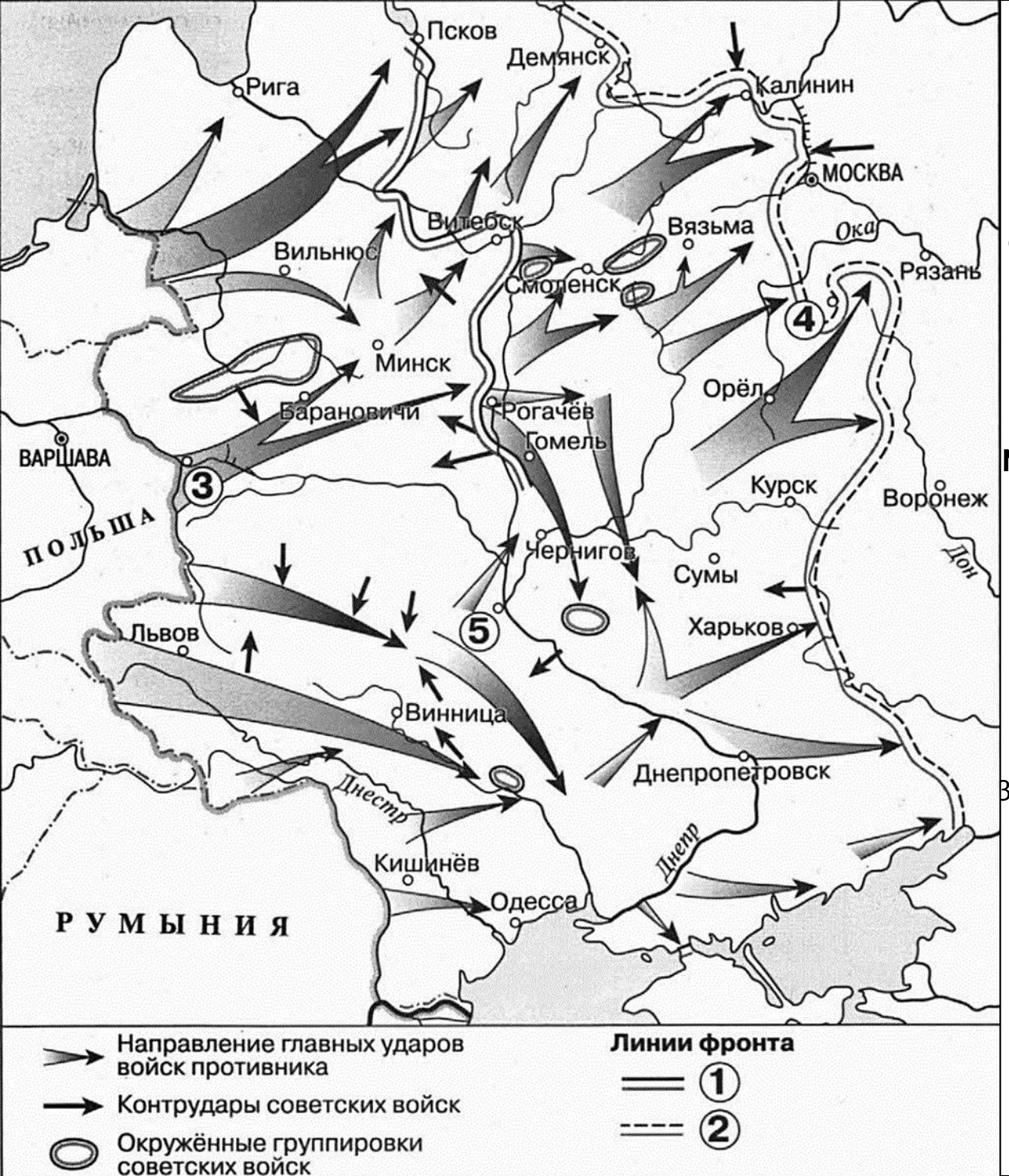

№ 13. Укажите название месяца, когда начались боевые действия, обозначенные на схеме стрелками.

№ 14_1. Укажите название крепости, находившейся в городе, обозначенном на схеме цифрой «3», защитники которой прославились своим героизмом в ходе данных событий.

№ 14_2. Укажите название города, обозначенного на схеме цифрой «4».

№ 15_1. Укажите название месяца, когда началось контрнаступление Красной армии от линии фронта, обозначенной в легенде схемы цифрой «2».

№ 15_2. Назовите фамилию командующего войсками Западного фронта Красной армии в первые недели боевых действий, обозначенных на схеме.

№ 16. Какие суждения, относящиеся к схеме, являются верными? Выберите два суждения из семи предложенных.

1) В период боевых действий, обозначенных на схеме, войскам вермахта удалось взять Вязьму.
2) Линия фронта, обозначенная в легенде схемы цифрой «1», образовалась к концу сентября.
3) Город, обозначенный на схеме цифрой «5», – столица Белорусской ССР.
4) В период боевых действий, обозначенных на схеме, войска вермахта удалось взять Воронеж.
5) На схеме обозначена и подписана столица Эстонской ССР.
6) На схеме обозначены котлы – окружения, в которые попадали части Красной армии.
7) Современником событий, обозначенных на схеме, был Михаил Тухачевский.

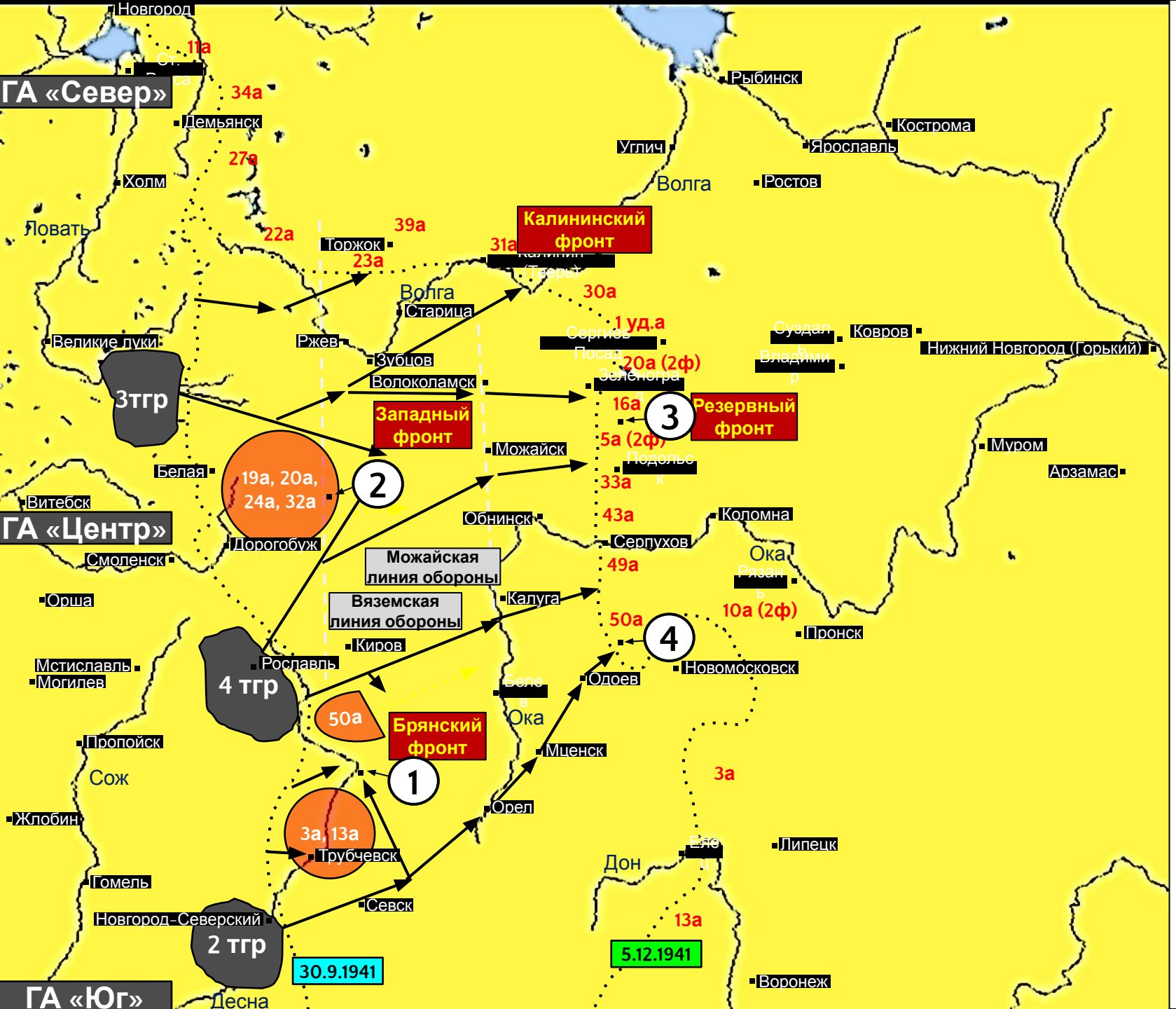

№ 13. Укажите название города под цифрой «2».

№ 14. Укажите название города под цифрой «3».

№ 15. Укажите название города под цифрой «1».

№ 16. Какие из представленных суждений являются верными?

1) Город под цифрой «4» имеет статус города-героя.

2) На карте отражено осуществление немецкой операции «Цитадель».

3) Активным участником событий, отраженных на карте, являлся генерал Дмитрий Павлов.

4) В ходе событий, отраженных на карте, погибла партизанка Зоя Космодемьянская.

5) К моменту начала осуществления операции, отраженной на карте, уже началась блокада Ленинграда.

6) На карте отражено осуществление немецкой операции «Блау».

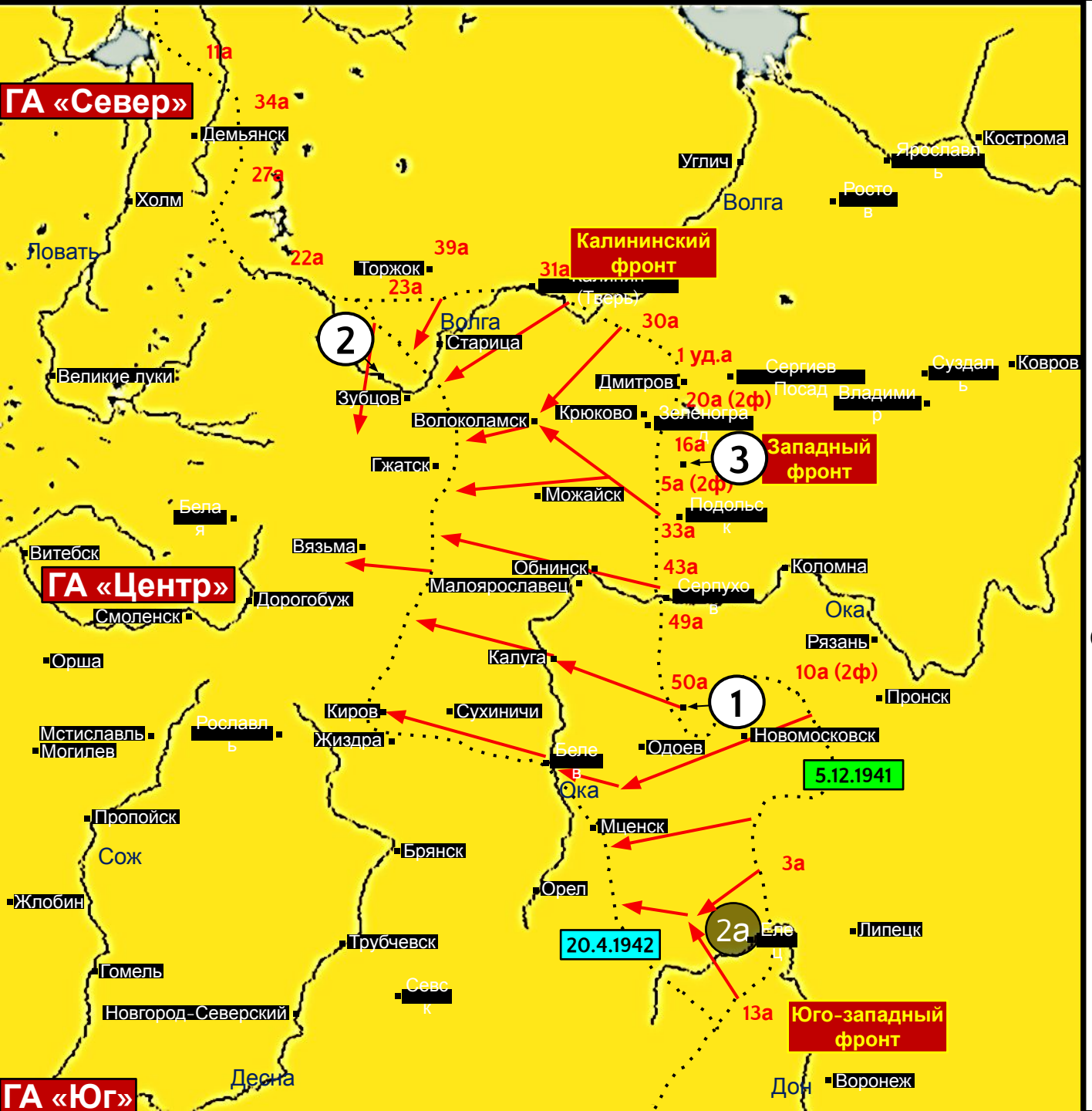

№ 13. Укажите название города под цифрой «2».
№ 14. Укажите название города под цифрой «3».
№ 15. Укажите название города под цифрой «1».
№ 16. Какие из представленных суждений являются верными?

1) Город под цифрой «3» имеет статус города-героя.
2) На карте отражено осуществление операции «Багратион».
3) Командующим одного из фронтов во время событий, отраженных на карте, был Иван Конев.
4) Событиям битвы за город под цифрой «2» посвятил одно из самых известных своих стихотворений Александр Твардовский.
5) К моменту начала осуществления операции, отраженной на карте, уже завершилась блокада Ленинграда.
6) Командующим объединенным Западным фронтом РККА в ходе событий, отраженных на карте, был Константин Рокоссовский.

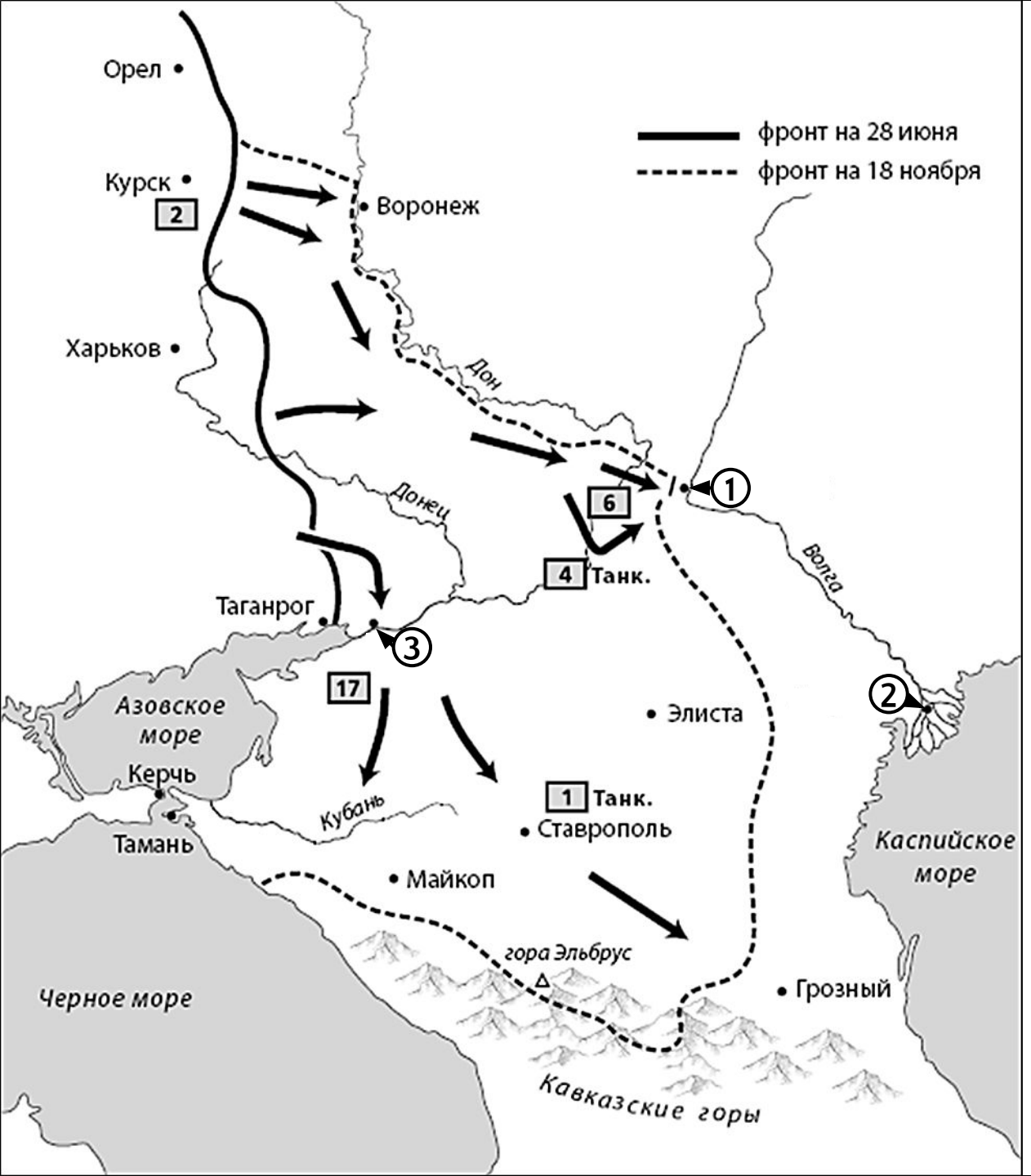

№ 13. Заполните пропуск. «События, отражённые на карте, происходили в тысяча девятьсот сорок _____ году»

№ 14. Укажите название города под цифрой «3».

№ 15. Укажите название города под цифрой «1».

№ 16. Какие из представленных суждений являются верными?

1) После взятия города под цифрой «3» появился приказ № 227 о создании заградотрядов.

2) Город под цифрой «2» был присоединен к единому Русскому государству Иваном III в XV веке.

3) На карте отражено осуществление операции «Блау».

4) Целью операции, события которой отражены на карте, был захват нефтяных источников в районе города под цифрой «2».

5) К моменту начала осуществления операции, отраженной на карте, уже завершилась блокада Ленинграда.

6) Командующим 6-й немецкой армии, завязавшей бои в районе города под цифрой «1» в ходе событий, отраженных на карте, был Фридрих Паулюс.

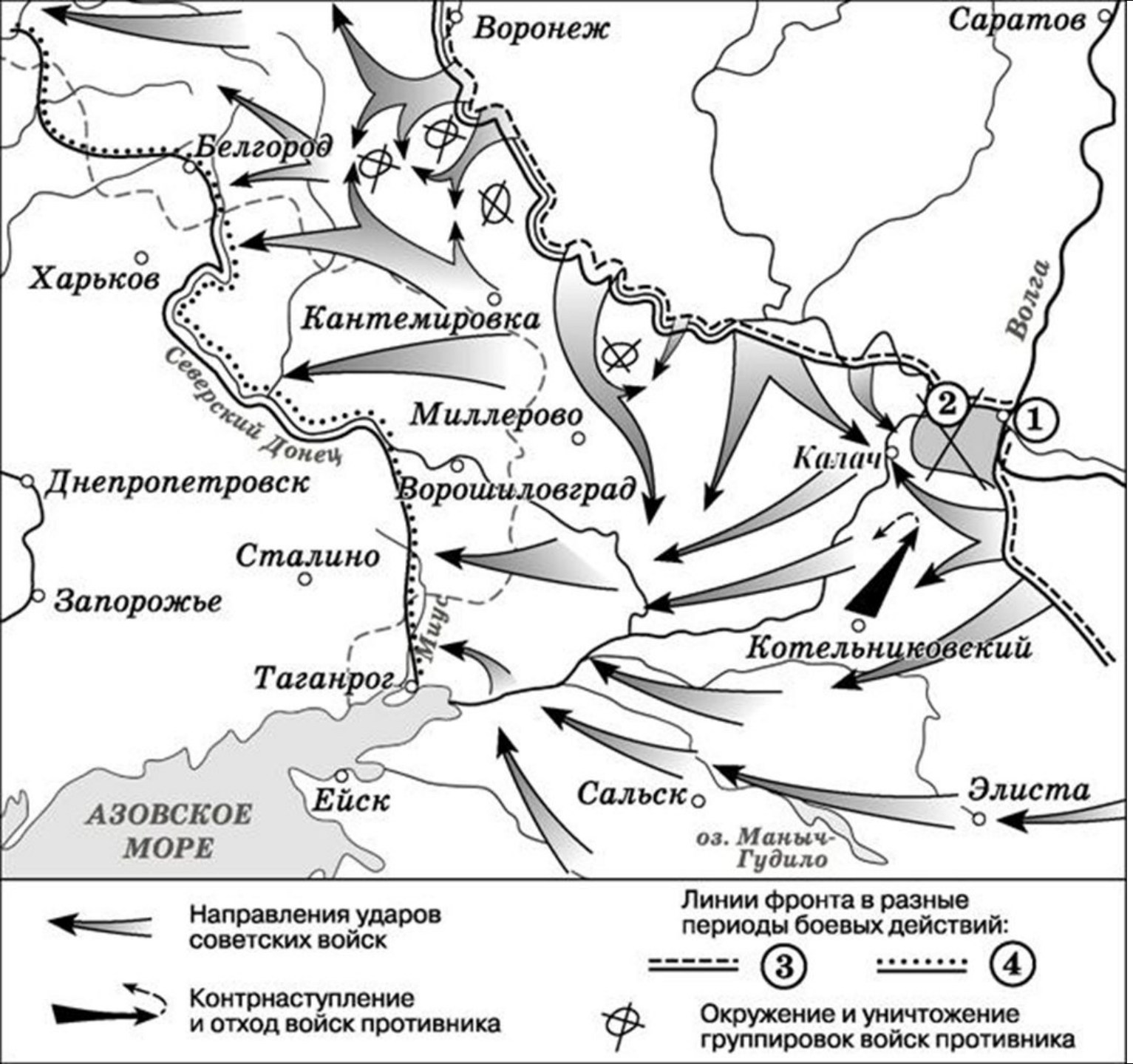

№ 13. Укажите название месяца, когда началось наступление Красной армии от линии фронта, обозначенной в легенде схемы цифрой «3».

№ 14. Укажите название города, обозначенного на схеме цифрой «1», в период, которому посвящена схема.

№ 15. Укажите фамилию военачальника, командовавшего Донским фронтом, осуществившим ликвидацию окружённой фашистской группировки, обозначенной цифрой «2».

№ 16. Какие суждения, относящиеся к данной схеме, являются верными? Выберите три суждения из шести предложенных.

1) На схеме обозначены действия Красной армии в ходе операции «Багратион».

2) Линия фронта, обозначенная в легенде схемы цифрой «4», существовала в 1944 г.

3) На схеме обозначен один из городов, в честь освобождения которых в Москве был дан первый в истории Великой Отечественной войны салют.

4) В ходе боевых действий, обозначенных на схеме стрелками, был освобождён Ворошиловград.

5) В ходе боевых действий, обозначенных на схеме стрелками, был освобождён Днепропетровск.

6) В ходе наступления Красной армии, обозначенного на схеме, было создано несколько «котлов» окружения немецко-фашистских войск.

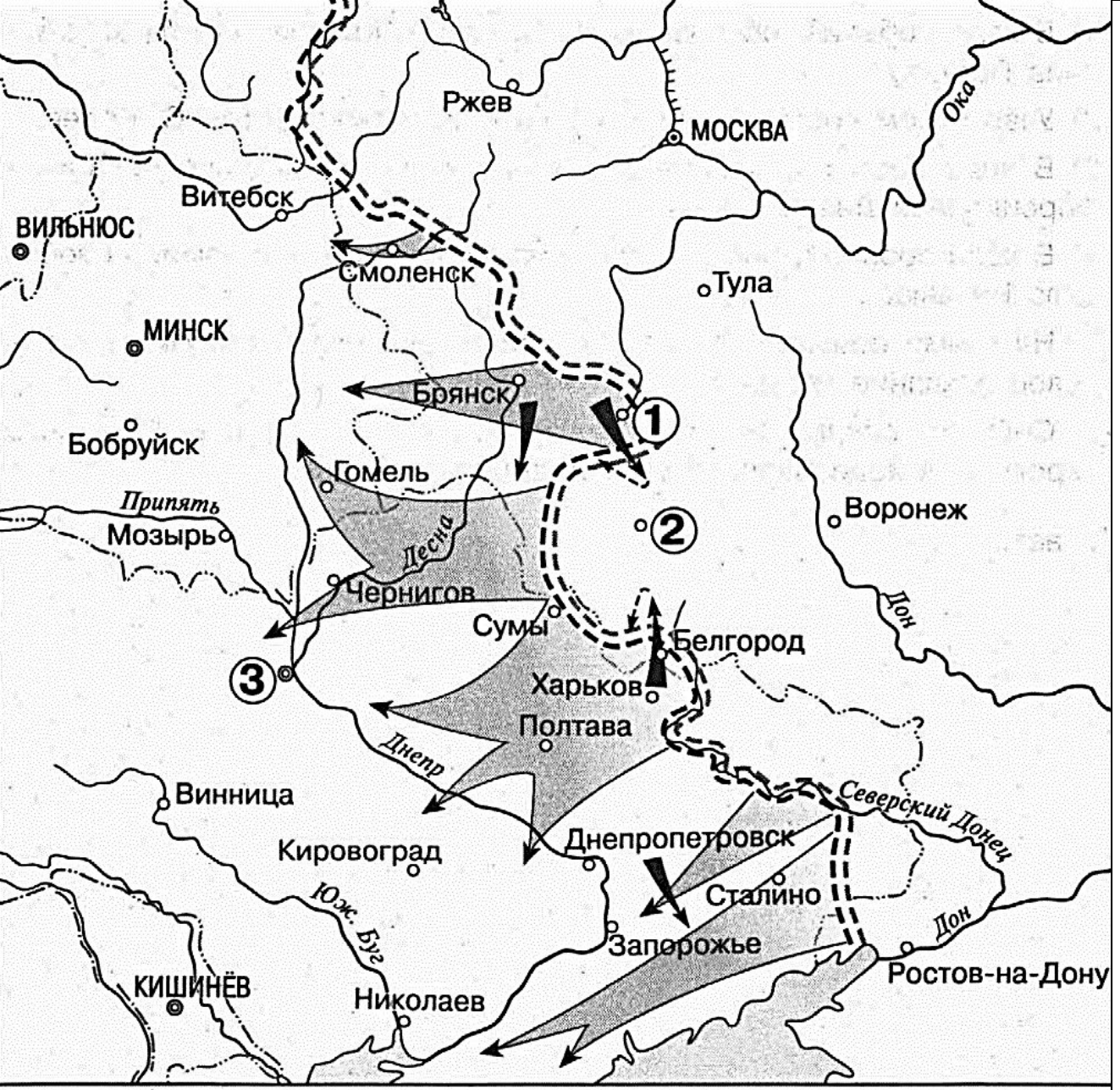

№ 13. Укажите название месяца, когда началось наступление войск вермахта в направлении города, обозначенного на схеме цифрой «2».

№ 14. Укажите название города, обозначенного на схеме цифрой «1».

№ 15_1. Укажите название месяца, когда от гитлеровцев был освобожден город, обозначенный на схеме цифрой «3».

№ 15_2. Назовите фамилию Верховного главнокомандующего Вооруженными силами СССР в период, когда произошли события, обозначенные на схеме.

№ 16. Какие суждения, относящиеся к схеме, являются верными? Выберите четыре суждения из шести предложенных.

1) В ходе событий, обозначенных на схеме, Красная армия освободила Полтаву.
2) Участником события, обозначенных на схеме, был Иван Конев.
3) В ходе событий, обозначенных на схеме, части Красной Армии форсировали Днепр.
4) В ходе событий, обозначенных на схеме, Красная армия освободила Вильнюс.
5) На схеме обозначена операция Красной армии, получившая кодовое название «Кольцо».
6) События, обозначенные на схеме, относятся к периоду Коренного перелома в ходе Великой Отечественной войны.

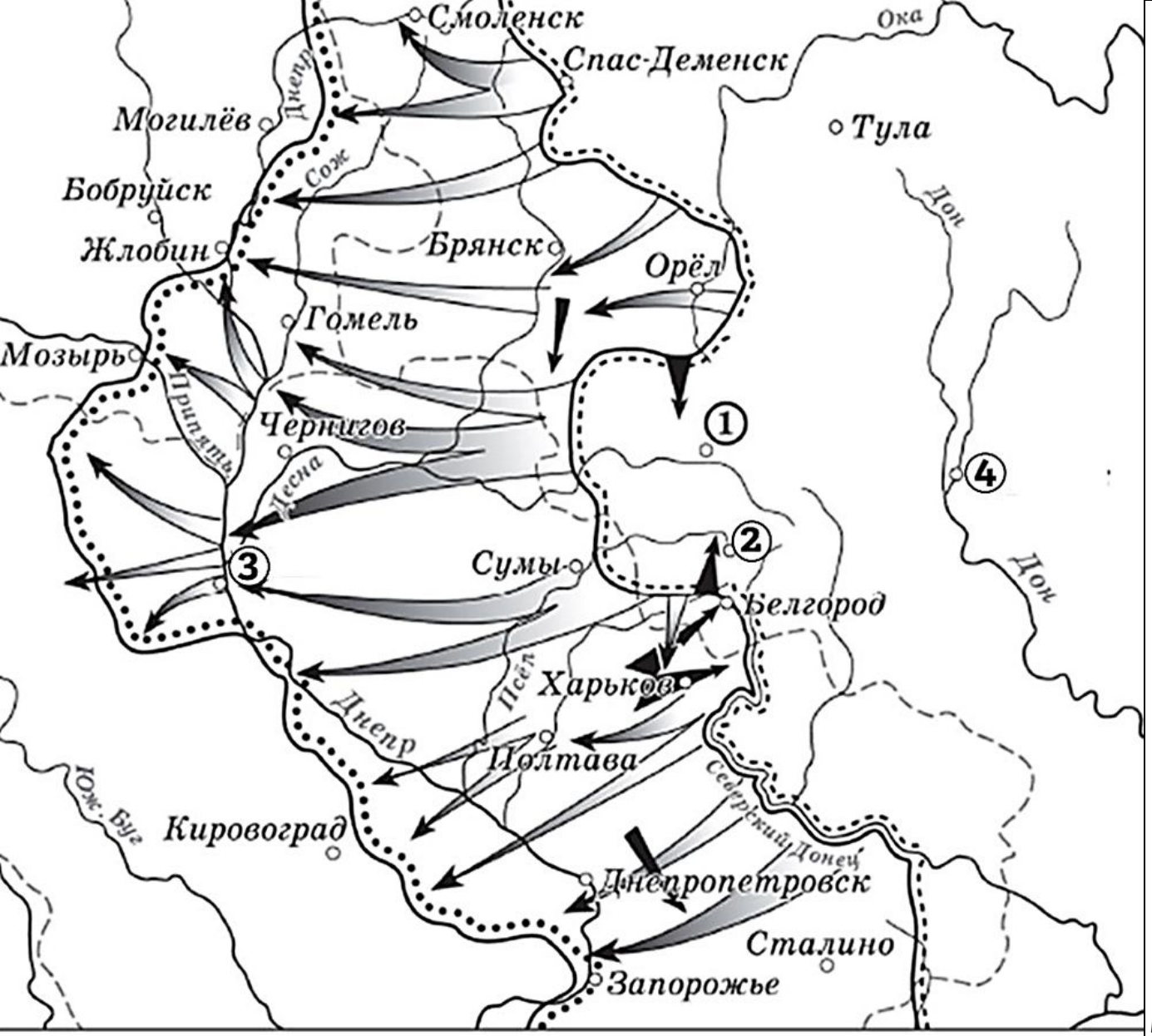

№ 13. Заполните пропуск в предложении: «События, обозначенные на схеме стрелками, произошли в тысяча девятьсот _____ г.»

№ 14. Укажите название города, обозначенного на схеме цифрой «1».

№ 15. Укажите фамилию советского военачальника, руководившего фронтом, освобождавшим город, обозначенный на карте цифрой «3».

№ 16. Какие из представленных суждений являются верными?

1) У поселка под цифрой «2» в ходе событий, отраженных на карте, произошла крупнейшая танковая битва Второй мировой войны.

2) Немецкий план по взятию города под цифрой «1» назывался «Тайфун».

3) Под цифрой «3» отмечен город Минск.

4) События, отраженные на карте, являются составной частью коренного перелома в Великой отечественной войны.

5) В городе под цифрой «4» в XVII веке был построен первый военно-морской флот России

6) Активным участником событий, отраженных на карте, был Василий Блюхер.

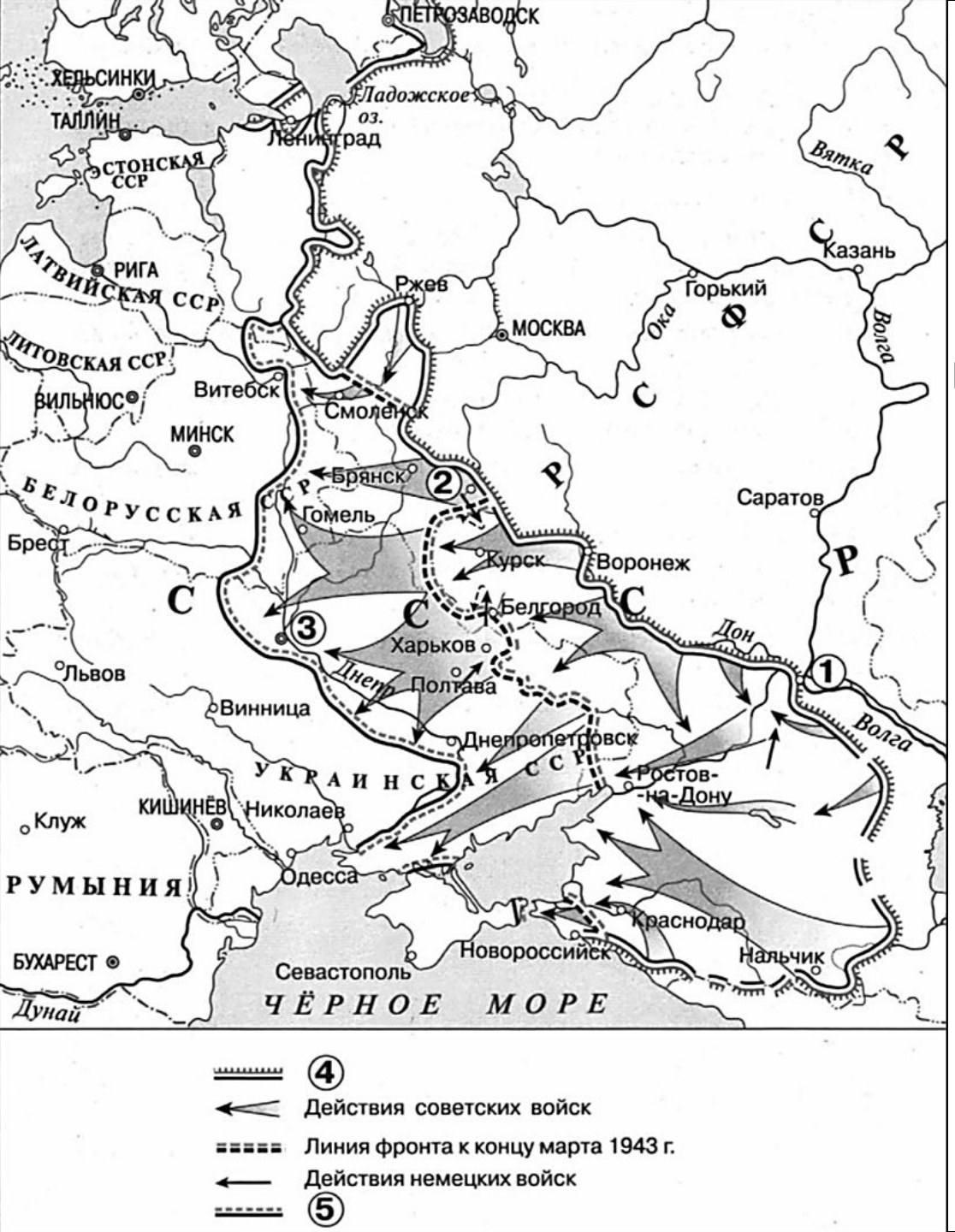

№ 13_1. Заполните пропуск в предложении: «Линия фронта, обозначенная в легенде схемы цифрой «5», оформилась к концу 19_____ года».

№ 13_2. Укажите название месяца, когда началось наступление Красной армии от линии фронта, обозначенной в легенде схемы цифрой «4».

№ 14. Укажите название города, обозначенного на схеме цифрой «3».

№ 15. Укажите название города, обозначенного цифрой «1», в период, к которому относится данная схема.

№ 16. Какие суждения, относящиеся к схеме, являются верными? Выберите три суждения из семи предложенных.

1) Ростов-на-Дону был освобожден от гитлеровцев раньше конца марта 1943 г.
2) В период, когда произошли события, обозначенные на схеме, была частично прорвана блокада Ленинграда.
3) Днепропетровск был освобожден от гитлеровцев раньше конца марта 1943 г.
4) Цифрой «2» на схеме обозначена Тула.
5) В ходе боевых действий, обозначенных на схеме, Красная армия освободила Львов.
6) На схеме обозначены действия Красной армии в ходе операции «Багратион».
7) На схеме обозначены действия Красной армии в ходе операции «Уран».

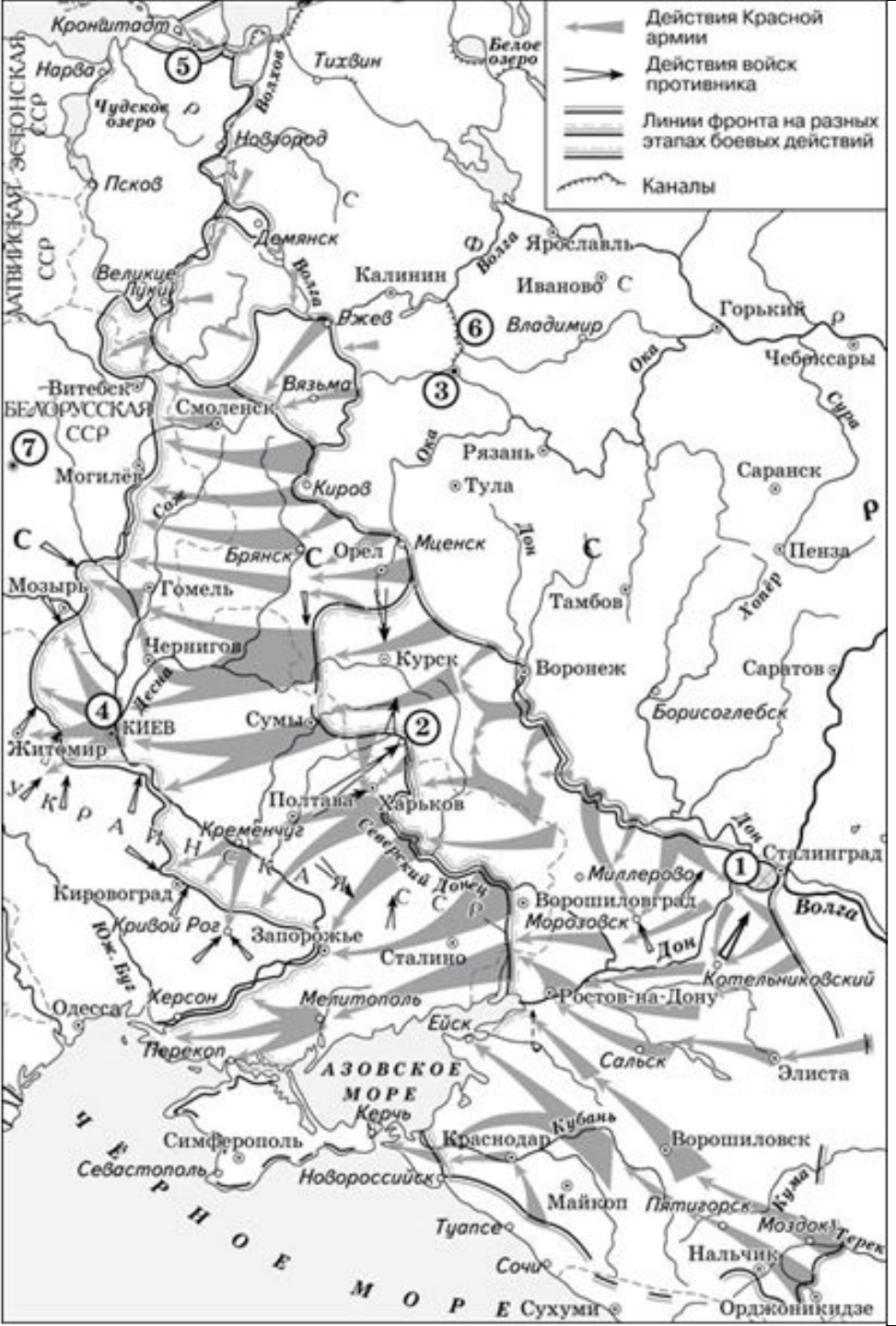

№ 13. Заполните пропуск в предложении: «Город, обозначенный на схеме цифрой "7", был освобождён от фашистов в тысяча девятьсот _____г.».

№ 14. Укажите месяц, когда от фашистов был освобождён город, обозначенный на схеме цифрой «2».

№ 15. Укажите название операции по уничтожению окружённой немецкой группировки, обозначенной на схеме цифрой «1».

№ 16. Какие суждения, относящиеся к исторической ситуации, обозначенной на схеме, являются верными? Выберите три суждения из шести предложенных.

1) В осуществлении операции по освобождению района, отмеченного на карте цифрой «4», принимал участие Николай Ватутин.

2) В период событий, обозначенных на схеме стрелками, полностью была снята блокада с города, обозначенного на схеме цифрой «5».

3) Город, обозначенный на схеме цифрой «3», в ходе событий, предшествующих обозначенным на схеме стрелками, был захвачен фашистами.

4) Строительство канала, обозначенного на схеме цифрой «6», началось в 1930-е гг.

5) Более двух городов, обозначенных на схеме, в настоящее время имеют другие названия.

6) На данной схеме обозначена территория Польши.

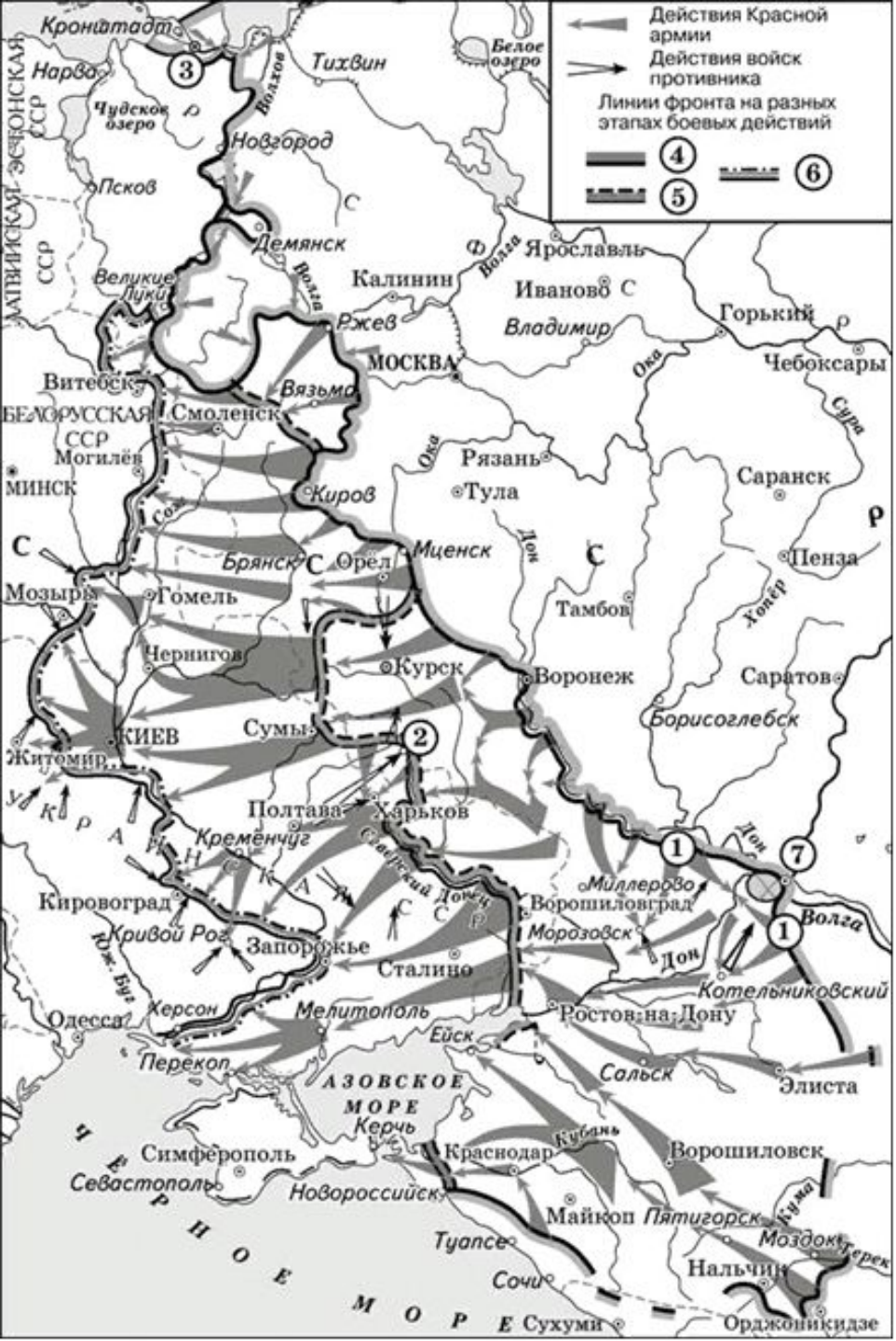

№ 13.

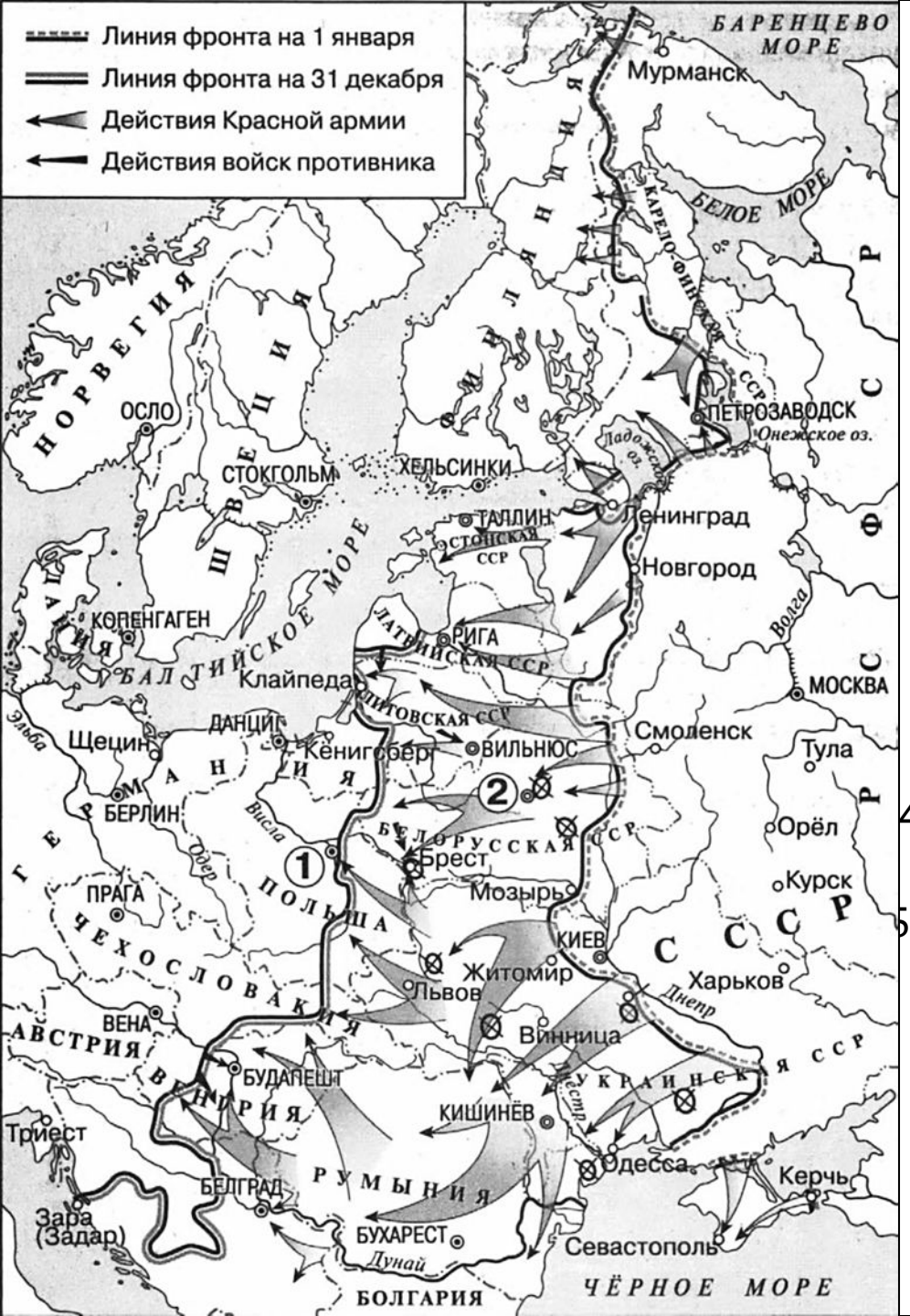

Укажите месяц, когда началось наступление немецко-фашистских войск от линии фронта, обозначенной в легенде схемы цифрой «5».

№ 14. Укажите название города, обозначенного на схеме цифрой «7», в период, к которому относятся события, обозначенные на схеме.

№ 15. Укажите название проведённой Красной армией операции, дважды обозначенной на схеме цифрой «1».

№ 16. Какие суждения, относящиеся к схеме, являются верными? Выберите три суждения из шести предложенных.

1) Линия фронта, обозначенная в легенде схемы цифрой «4», существовала в 1942 г.

2) Линия фронта, обозначенная в легенде схемы цифрой «6», образовалась к концу 1944 г.

3) Город, обозначенный на схеме цифрой «2», стал одним из двух городов, в честь освобождения которых в Москве был дан первый в истории Великой Отечественной войны салют.

4) В ходе боевых действий, обозначенных на схеме стрелками, был освобождён город Калинин.

5) На схеме обозначены действия Красной армии в ходе операции «Багратион».

6) В период событий, обозначенных на схеме стрелками, была прорвана блокада города, отмеченного цифрой «3».

№ 13.

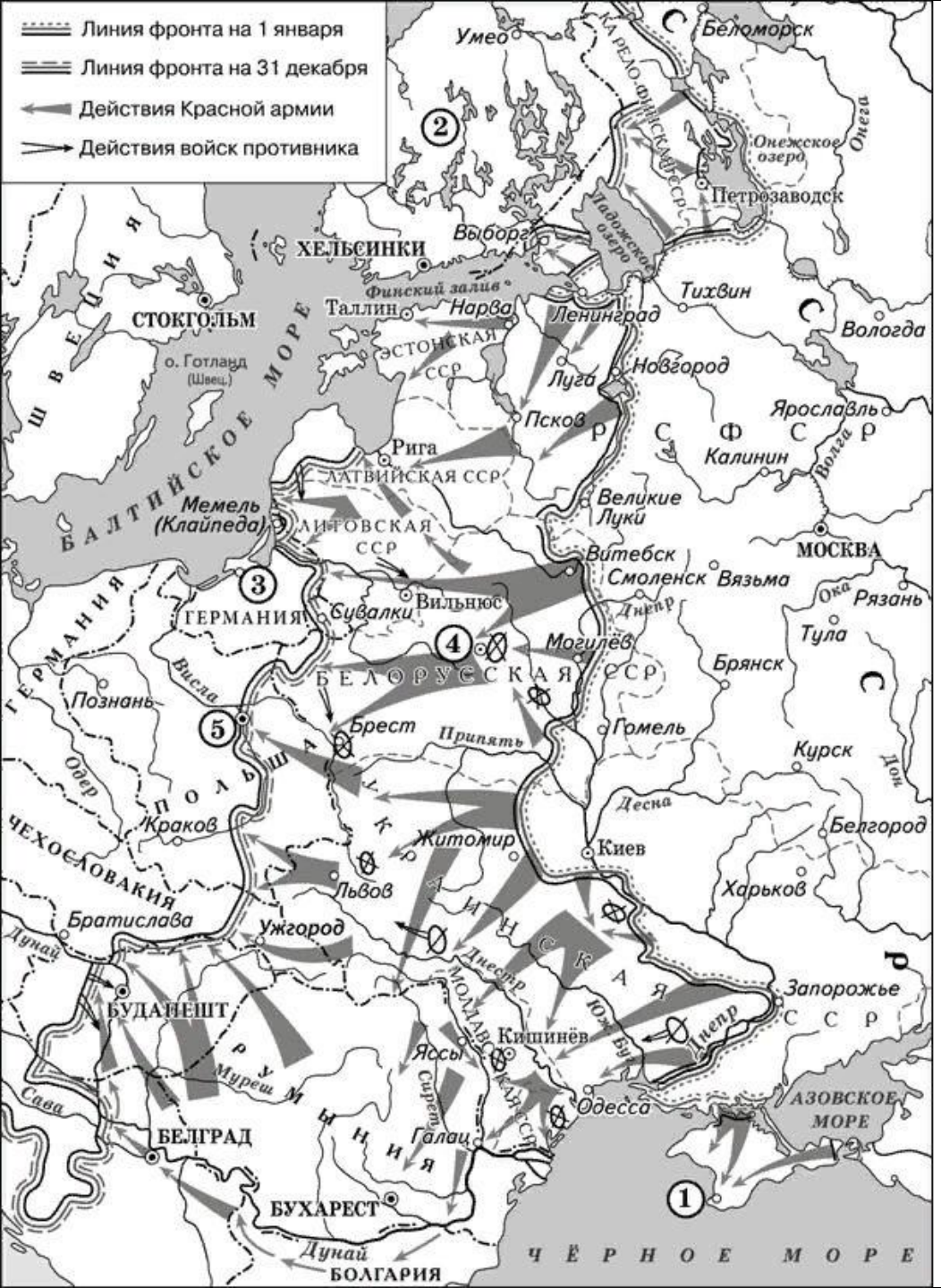

Заполните пропуск в предложении: «События, обозначенные на схеме, произошли в 19_____ году».

№ 14. Укажите название города, обозначенного на схеме цифрой «1».

№ 15. Укажите название времени года, когда от гитлеровцев был освобожден город, обозначенный на схеме цифрой «2».

№ 16. Какие суждения, относящиеся к схеме, являются верными? Выберите четыре суждения из восьми предложенных.

1) В период событий, обозначенных на схеме, Красная армия приступила к освобождению территории Чехословакии.
2) В ходе обозначенных на схеме событий Красная армия освободила Варшаву.
3) В период событий, обозначенных на схеме, Красная армия приступила к освобождению территории Югослоавии.
4) В период, когда произошли события, обозначенные на семе, была снята блокада Ленинграда.
5) Участником событий, обозначенных на схеме, был Михаил Фрунзе.
6) На схеме обозначены действия Красной армии в ходе Восточно-Прусской операции.
7) На схеме обозначены события Коренного перелома в ходе Великой Отечественной войны.
8) В период событий, обозначенных на схеме, союзники СССР открыли Второй фронт во Франции.

№ 13.

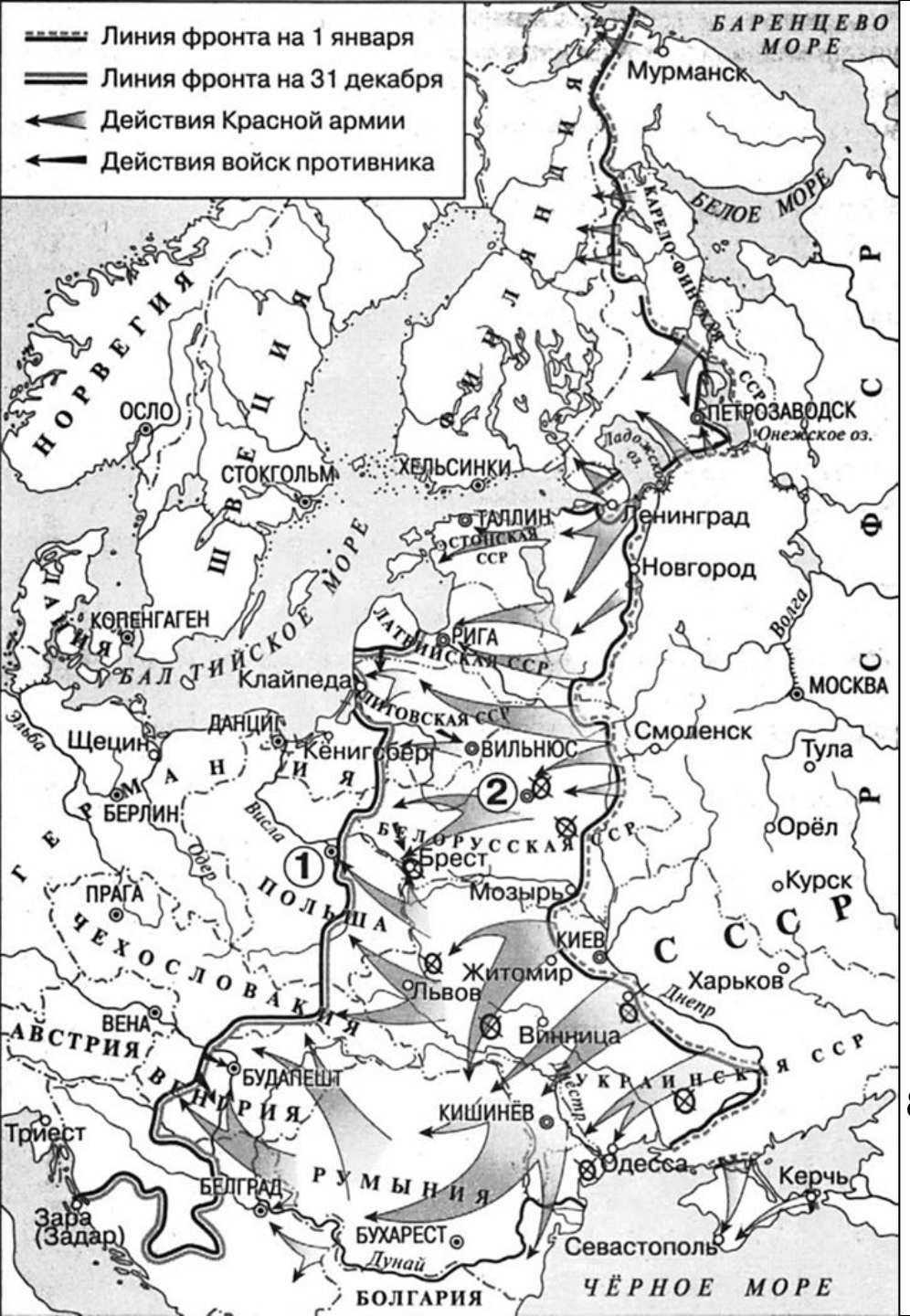

Заполните пропуск в предложении: «События, обозначенные на схеме стрелками, произошли в тысяча девятьсот _____ году».

№ 14. Укажите современное название города, обозначенного на схеме цифрой «3».

№ 15. Укажите кодовое название операции Красной армии, в ходе которой был освобождён город, обозначенный на схеме цифрой «4».

№ 16. Какие суждения, относящиеся к схеме, являются верными? Выберите три суждения из шести предложенных.

1) Город, обозначенный на схеме цифрой «1», был захвачен фашистами в 1942 г.

2) Государство, обозначенное на схеме цифрой «2», вступило в войну в 1941 г. на стороне СССР.

3) На схеме обозначены боевые действия, в ходе которых была освобождена столица Югославии.

4) Цифрой «5» на схеме обозначена Варшава.

5) Харьков был освобождён от фашистов в ходе боевых действий, обозначенных на схеме стрелками.

6) В честь освобождения города, обозначенного на схеме цифрой «1», в Москве был произведён первый в годы Великой Отечественной войны салют.

№ 13.

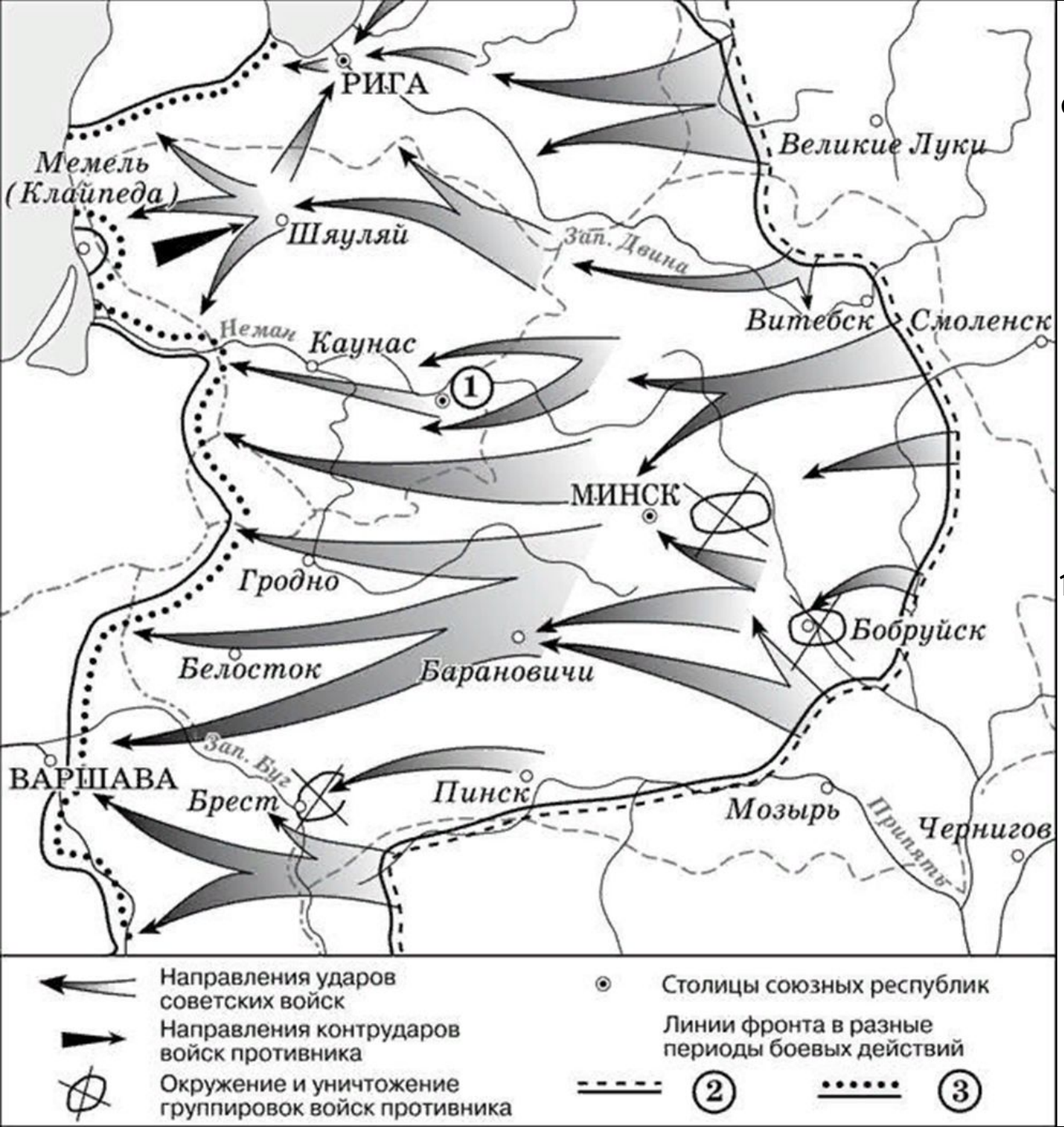

Заполните пропуск в предложении: «События, обозначенные на схеме, произошли в 19_____ году».

№ 14. Укажите название города, обозначенного на схеме цифрой «1».

№ 15. Укажите название времени года, когда от гитлеровцев был освобожден город, обозначенный на схеме цифрой «2».

№ 16. Какие суждения, относящиеся к схеме, являются верными? Выберите четыре суждения из восьми предложенных.

1) В период событий, обозначенных на схеме, Красная армия приступила к освобождению территории Чехословакии.

2) В ходе обозначенных на схеме событий Красная армия освободила Варшаву.

3) В период событий, обозначенных на схеме, Красная армия приступила к освобождению территории Югослоавии.

4) В период, когда произошли события, обозначенные на семе, была снята блокада Ленинграда.

5) Участником событий, обозначенных на схеме, был Михаил Фрунзе.

6) На схеме обозначены действия Красной армии в ходе Восточно-Прусской операции.

7) На схеме обозначены события Коренного перелома в ходе Великой Отечественной войны.

8) В период событий, обозначенных на схеме, союзники СССР открыли Второй фронт во Франции.

№ 13.

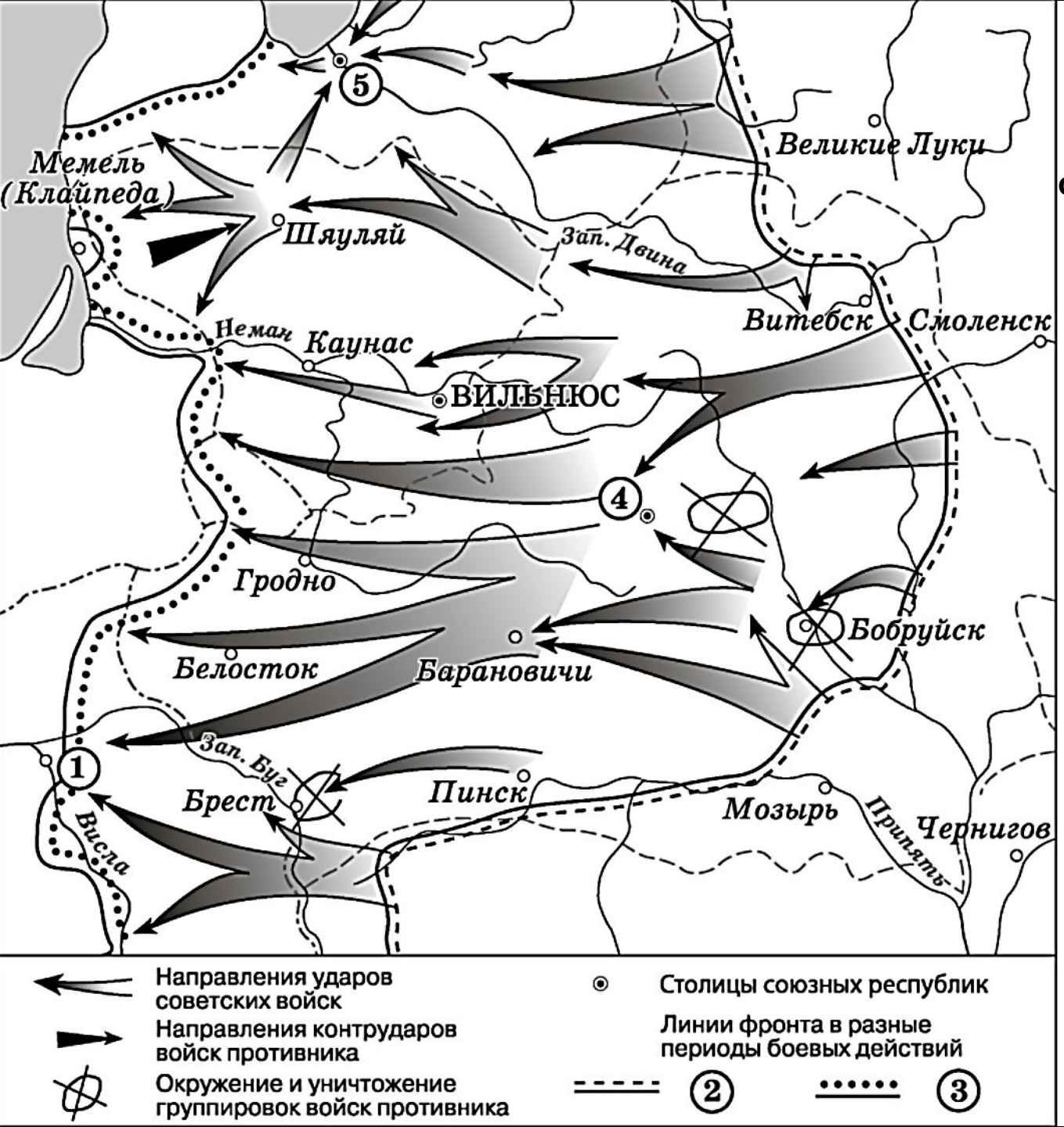

Заполните пропуск в предложении: «События, обозначенные на схеме стрелками, произошли в тысяча девятьсот _____ г.»

№ 14. Укажите название города, обозначенного на схеме цифрой «1»._____

№ 15. Укажите фамилию советского военачальника, руководившего разгромом окружённой под Сталинградом вражеской группировки, а в период событий, обозначенных на схеме, командовавшего 1-м Белорусским фронтом. _____

№ 16. Какие суждения, относящиеся к схеме, являются верными? Выберите три суждения из шести предложенных.

1) Город под цифрой «1» находился под немецкой оккупацией с 1941 года.

2) Город под цифрой «1» впервые вошел в состав СССР в 1922 году.

3) Советская армия вышла на линию фронта, указанную в легенде карты цифрой «3», в мае 1944 года.

4) На момент начала осуществления данной операции союзные СССР государства уже открыли Второй фронт в северной Франции.

5) Операция, отраженная на карте, носила название «Багратион».

6) Верховным главнокомандующим Советской армии на момент осуществления операции был Климент Ворошилов.

№ 13.

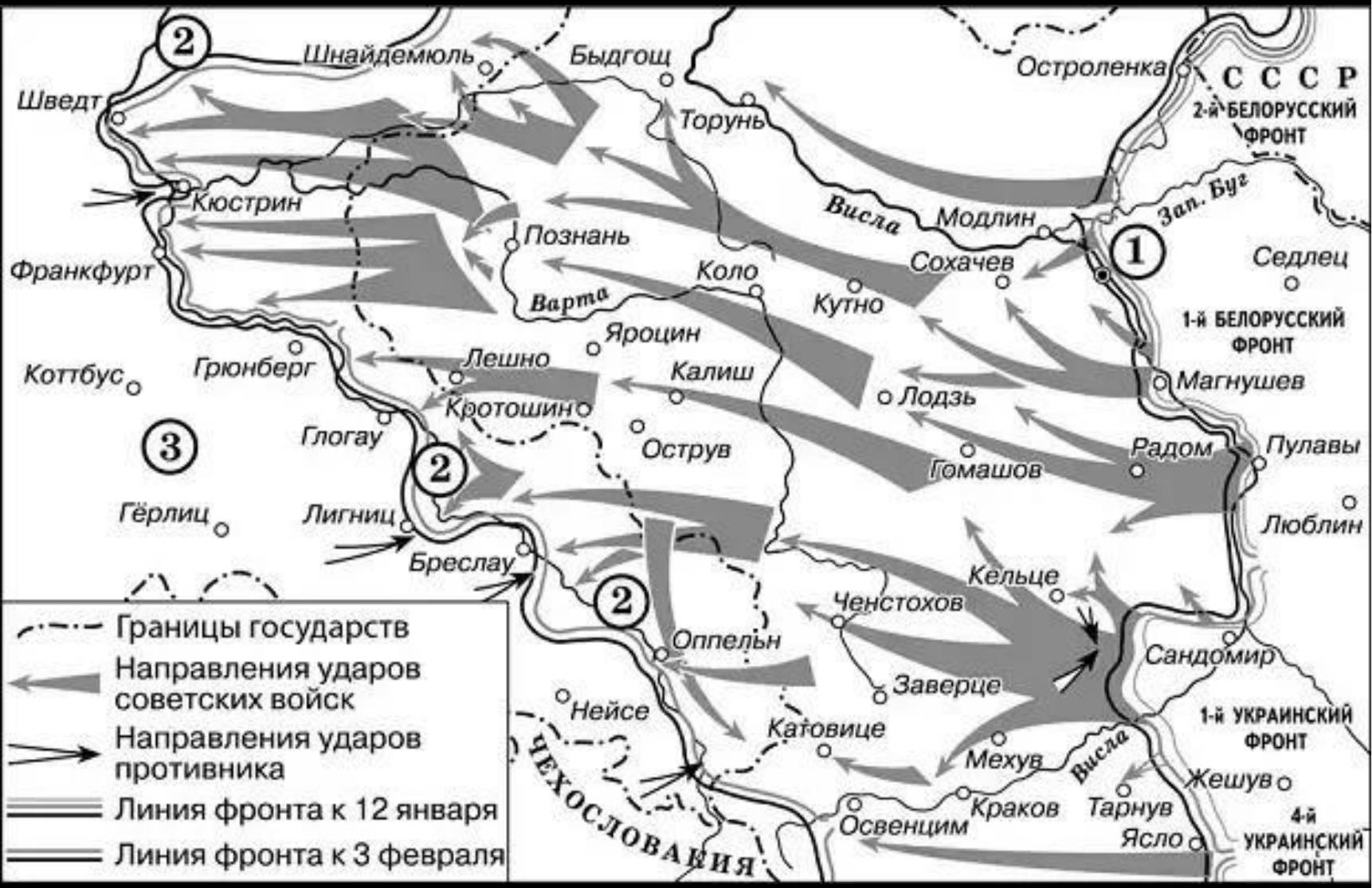

Заполните пропуск в предложении: «Линия фронта, обозначенная в легенде схемы цифрой "3", образовалась к концу тысяча девятьсот _____ года».

№ 14. Укажите название города, обозначенного на схеме цифрой «1».

№ 15. Укажите кодовое название операции Красной армии, в ходе которой от фашистов был освобождён город, обозначенный на схеме цифрой «4».

№ 16. Какие суждения, относящиеся к схеме, являются верными? Выберите три суждения из шести предложенных.

1) Наступление Красной армии от линии, обозначенной в легенде схемы цифрой «2», началось в январе.
2) В ходе боевых действий, обозначенных на схеме стрелками, был освобождён город Смоленск.
3) В период событий, обозначенных на схеме стрелками, прославился лётчик В.В. Талалихин.
4) В ходе боевых действий, обозначенных на схеме стрелками, был освобождён город Каунас.
5) В ходе наступления Красной армии, обозначенного на схеме, было создано несколько «котлов» окружения немецко-фашистских войск.
6) Город, обозначенный на схеме цифрой «5», вошёл в состав СССР в 1940 г.

№ 13. Заполните пропуск в предложении: «Боевые действия, обозначенные на схеме стрелками, проходили в тысяча девятьсот _____ году». Ответ запишите в виде слова (сочетания слов).

№ 14. Укажите название реки, обозначенной на схеме цифрой «2».

№ 15. Укажите название столицы современного государства, обозначенной на схеме цифрой «1».

№ 16. Какие из представленных суждений являются верными? Выберите три суждения из шести предложенных.

1) Цифрой «3» на схеме обозначена территория Германии.

2) Военная операция, обозначенная на схеме стрелками, длилась более трёх месяцев.

3) Одним из советских фронтов, действия которого обозначены на схеме стрелками, в данный период командовал Г. К. Жуков.

4) В период, когда происходили события, обозначенные на схеме стрелками, государственная граница СССР уже была восстановлена на всём её протяжении.

5) В период, когда проходили боевые действия, обозначенные на схеме, ещё не был открыт Второй фронт во Франции.

6) В ходе операции, обозначенной на схеме, советскими войсками была освобождена территория Чехословакии.

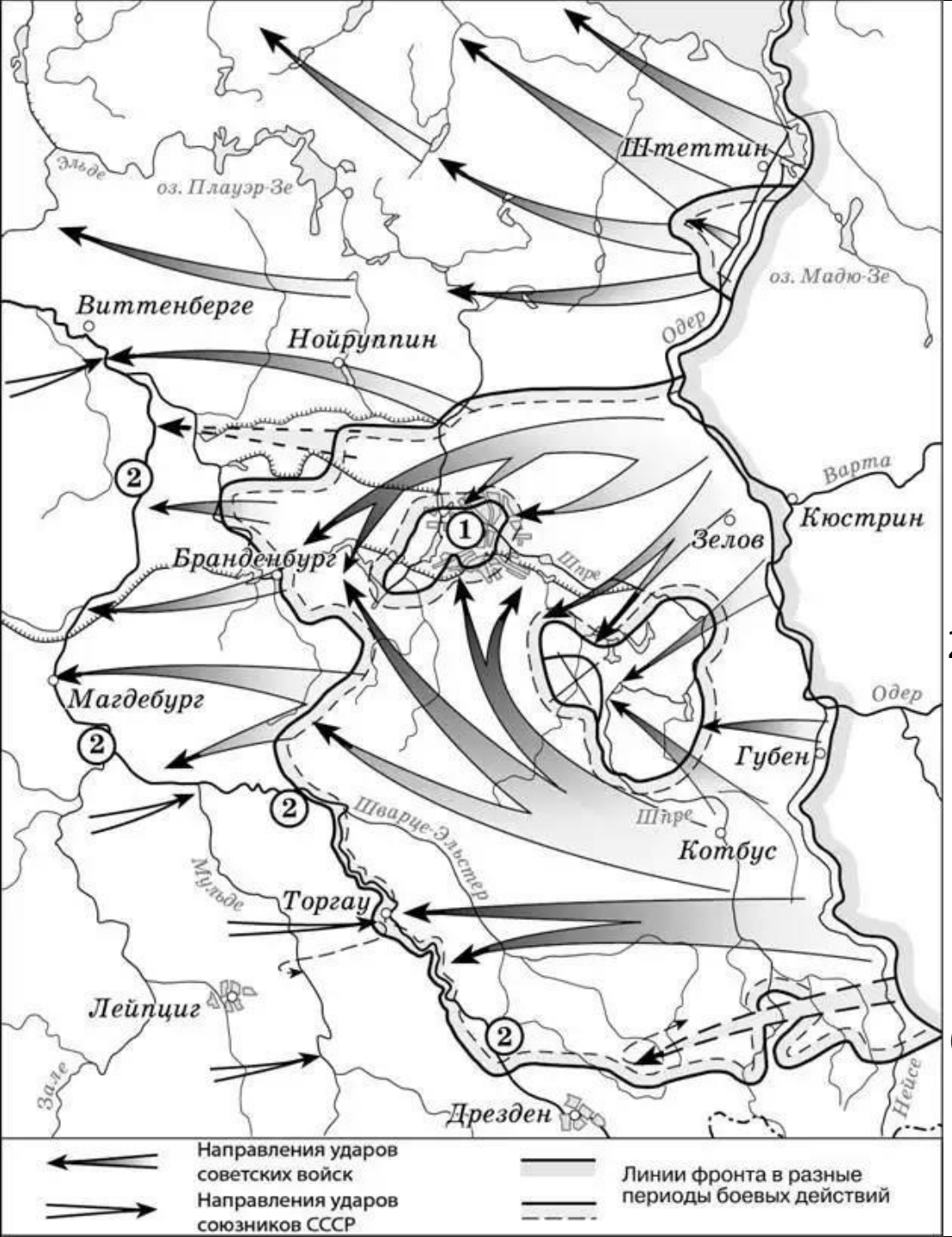

№ 13. Назовите месяц 1945 г., когда начались боевые действия, обозначенные на карте стрелками.

№ 14. Укажите название города, обозначенного на схеме цифрой «1».

№ 15. Укажите название реки, обозначенной на схеме цифрами «2».

№ 16. Какие из представленных суждений являются верными? Выберите три суждения из шести предложенных.

1) События, обозначенные на схеме, являются частью коренного перелома в ходе Великой Отечественной войны.

2) Одним из фронтов Красной армии, участвовавших в событиях, обозначенных на схеме, командовал Г.К. Жуков.

3) На схеме обозначены действия Красной армии в ходе проведения операции «Багратион».

4) С окончанием военных действий, обозначенных на схеме, Вторая мировая война ещё не была закончена..

5) События, обозначенные на данной схеме стрелками, длились около полугода.

6) События, обозначенные на схеме, происходили позже встречи руководителей держав «Большой тройки» в Крыму.

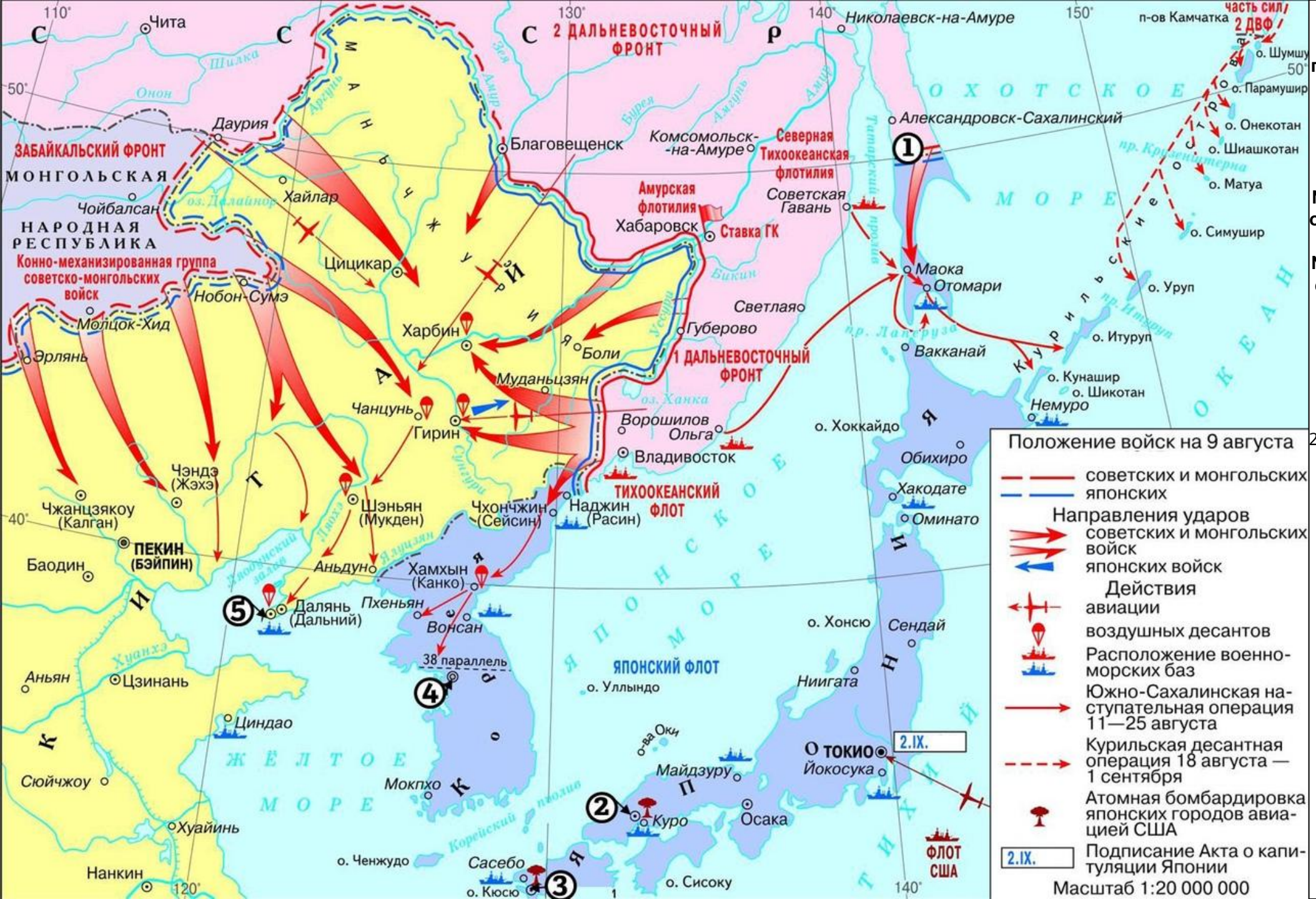

№ 13. Назовите год, когда происходили боевые действия, обозначенные на карте стрелками.

№ 14. Укажите название острова, обозначенного на схеме цифрой «1».

№ 15. Укажите название города, обозначенной на схеме цифрой «4».

№ 16. Какие из представленных суждений являются верными? Выберите три суждения из шести предложенных.

1) События, обозначенные на схеме, являются частью коренного перелома в ходе Великой Отечественной войны.

2) События, отраженные на карте, произошли после Берлинской (Потсдамской) конференции союзников по антигитлеровской коалиции

3) Города под цифрой «2» и «3» подверглись атомной бомбардировке в ходе событий, отраженных на карте.

4) Портовый город под цифрой «5» был передан от Российской империи Китаю в 1905 году

5) В событиях, отраженных на карте стрелками, непосредственное участие принимал Александр Василевский.

6) Войну, отраженную на карте, завершил мирный договор, подписанный в Портсмуте.

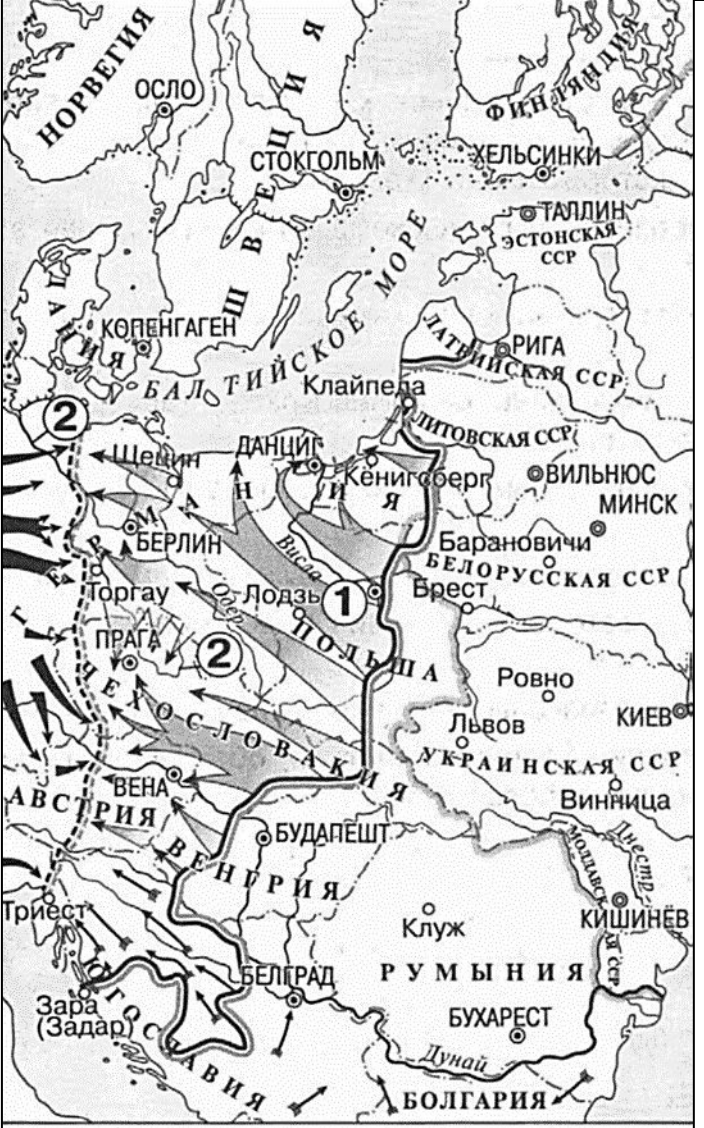

№ 13. Заполните пропуск в предложении: «События, обозначенные на схеме, произошли в 19_____ году».

№ 14_1. Укажите название города, обозначенного на схеме цифрой «1».

№ 14_2. Укажите название реки, дважды обозначенной на схеме цифрой «2».

№ 15. Назовите фамилию верховного главнокомандующего Народно-освободительной армии Югославии в период, к которому относится схема.

№ 16. Какие суждения, относящиеся к схеме, являются верными? Выберите пять суждения из восьми предложенных.

1) В ходе обозначенных на схеме событий Красная армия освободила Лодзь.
2) В ходе обозначенных на схеме событий Красная армия освободила Львов.
3) На схеме обозначены действия Красной армии в ходе Восточно-Прусской операции.
4) В ходе обозначенных на схеме событий Красная армия освободила Прагу.
5) Участником событий, обозначенных на схеме, был Иван Конев.
6) На схеме обозначены действия Красной армии в ходе операции «Кольцо».
7) На схеме обозначены действия англо-американских войск.
8) По завершении военных действий, обозначенных на схеме, была окончена Вторая мировая война.

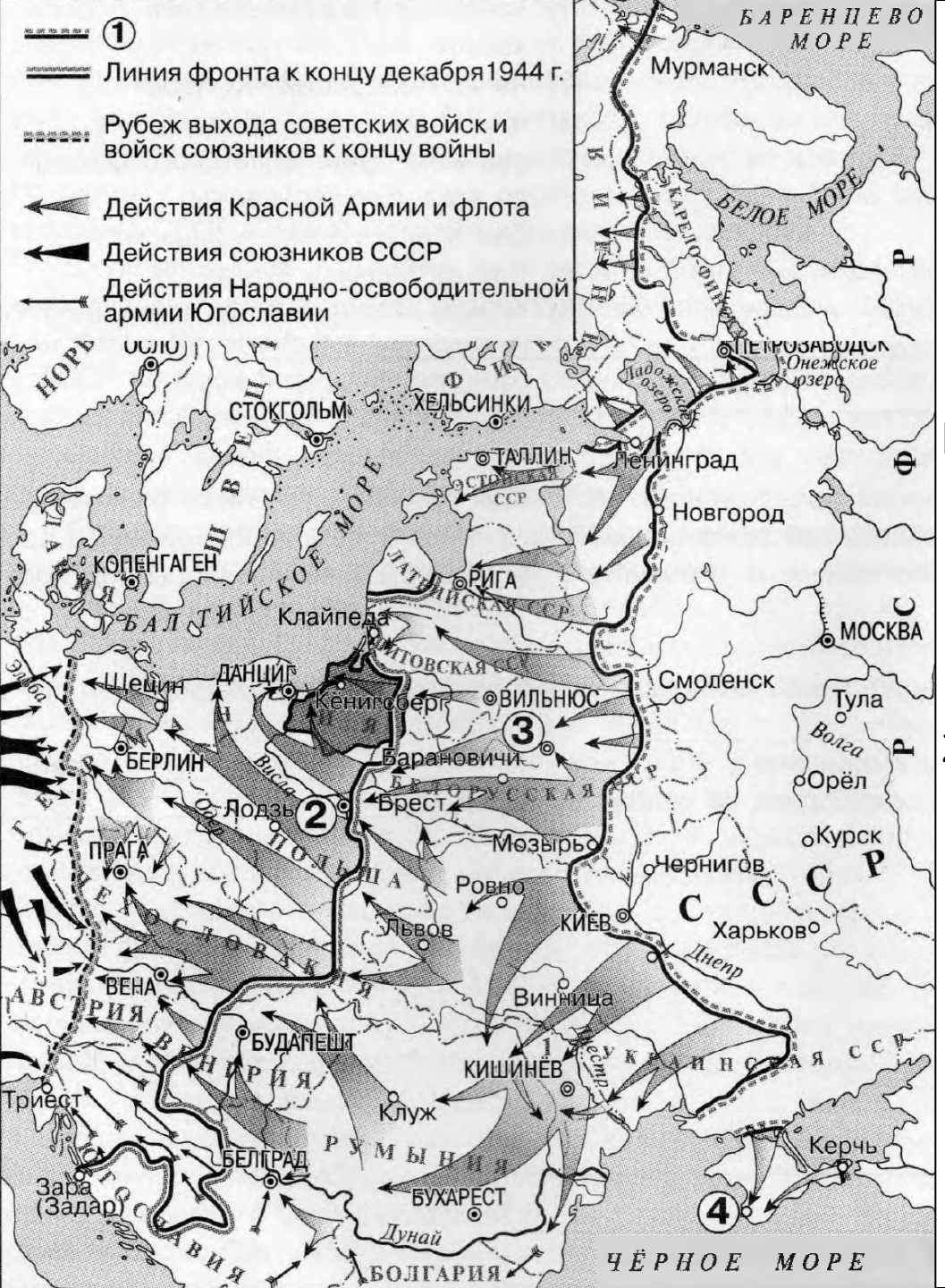

№ 13. Заполните пропуск в предложении: «Линия фронта, обозначенная в легенде схемы цифрой «1», образовалась в конце 194_____ года».

№ 14. Укажите название города, обозначенного на схеме цифрой «2».

№ 15. Укажите кодовое название операции, в ходе которой был освобождён город, обозначенный на схеме цифрой «3».

№ 16. Какие суждения, относящиеся к событиям, обозначенным на схеме, являются верными? Выберите три суждения из шести предложенных.

1) Цифрой «4» на схеме обозначена Одесса.

2) На схеме обозначена территория Восточной Пруссии, вошедшая в состав СССР по результатам войны.

3) На схеме обозначены боевые действия Красной Армии против войск Финляндии.

4) Львов был освобождён от фашистов в 1945 г.

5) Участником событий, обозначенных на схеме стрелками, был В. Г. Клочков.

6) Лодзь был освобождён от фашистов в 1945 г.

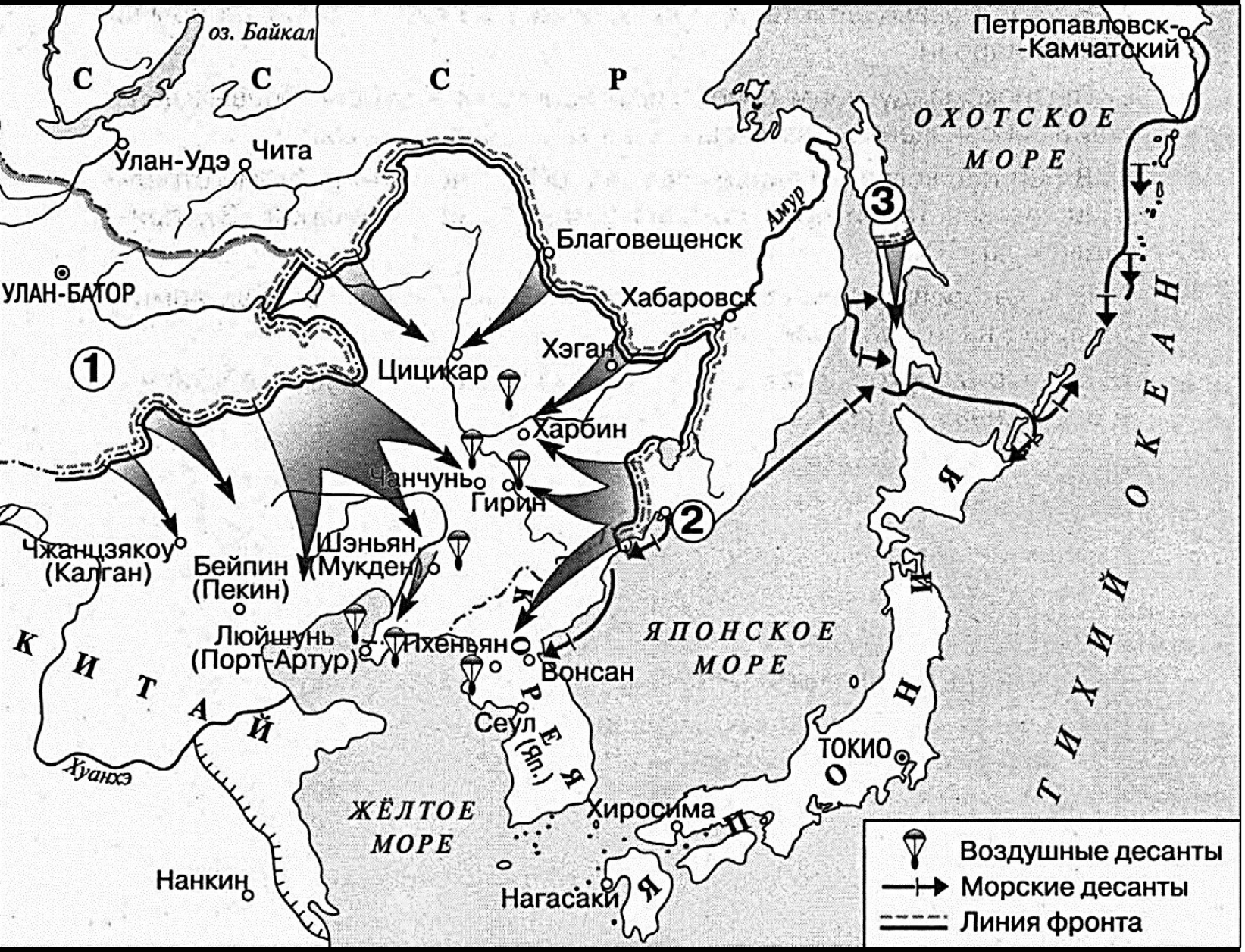

№ 13. Заполните пропуск в предложении: «События, обозначенные на схеме, произошли в 19_____ году».

№ 14_1. Напишите название государства, обозначенного на схеме цифрой «1».

№ 14_2. Напишите название города, обозначенного на схеме цифрой «2».

№ 15. Напишите название острова, обозначенного на схеме цифрой «3».

№ 16. Какие суждения, относящиеся к схеме, являются верными? Выберите пять суждения из восьми предложенных.

1) На схеме обозначены и подписаны города, подвергшиеся атомной бомбардировке в период, когда произошли обозначенные на схеме события.
2) События, обозначенные на схеме, произошли после окончания Великой Отечественной войны.
3) Боевые действия, обозначенные на схеме, продолжалось более года.
4) В ходе боевых действий, обозначенных на схеме, Красная армия заняла Харбин.
5) Главнокомандующим советскими войсками в районе боевых действий, обозначенных на схеме, был Иван Черняховский.
6) В период, когда начались события, обозначенные на схеме стрелками, не вся территория острова, обозначенного цифрой «3», принадлежала СССР.
7) В ходе боевых действий, обозначенных на схеме, Красная армия вступила на территорию Кореи.
8) Военно-морской флот СССР не участвовал в боевых действиях, обозначенных на схеме.

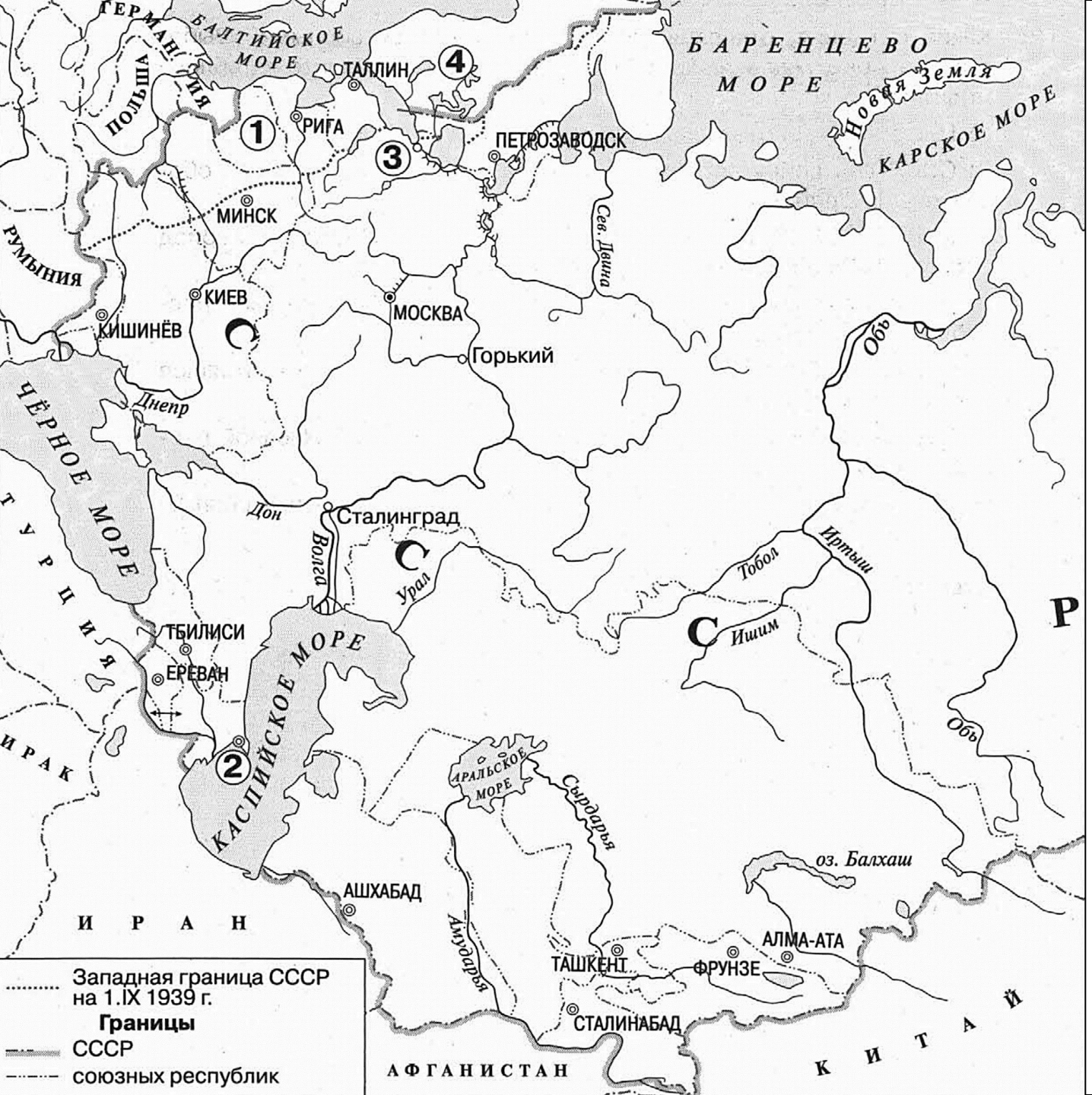

№ 13. Заполните пропуск в предложении: «Западные границы СССР, обозначенные на схеме, оформились в 19 _____ году.

№ 14. Укажите название союзной республики СССР, обозначенной на схеме цифрой «1».

№ 15. Назовите руководителя СССР в период, когда оформились границы СССР, обозначенные на схеме.

№ 16. Какие суждения, относящиеся к схеме, являются верными? Выберите три суждения из шести предложенных.

1) Цифрой «2» обозначена столица Грузинской ССР.

2) СССР в 1939–1940 гг. вел войну против государства, территория которого обозначена цифрой «4».

3) Границы СССР, обозначенные на схеме, оформились в период Второй мировой войны.

4) В период, к которому относится схема, Крым был союзной республикой в составе СССР.

5) Все города, обозначенные и подписанные на схеме, в настоящее время носят те же названия.

6) Река Волга протекала по территории только одной союзной республики.