Подготовка к контрольной работе

1. Вычислите:

а) $4{,}23 + 1{,}7$; б) $3{,}29 - 1{,}9$;

в) $3{,}25 \cdot 0{,}8$; г) $13{,}104 : 4{,}2$.

2. Найдите значение выражения

$$(5{,}27 - 24{,}9 \cdot (0{,}48 - 0{,}38)) : 0{,}2.$$

3. В магазин привезли 320 кг картофеля. Продали 0,6 этого картофеля. Сколько килограммов картофеля осталось продать?

4. Сколько деталей должен обточить токарь за смену, если он уже выполнил 0,8 сменного задания и ему осталось обточить 10 деталей?

5*. Упростите выражение $13x + 2 - (5x - 11)$ и найдите его значение при $x = 0{,}8$.