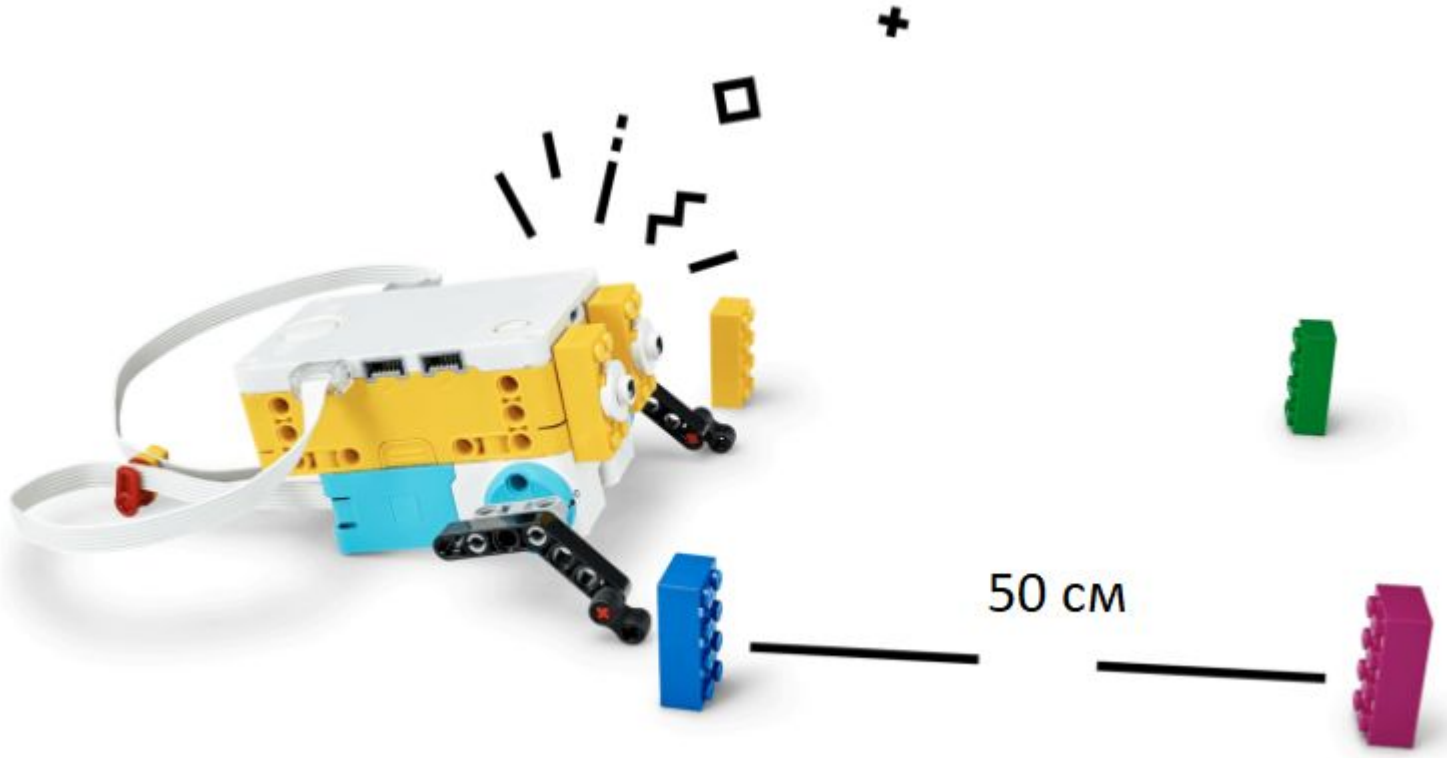

Давайте вспомним модель «Блоха». Запишите какие программируемые механизмы используются в данной модели.

В модели Блоха используются 2 мотора, E и F, для того чтобы блоха работала правильно, составьте программу по порядку.

3 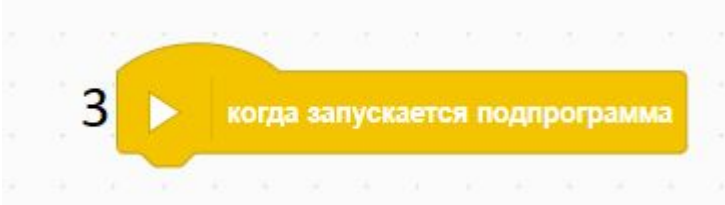

1 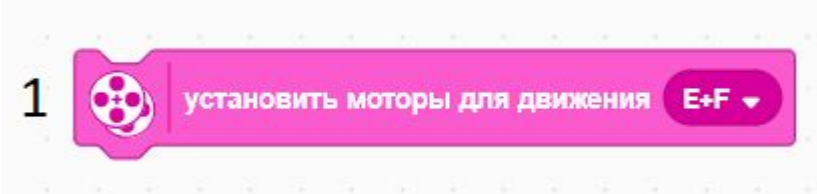

4 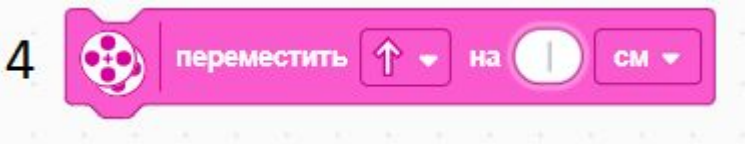

2 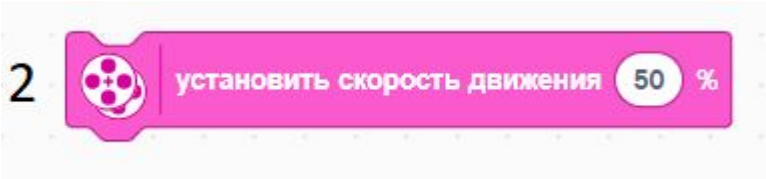

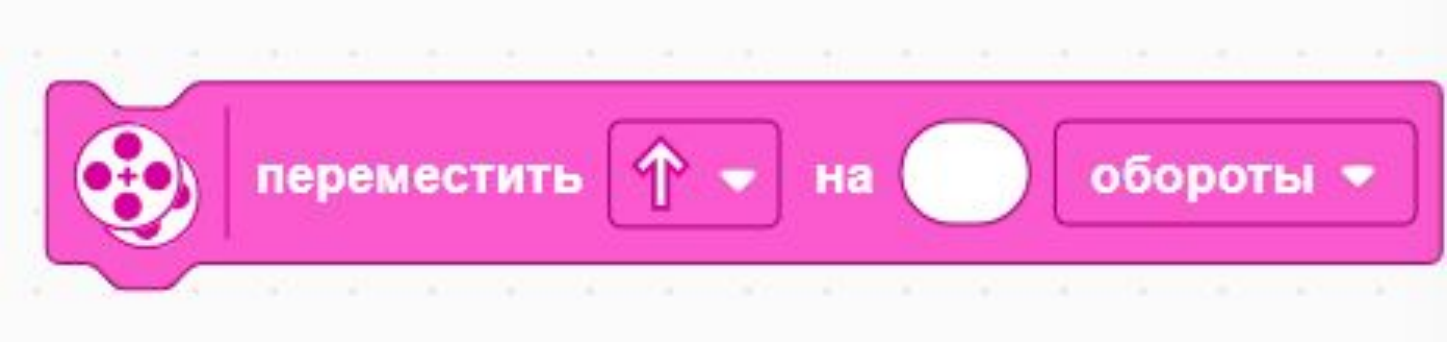

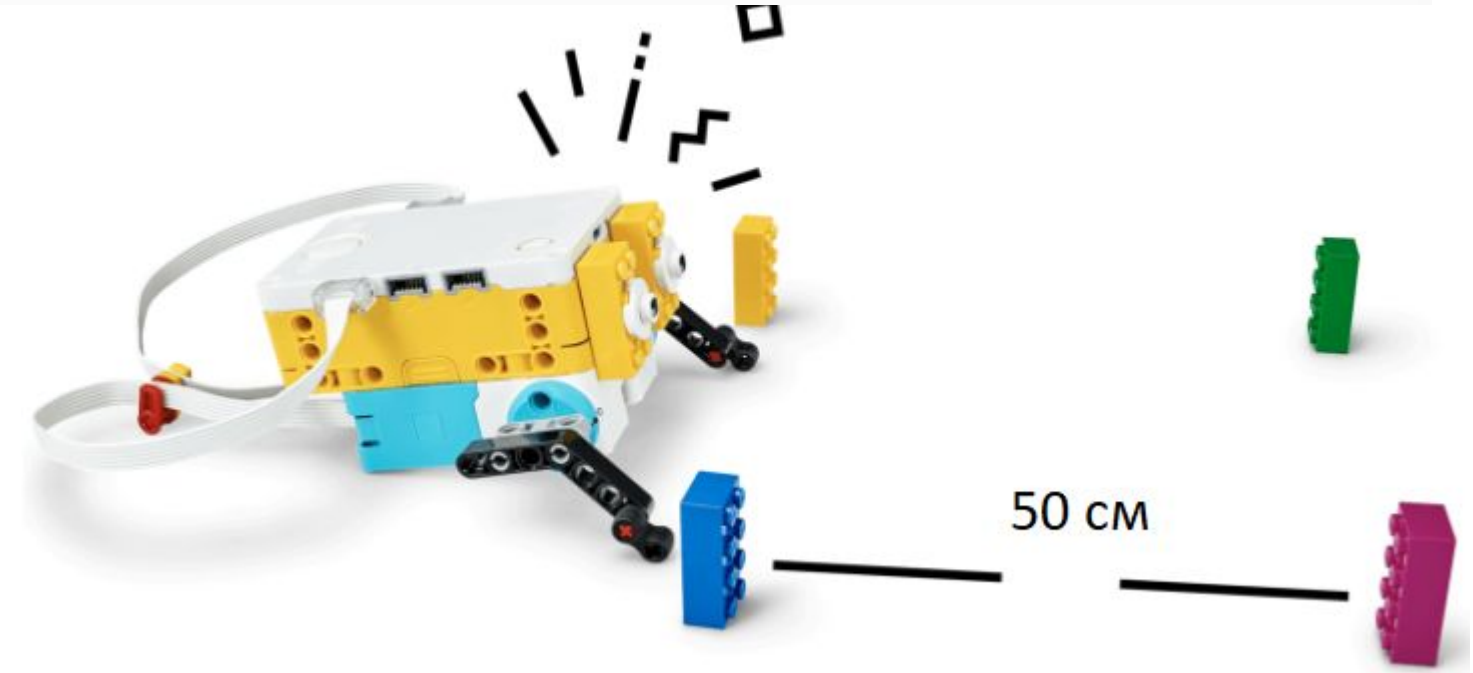

При программировании модели нам нужно переместить блоху вперёд, чтобы она прошла расстояние 50 см. Подумайте, какое число нужно поставить в окошко, если один оборот лап равен 10 см.