ПОВТОРЕНИЕ _2

Математика

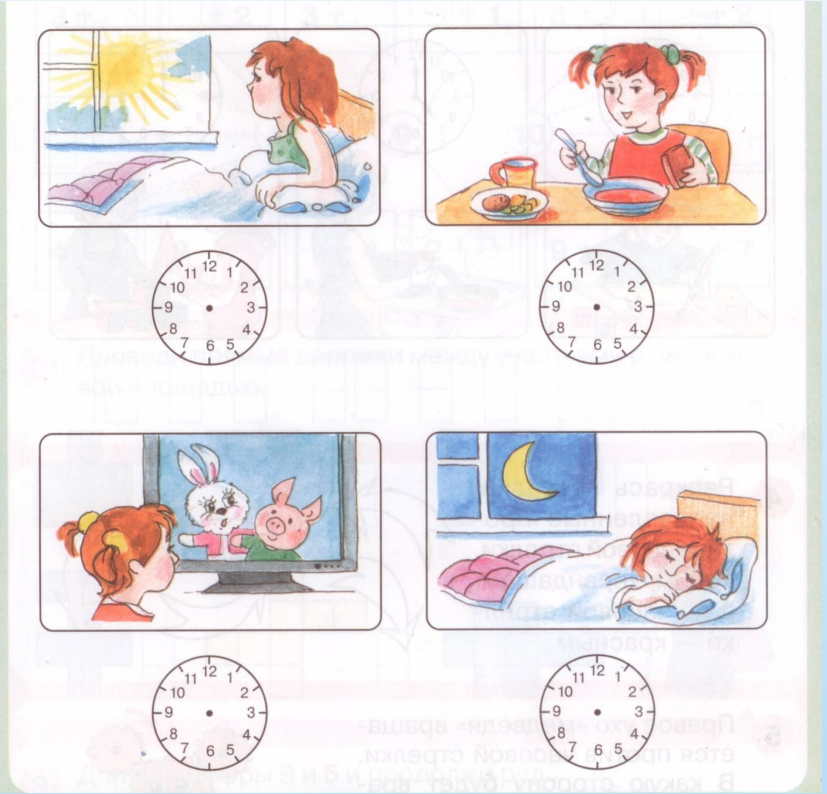

Таня просыпается в 8 часов утра, обедает в 1 час дня, смотрит детскую передачу в 8 часов вечера, крепко спит в 1 час ночи. Нарисуй стрелки на часах.

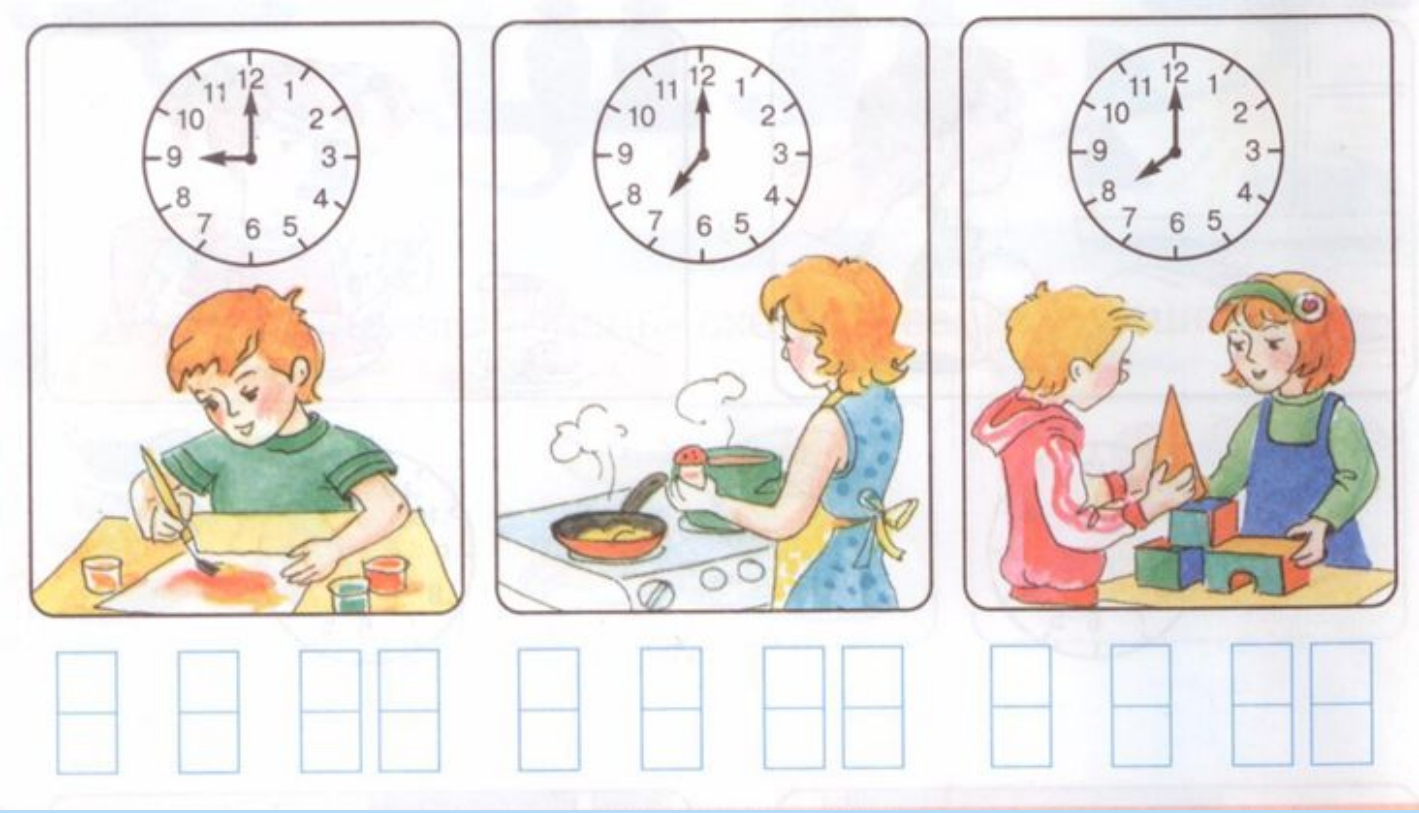

Какое время будут показывать часы, если мальчик будет рисовать 1 час, мама будет готовить обед 3 часа, а дети будут играть 2 часа?

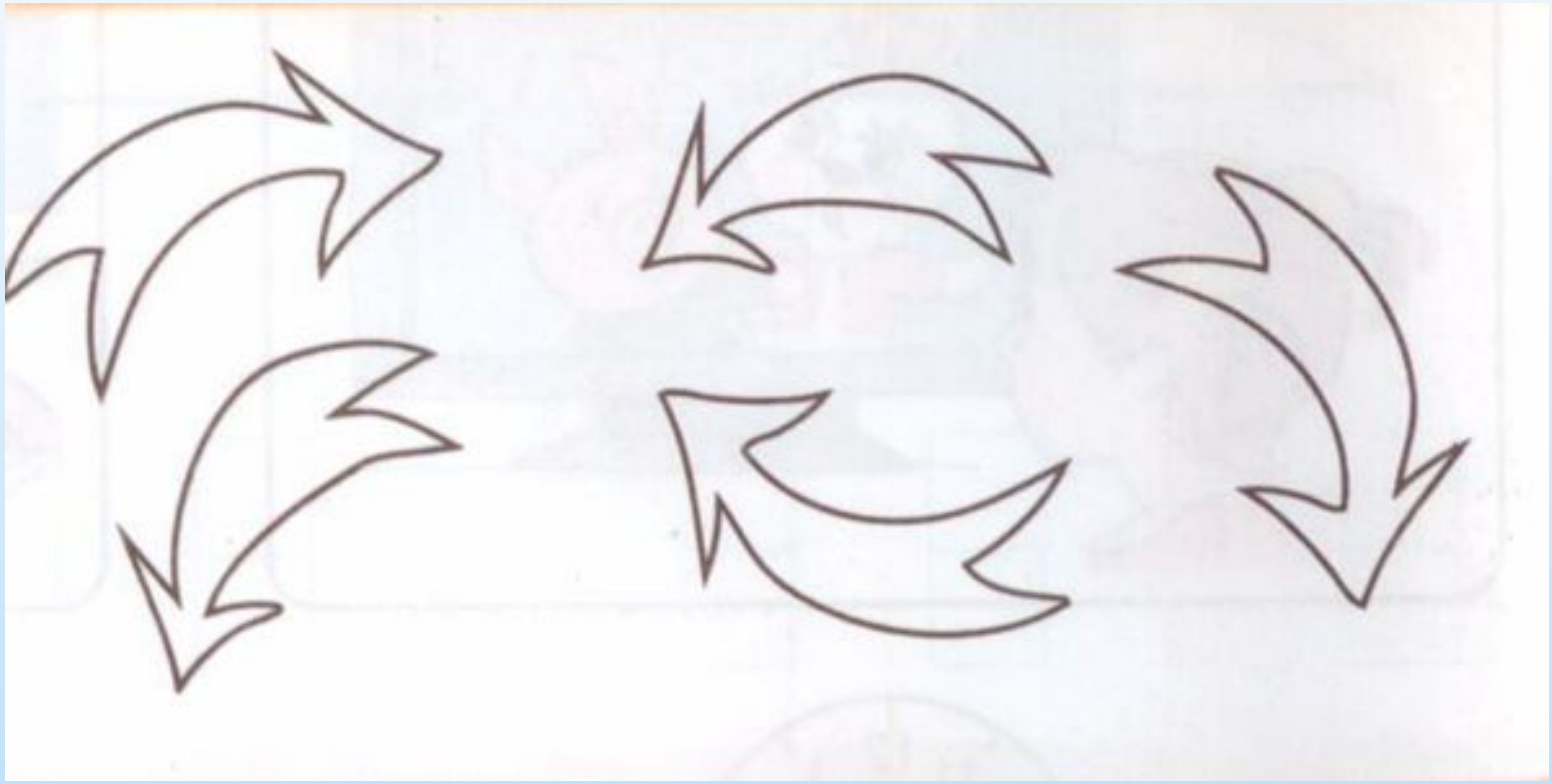

Покажи все стрелки, направленные против часовой стрелки. Сколько их?

Сколько стрелок направленных по часовой стрелке?

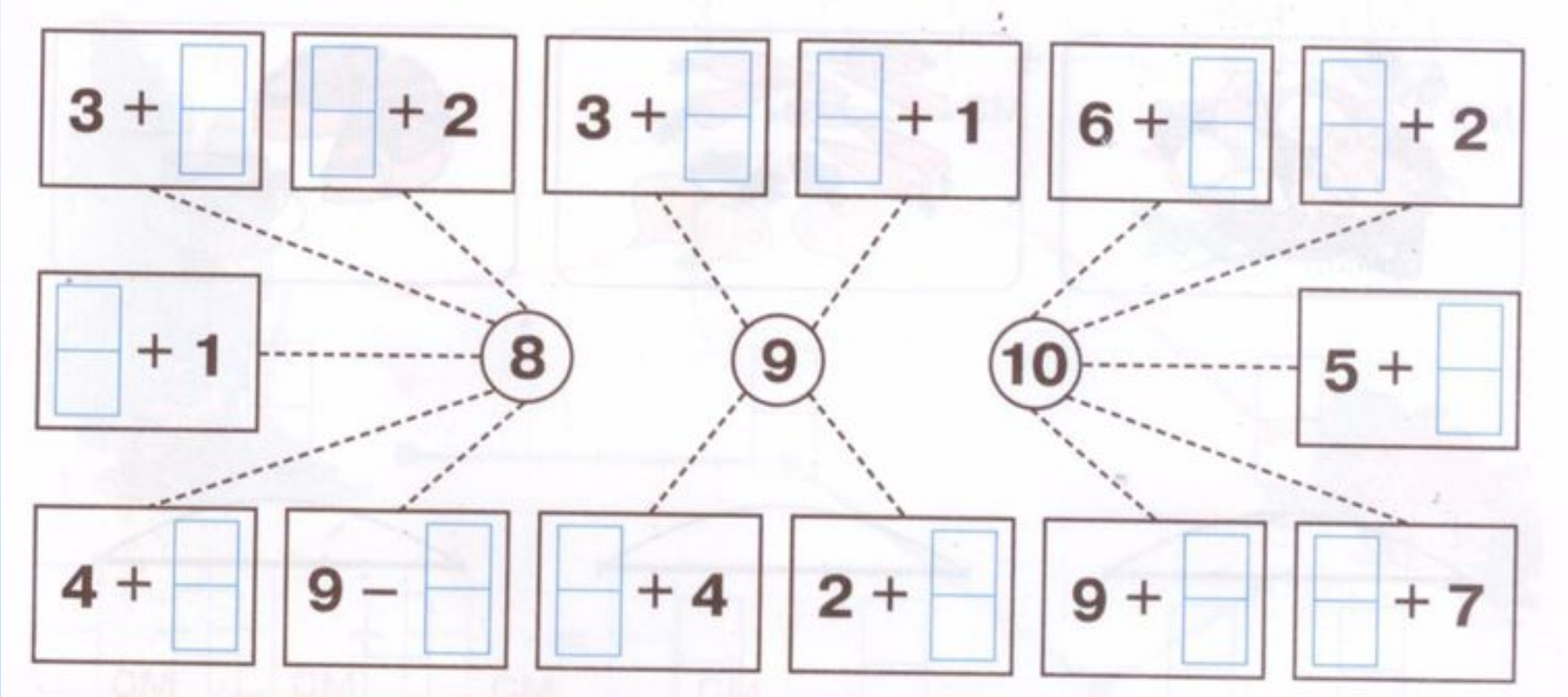

Назови пропущенные числа.

(*Можно использовать подручный счётный материал)*

Покажи участки с одинаковой площадью

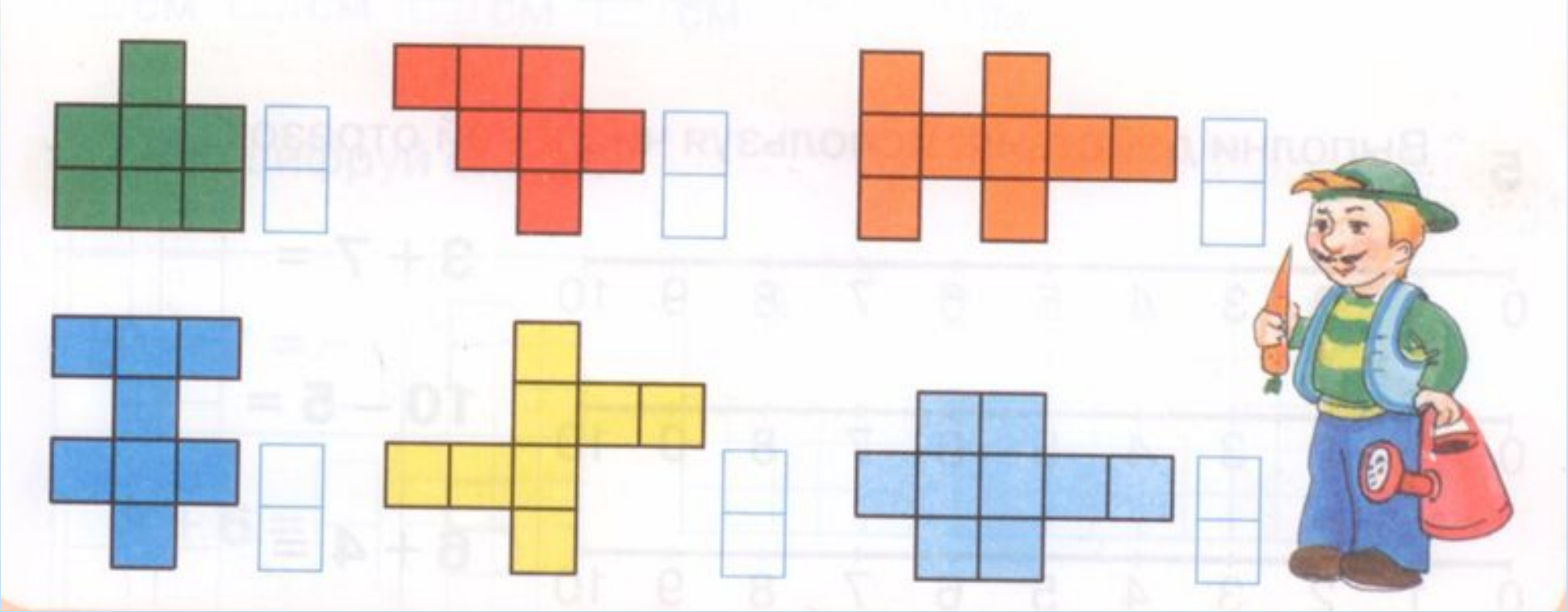

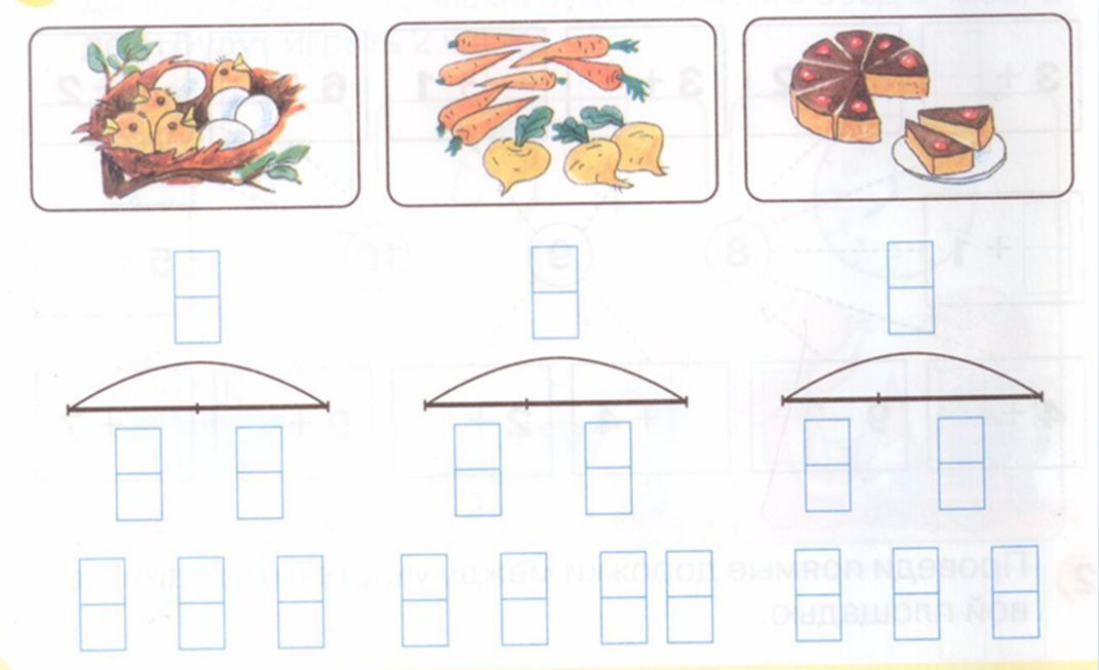

Составь задачи, «одень» схемы и запиши решение.

(Вспомни: над дугой пишем число, обозначающее целую часть, внизу отрезка – подписываем части)

- Пример: в гнезде было 8 яиц. Из 4 яиц вылупились птенцы. Сколько яиц осталось в гнезде? 8 – над дугой, 4 и 4 пишем внизу отрезка. Затем записываем пример 8-4=4)

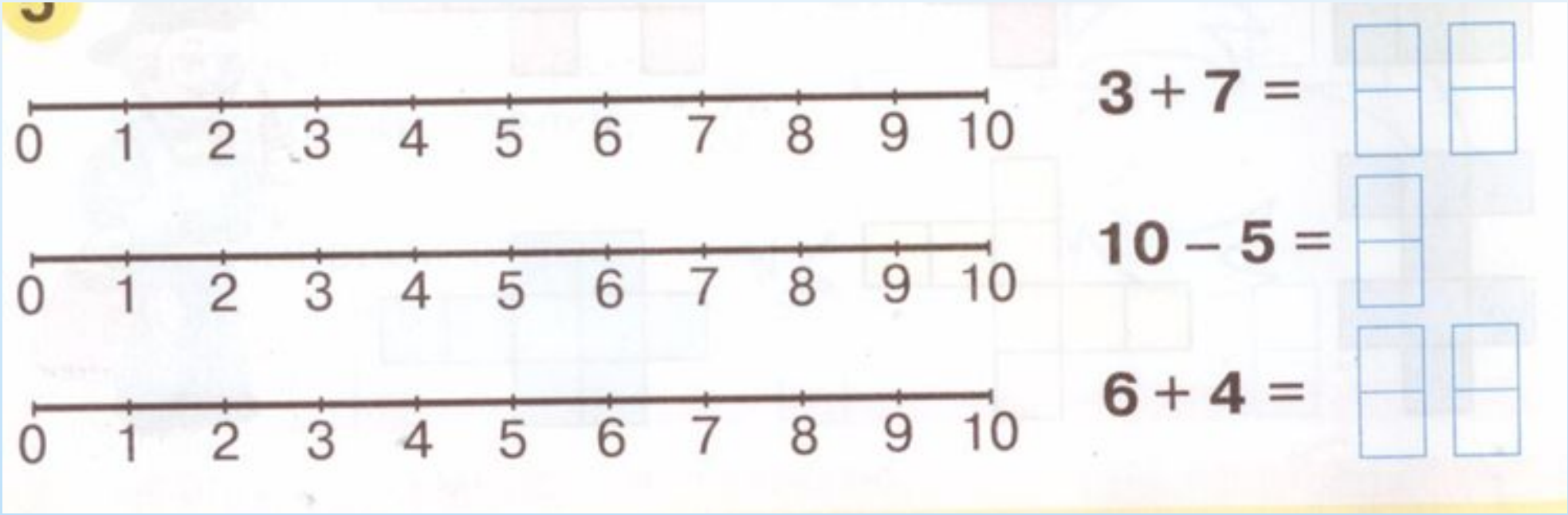

Выполни действия, используя числовой отрезок.

Восстанови данные компьютера.

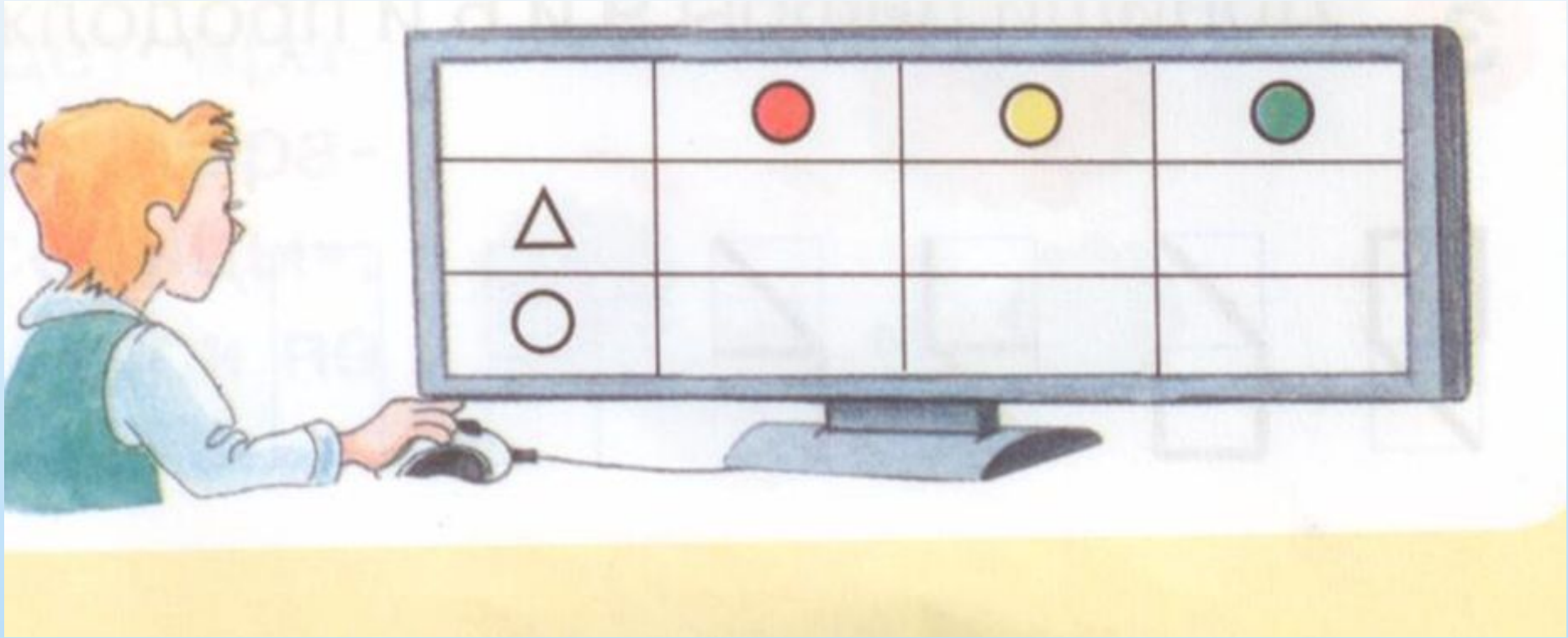

МОЛОДЕЦ !

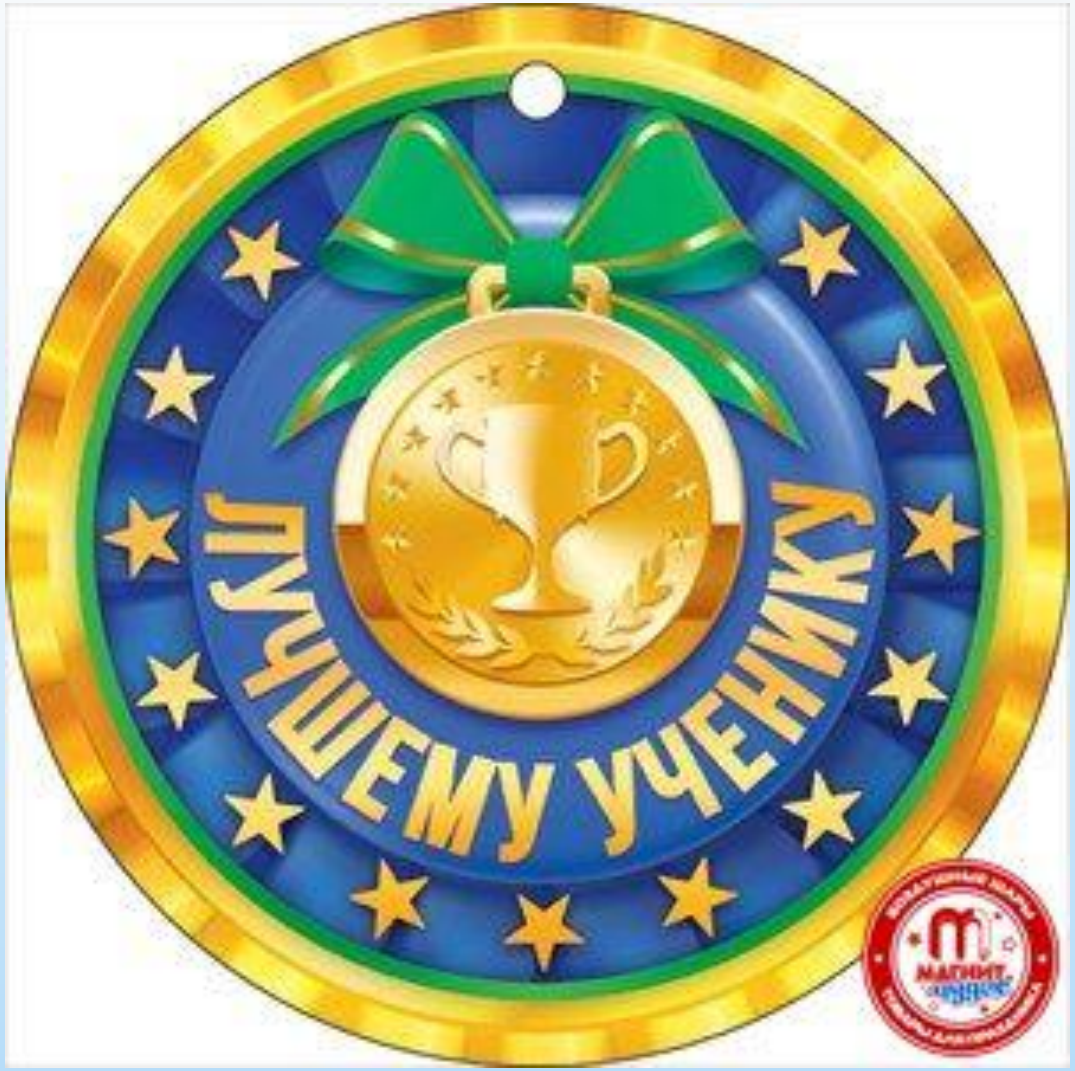