Сила упругости

Prezentacii.com

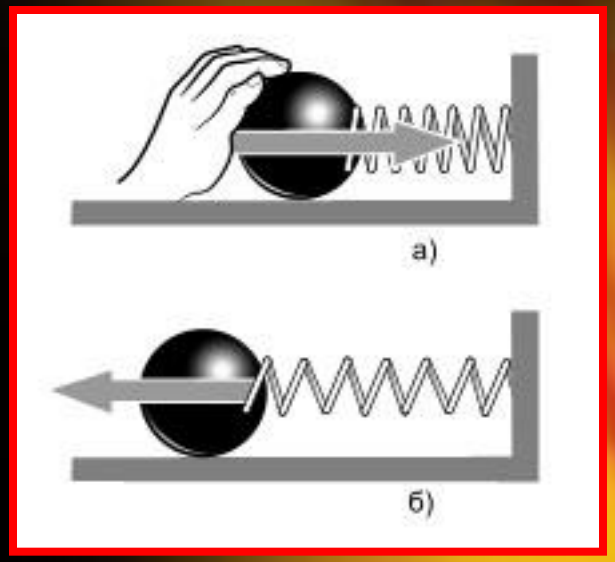

$\vec{F}_{упр}$

Сила упругости – сила, возникающая при деформации тела и направленная противоположно направлению смещения частиц при деформации

$m\vec{g}$

Условия возникновения силы упругости - деформация

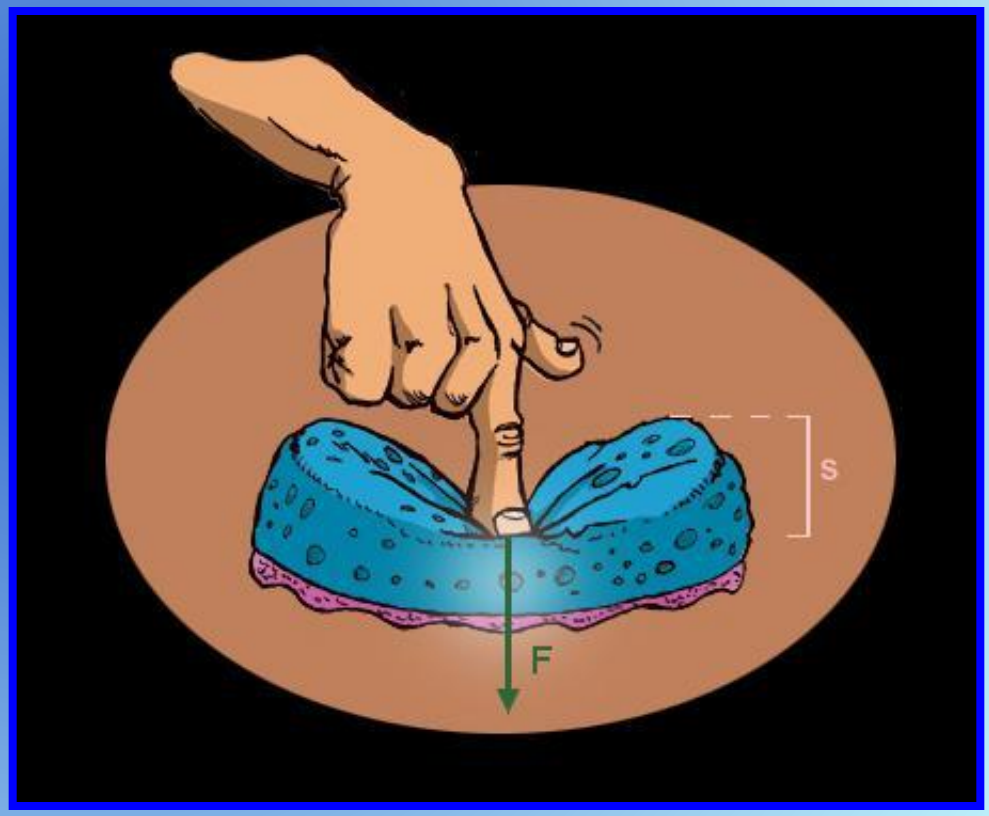

Под деформацией понимают изменение объема или формы тела под действием внешних сил

Причины деформации

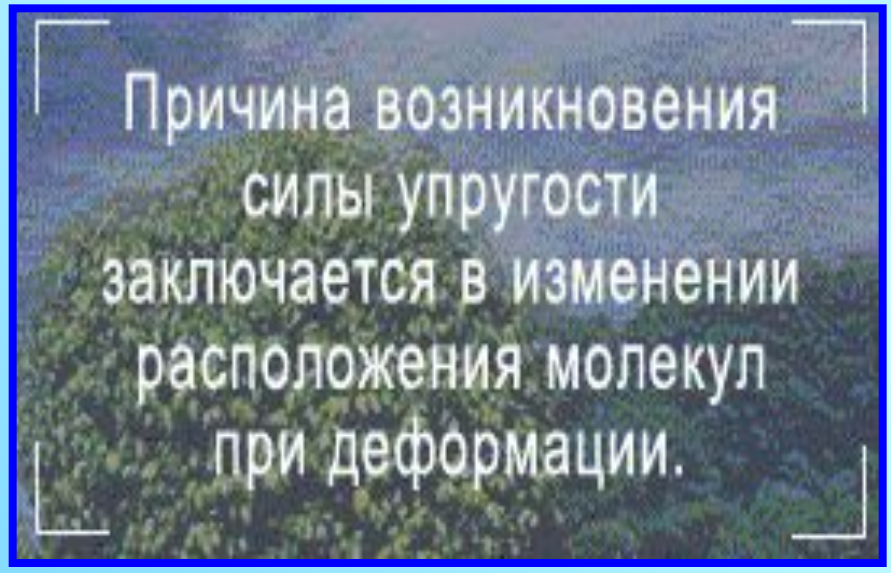

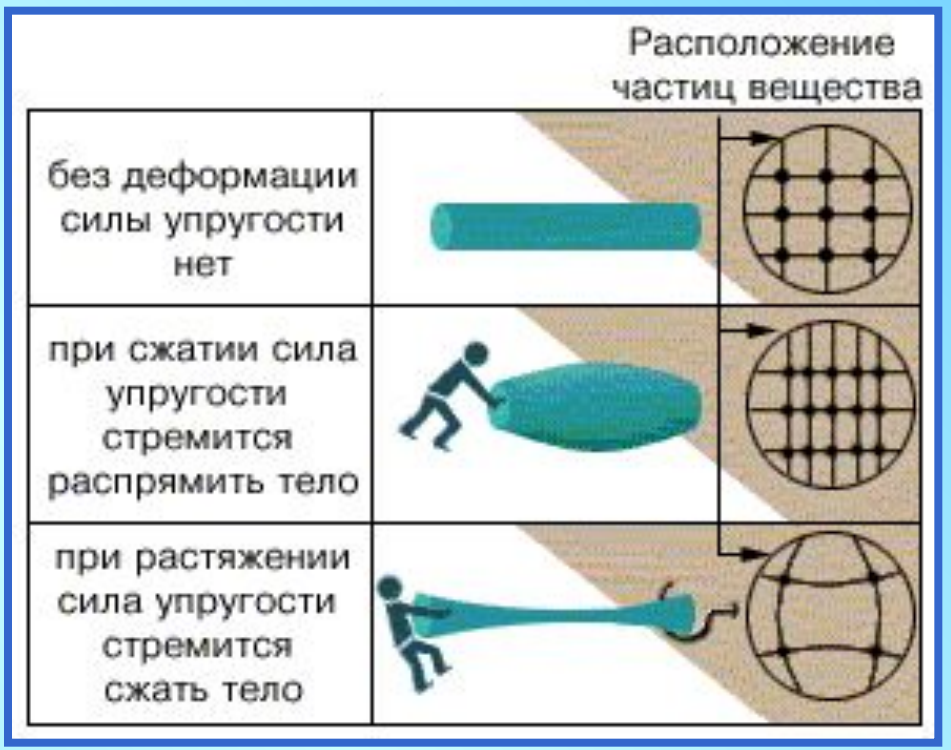

При изменении расстояния между атомами изменяются силы взаимодействия между ними, которые стремятся вернуть тело в исходное состояния. Поэтому силы упругости имеют электромагнитную природу.

Виды деформаций

Упругие – исчезают после прекращения действия внешних сил:	Пластические – не исчезают после прекращения действия внешних сил
Растяжения и сжатия	
Сдвига	
Изгиба	
Кручения	

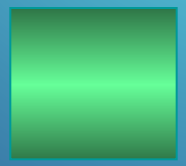

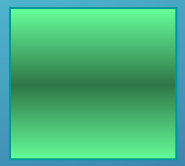

Примеры деформаций

Основные типы упругой деформации

Растяжение и сжатие

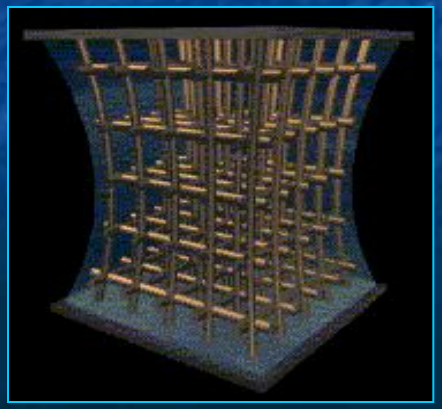

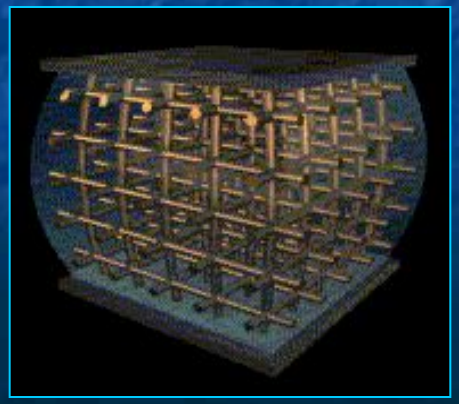

При деформации растяжения увеличиваются размеры тела.

При деформации сжатия уменьшаются размеры тела.

Основные типы упругой деформации

Сдвиг

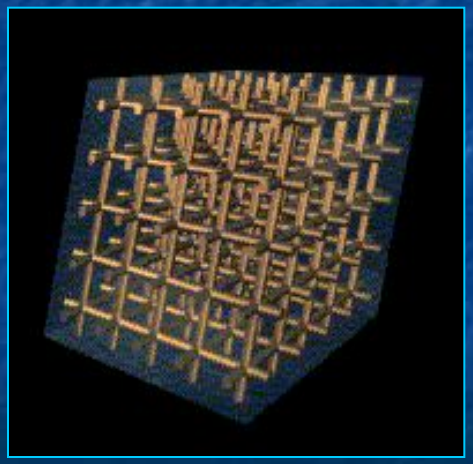

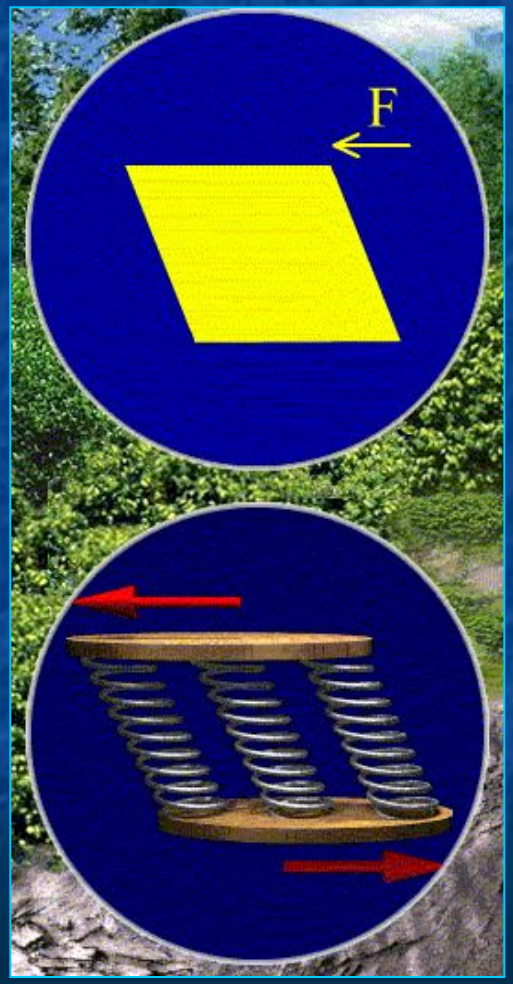

Основные типы упругой деформации

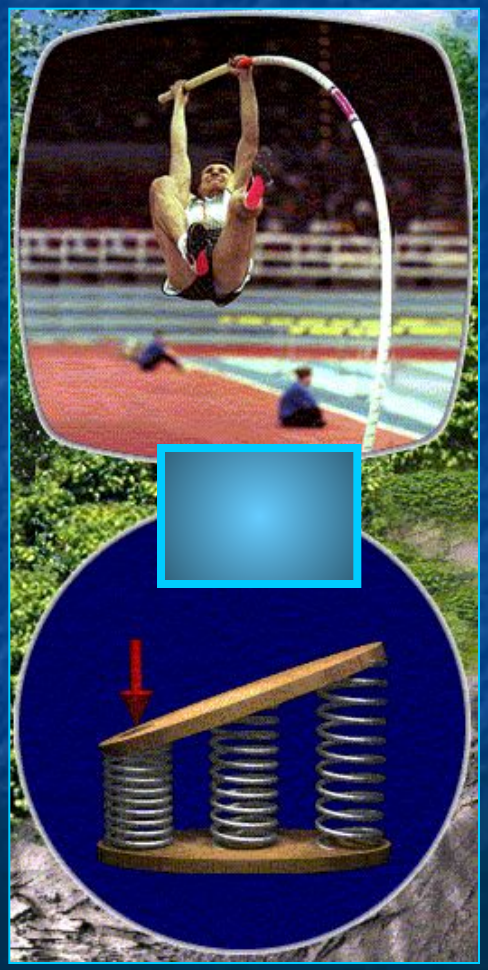

Изгиб – сочетание растяжения и сжатия

При деформации изгиба одни размеры тела увеличиваются, а другие - уменьшаются.

Основные типы упругой деформации

Кручение – сводится к сдвигу

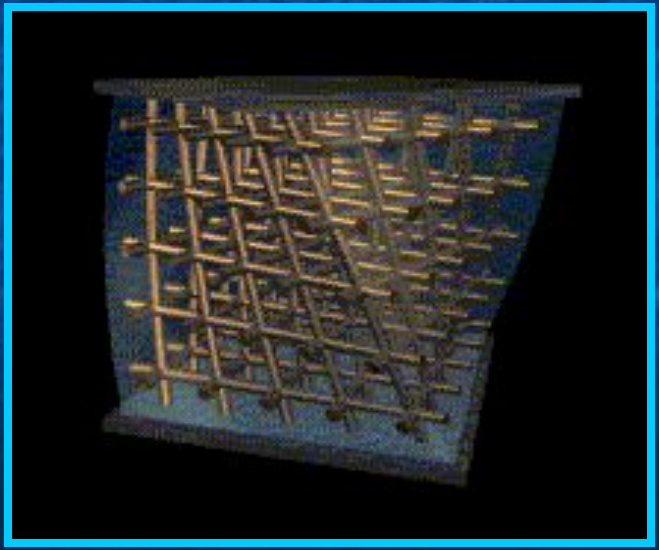

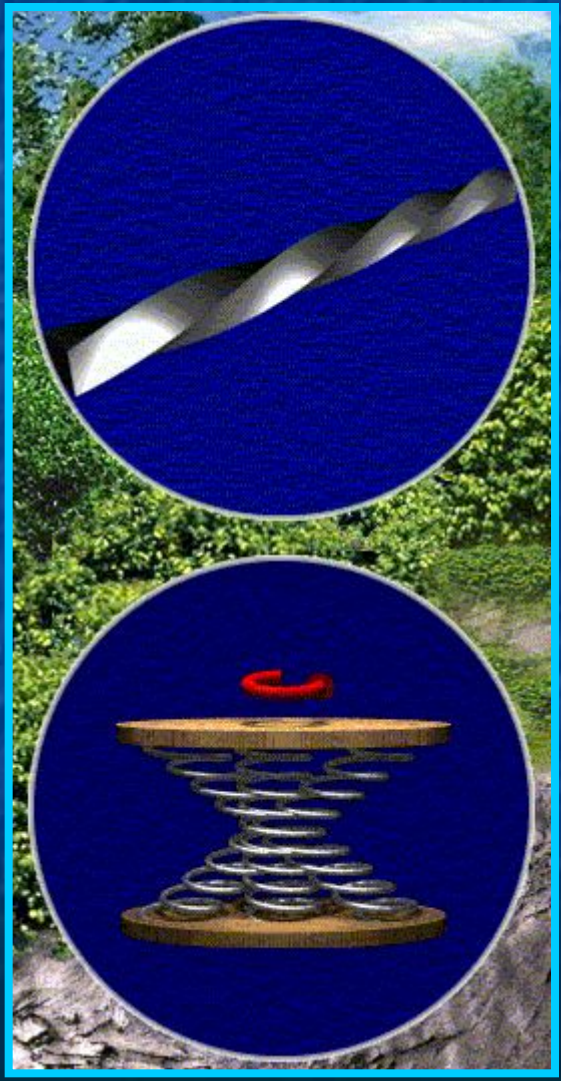

От чего зависит сила упругости при растяжении?

Сила упругости зависит от растяжения пружины

От чего зависит сила упругости?

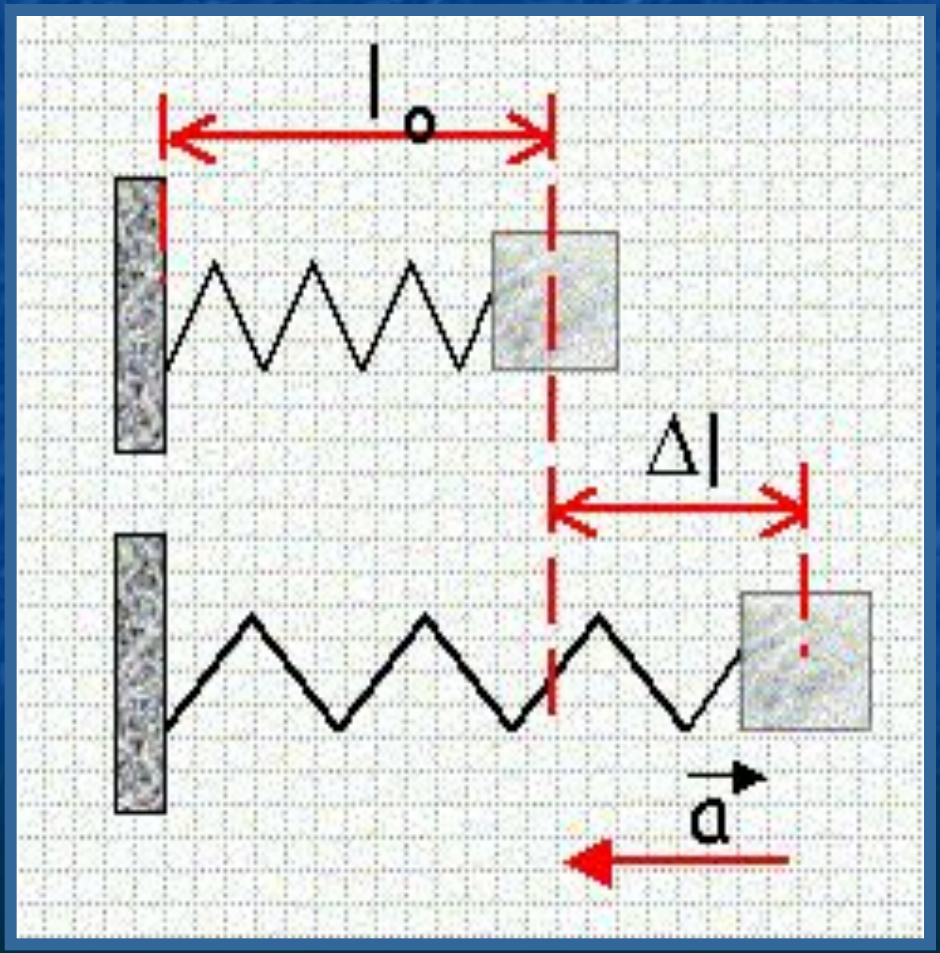

$$\Delta l = l - l_0$$

абсолютное растяжение или сжатие тела

Δ l > 0, *если растяжение*

Δ l < 0, *если сжатие*

[Δ l] = м

Сила упругости прямо пропорциональна абсолютному удлинению (растяжению) тела

$$F \sim |\Delta l|$$

Формула закона Гука

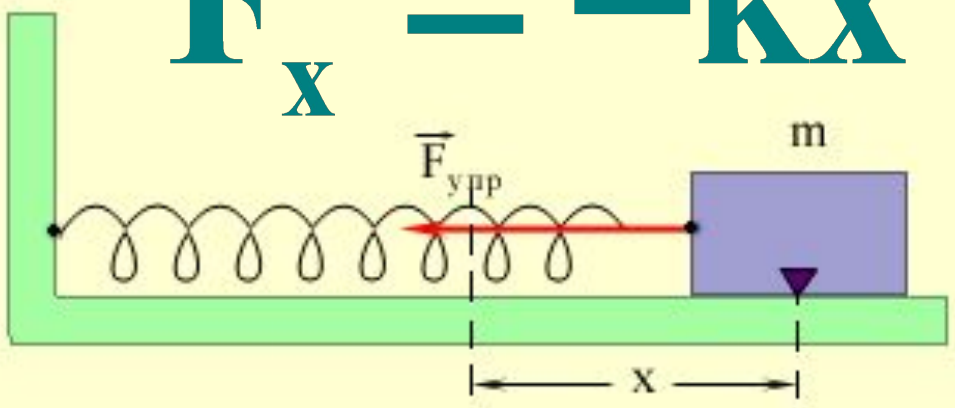

(в проекции на ось X)

$$F_x = -kx$$

x = Δ □ - удлинение тела,

k – коэффициент жесткости [k] = Н/м

Что называется жесткостью тела?

$$k = \frac{F_x}{|X|}$$

При действии одной и той же силы на разные пружины они имеют разное абсолютное удлинение (сжатие), т.к. жесткость первой пружины больше жесткости второй. ($к_1 > к_2$)

Коэффициент жесткости зависит от формы и размеров тела, а также от материала.

Он численно равен силе упругости при растяжении тела на 1 м.

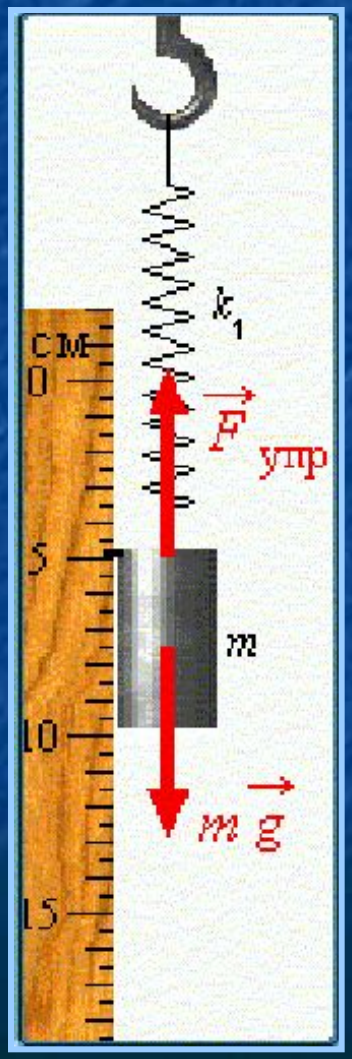

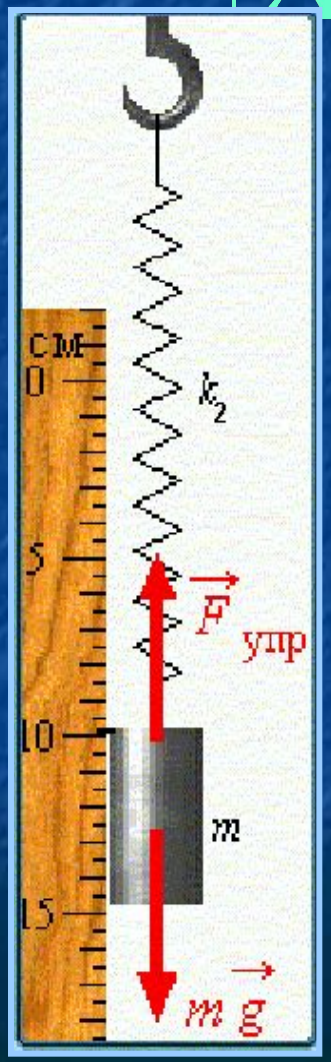

Графическое представление закона Гука

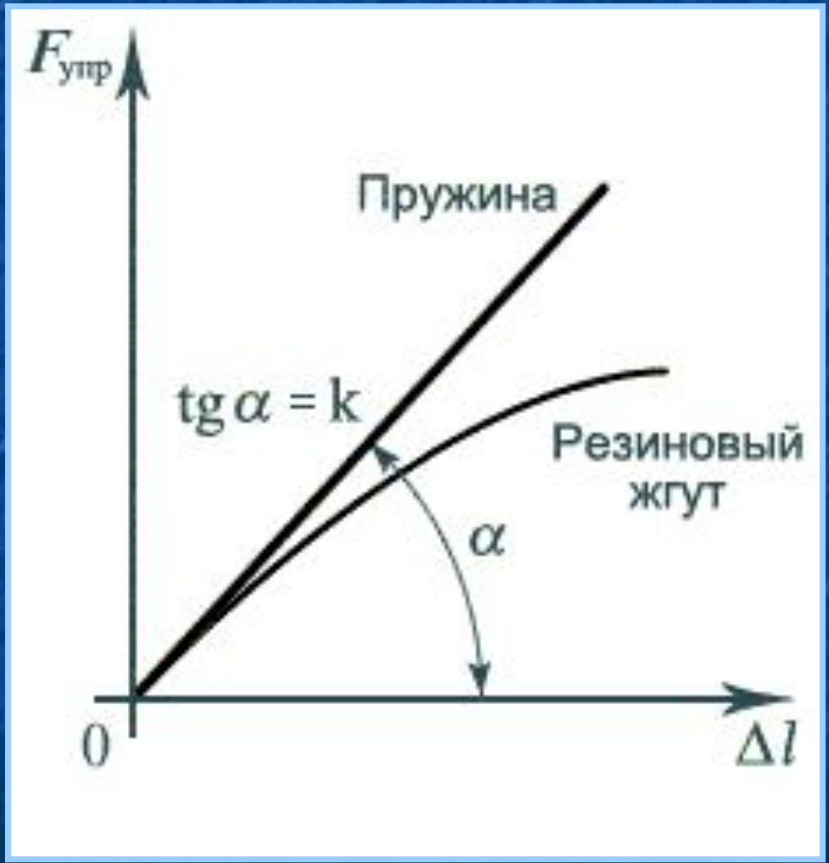

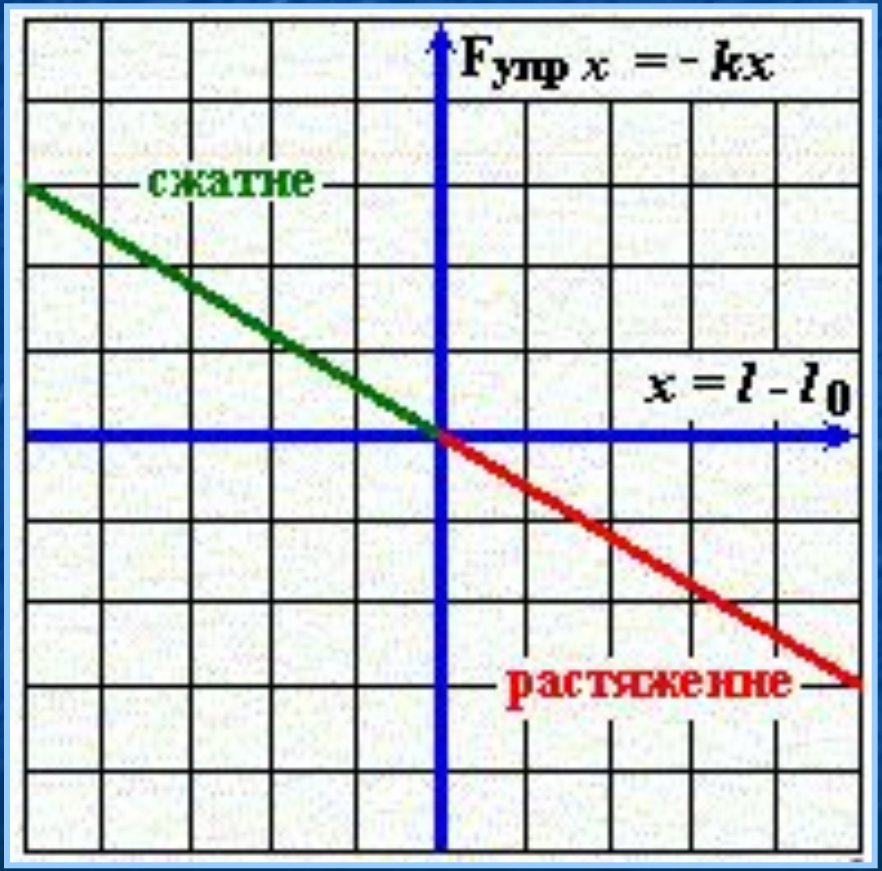

$tg\alpha = к = F_{упр} / \Delta l$ $tg\alpha = к = F_{упр} / x$

Определите жесткость пружины

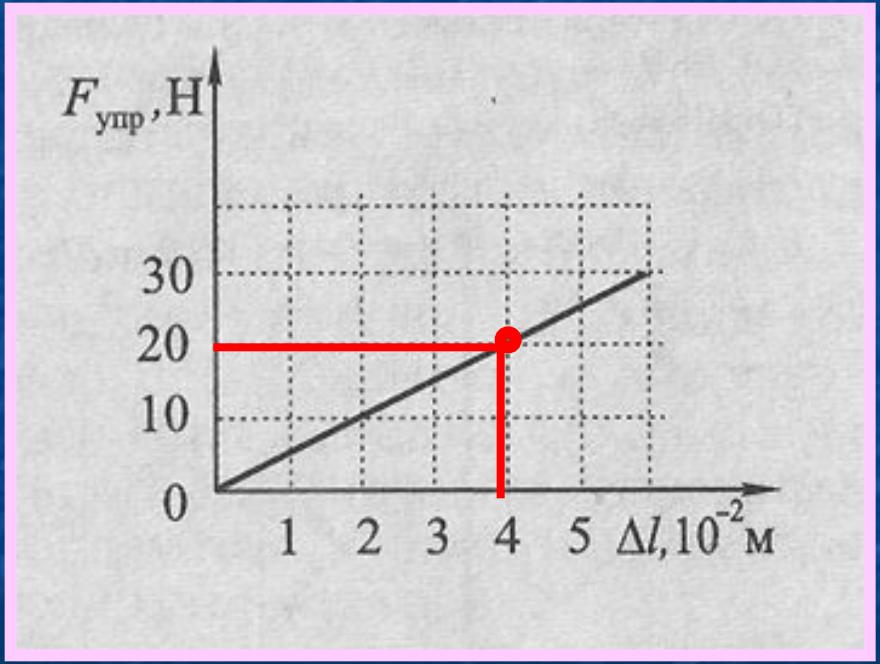

$$k = \frac{F_x}{|X|}$$

На графике отменим точку и опустим перпендикуляры на оси координат, запишем значения силы упругости F_x = 20 Н и абсолютного удлинения пружины Δ□ = 0,04 м и затем по формуле вычислим коэффициент жесткости

к = 20 Н/ 0,04 м = 500 Н/ м

Примеры сил упругости

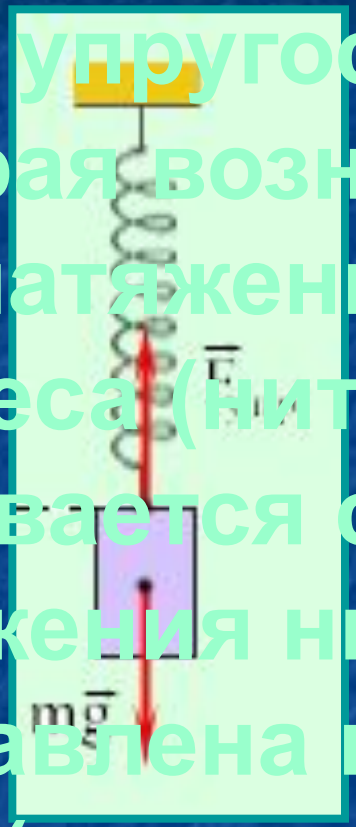

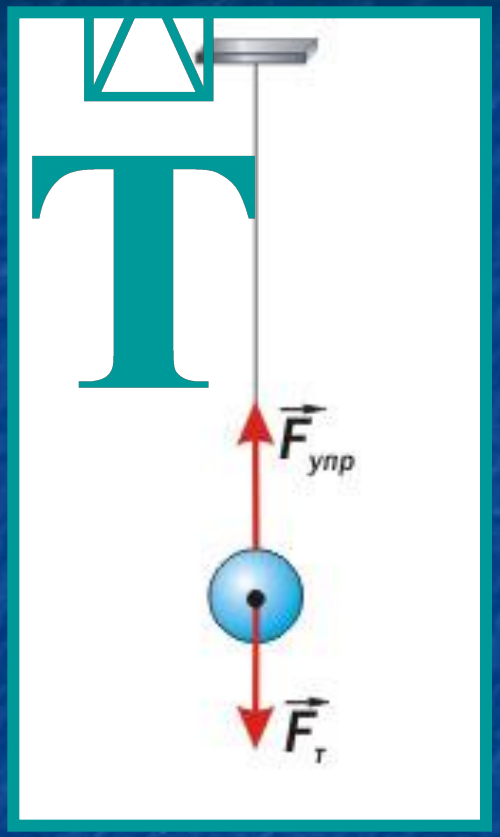

Сила упругости, которая возникает при натяжении подвеса (нити) называется силой натяжения нити и направлена вдоль нити (троса и т. п.)

Сила натяжения приложена в точке контакта

Примеры сил упругости

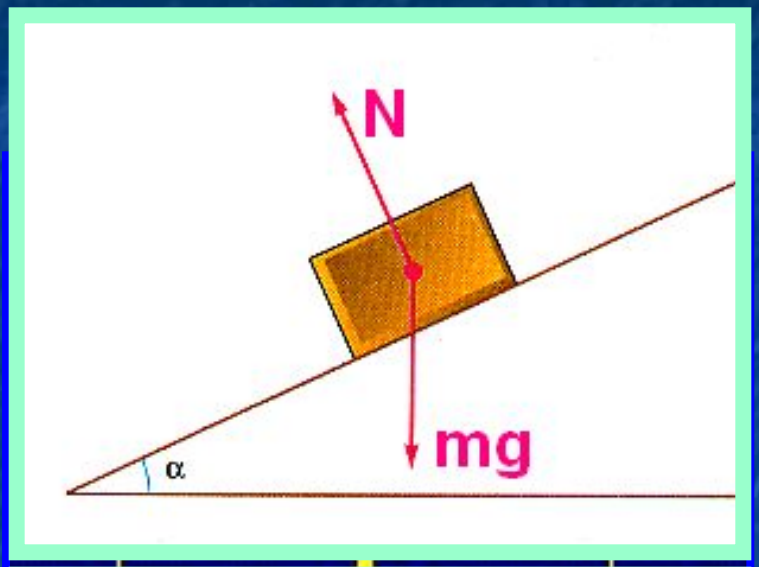

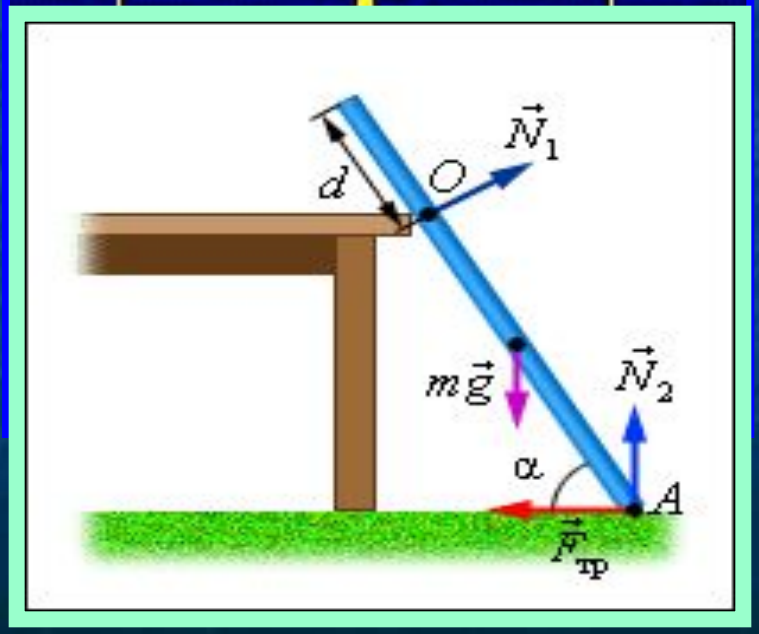

Сила упругости, которая возникает при действии опоры на тело, называется силой реакции опоры и направлена перпендикулярно поверхности соприкосновения тел

Динамометр

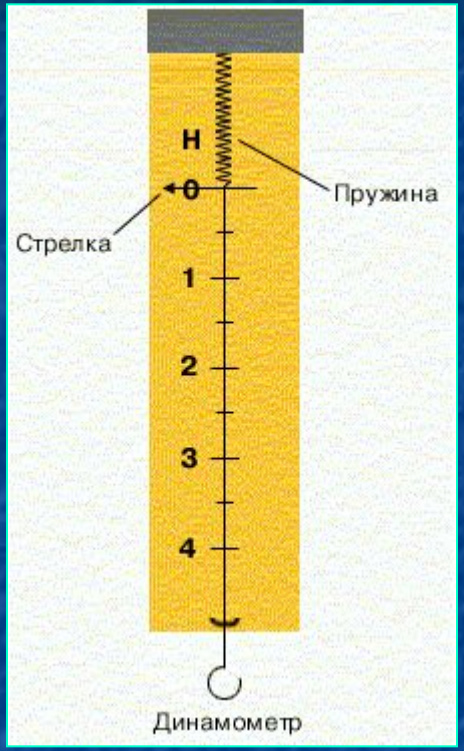

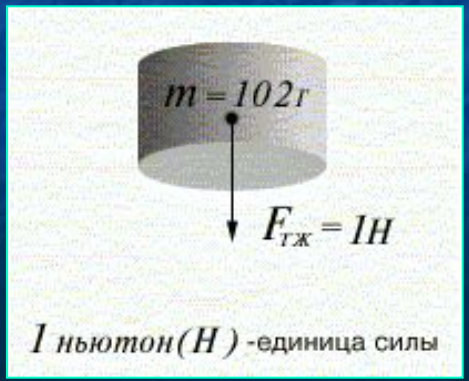

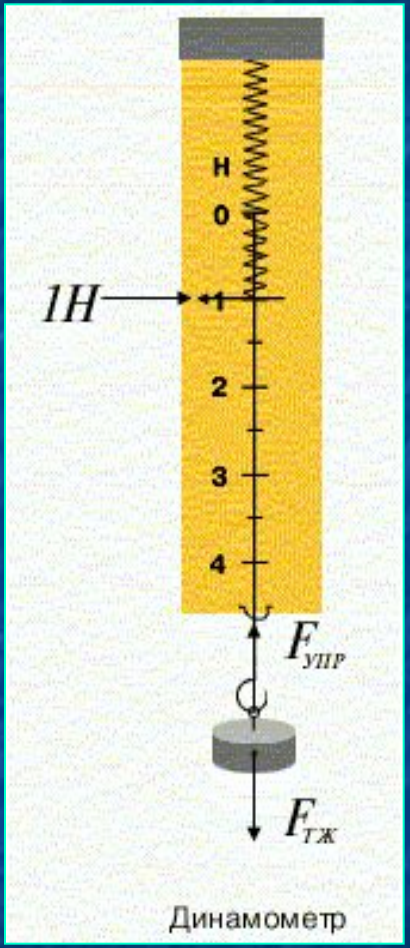

В пределах применимости закона Гука пружины способны сильно изменять свою длину. Поэтому их часто используют для измерения сил. Пружину, растяжение которой проградуировано в единицах силы, называют *динамометром*

Что показывает динамометр

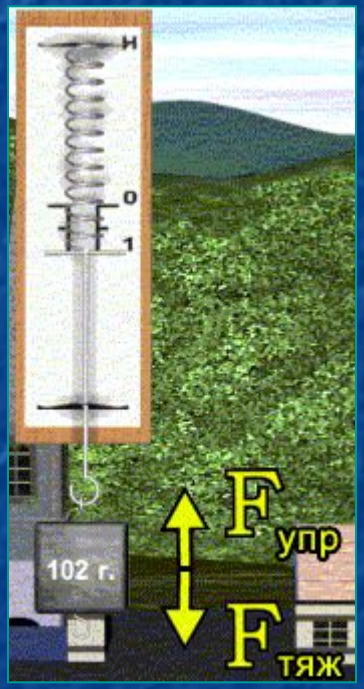

1 Н

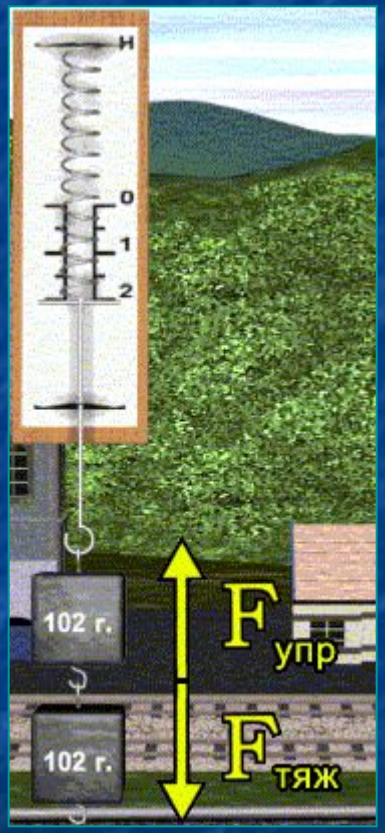

2 Н

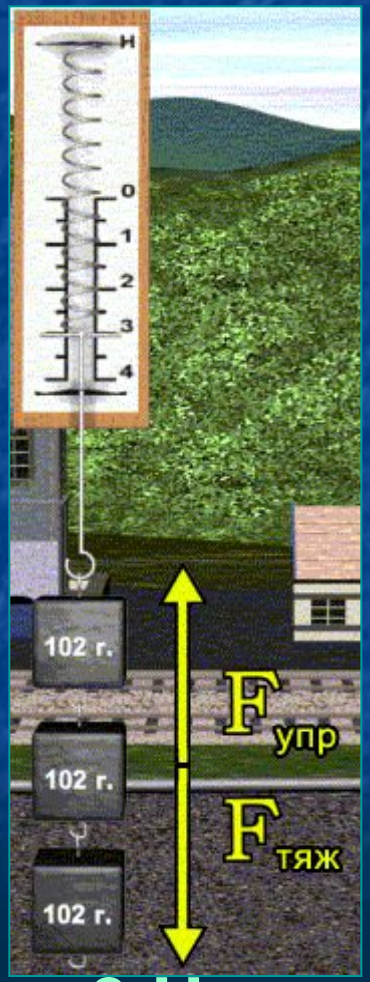

3 Н

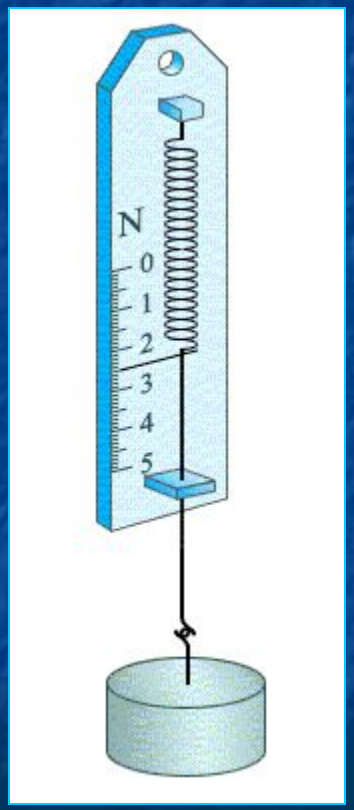

2,5 Н

Виды динамометров

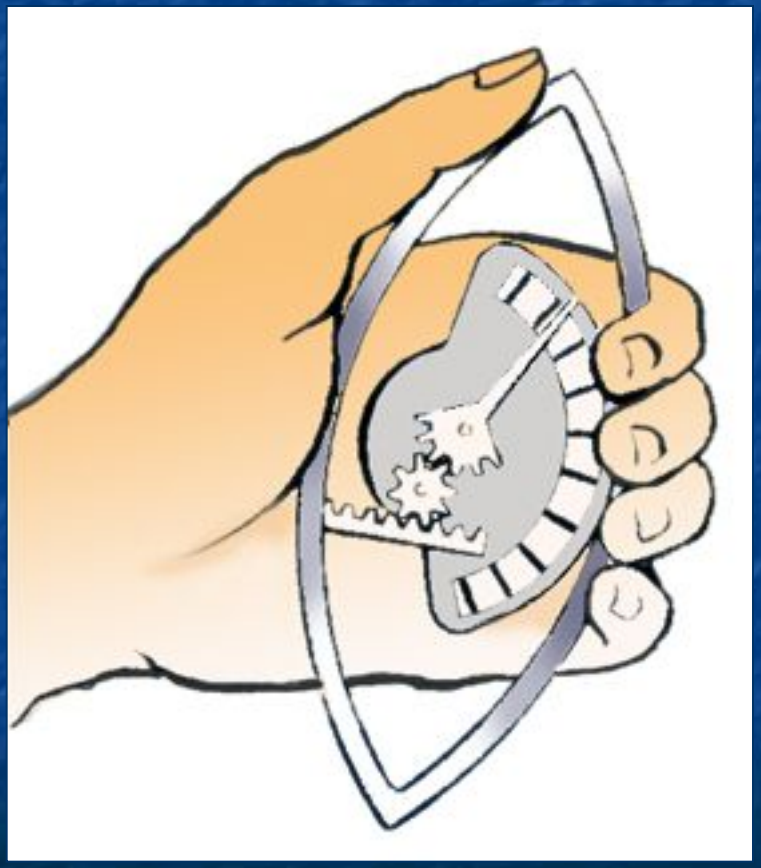

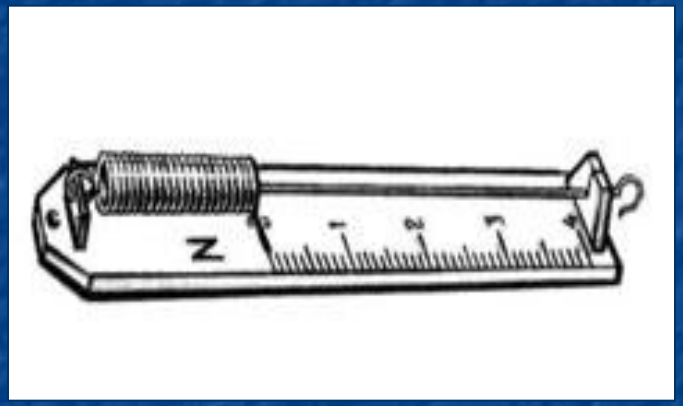

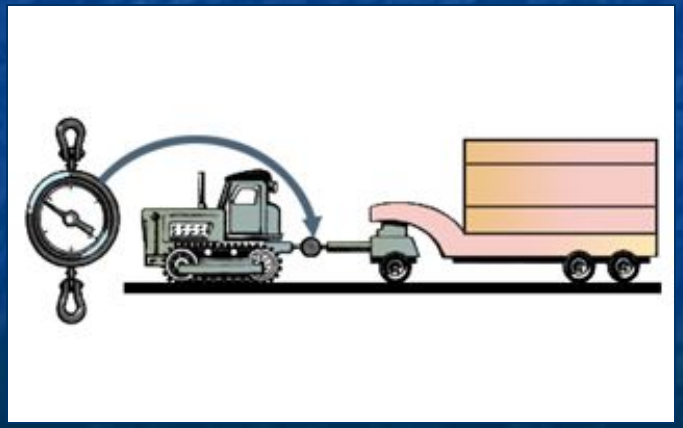

Итоги урока

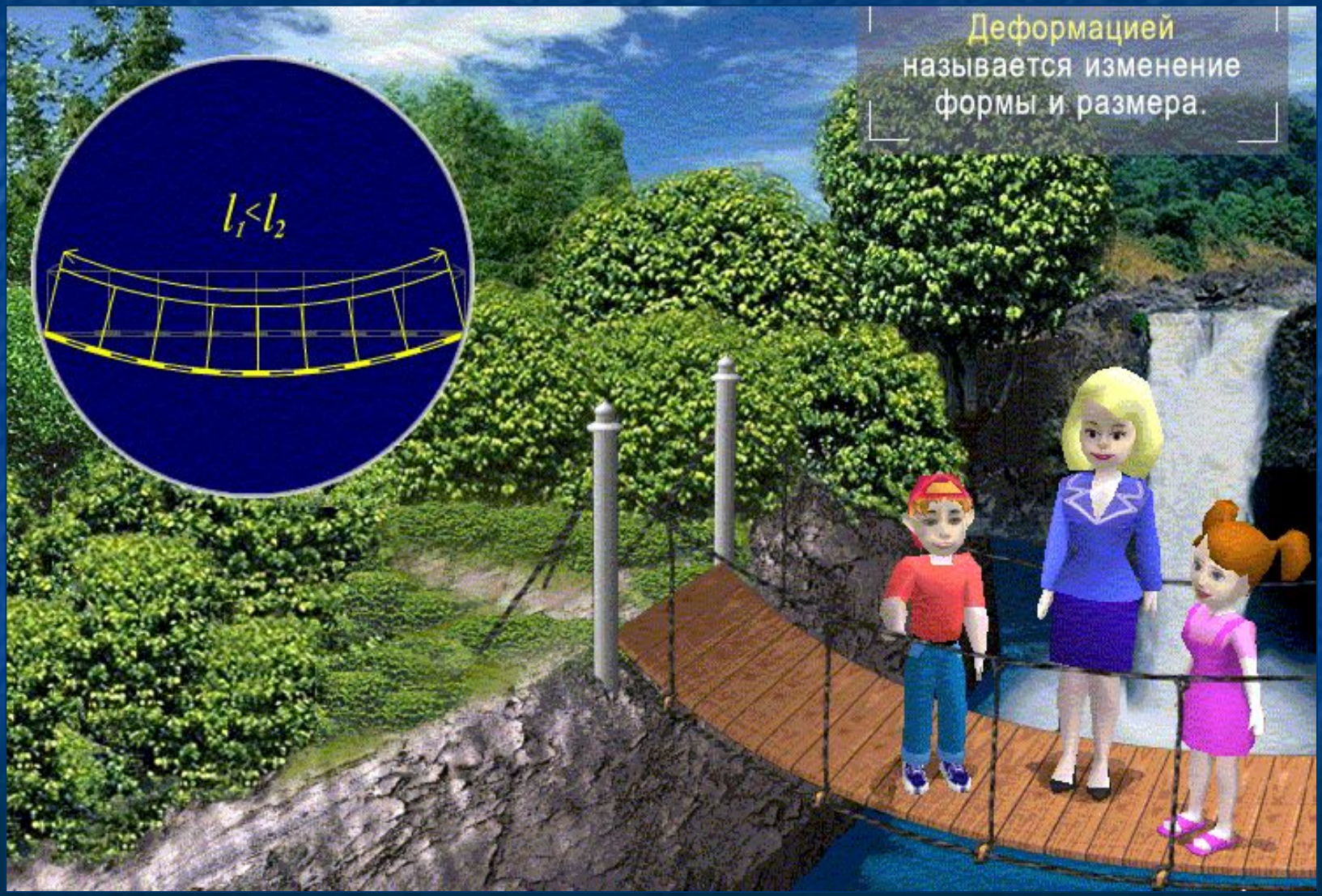

Виды деформаций

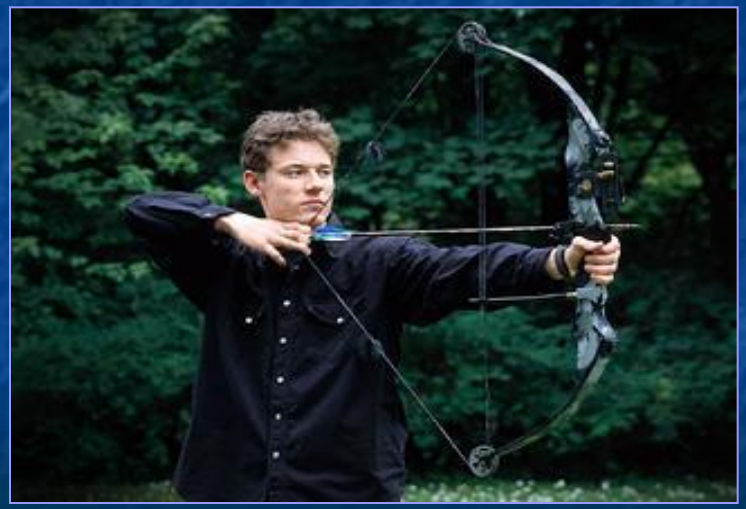

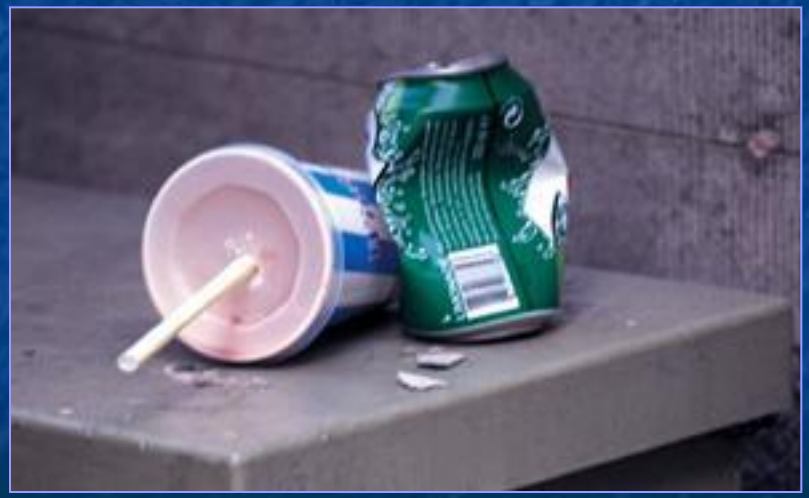

упругие

неупругие - пластические

Когда справедлив закон Гука?

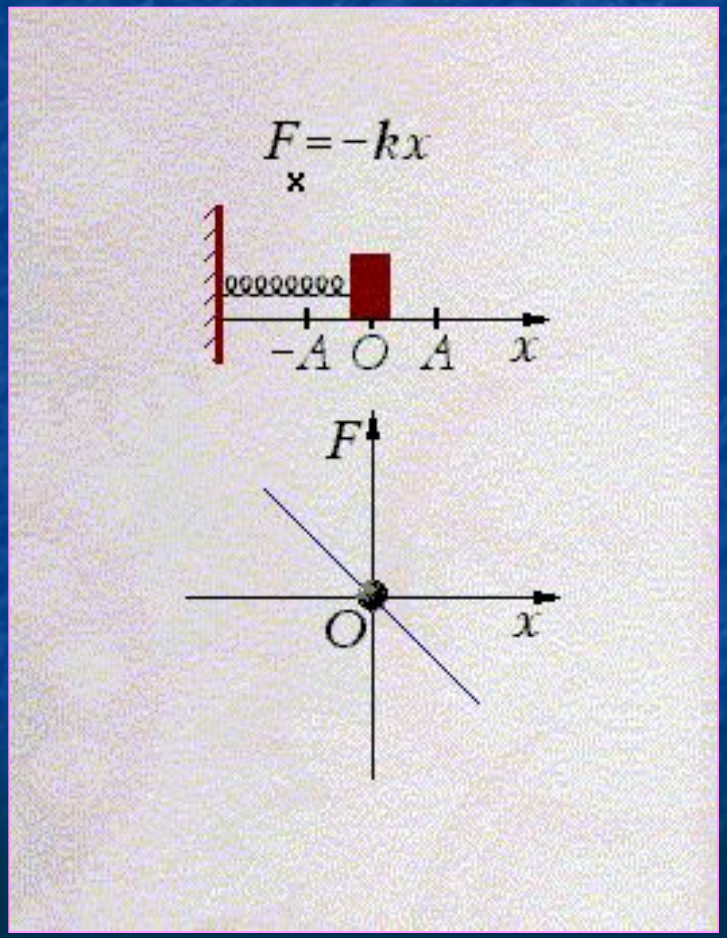

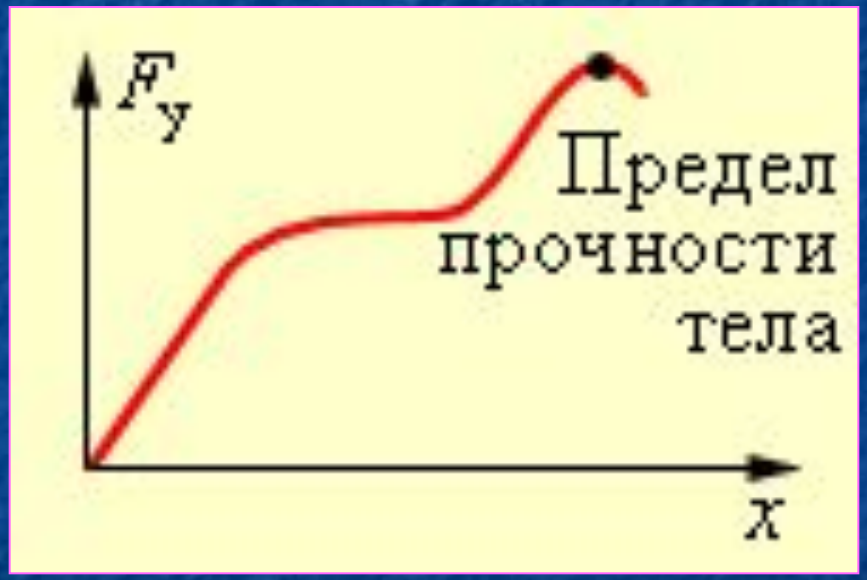

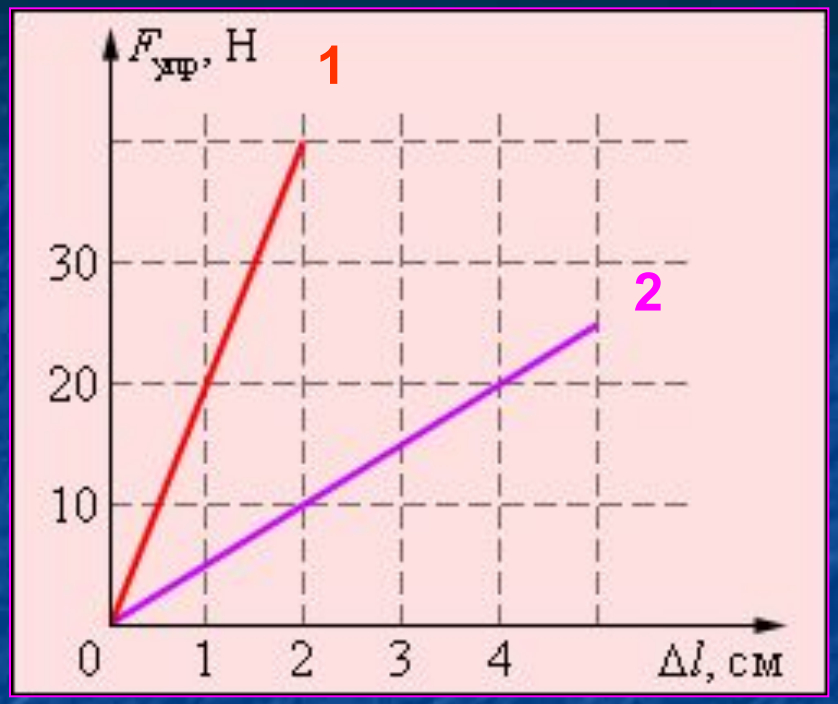

В какой пружине больше коэффициент жесткости? Чему они равны?

Ответ: $к_1 > к_2$;

$к_1$ = 2000 Н/кг, $к_2$ = 500 Н/кг

Решите задачу

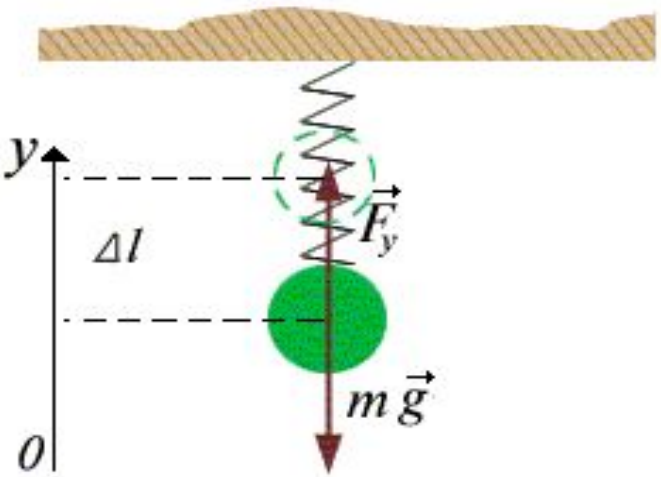

Тело массой 100г подвешено на пружине, которая вследствие этого удлинилась на 10см.
Определить жесткость пружины.

$m = 100г$

$\Delta l = 10см$

$k - ?$

Уравнение второго закона Ньютона в проекции на ось ОУ

$$F_y - mg = 0$$

$$k\Delta l = mg$$

$$k = \frac{mg}{\Delta l}$$

$$k = \frac{0.1кг \cdot 9.8м/с^2}{0.1м} = 9.8Н/м$$

Ответ: жесткость пружины равна 9,8 Н/м

Виды силы упругости

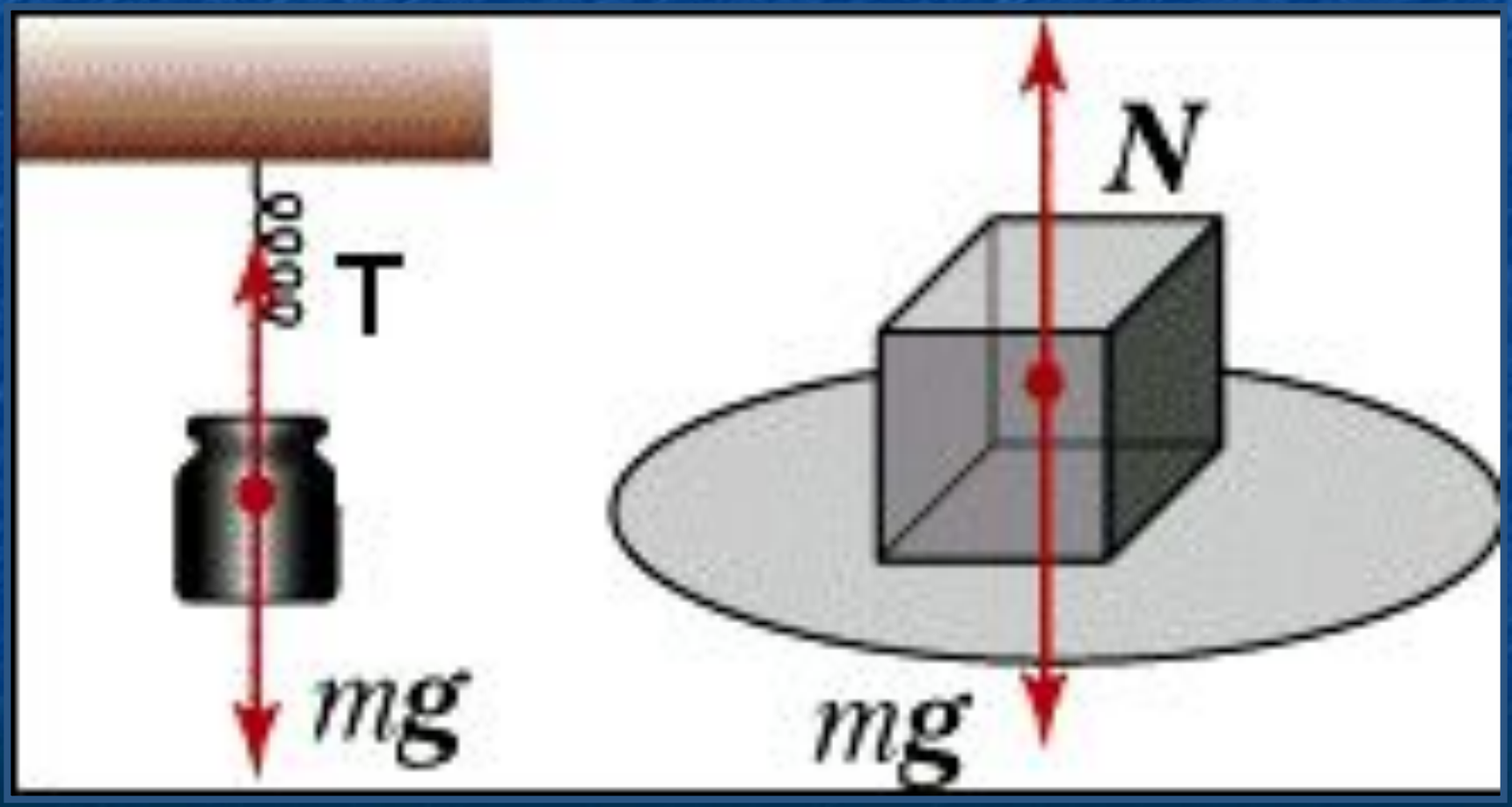

Какие деформации изображены?

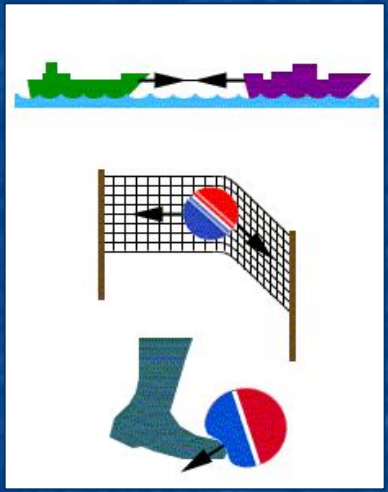

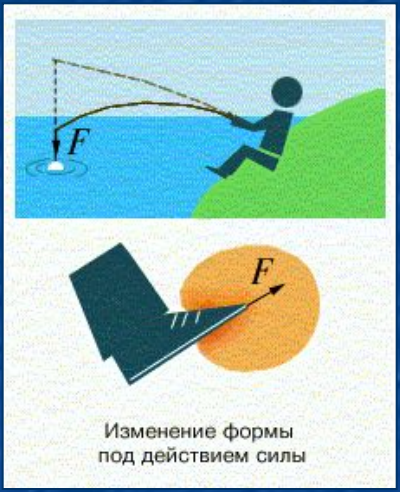

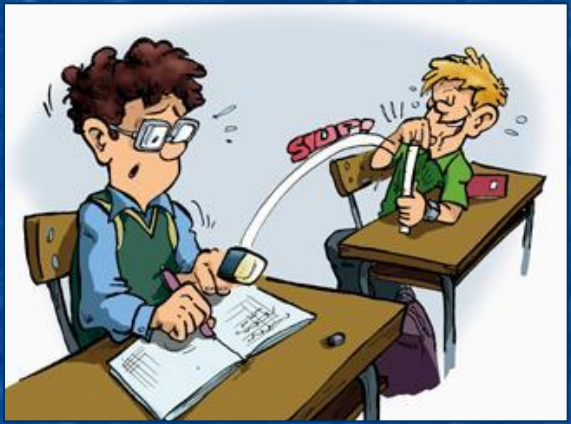

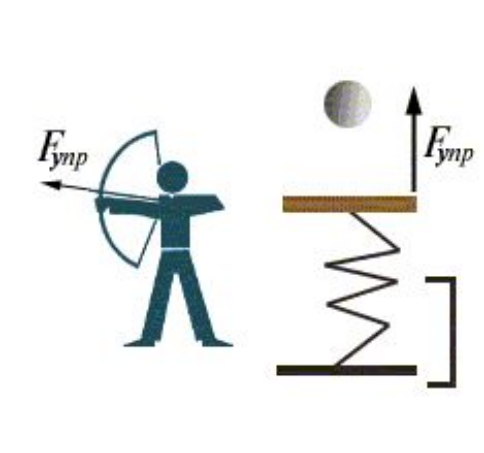

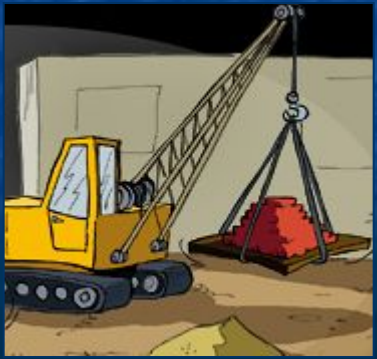

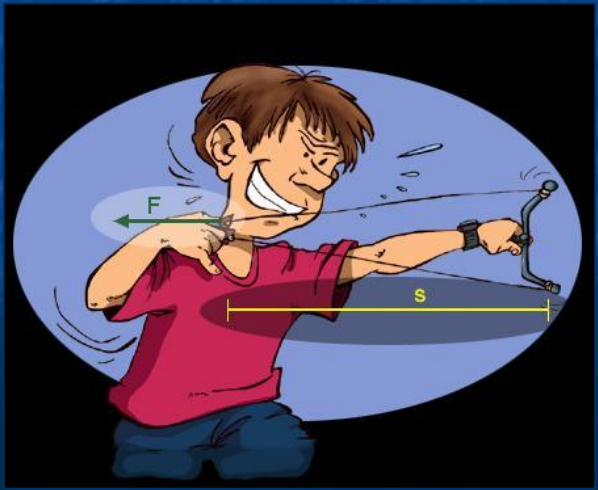

Деформации в жизни

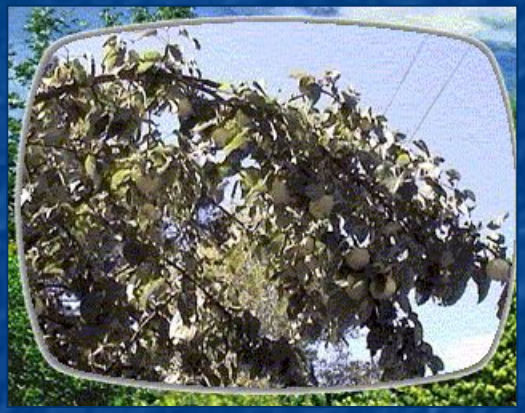

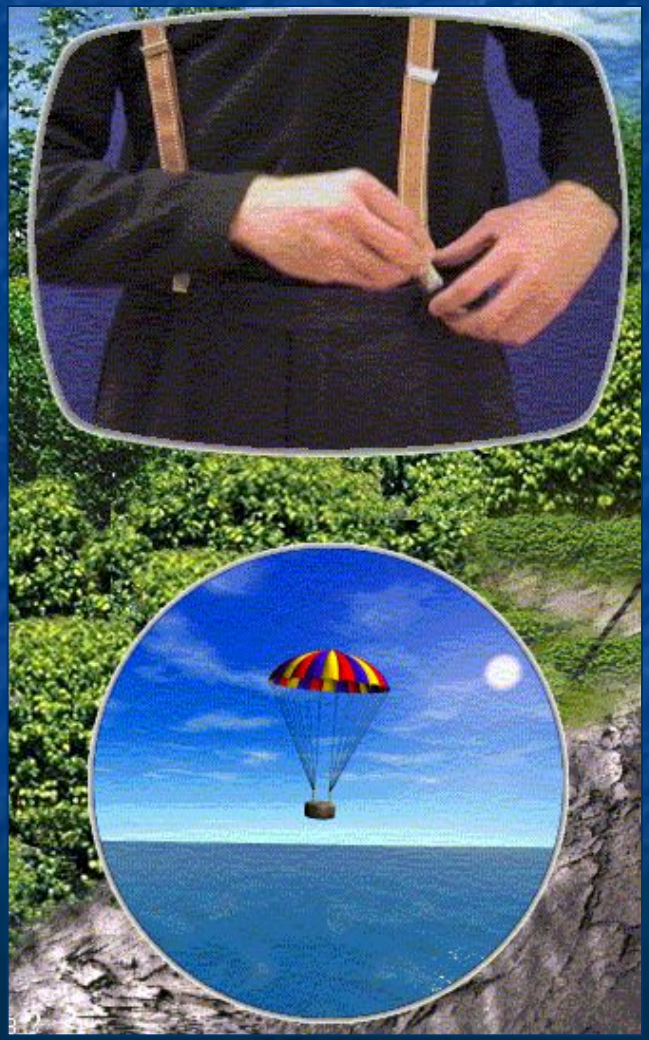

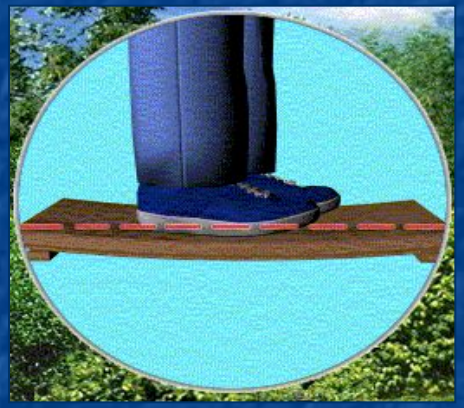

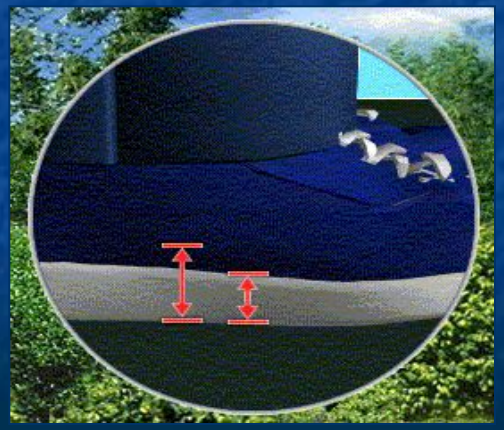

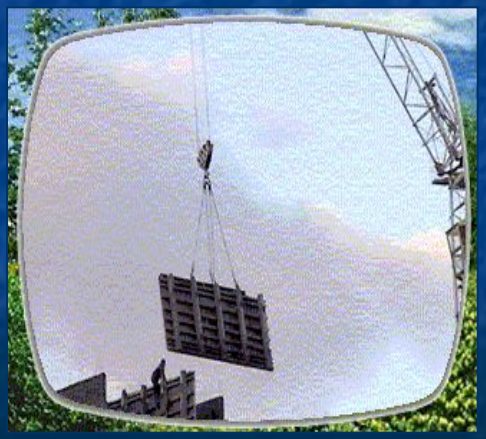

Деформации в жизни

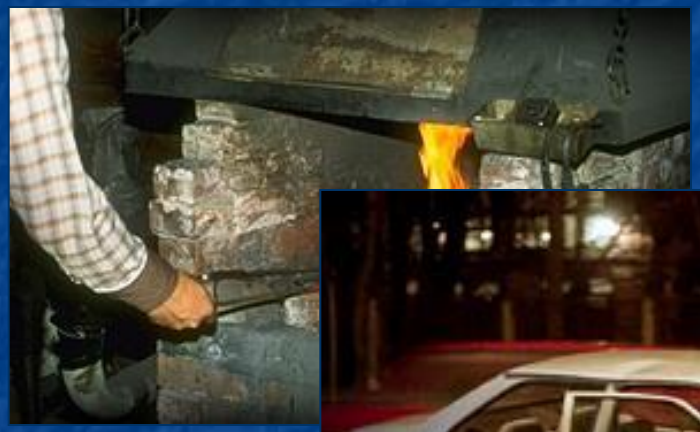

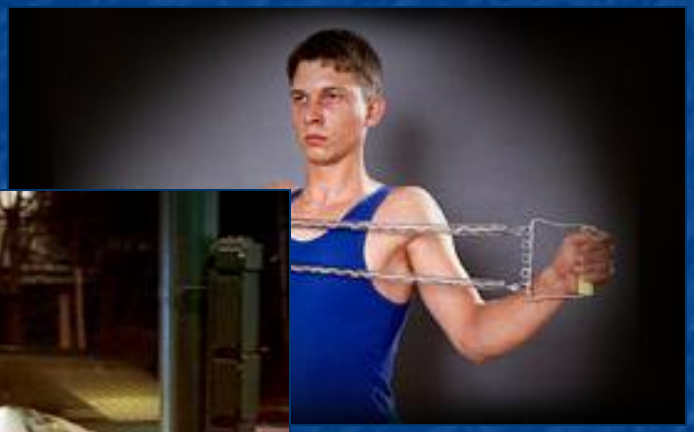

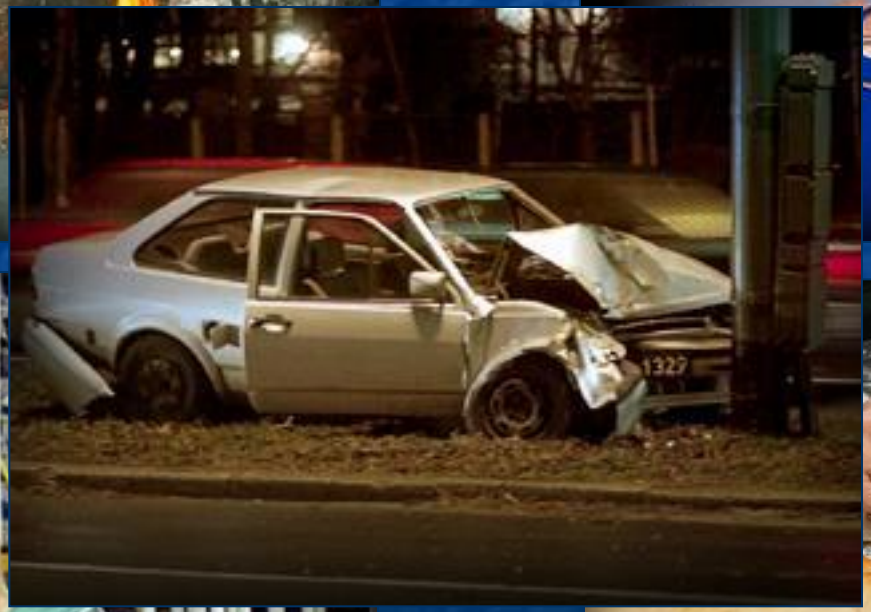

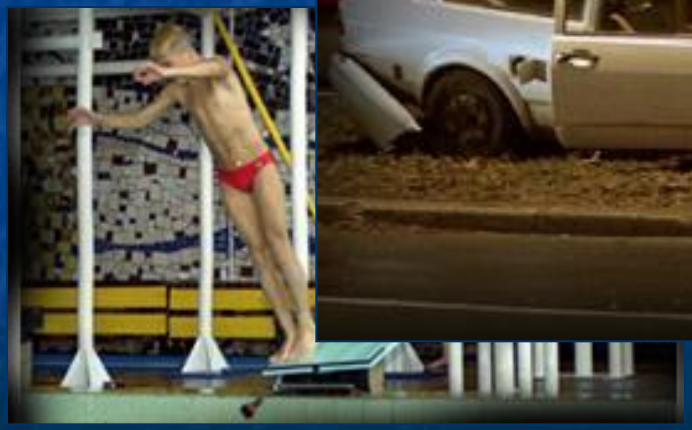

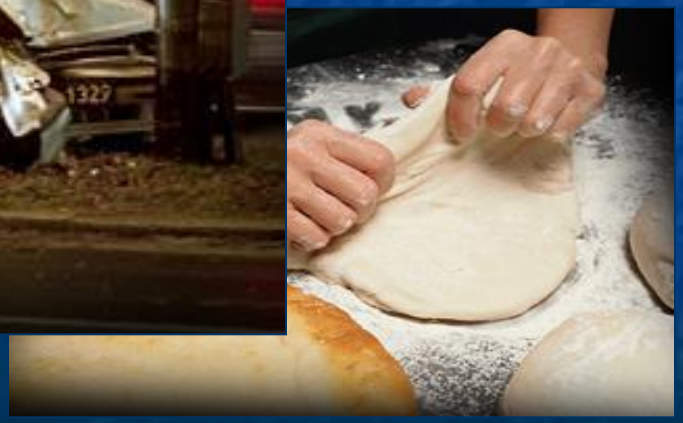