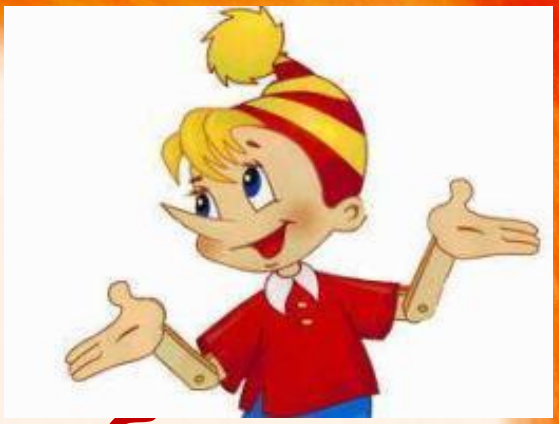

Диагностическая работа по математике (октябрь)

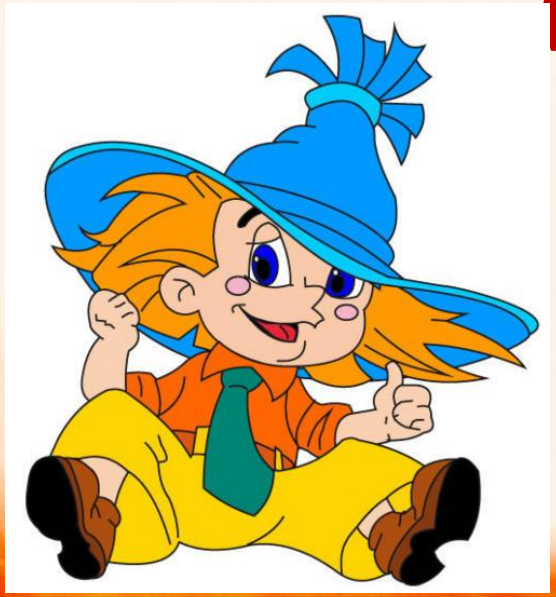

МБОУ СОШ № 99 г.о. Самара

Предмет: Математика

Класс: 1

Учебник: Башмаков М.И. 2012 г

Учитель: Гаврилова Г.А.

Год издания: 2012

Увеличь число на 1

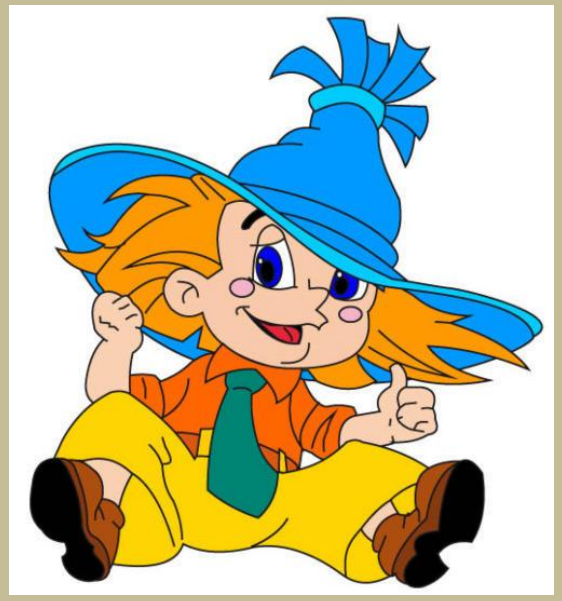

2 → 3

4 → 5

6 → 7

8 → 9

Число уменьшилось на 1

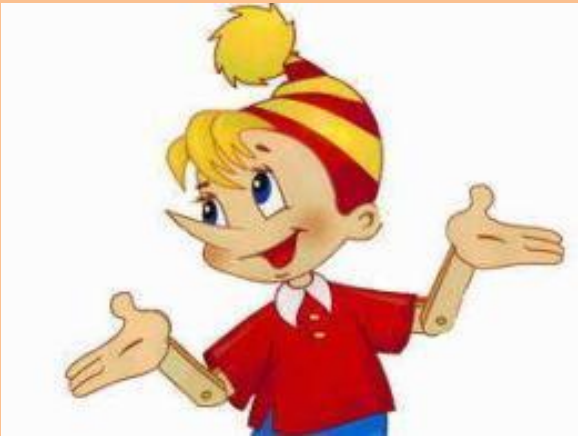

1 → 0

3 → 2

6 → 5

9 → 8

Сравни числа

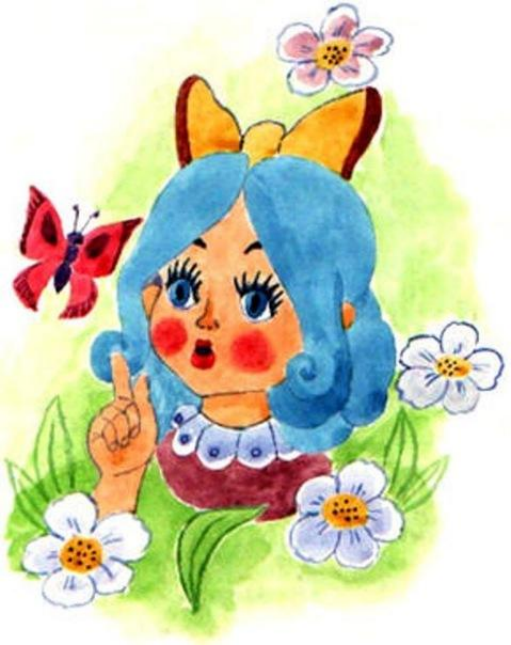

1 < 2

3 < 4

6 = 6

9 > 8

Разбей на группы

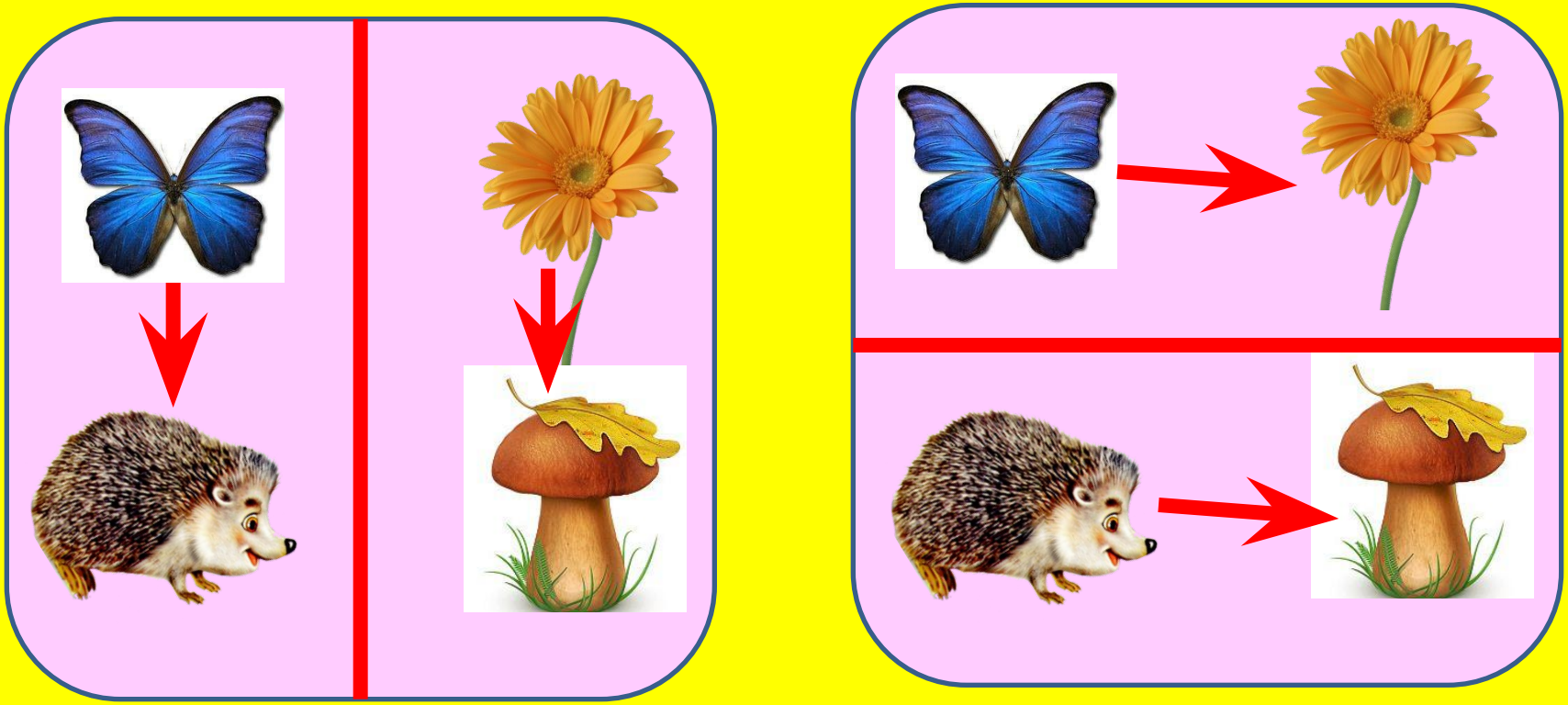

Продолжи ряд

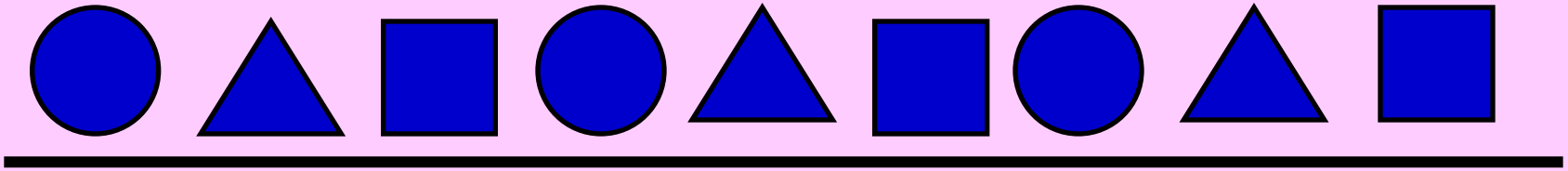

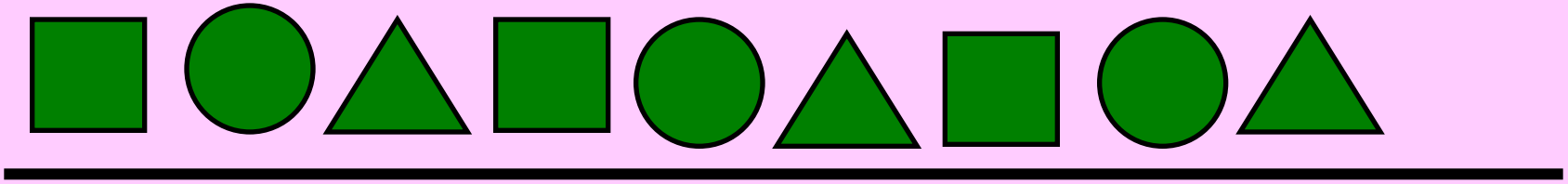

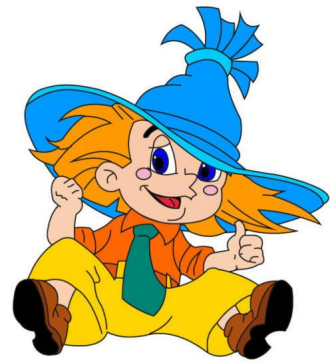

Назови предмет в третьей строке во второй клетке (нарисуй)

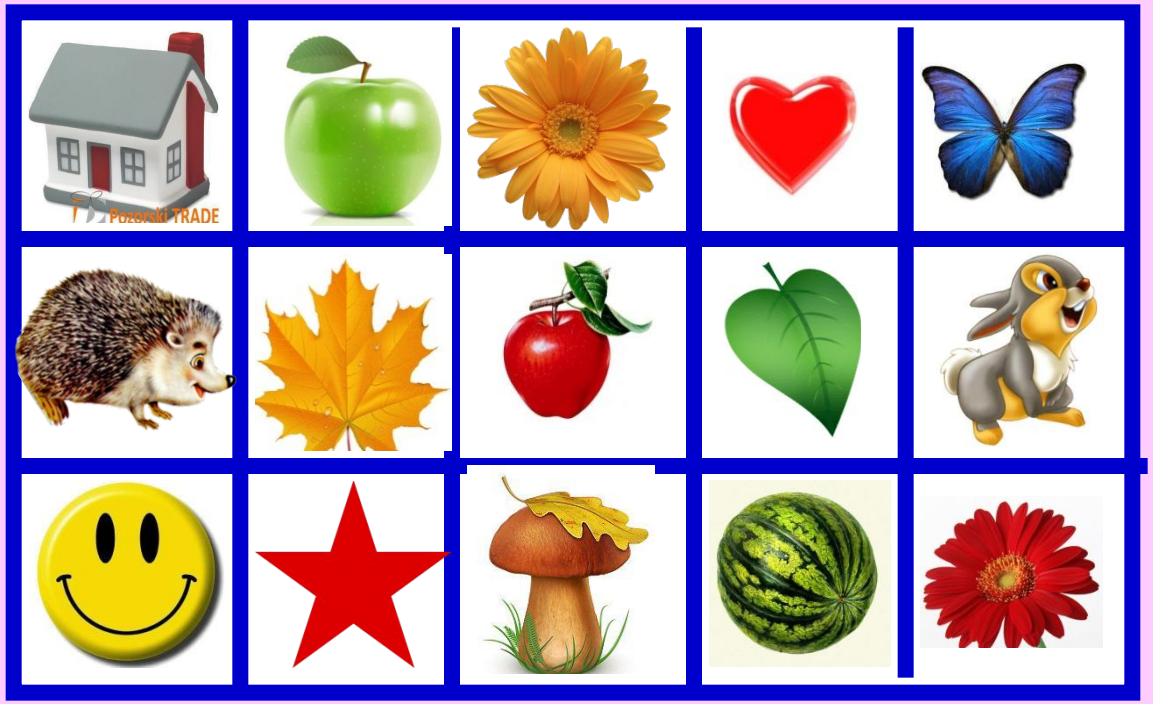

Назови предмет в первой строке в третьей клетке (нарисуй)

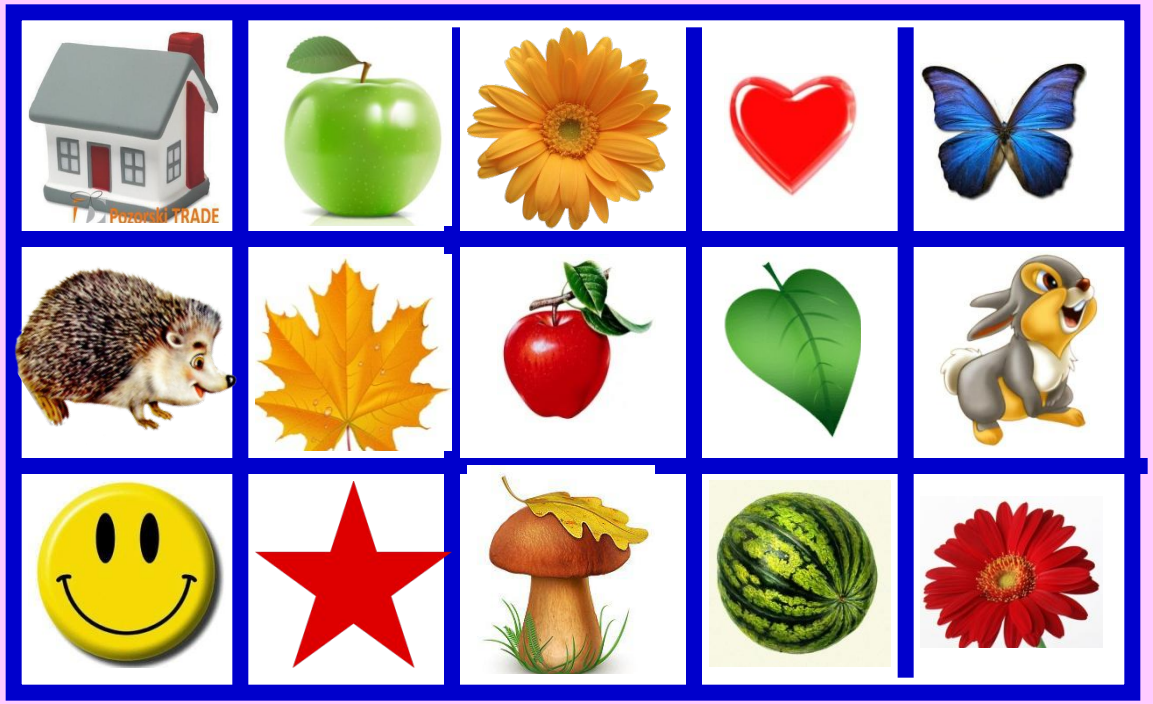

Назови предмет в первом столбике в третьей клетке (нарисуй)

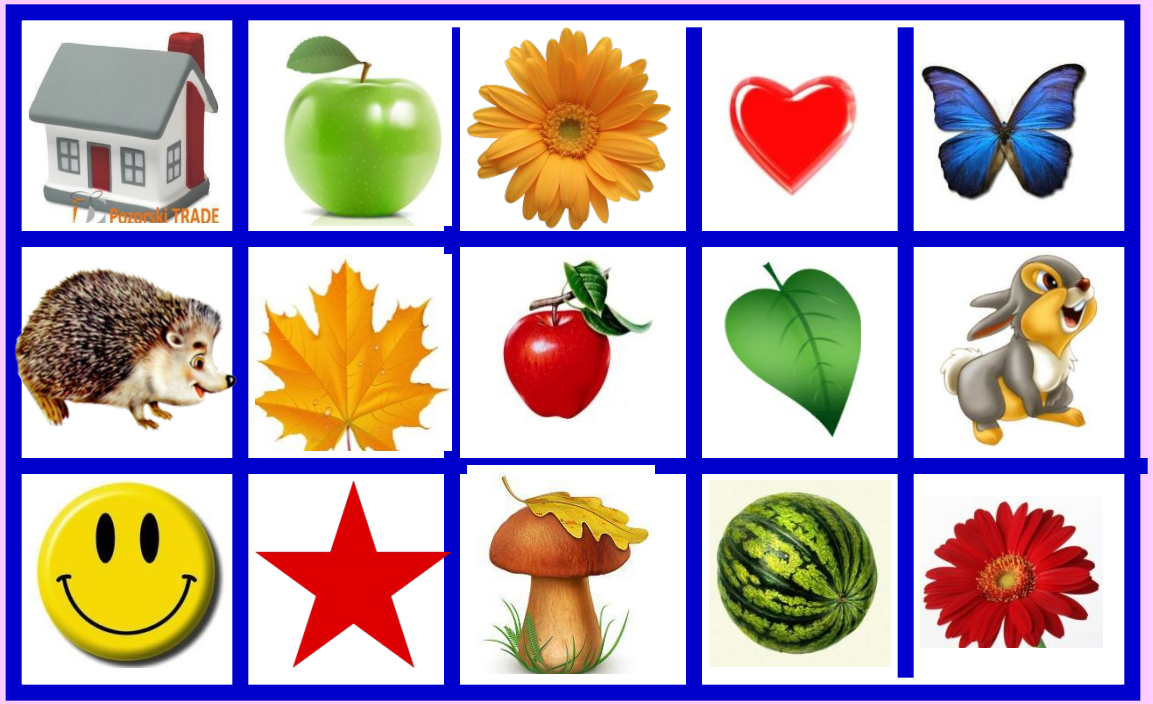

Назови предмет в третьем столбике во второй клетке (нарисуй)

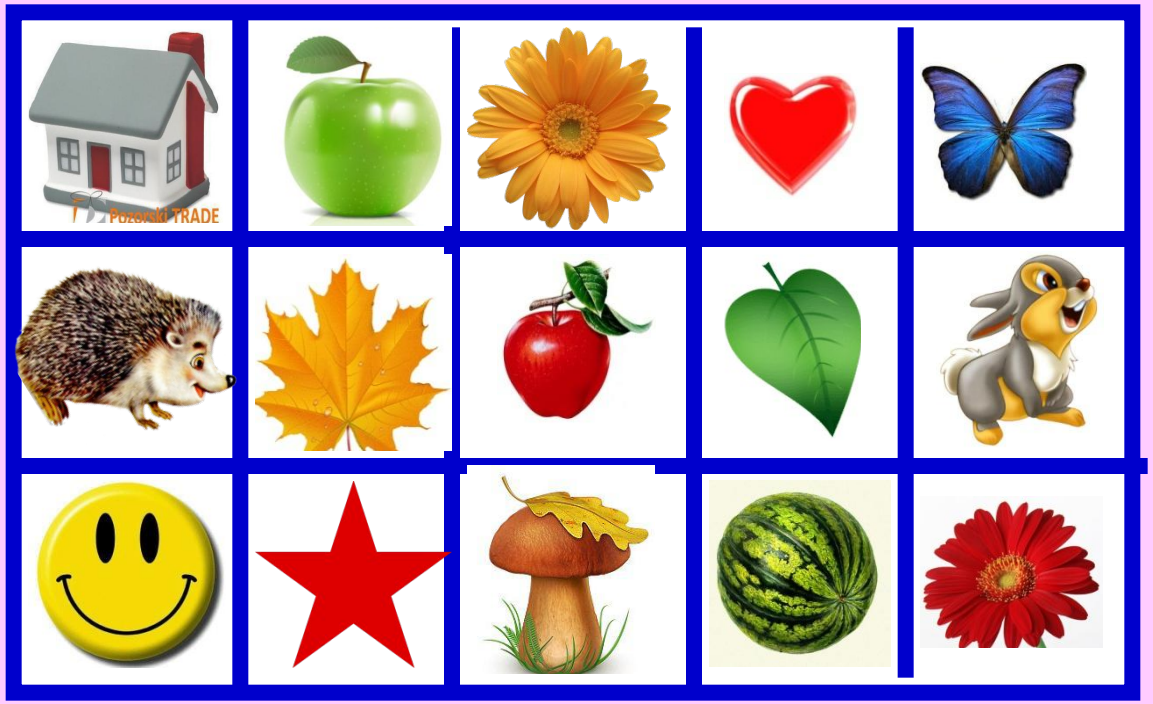

Какое число стоит между числами (запиши)

4 .5. 6

2 .3. 4

7 .8. 9

6 .7. 8

Назови число следующее и предыдущее (запиши)

3 . 4 5 . 1 . 2 3 .

6 . 7 8 .

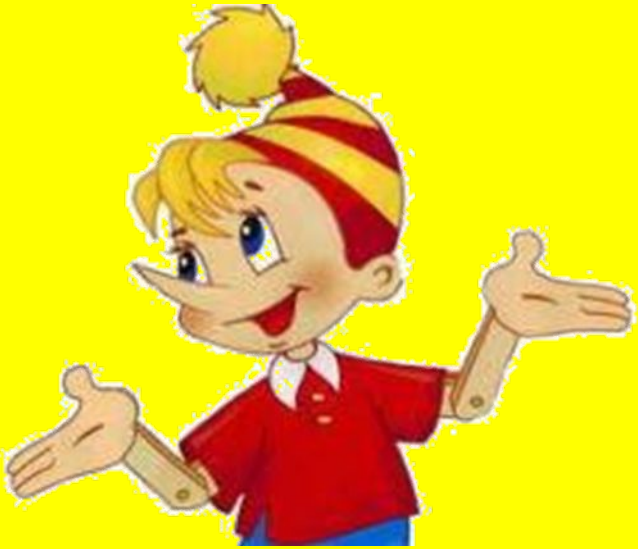

Запиши числа от 8 до 2 в порядке уменьшения

8, 7, 6, 5, 4, 3, 2

Продолжи ряд

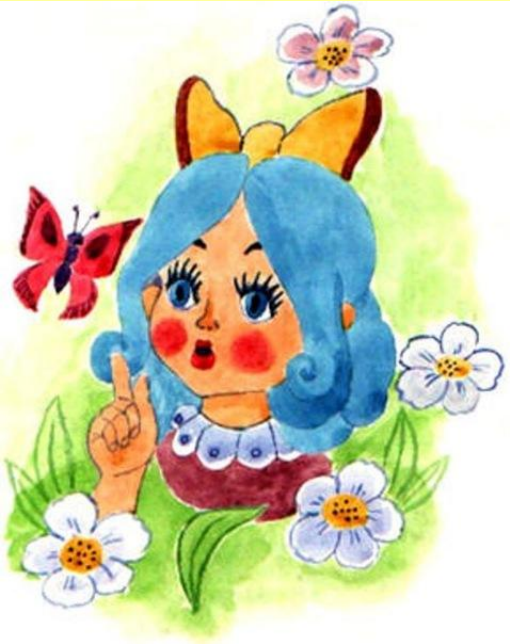

1, 3, 5..7..9..

9, 7, 5..3..1...

Раздели предметы на две группы

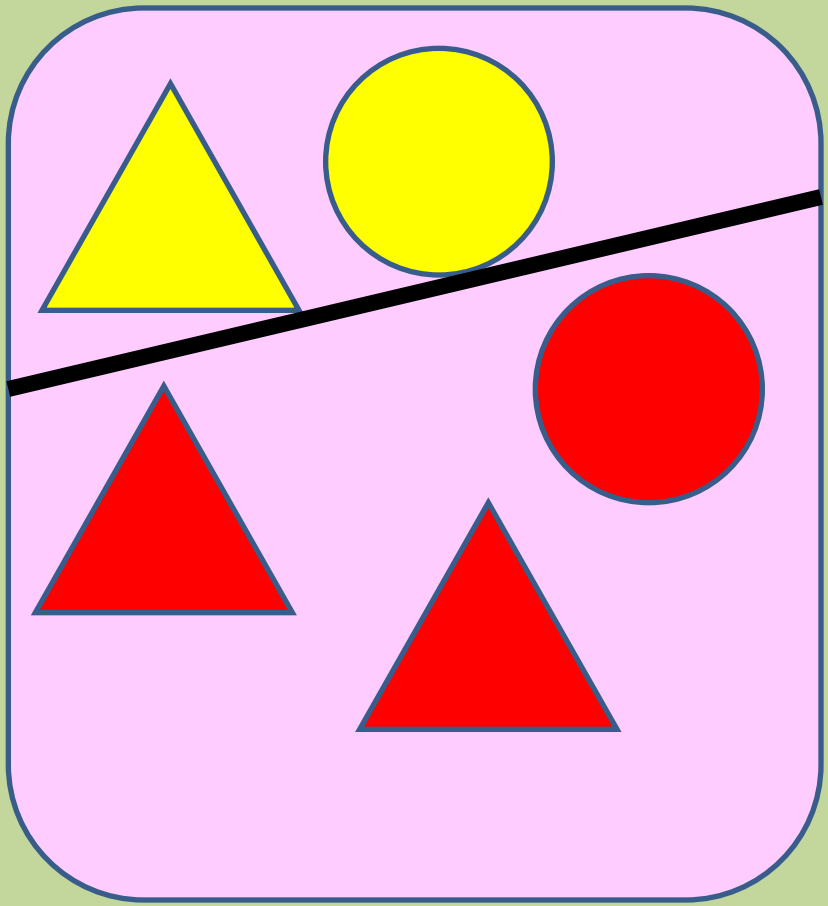

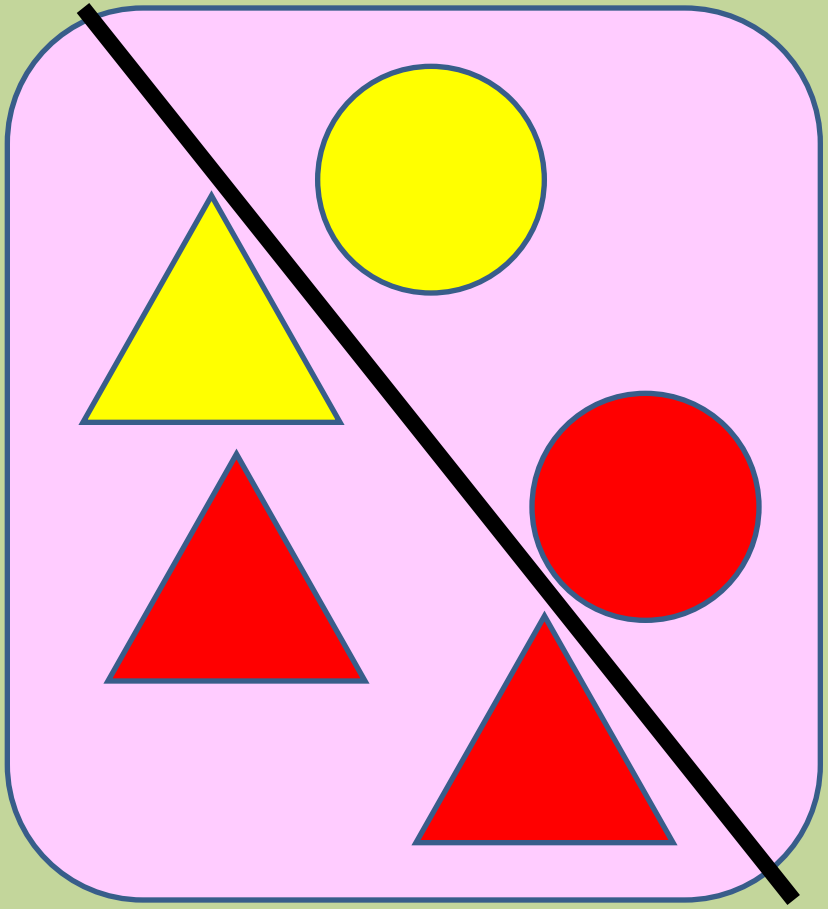