Геометрические фигуры

Найди соответствие фигуры и её названия

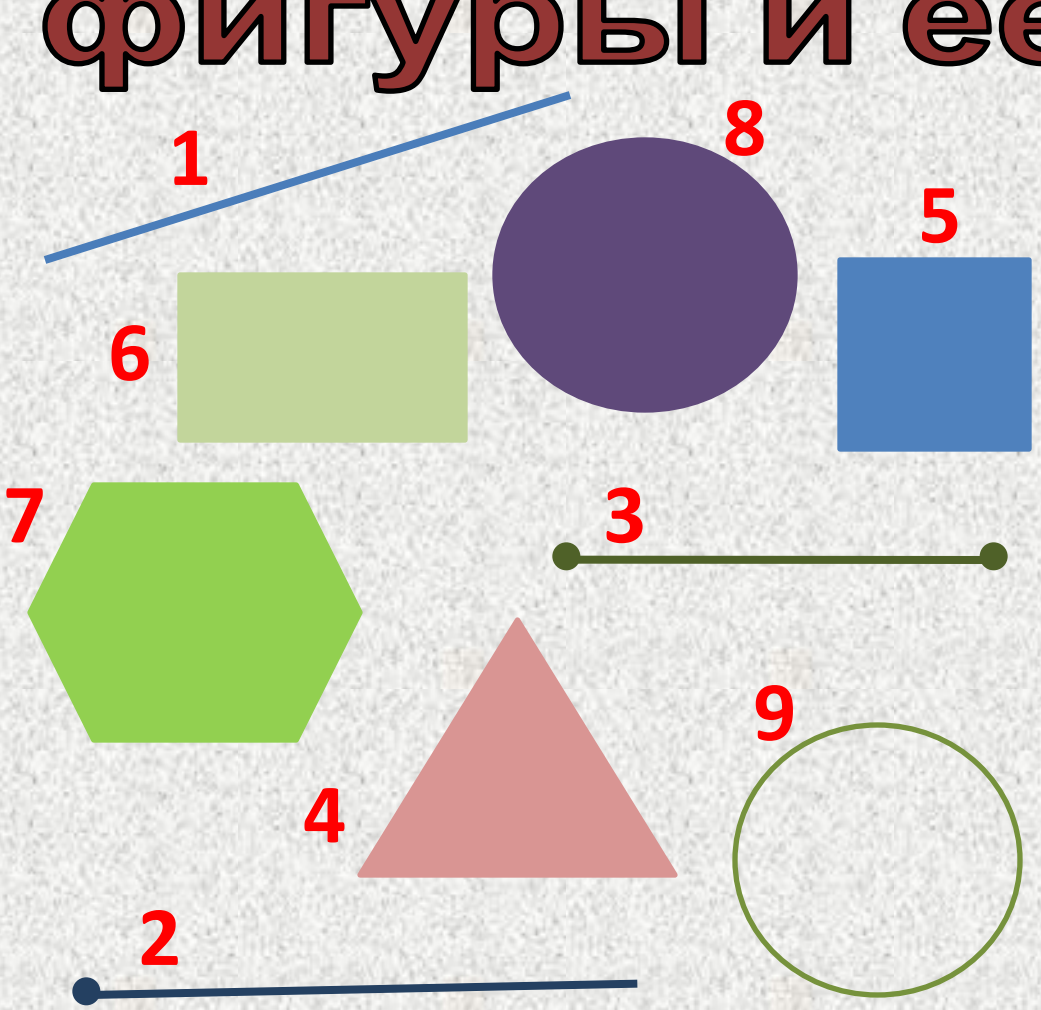

1. Прямая
2. Луч
3. Отрезок
4. Треугольник
5. Квадрат
6. Прямоугольник
7. Шестиугольник
8. Круг
9. Окружность

1.

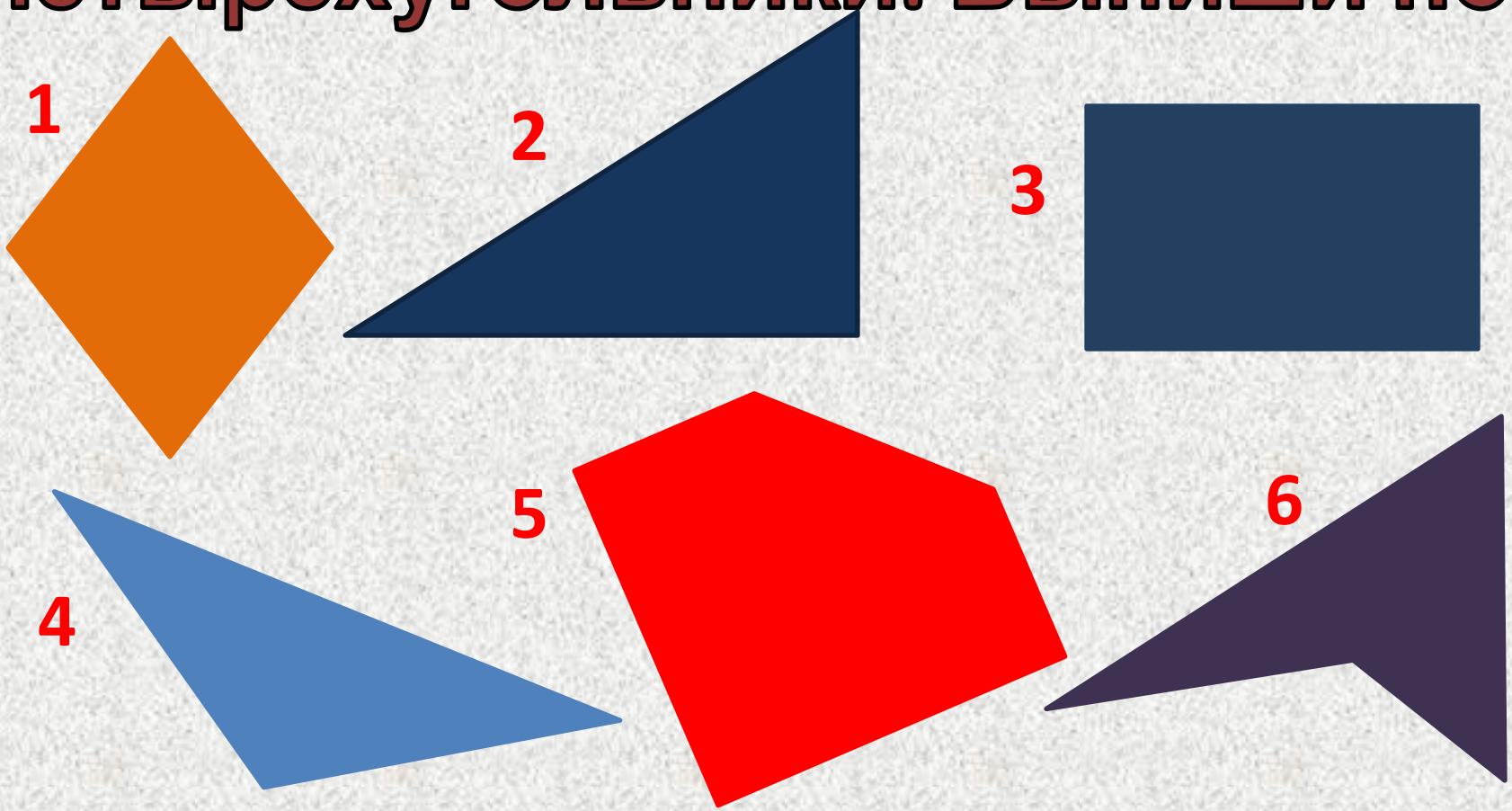

Найдите среди данных фигур четырёхугольники. Выпиши номе

2. Какие фигуры являются пятиугольниками? Запиш

1

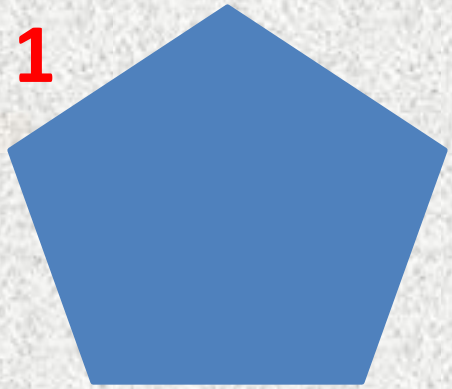

2

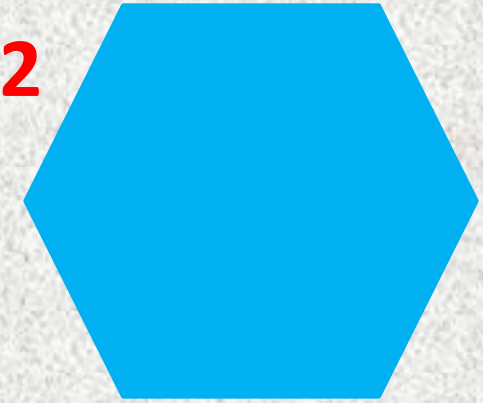

3

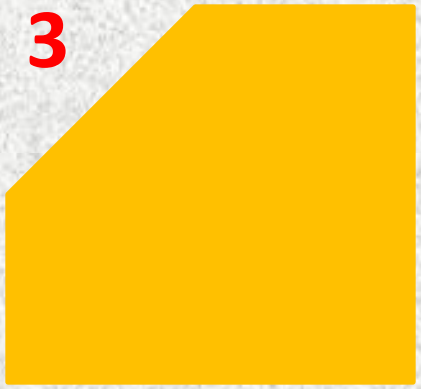

4

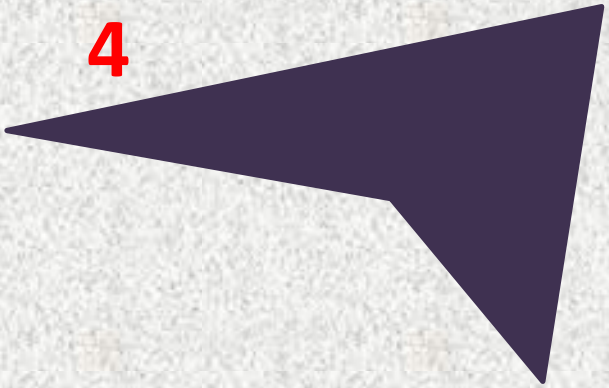

5

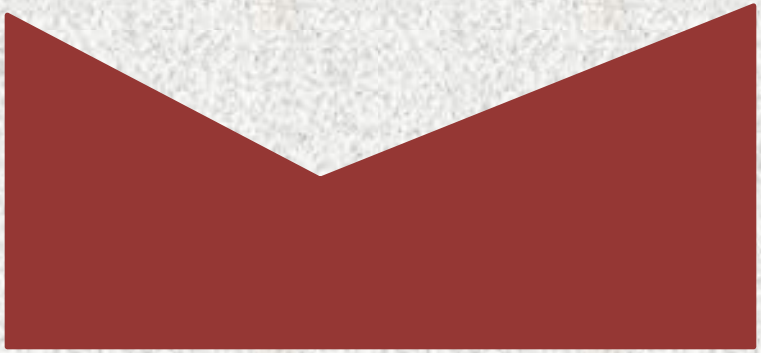