Урок математики в 1 классе

Девиз урока

Тут затеи, и задачи,
Игры, шутки, все для вас!
Пожелаем всем удачи-
За работу, в добрый час!

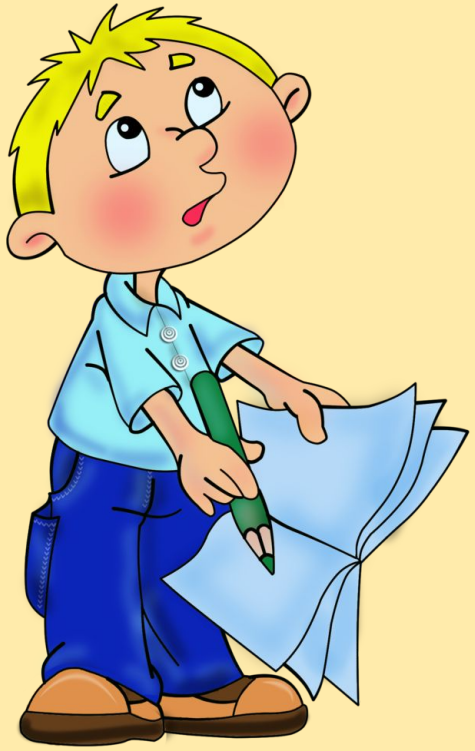

Заполни

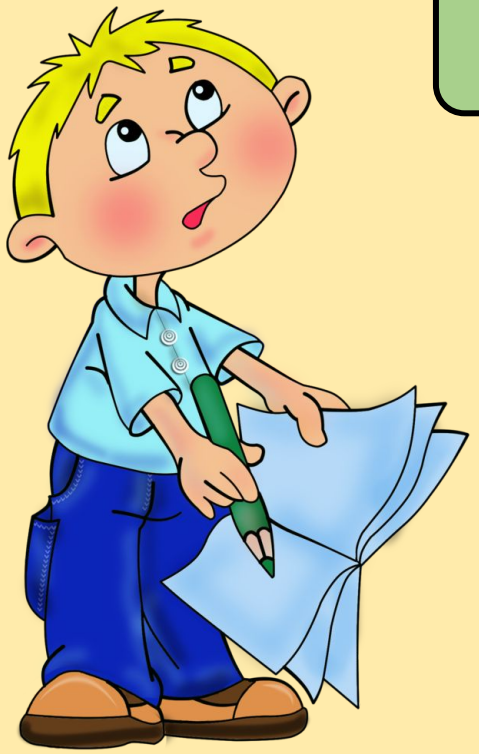

9	7	5	3	1
2	4	6	8	10
1	3	5	7	9
10	8	6	4	2

Состав чисел

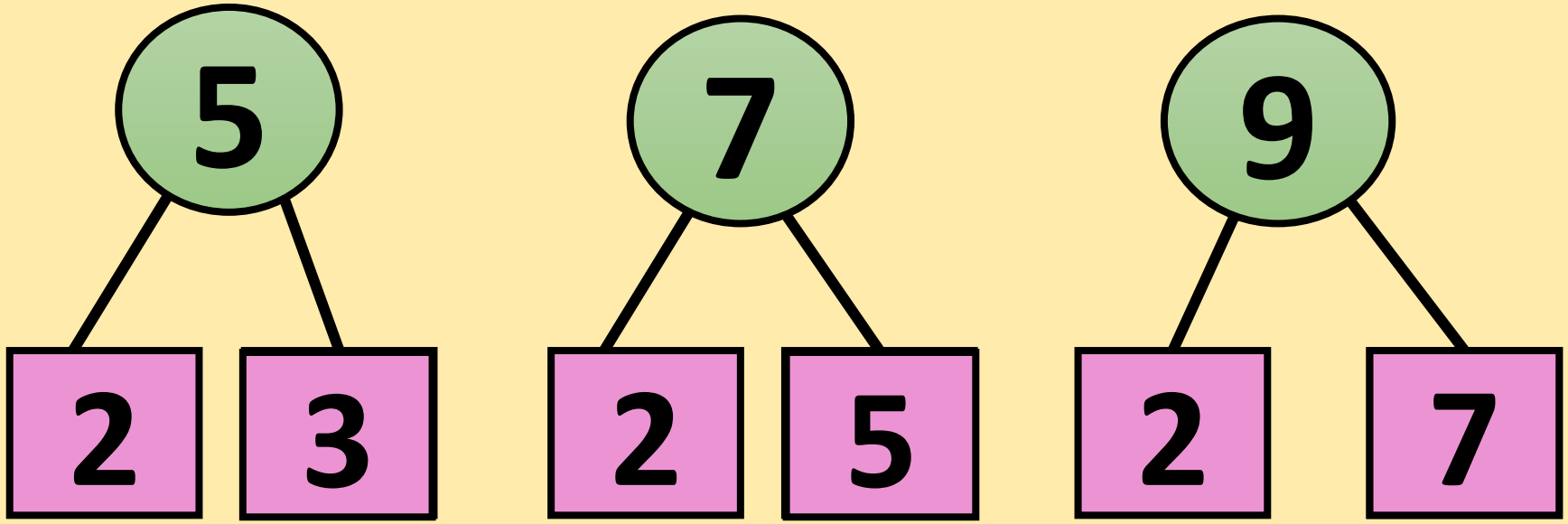

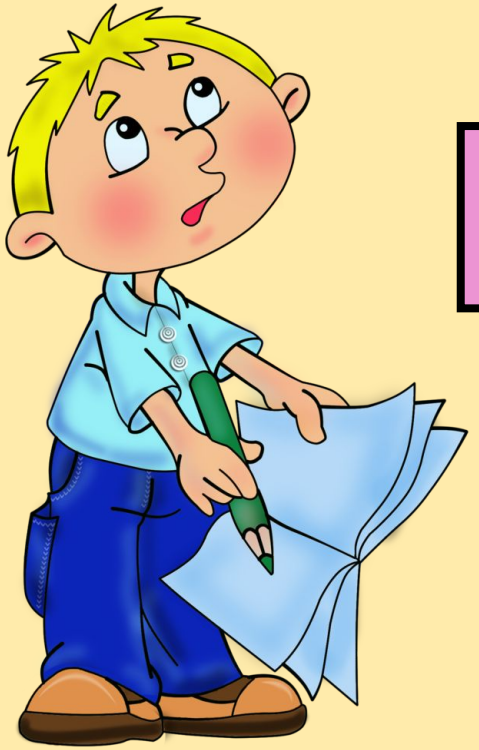

Состав чисел

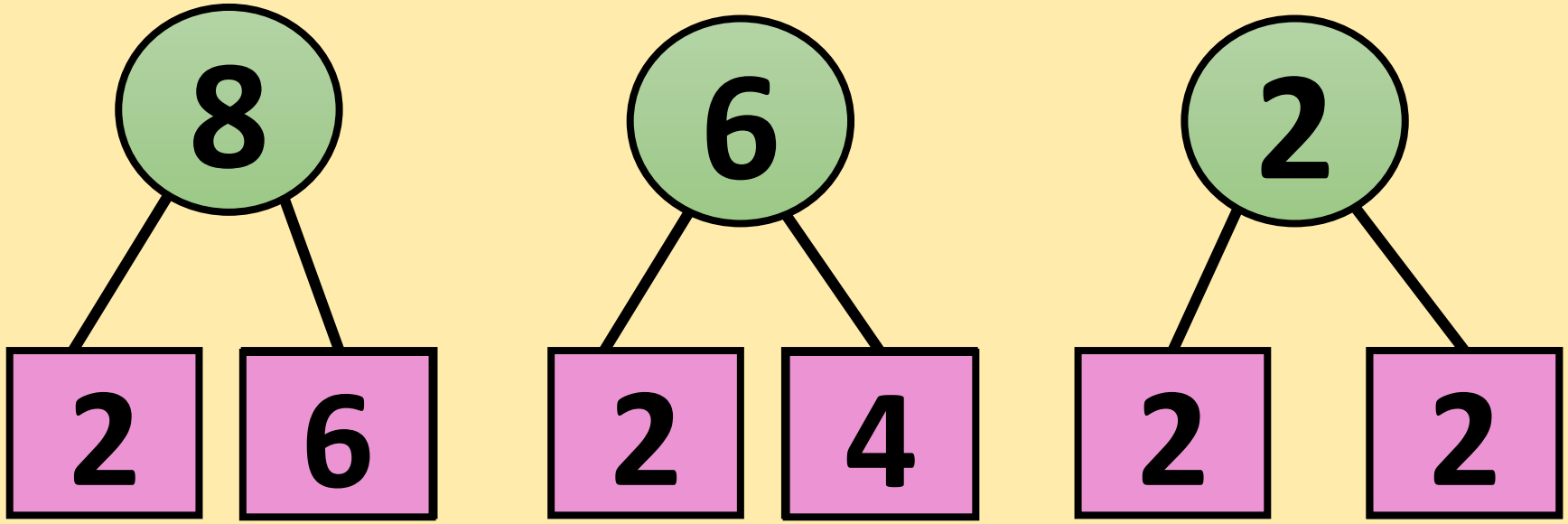

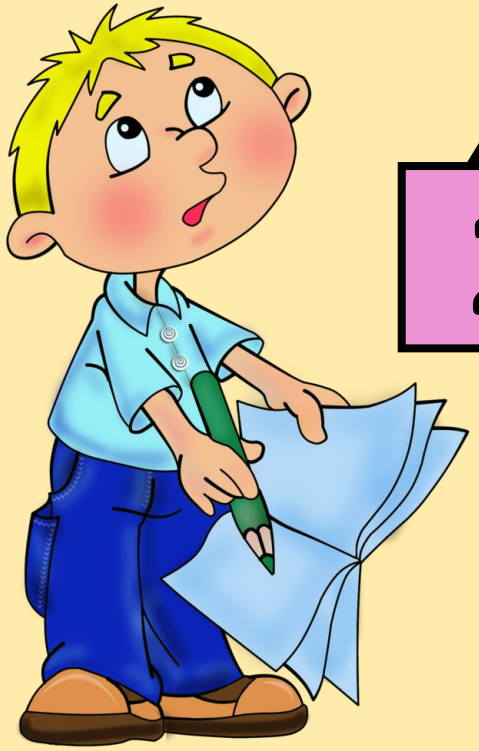

?????

ЗДЧ

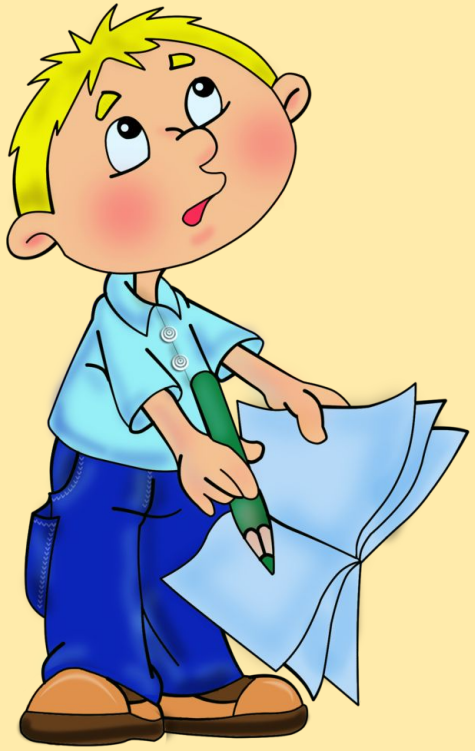

> <

Тема урока

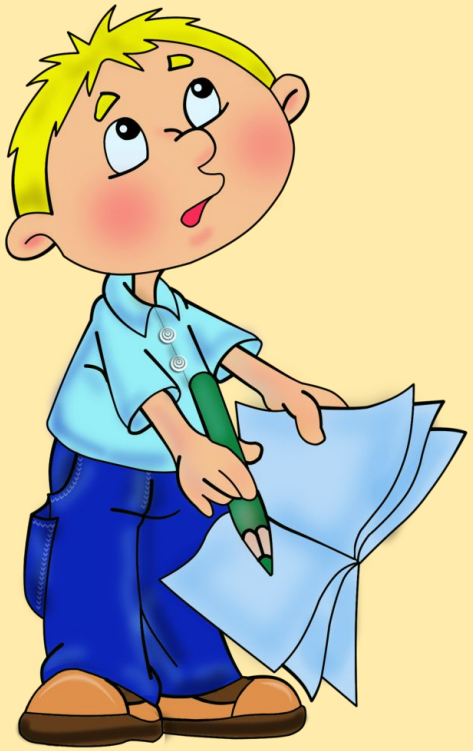

Задачи на увеличение

Задачи на уменьшение

Части задачи

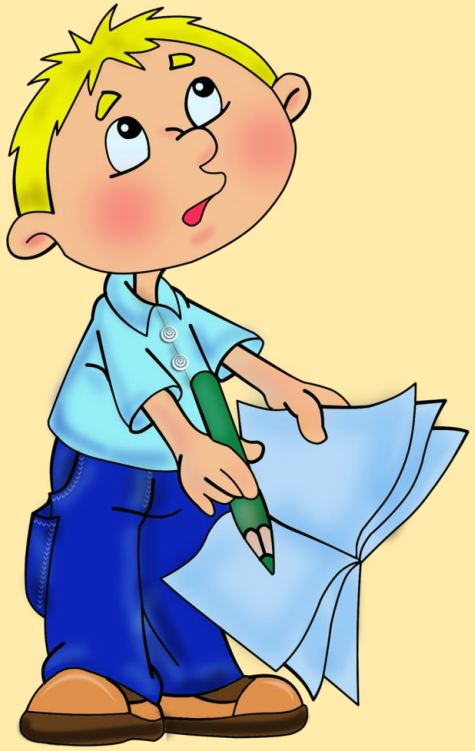

ОТВЕТ

РЕШЕНИЕ

ВОПРОС

УСЛОВИЕ

Задача

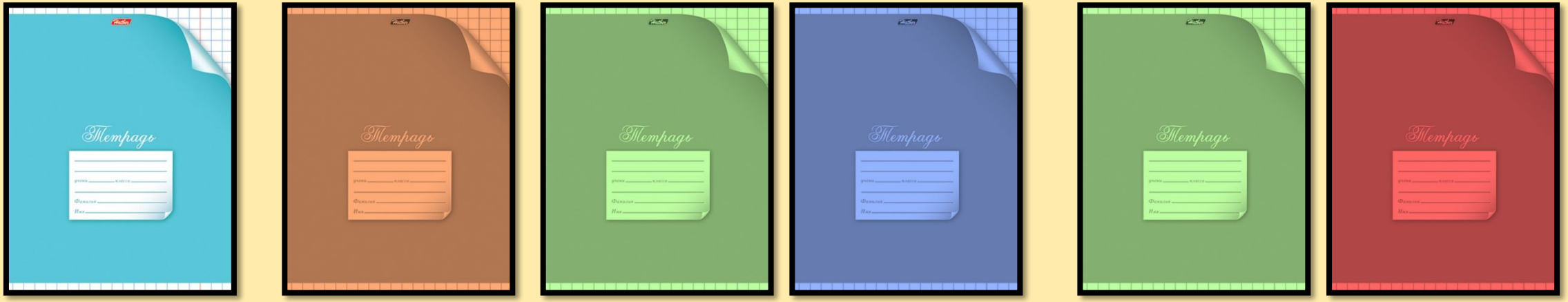

Было

Стало на 2

>

4 + 2 = 6

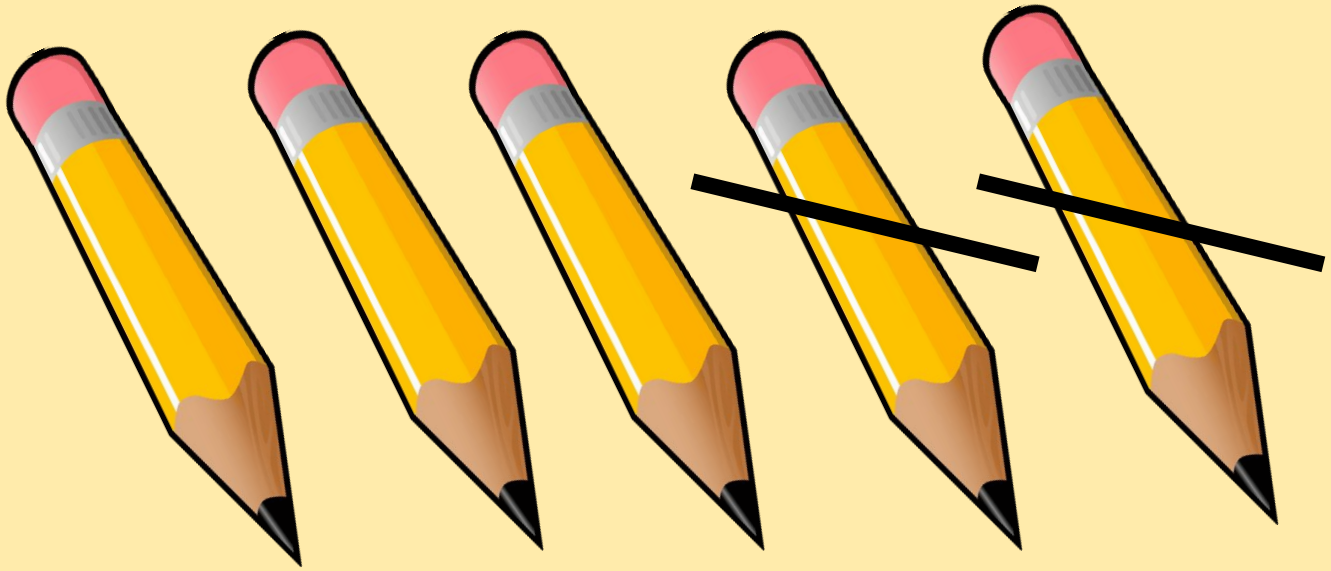

Задача

Было

Стало на 2

<

5 – 2 = 3

Задача

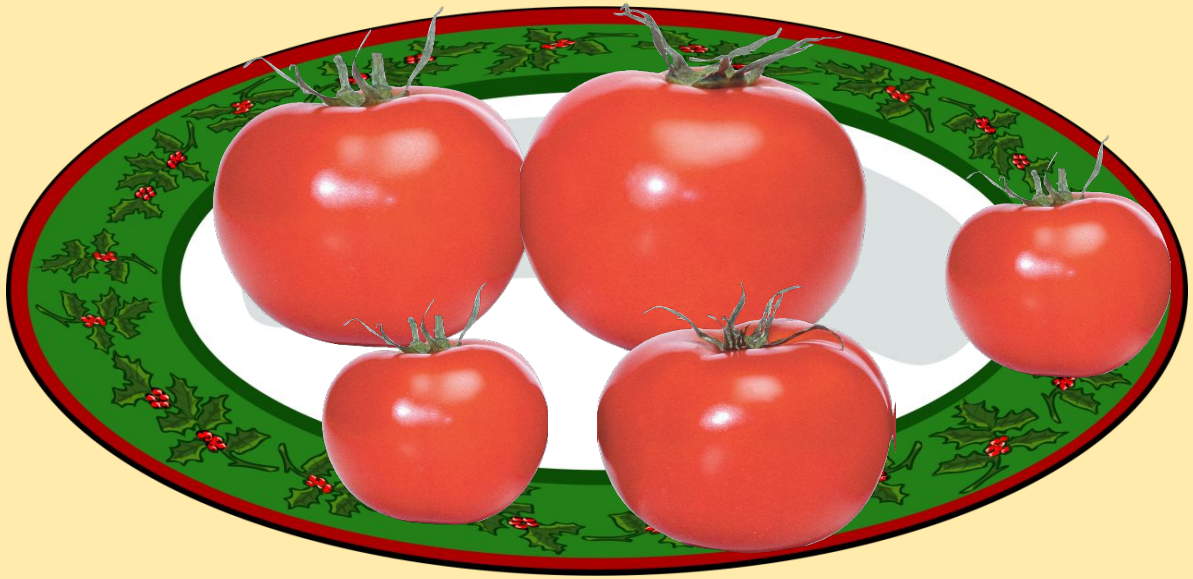

Было

Стало на 1 больше.

Сколько … стало?

4 + 1 = 5

Задача

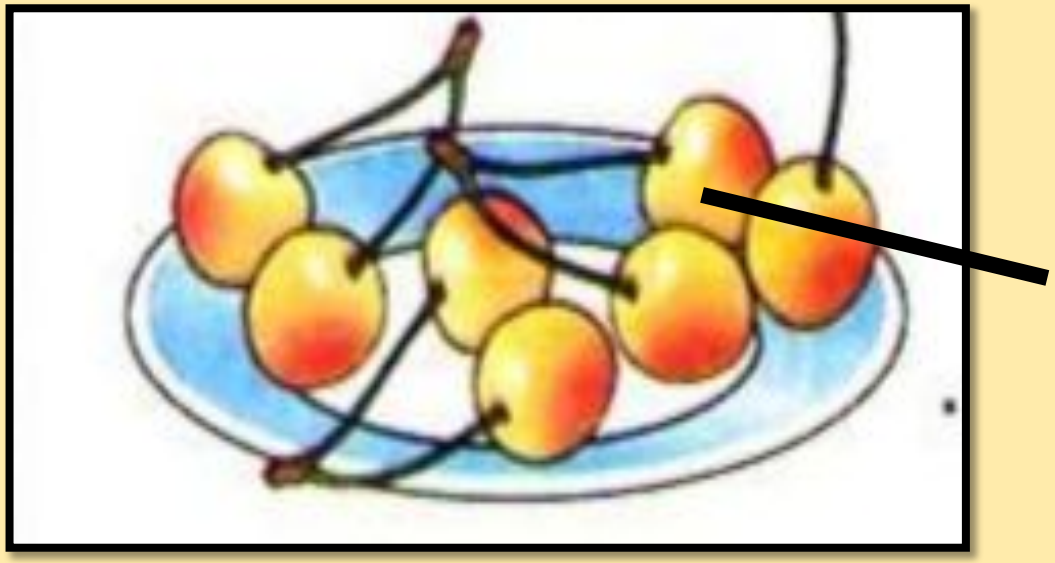

Было

Стало на 1 меньше.

Сколько … стало?

7 – 1 = 6

Набери

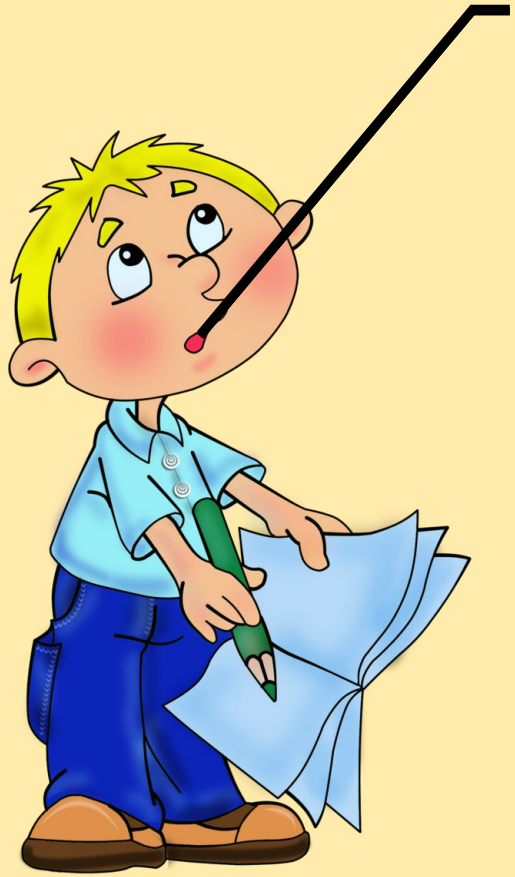

10 р.

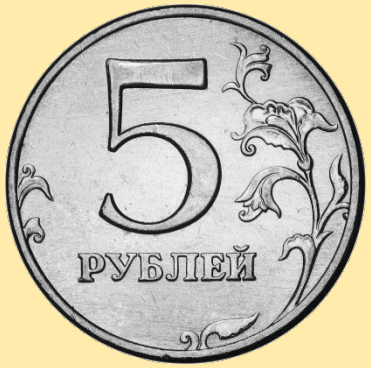
5
РУБЛЕЙ

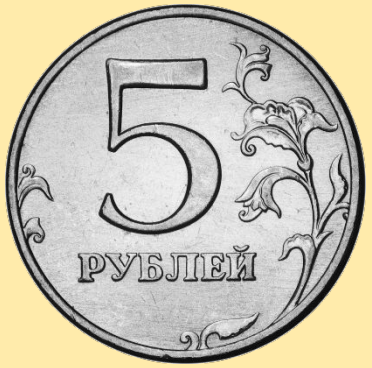
5
РУБЛЕЙ

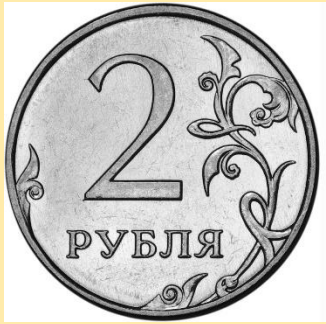
2
РУБЛЯ

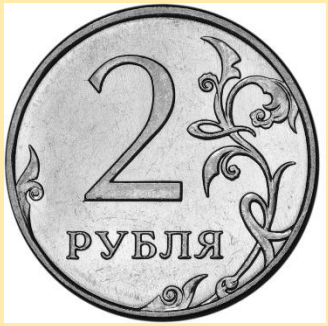
2
РУБЛЯ

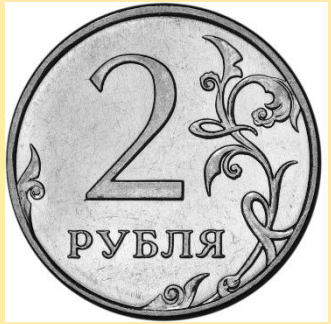
2
РУБЛЯ

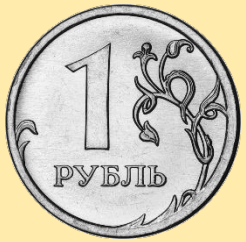
1
РУБЛЬ

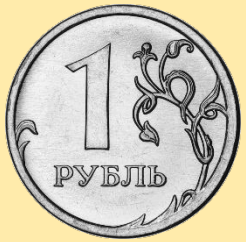
1
РУБЛЬ

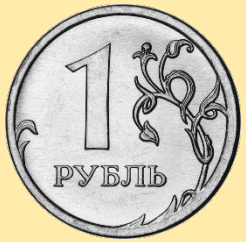
1
РУБЛЬ

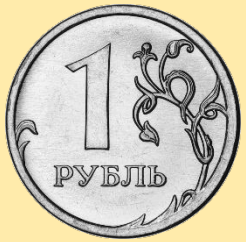

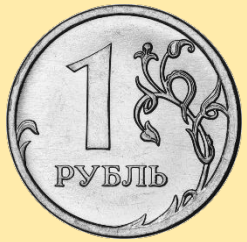

1
РУБЛЬ

1
РУБЛЬ

Назови фигуры

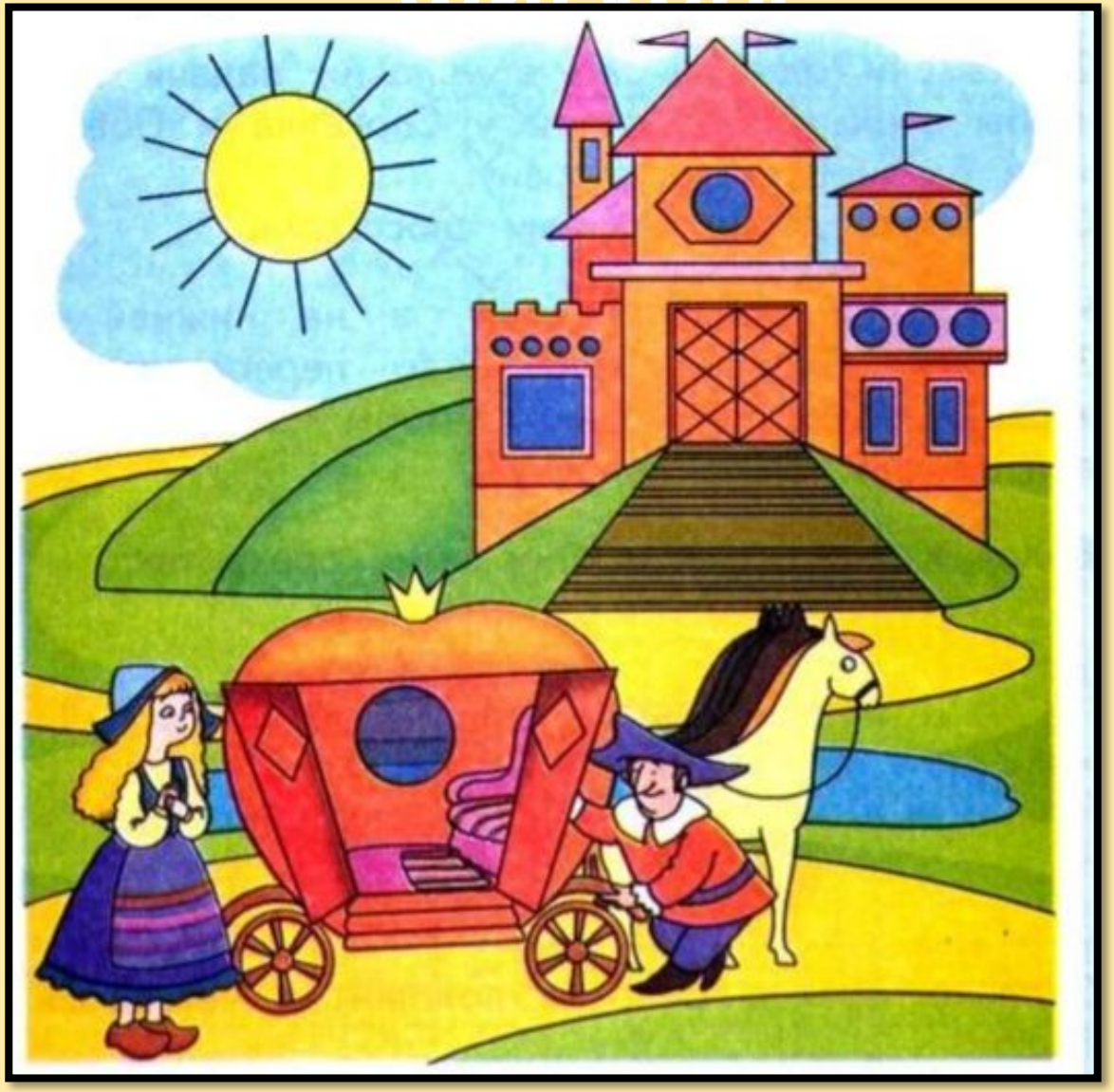

Найди задачу

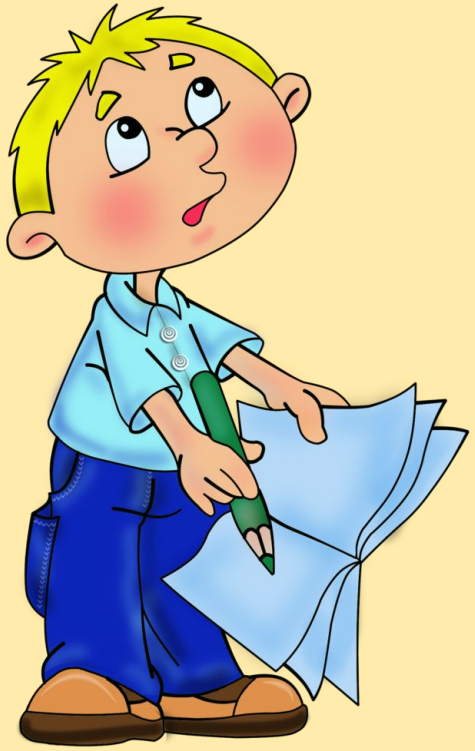

В одном пенале 6 карандашей, а в другом – 2 карандаша. Сколько кисточек в двух пеналах?

Найди задачу

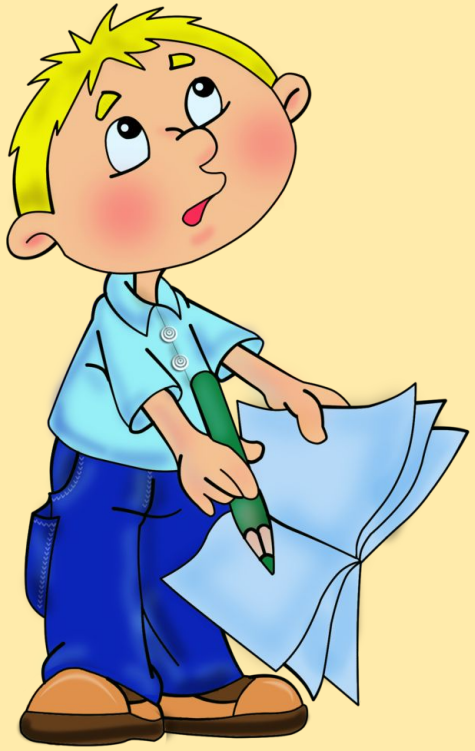

В связке 5 красных шариков и 2 синих. Сколько всего красных и синих шариков в связке?

5 + 2 = 7

Ответ: 7 шаров

Найди задачу

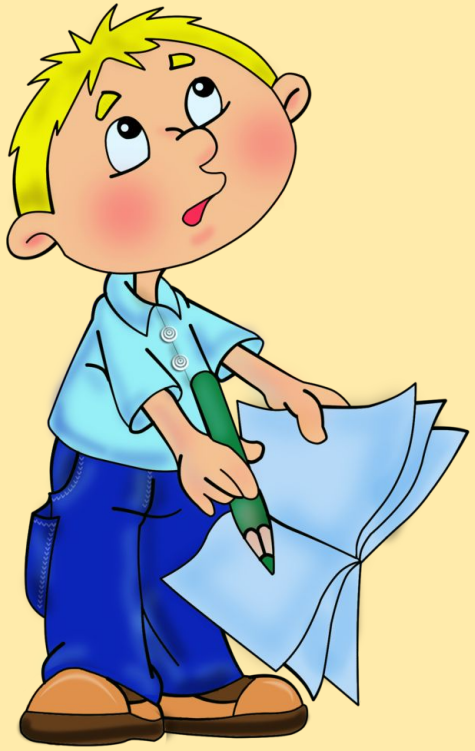

Брату 8 лет, а сестра старше брата. Сколько лет сестре? ???

Найди задачу

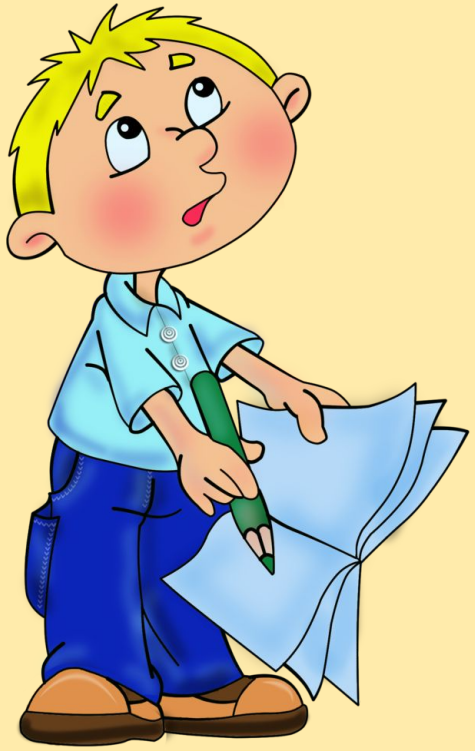

В корзине 10 мячей. Из корзины взяли 2 мяча. Сколько мячей осталось в корзине?

10 – 2 =8

Ответ: 8 мячей

Найди задачу

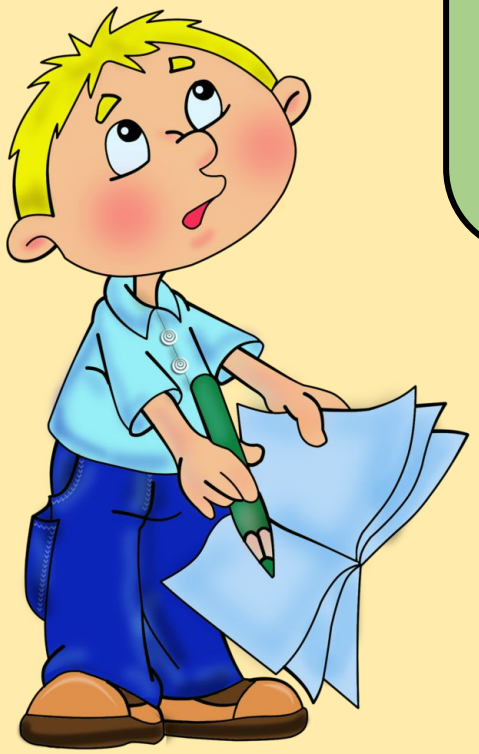

На большой льдине 6 пингвинов, а на маленькой – 2. Сколько пингвинов на большой льдине?

Измерь и сравни

2 см

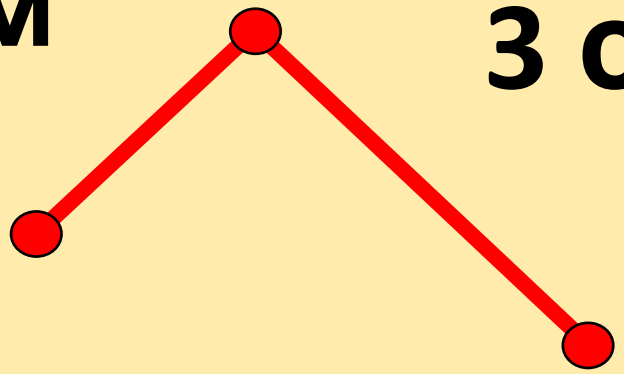

3 см

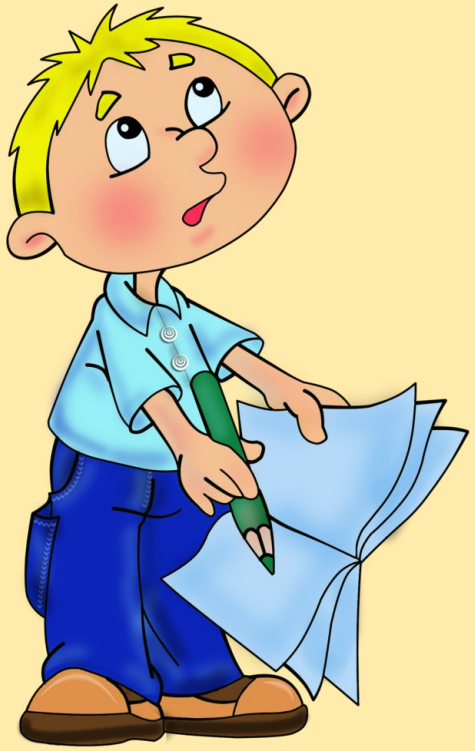

3 см > 2 см

Измерь и сравни

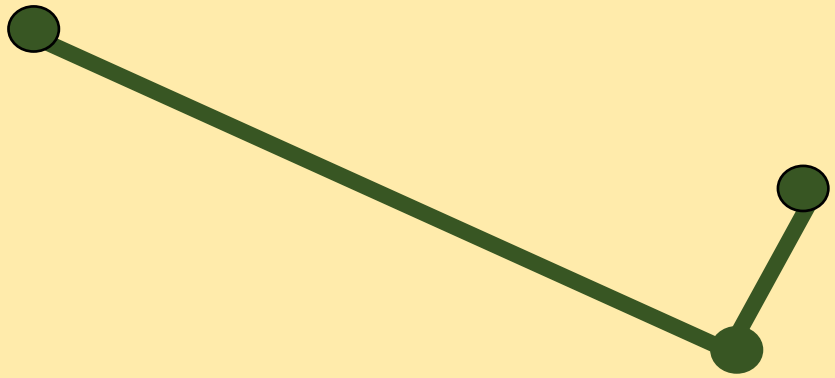

4 см

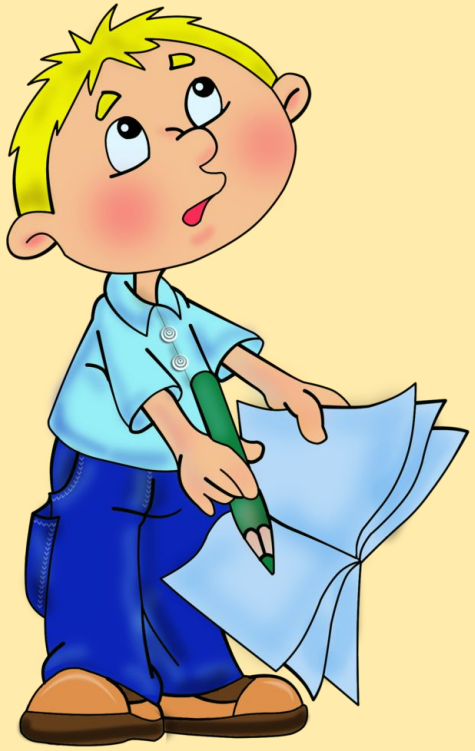

1 см

4 см > 1 см

Самооценка

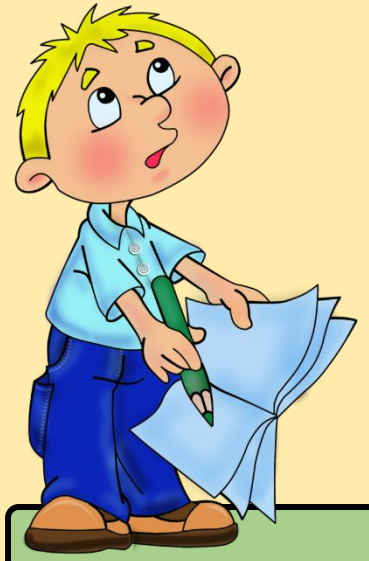

Итог урока

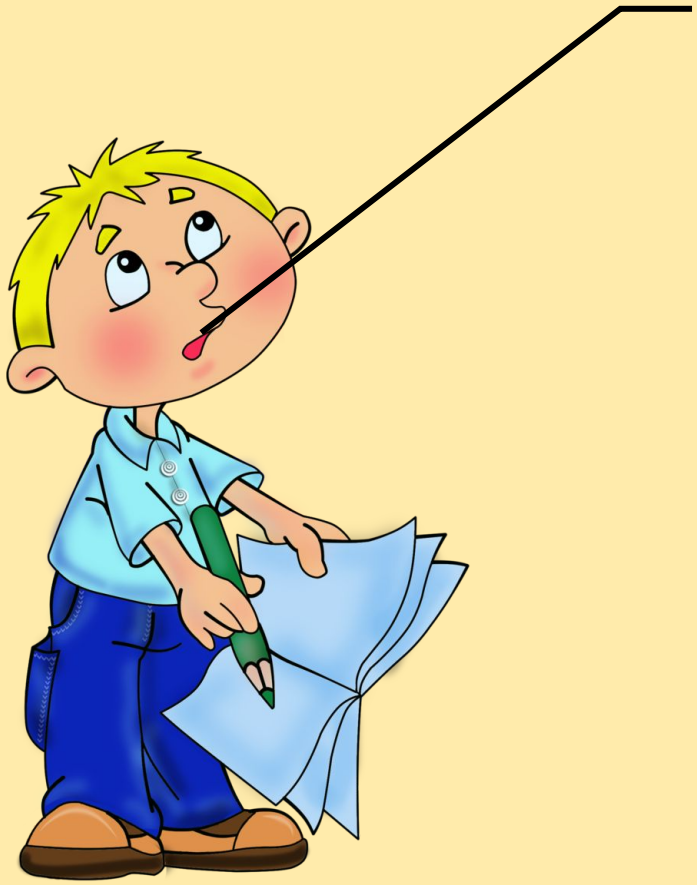

Мы решали задачи …