Проверочная работа по биологии 6 класс природные зоны

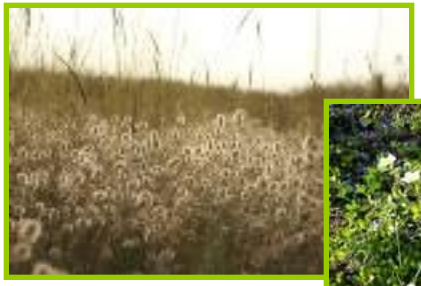

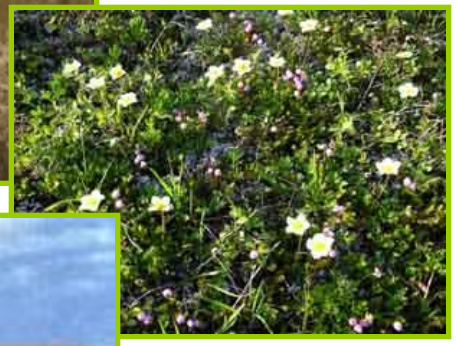

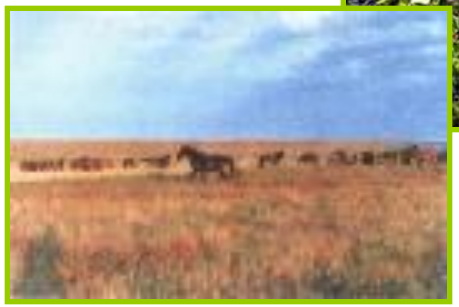

(степь)

учитель МОУ "СОШ № 124"
Перевалова С.В.

Из предложенных растений выберите только те, которые произрастают в тундре.

Наведите курсор мыши на рисунок, если ничего не происходит, значит вы выбрали не верный рисунок.

Степь

Василёк

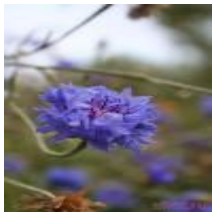

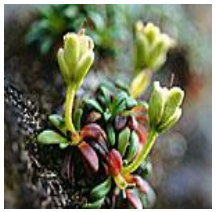

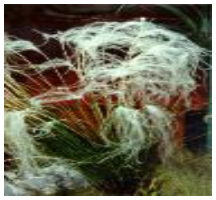

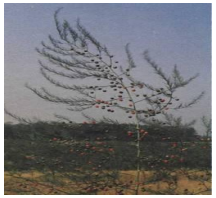

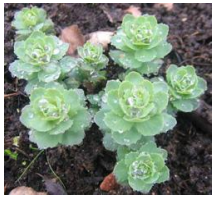

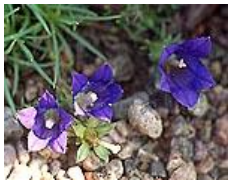

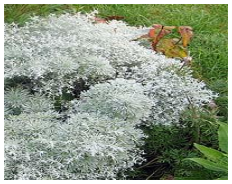

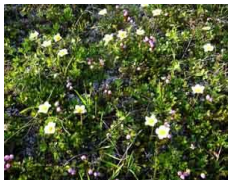

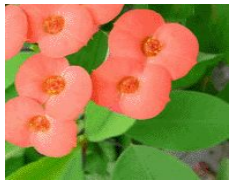

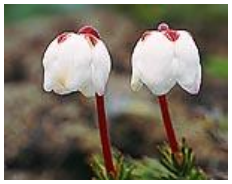

Степь

Василёк

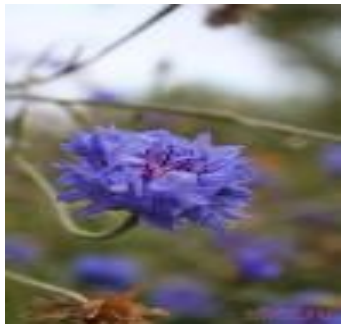

Полынь

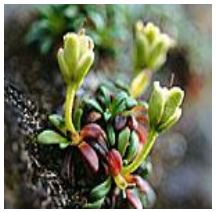

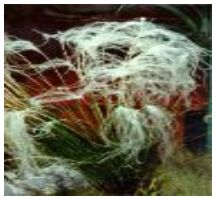

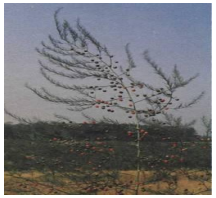

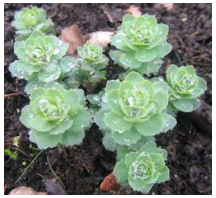

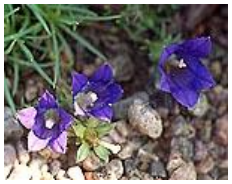

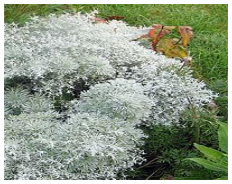

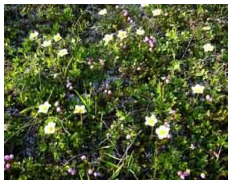

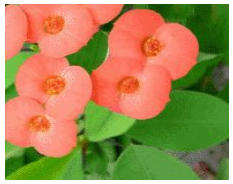

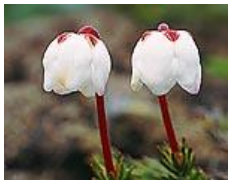

Степь

Молочай

Василёк

Полынь

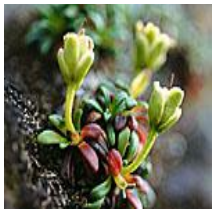

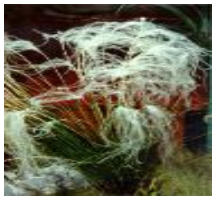

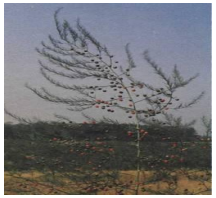

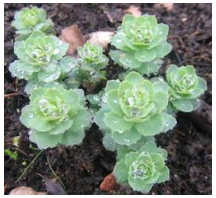

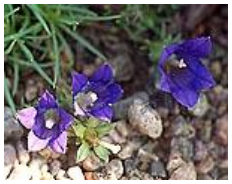

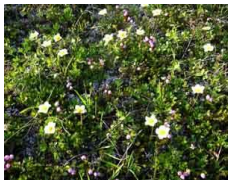

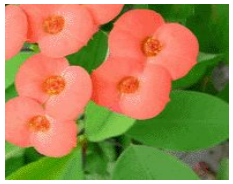

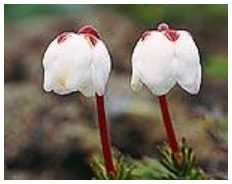

Степь

Молочай

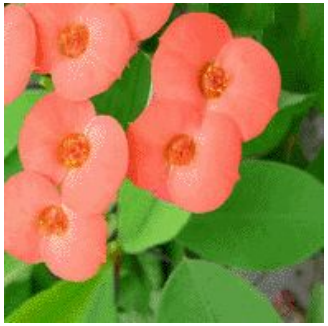

Василёк

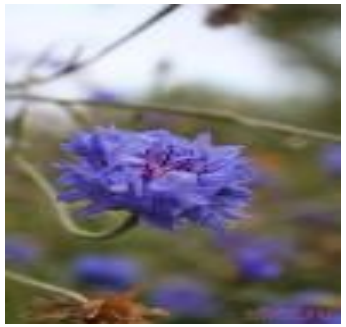

Полынь

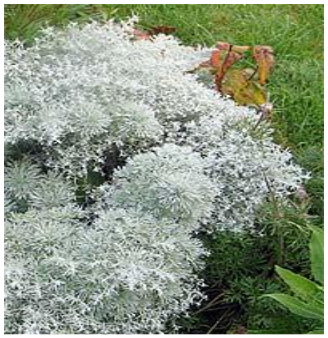

Ковыль

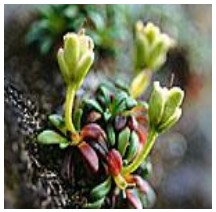

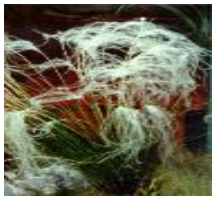

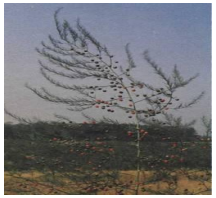

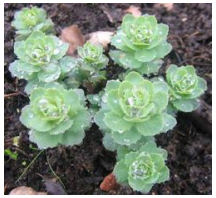

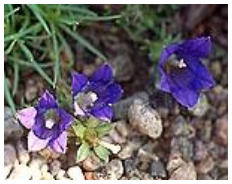

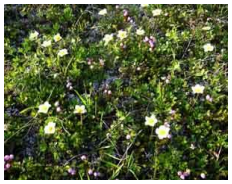

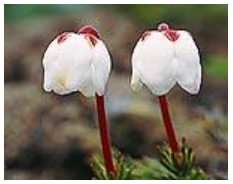

Степь

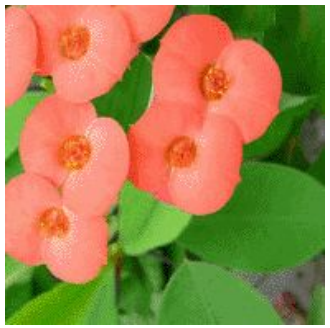

Молочай

Очиток

Василёк

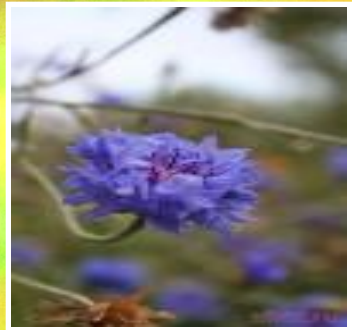

Полынь

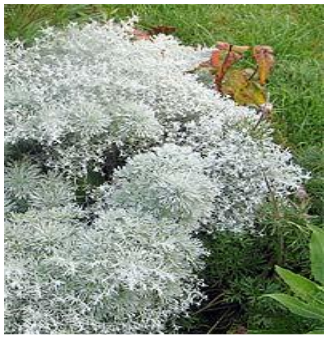

Ковыль

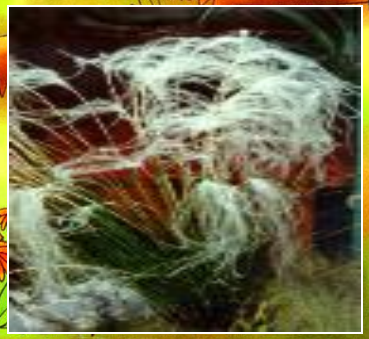

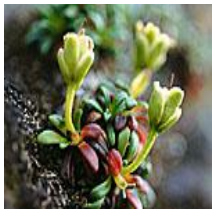

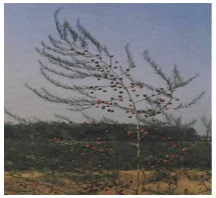

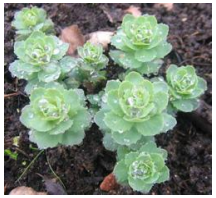

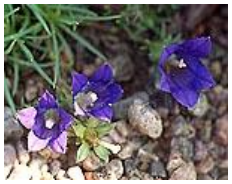

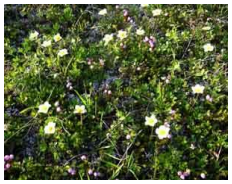

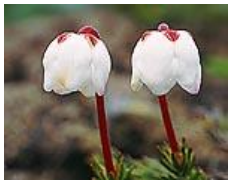

Степь

Молочай

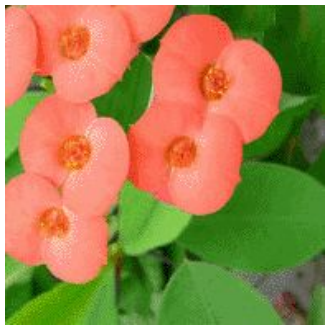

Очиток

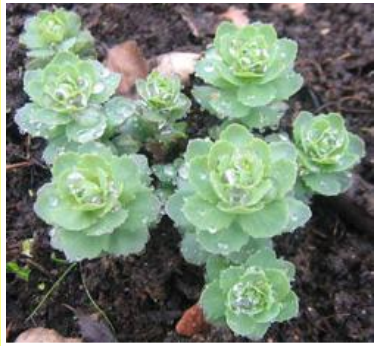

Спаржа

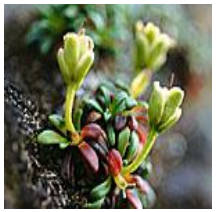

Василёк

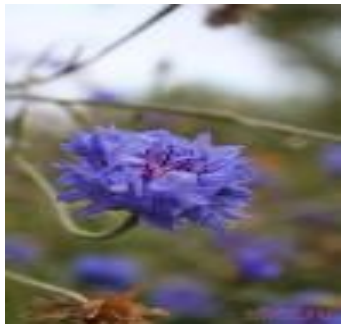

Полынь

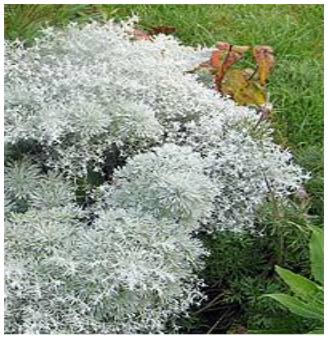

Ковыль

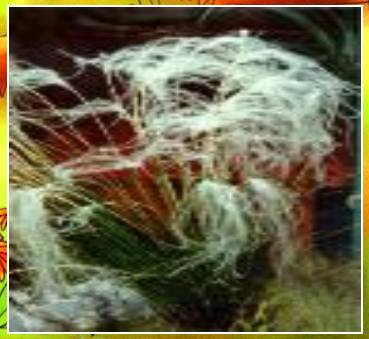

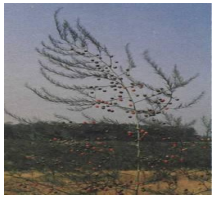

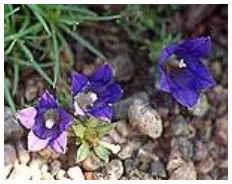

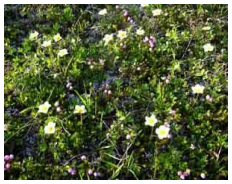

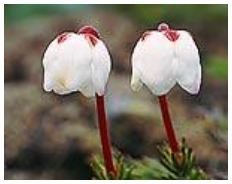

Степь

Молочай

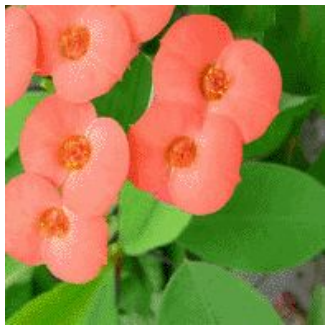

Очиток

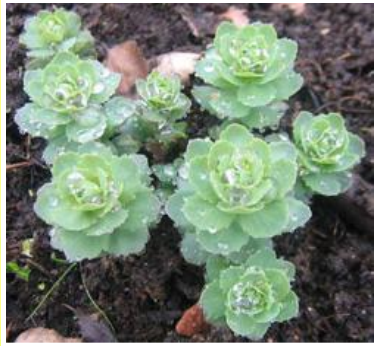

Спаржа

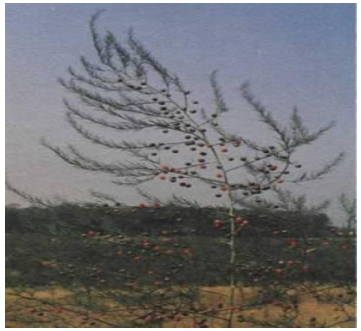

Василёк

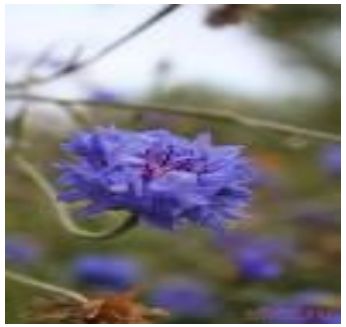

Полынь

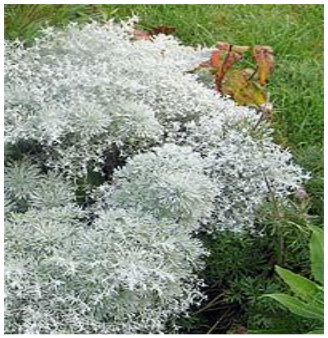

Ковыль

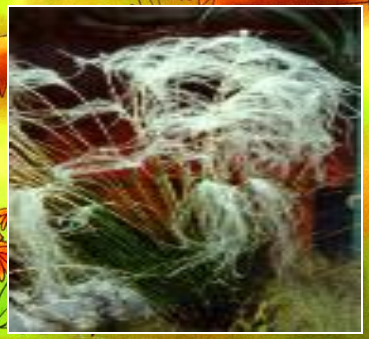

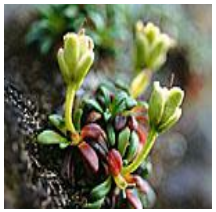

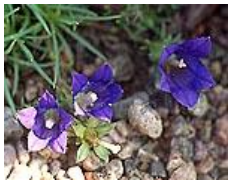

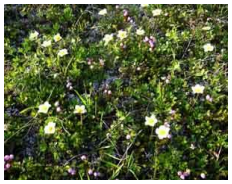

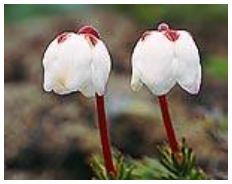

В каждом ряду одно растение лишнее.

Найдите это растение!

1.

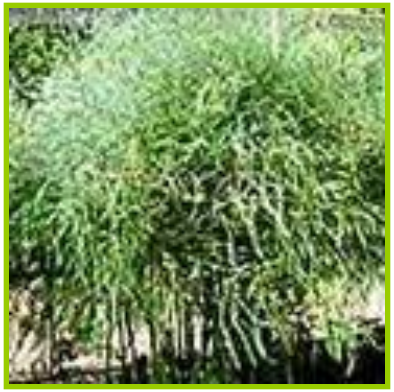
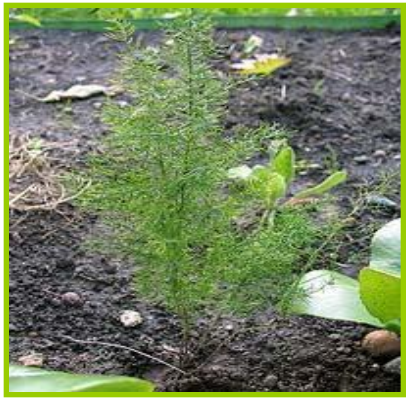
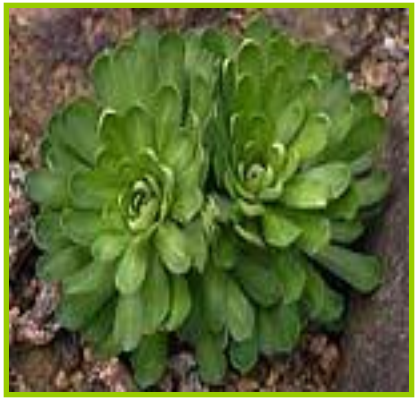
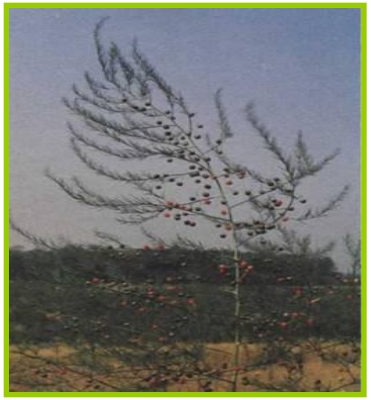

2.

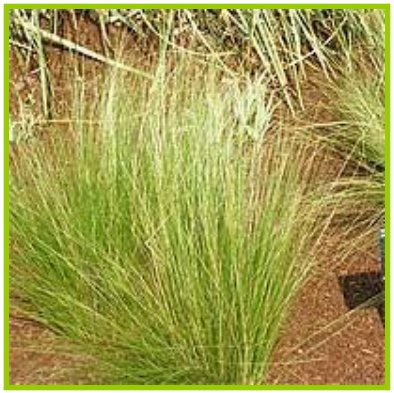
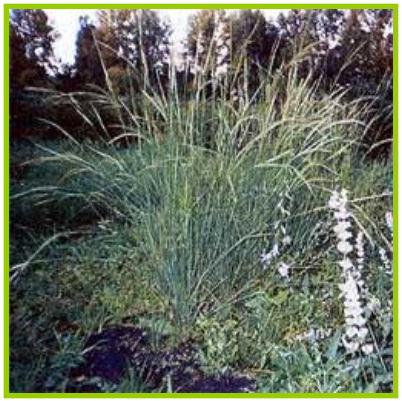
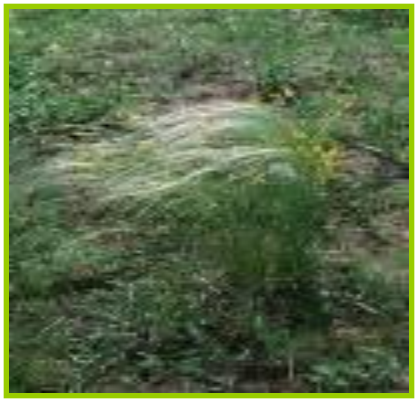
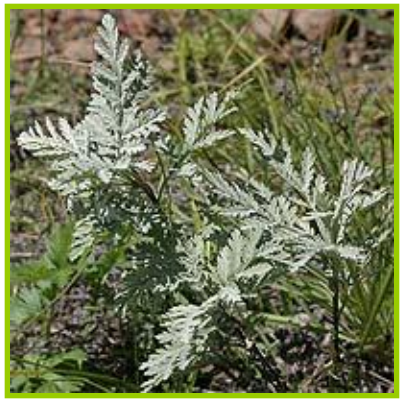

3.

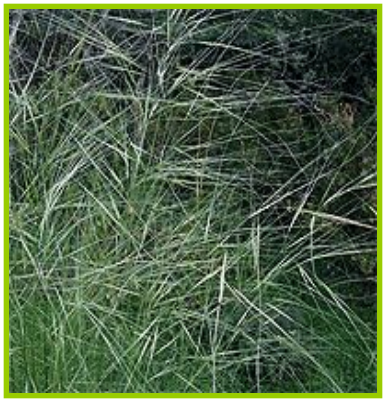
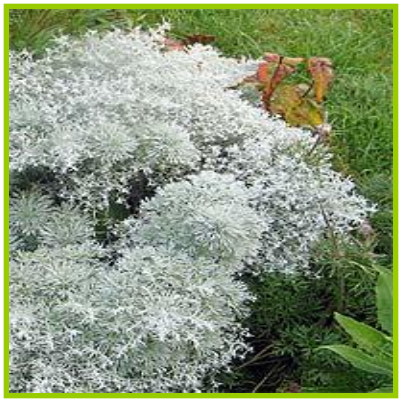
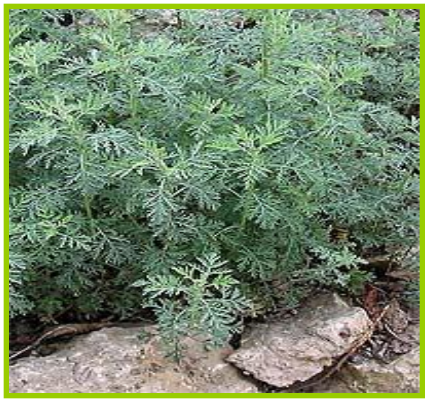
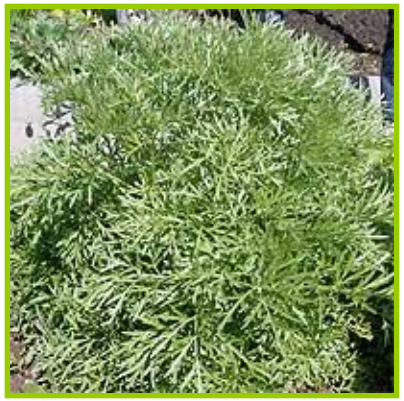

1.

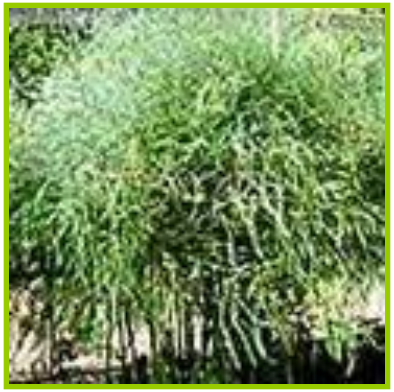
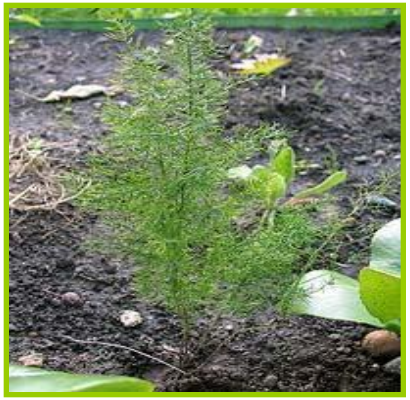
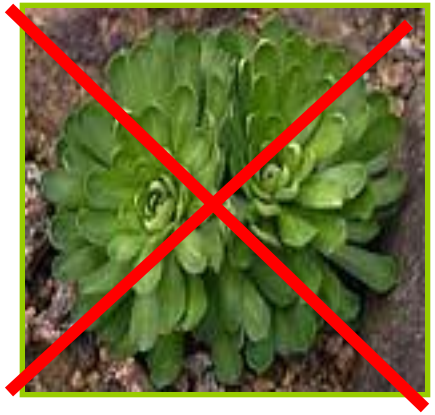
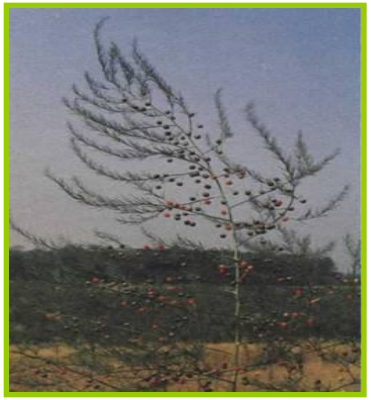

2.

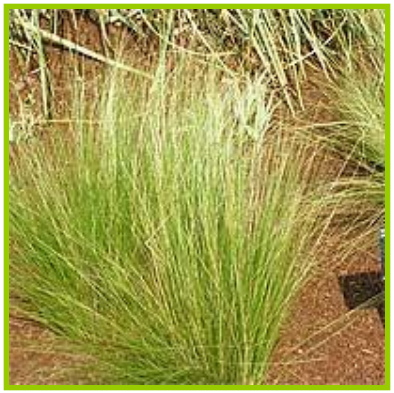
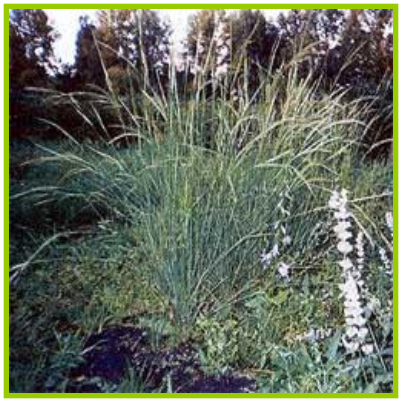
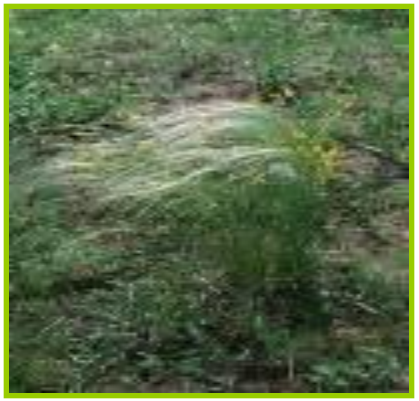
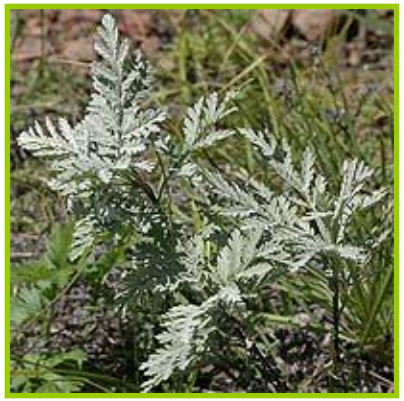

3.

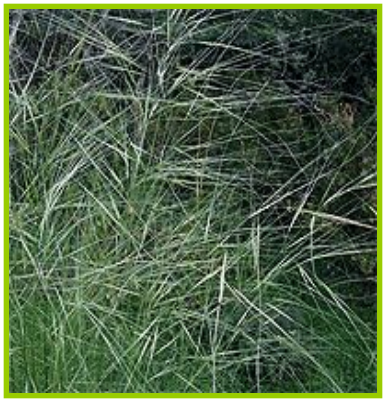
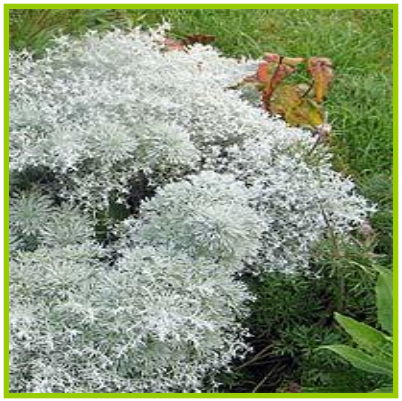
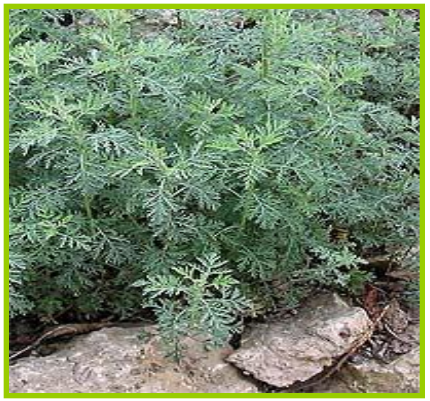
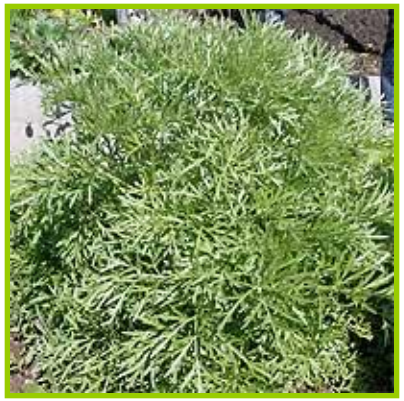

1.

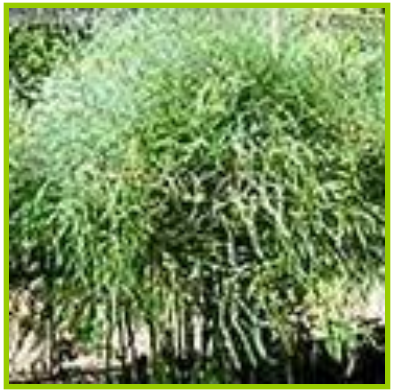
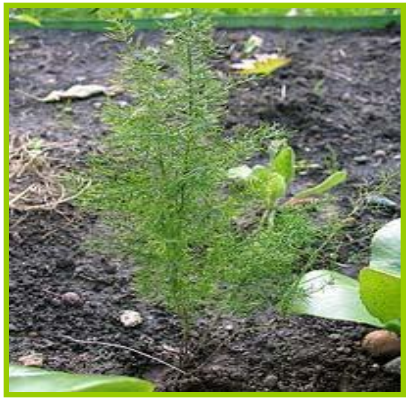
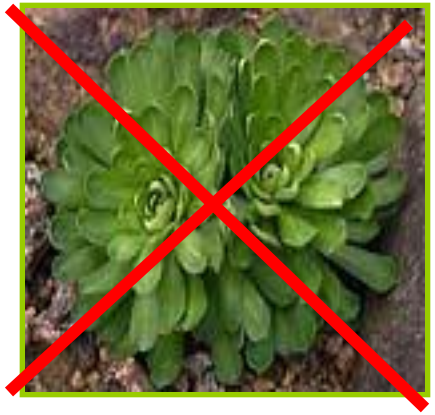
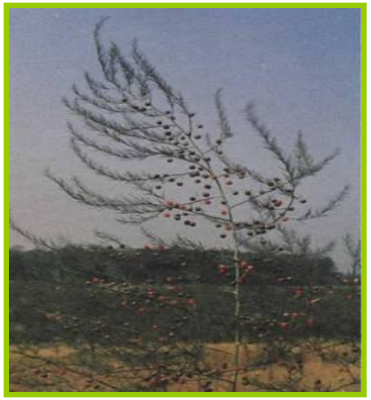

2.

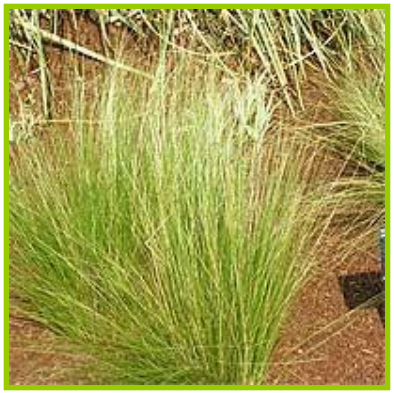
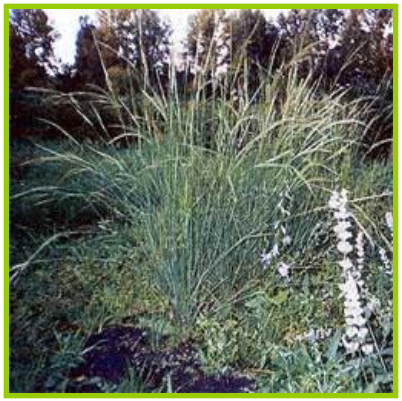
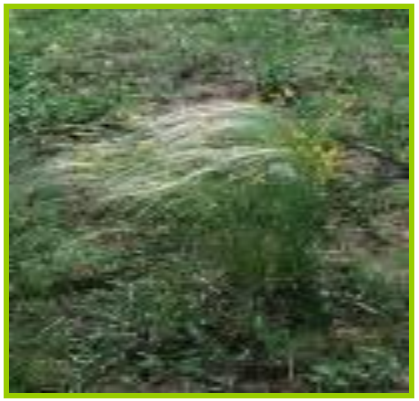
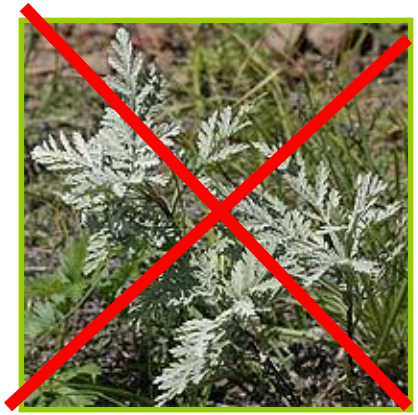

3.

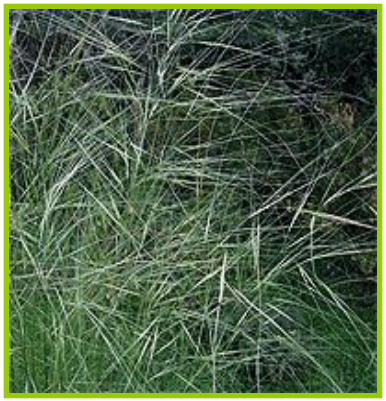
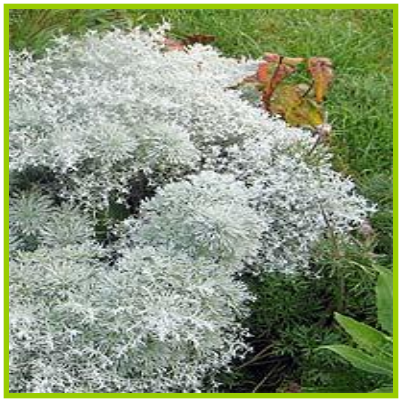
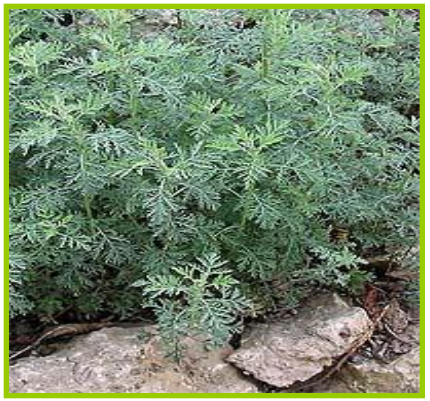
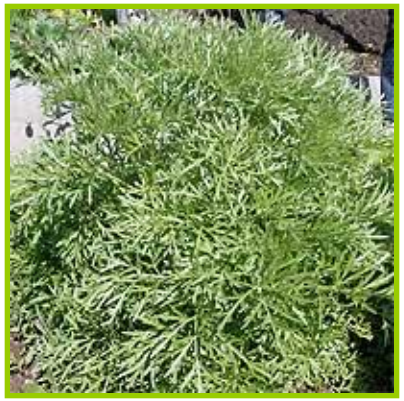

1.

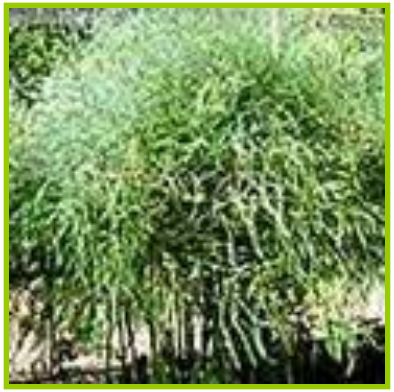
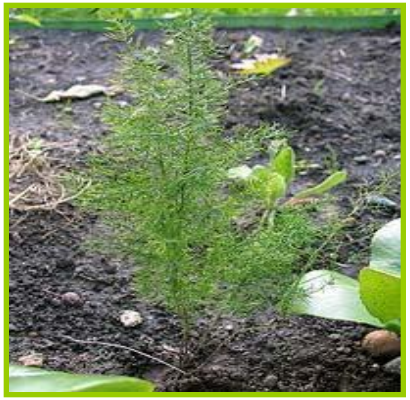
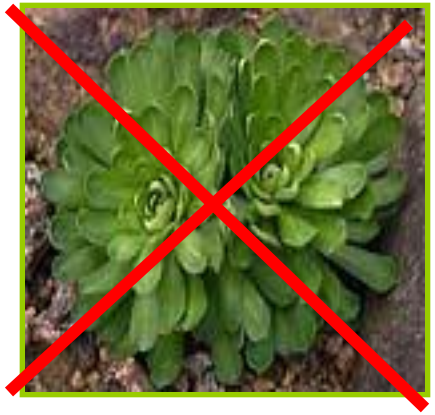
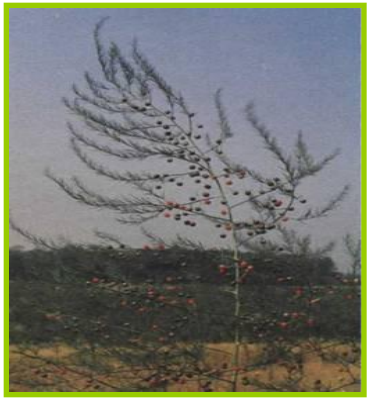

2.

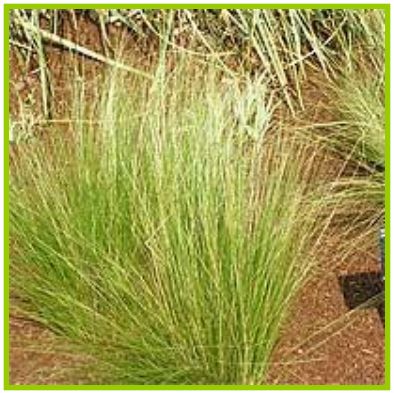
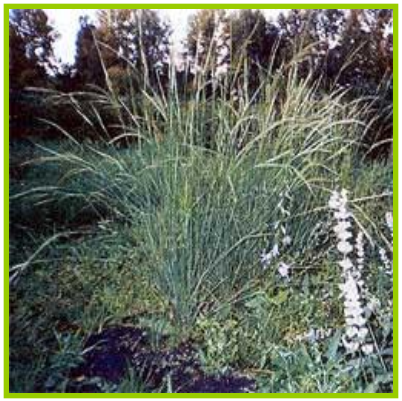
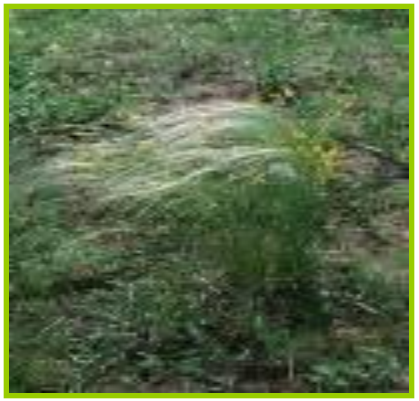
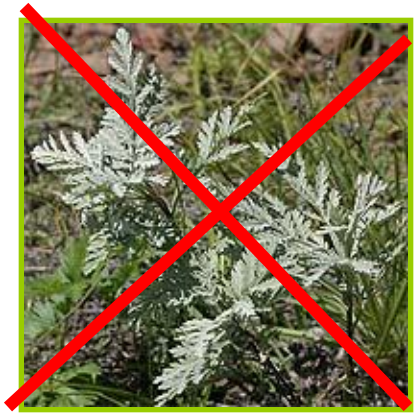

3.

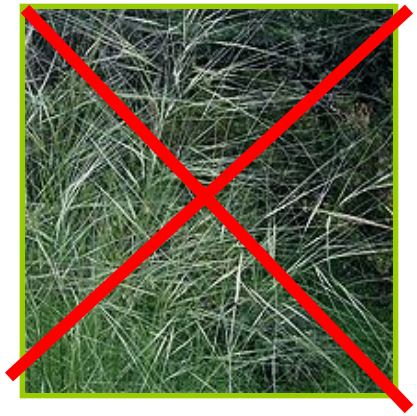
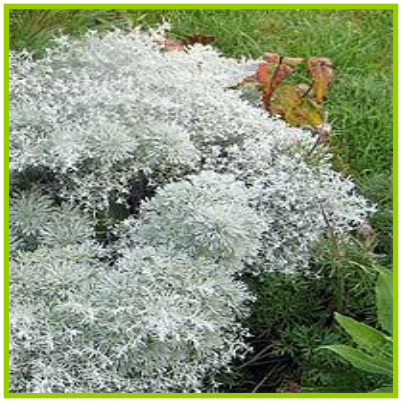
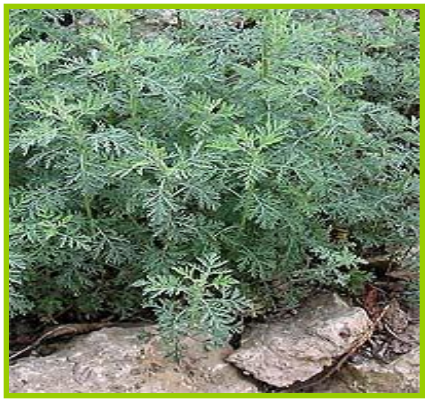
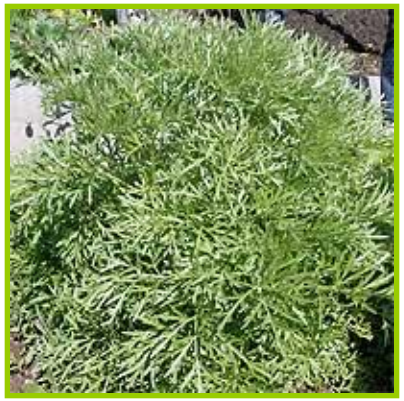