Урок математики (факультатив)

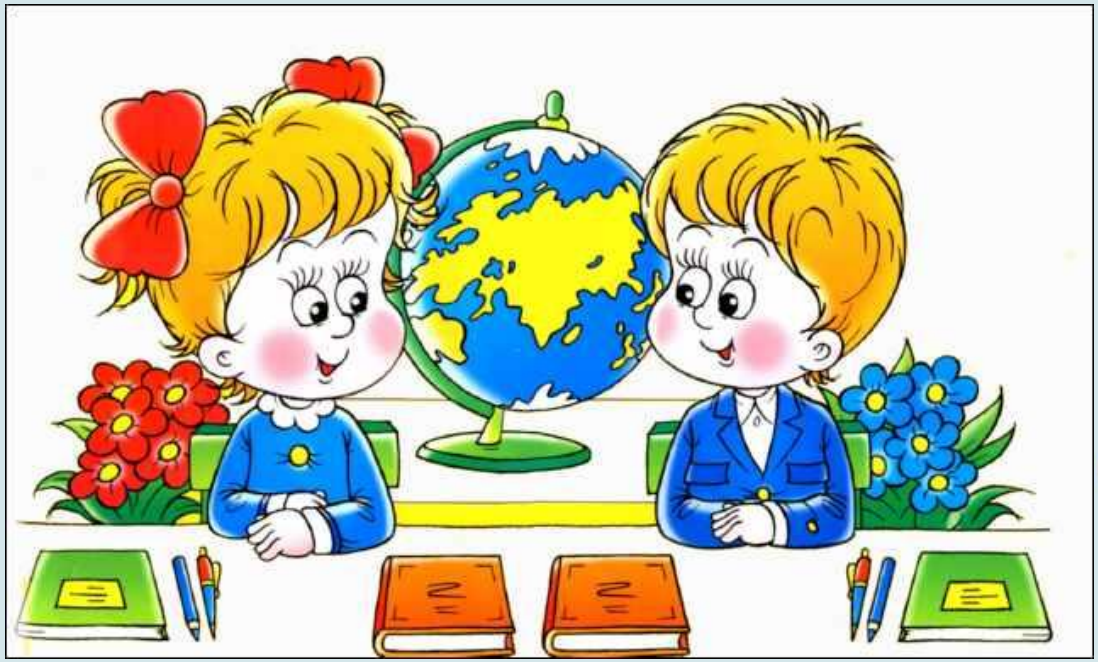

С какими величинами мы знакомы?

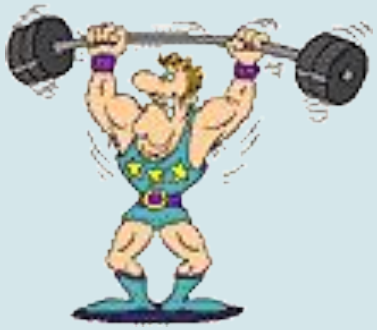

масса

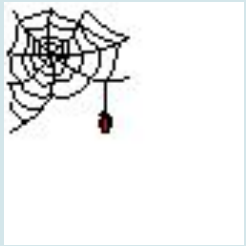

длина

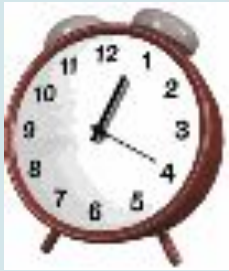

время

Давным-давно...

ПЯДЬ

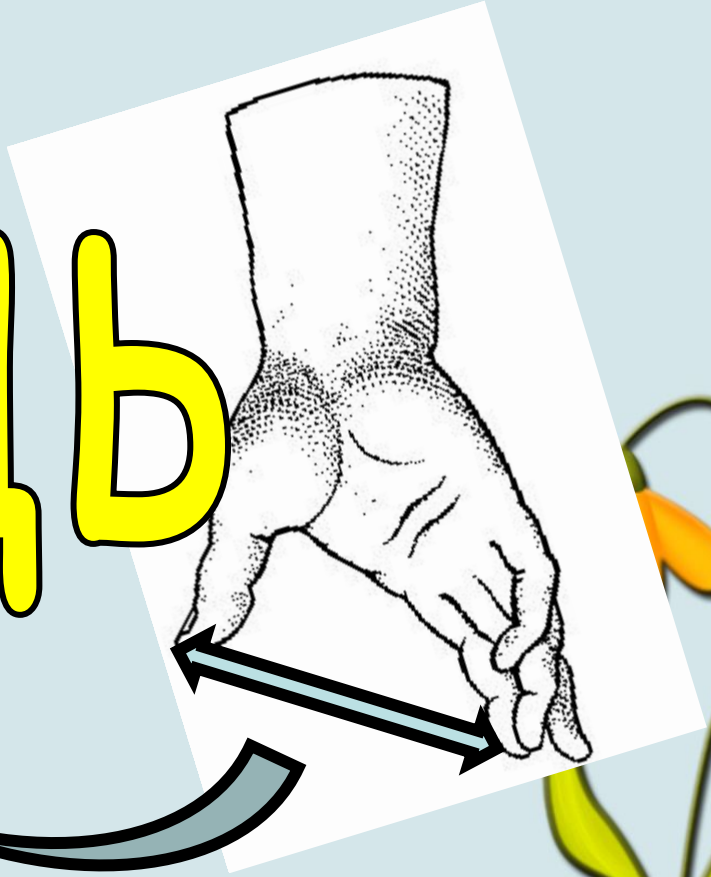

Давным-давно...

вершок

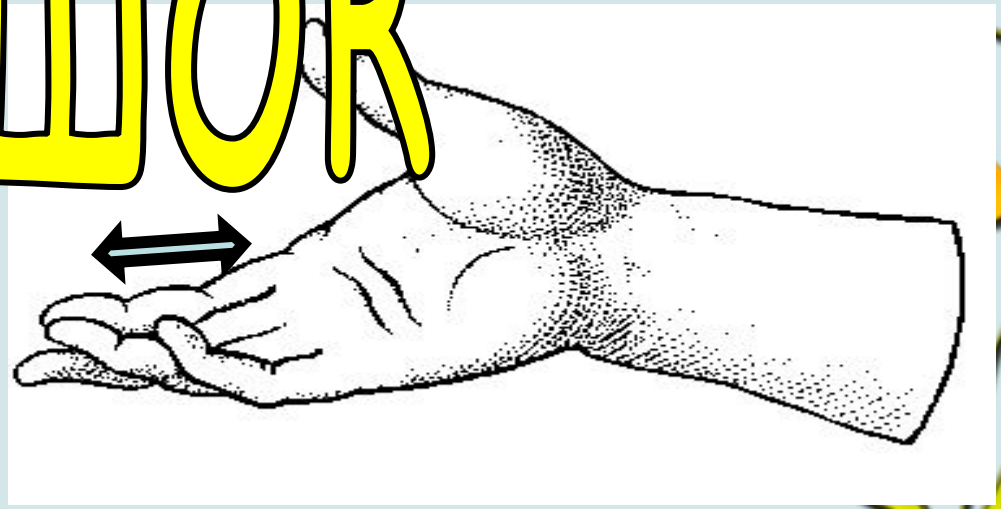

Давным-давно...

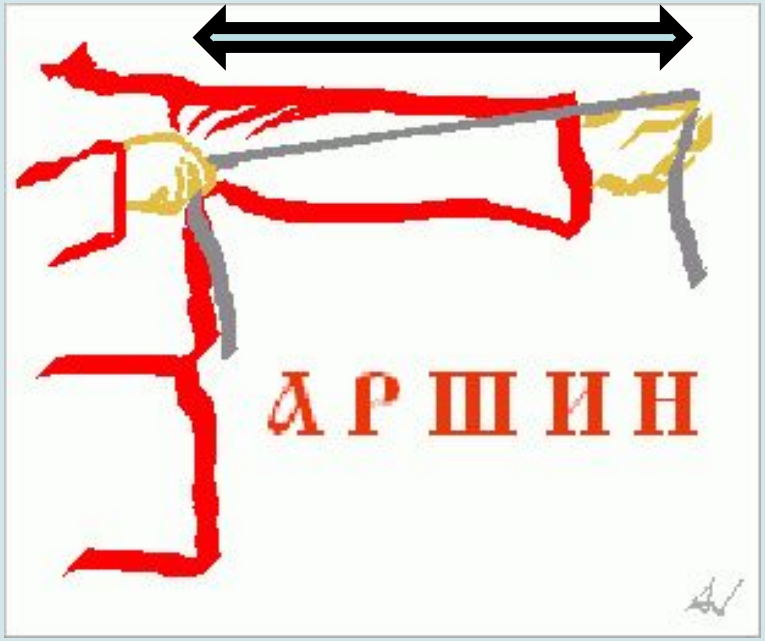

Давным-давно...

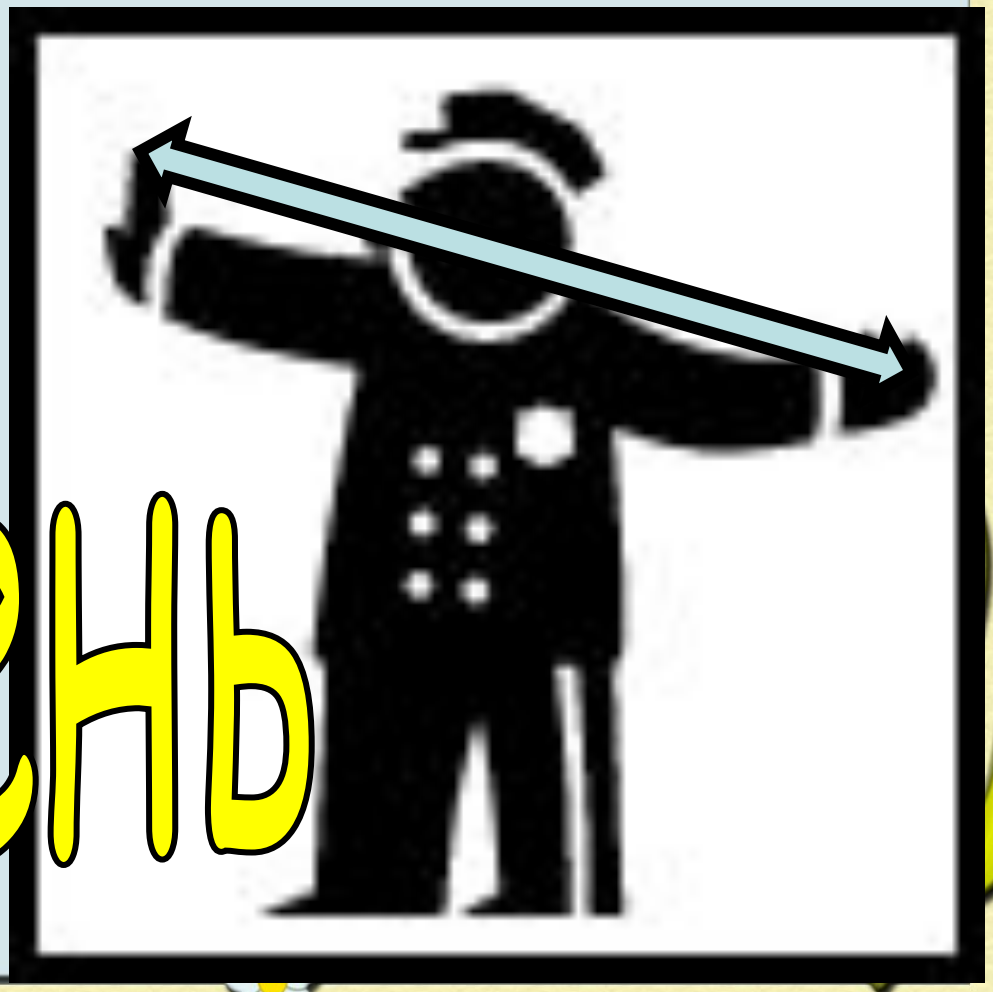

сажень

Давным-давно...

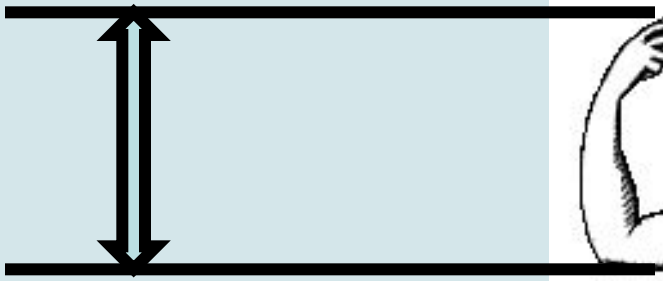

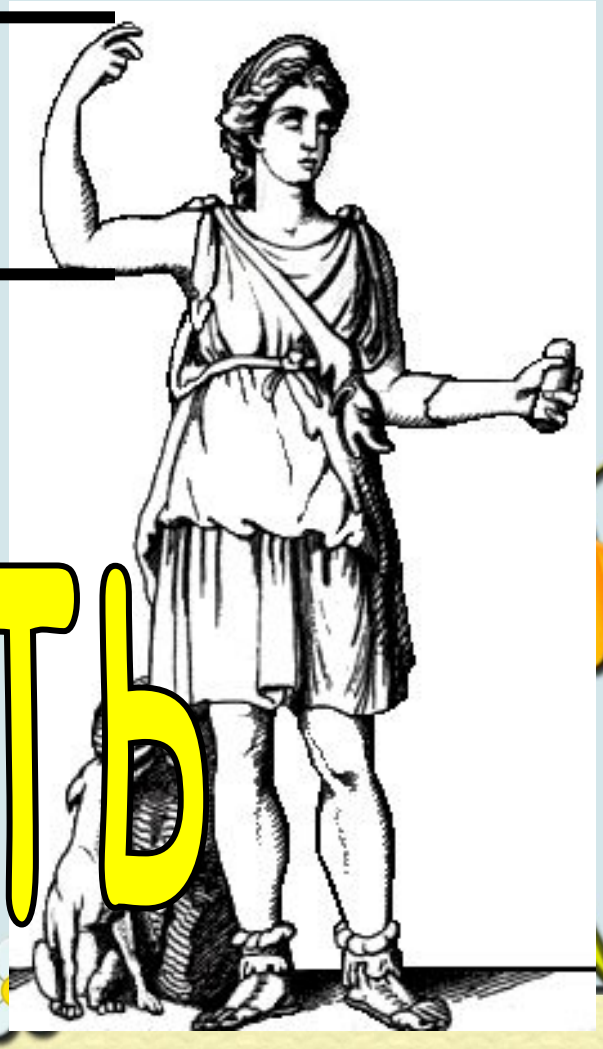

ЛОКОТЬ

Локти у всех разные...

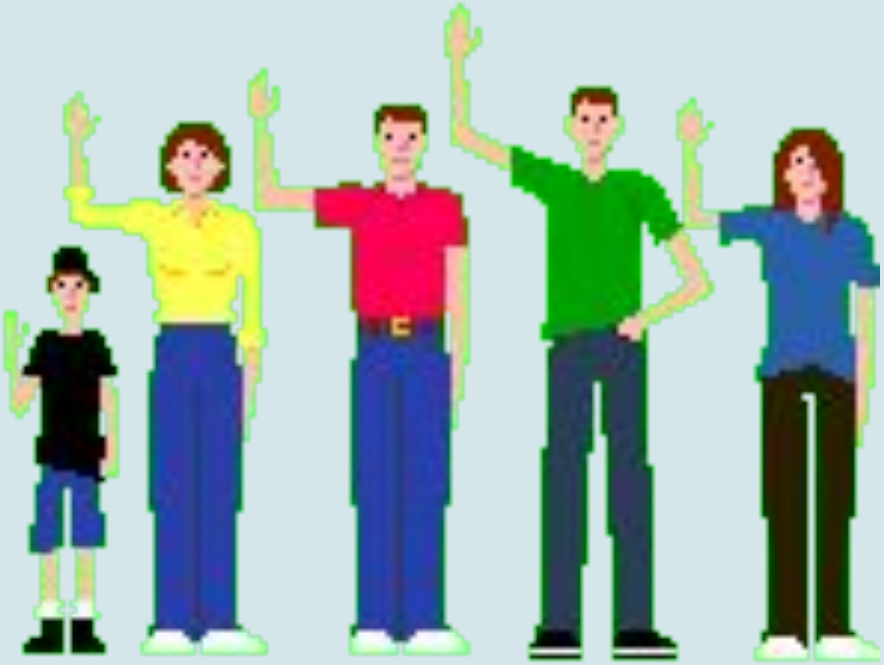

Единицы измерения длины и их соотношения:

1 дм = 10 см =100мм

1 м = 10 дм = 100 см

1 км =1000м

Итог урока

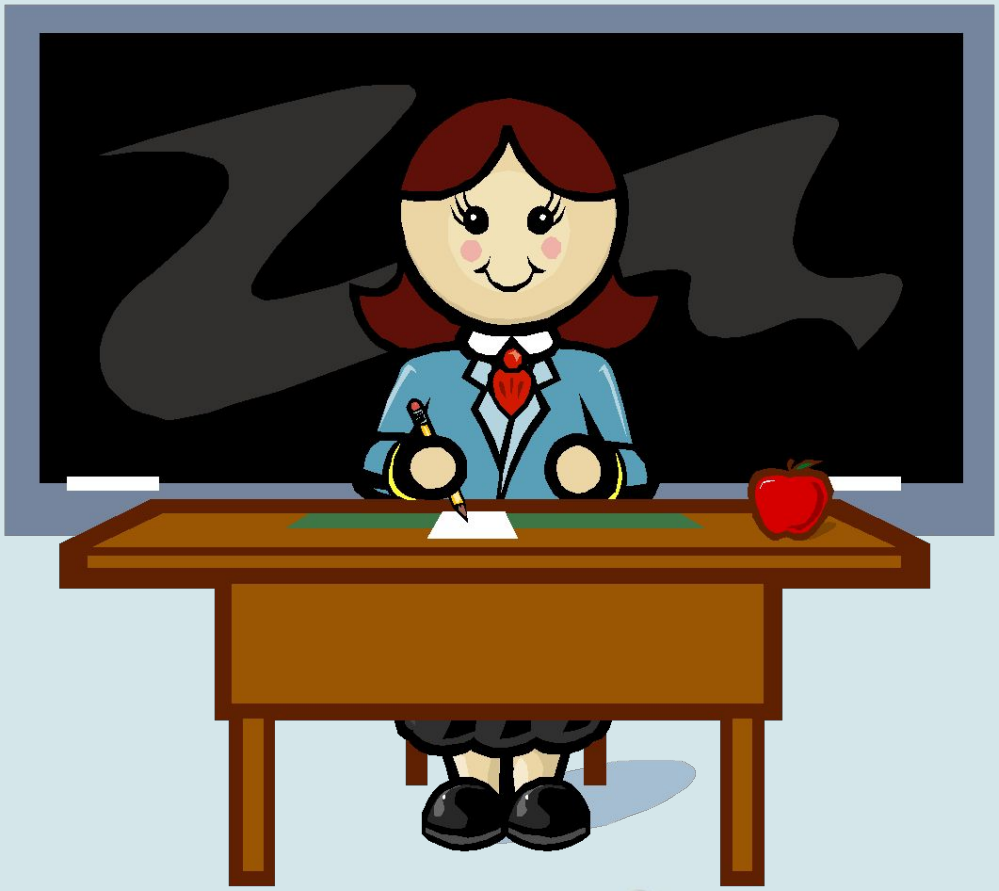

1. С какой величиной работали?

а)масса б)длина в)время

2. Что не является единицей измерения длины?

а)сантиметр б)метр в)минута г)дециметр

3. В какой единице удобнее измерять путь от "маленькой" школы до "большой"?

а)в дециметрах б)в сантиметрах в)в метрах

4. В какой единице удобнее измерить длину крышки стола?

а)в дециметрах б)в сантиметрах в) в метрах

AS:

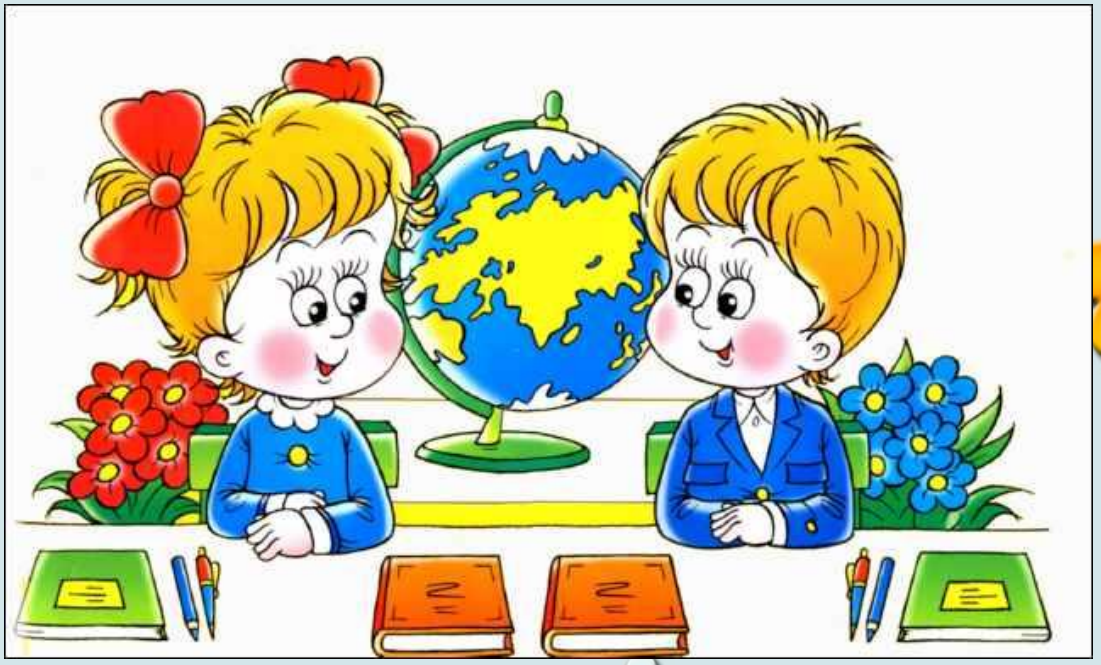

1) Запиши ответы теста (буквы правильных ответов);

2) Измерь длину своего письменного стола в ЛОКТЯХ и запиши результат.

Записывай в тетрадь.

Спасибо за работу!

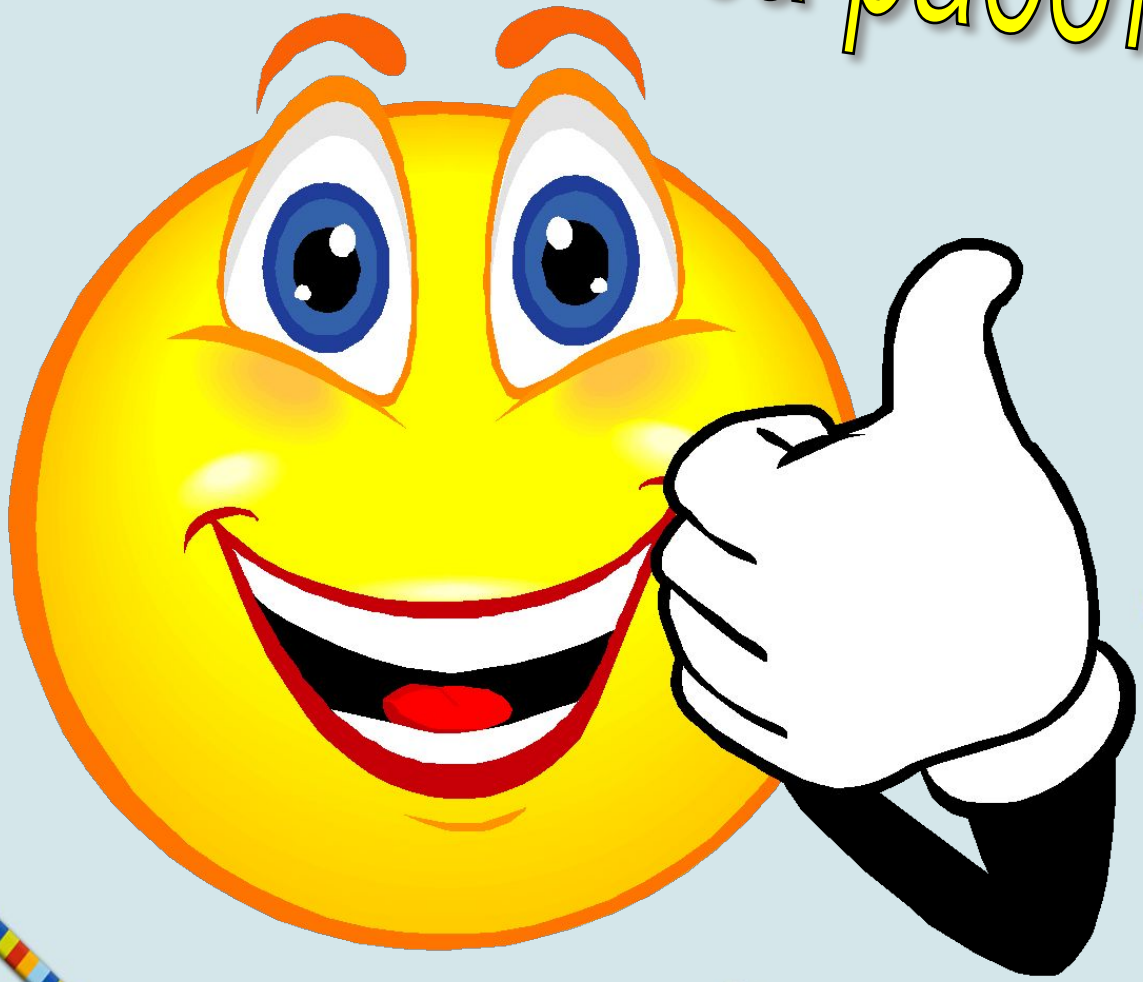