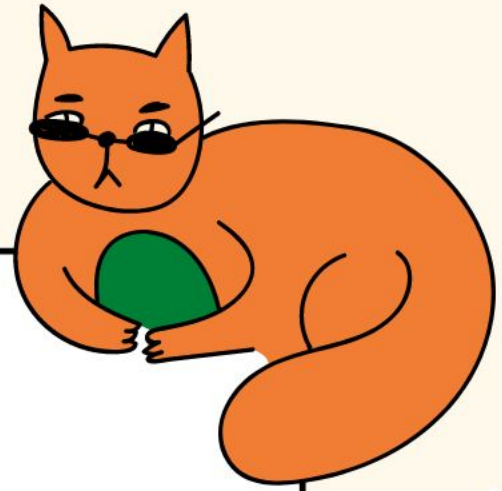

Задача 1

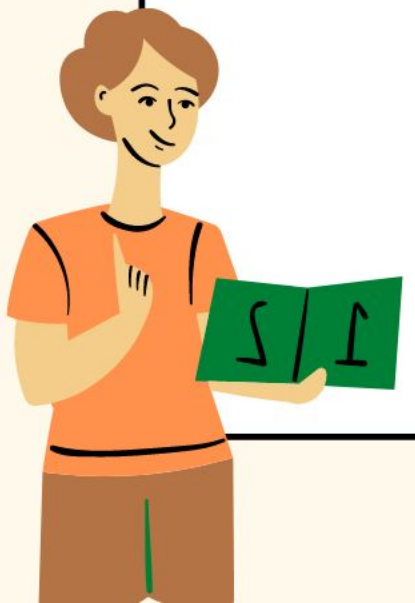

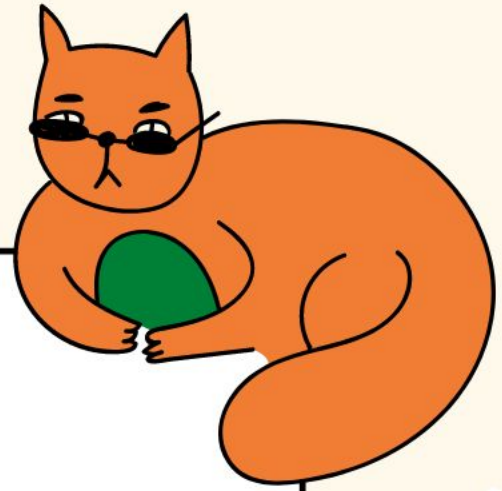

Четверо друзей измеряли длину удава в попугаях. Оказалось, что длина удава - целое число попугаев. Через неделю
друзья стали вспоминать это число. Удав сказал: «Меньше 50»,
Слоненок: «Меньше 45», Мартышка: «Меньше 44» и Попугай
добавил: «Меньше 43». Известно, что ровно двое из них ошиблись.
Найдите длину удава. (Р-Л)

Задача 2

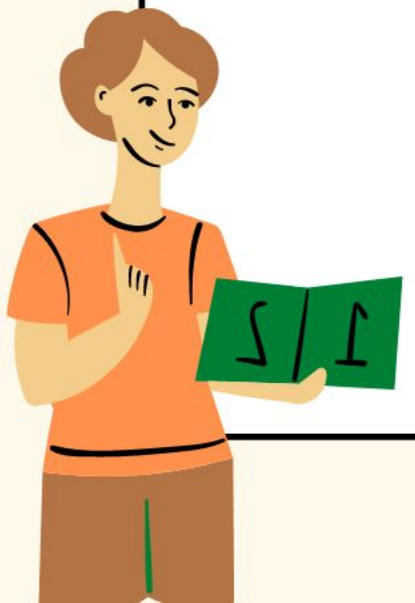

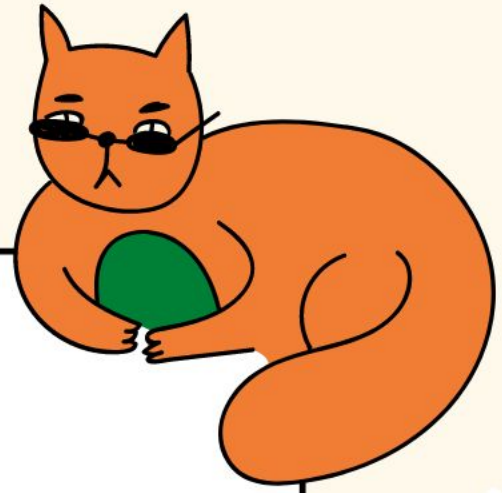

Шахматный турнир проводится по круговой системе. Это
означает, что каждая пара игроков встречается между собой ровно
один раз. В турнире участвуют семь школьников. Известно, что Ваня
сыграл 6 партий, Толя - 5, Леша и Дима - по 3, Семен и Илья - по 2,
Женя - 1 С кем сыграл Леша? (логика)

Задача 3

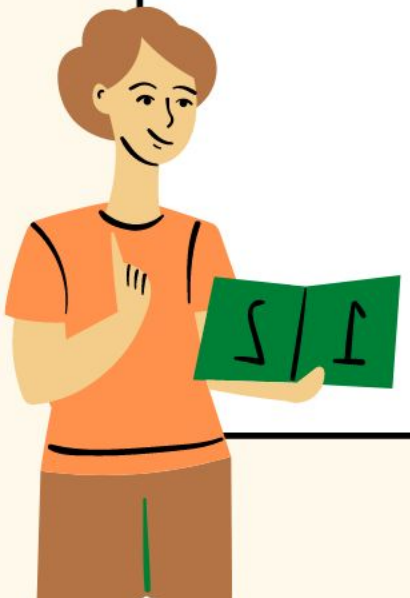

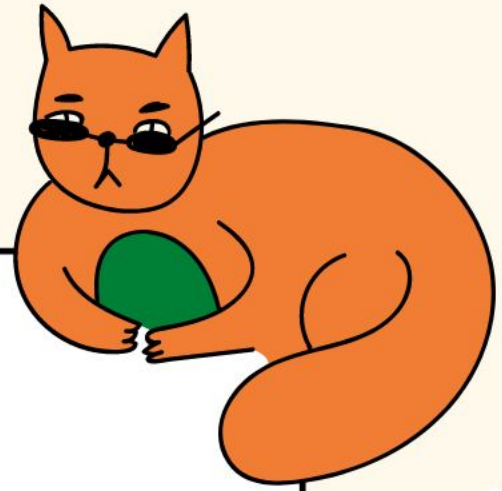

Петя, Дима, Миша, Саша и Илья играют в мафию. Среди них два мафиози, два мирных жителя и комиссар. Мафиози знают только друг друга, комиссар знает все, мирные жители ничего не знают. Мафиози всегда лгут. Комиссар и мирные жители говорят правду. Они сделали следующие заявления:

Петя: Я не знаю, кто Дима.

Дима: Я знаю, кто комиссар.

Миша: Я знаю, кто Петя.

Саша: Я знаю, что Миша - комиссар.

Какая роль у Ильи? (Р-Л)

Задача 4

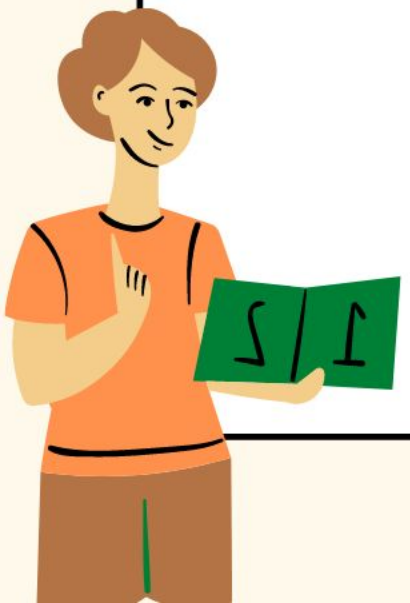

Аня и Белла вместе весят 60 кг, Белла и Василиса - 70 кг, Аня и Василиса - 80 кг. Сколько весят вместе Аня, Белла и
Василиса? (связанные числа)

Задача 5

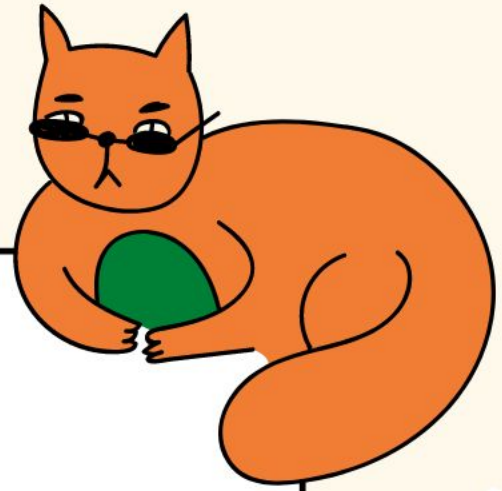

Кувшин уравновешивает графин и стакан; 2 кувшина весят столько же, сколько весят 3 чашки; стакан и чашкауравновешивают графин. Сколько стаканов уравновешивает графин (больше-меньше)

Задача 6

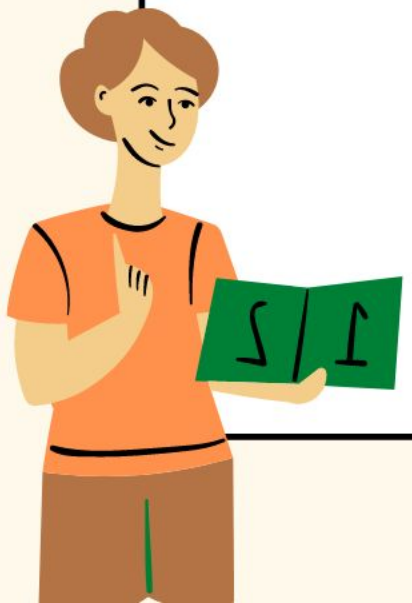

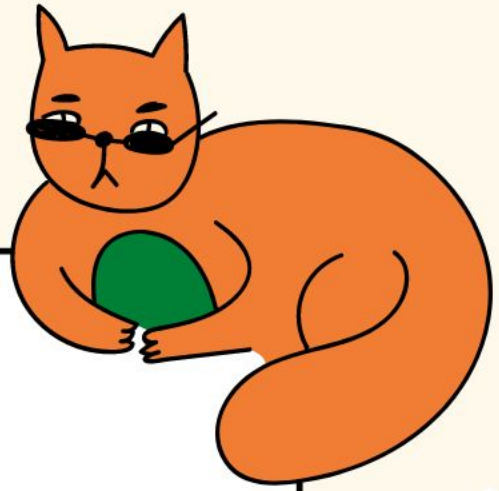

Города A, B и C вместе с соединяющими их прямыми дорогами образуют треугольник. Известно, что прямой путь из A в
B на 200 км короче объезда через C, а прямой путь из A в C на 300
км короче объезда через B. Найдите расстояние между городами B и
C. (связанные числа)

Задача 7

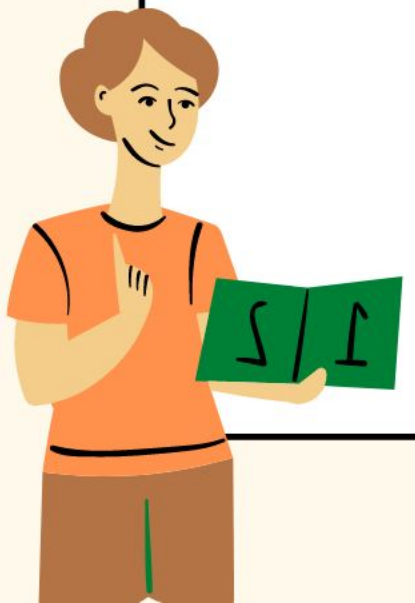

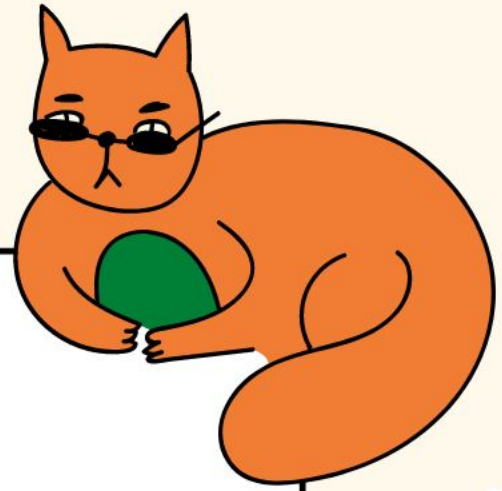

Голодные Малыш и Карлсон съели торт и стали сытыми. Известно, что голодный Карлсон легче сытого Малыша, а сытый Карлсон весит столько же, сколько два голодных Малыша. Что весит больше: торт или голодный Малыш? (больше-меньше)

Задача 8

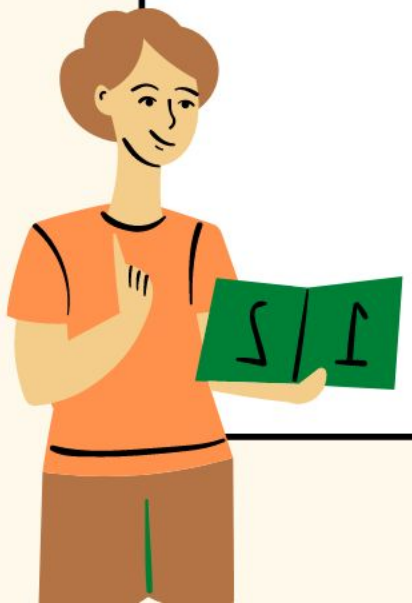

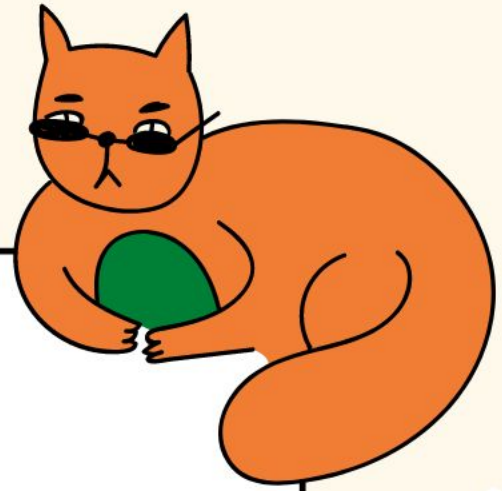

Марина записала дату своего рождения (число, месяц и
год). Потом она умножила число на номер месяца и получила 372
Когда у неё день рождения? Найдите все варианты и докажите, что
других нет (числовые)

Задача 9

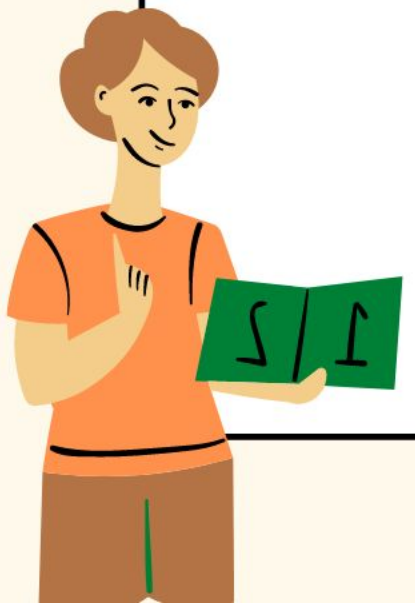

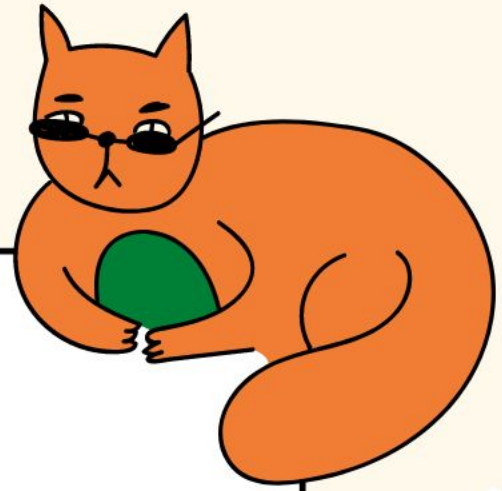

Вася познакомился с четырьмя девочками. Он знает, что
их зовут Аня, Белла, Варя, Галя, но ещё не знает, кого как. Он может
спрашивать у одной девочки, как зовут другую девочку. Вася знает,
что Аня всегда врёт, и про Беллу всегда врут, а в остальных случаях
девочки говорят правду. Сможет ли он выяснить, кто Аня?

Задача 10

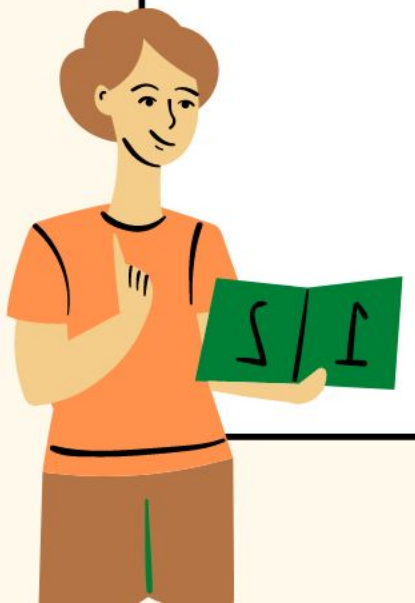

Трех людей - A, B и C - усадили в ряд так, что A видит B и C, B видит только C, а C никого не видит. Затем им показали 5 колпаков - 3 красных и 2 белых, завязали глаза и надели каждому на голову колпак. После этого им развязали глаза и каждого спросили, может ли он определить цвет своего колпака. После того, как A, а затем и B, ответили отрицательно, C понял, какого цвета на нем колпак. Как он рассуждал?