30.11.2012

Высоты треугольника

Урок геометрии в 6 классе
ГБС(К)ОУ № 115 г. Самара
Учитель математики:
Никитенко Ольга Александровна

Цель урока:

- формировать навык построения высоты треугольника

Перпендикуляр к прямой

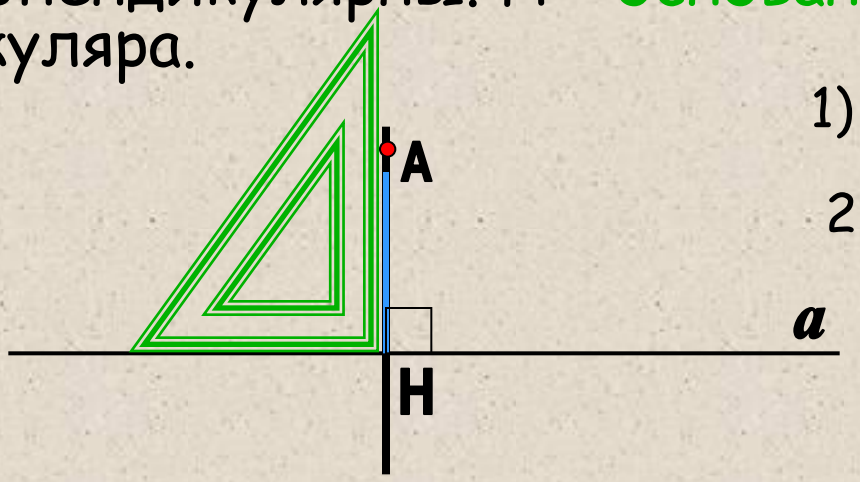

Отрезок AH называется перпендикуляром, проведенным из точки A к прямой a, если прямые AH и a перпендикулярны. H – основание перпендикуляра.

1) $AH \perp a$

2) $A \notin a$, $H \in a$

Теорема. Из точки, не лежащей на прямой, можно провести перпендикуляр к этой прямой, и притом только один.

Высоты треугольника

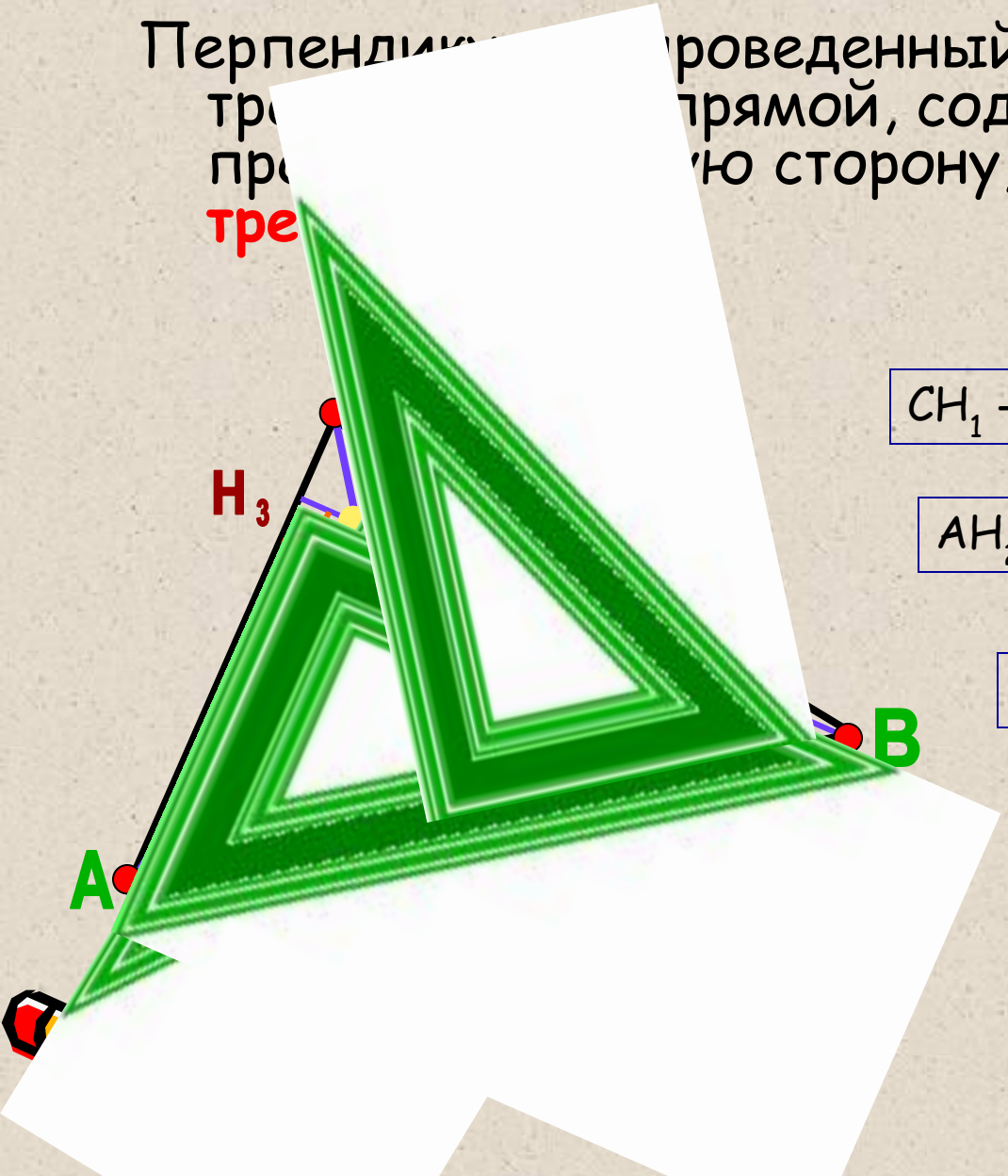

Перпенди[illegible]роведенный из вершины тр[illegible]прямой, содержащей пр[illegible]ю сторону, называется **высотой тре**[illegible]

CH_1 - высота ⟺ $CH_1 \perp AB$

AH_2 - высота ⟺ $AH_2 \perp BC$

BH_3 - высота ⟺ $BH_3 \perp AC$

Проведите высоты в прямоугольном треугольнике

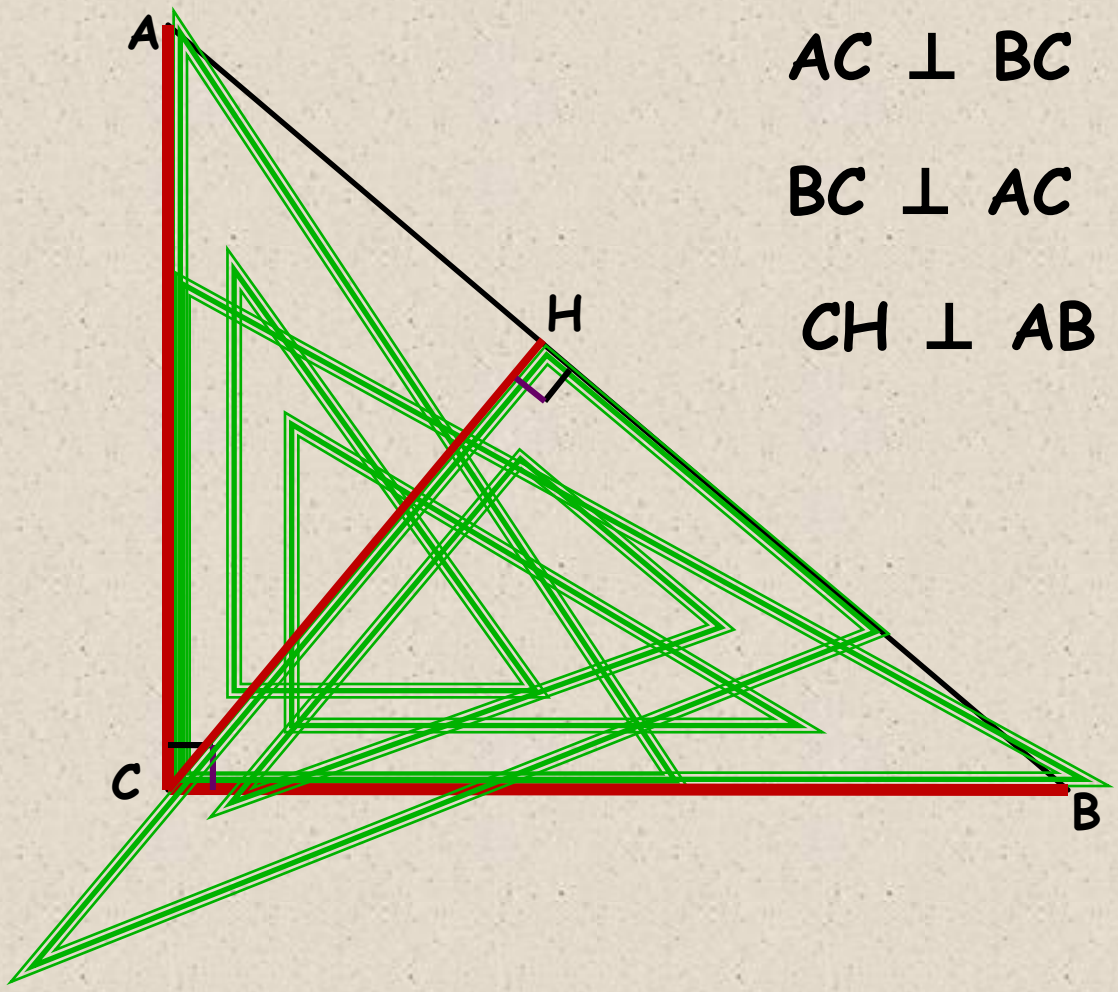

$AC \perp BC$

$BC \perp AC$

$CH \perp AB$

Проведите высоты в тупоугольном треугольнике

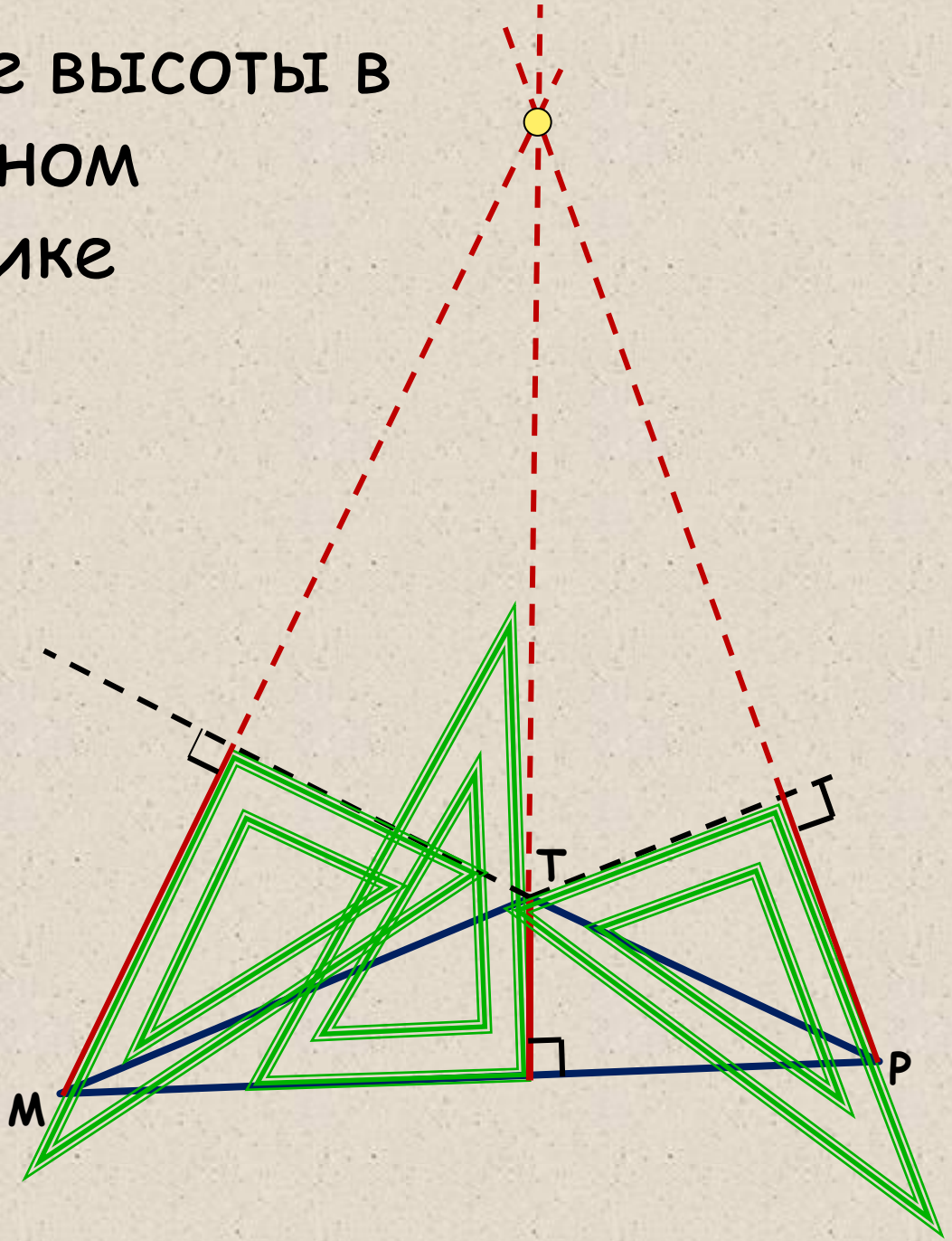

Вопросы для повторения

- Какой отрезок называется перпендикуляром, проведенным из данной точки к данной прямой?
- Какой отрезок называется высотой треугольника?
- Сколько высот имеет треугольник?

Спасибо за внимание