Географические координаты

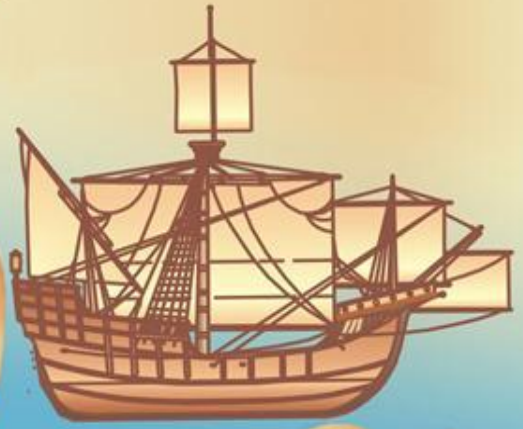

Черепнева О.Н. Учитель географии
МБОУ ООШ №16.

Вопросы

Что такое географическая широта?

Что такое географическая долгота?

Какая бывает широта по отношению к экватору?

Чтобы кругосветное путешествие было короче, вы должны двигаться по 20^0 с.ш. или 50^0 ю.ш.?

Какой меридиан является продолжением нулевого?

Тест

1. Какую широту имеет северный полюс?

а) 90^0 с.ш. б) 0^0 ш. в) 90^0 ю.ш.

2. Какую широту имеет экватор?

а) 90^0 с.ш. б) 0^0 ш. в) 90^0 ю.ш. г) 30^0 с.ш.

3. Нулевой меридиан проходит через:

а) Париж б) Лондон в) Берлин г) Москву

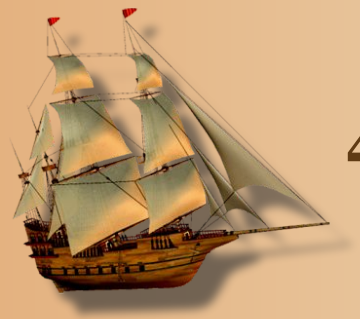

4. Продолжением меридиана 30^0 в.д. является:

а) 30^0з.д. б) 60^0з.д. в) 70^0з.д. г) 150^0з.д.

5. Может ли быть широта 95^0с.ш.?

а) да б) нет

6. Для определения какого места на Земле нужно знать только широту?

а) экватор б) Южный полюс

в) Северный полюс г)нулевой меридиан

7. Может ли быть долгота 95^0в.д.?

а) да б) нет

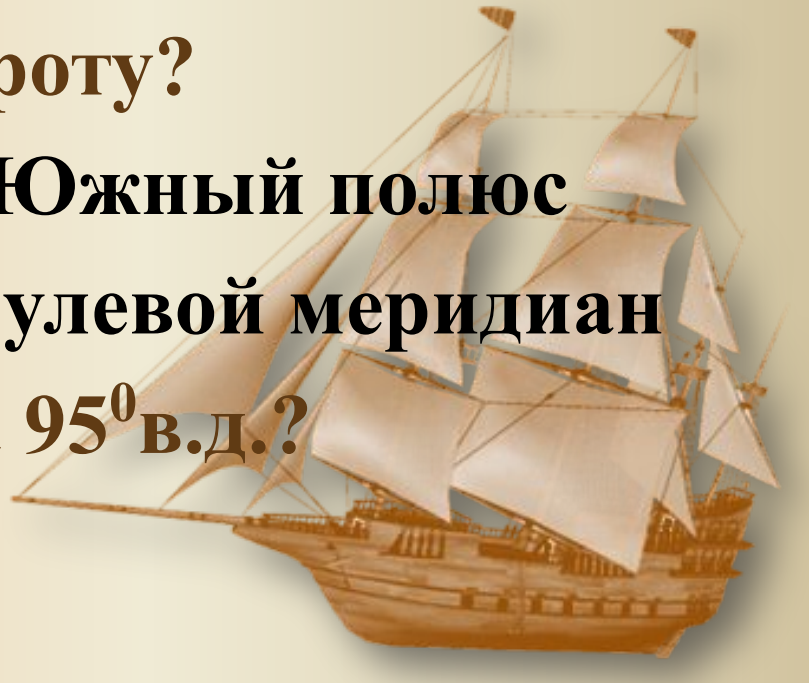

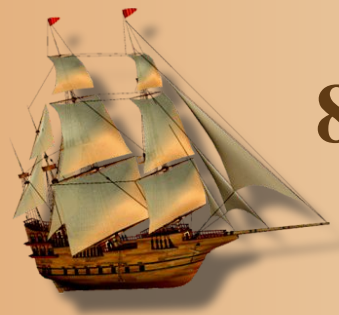

8. Какое кругосветное путешествие короче?

а) по экватору б) 50^0с.ш. в) 10^0с.ш. г) 70^0ю.ш.

9. Найдите соответствие географический объект – географические координаты:

а) 30^0с.ш. 30^0в.д. б) 69^0ю.ш. 91^0з.д. в)56^0с.ш. 38^0в.д.

1. г.Москва 2. о. Петра 3. Каир

10.

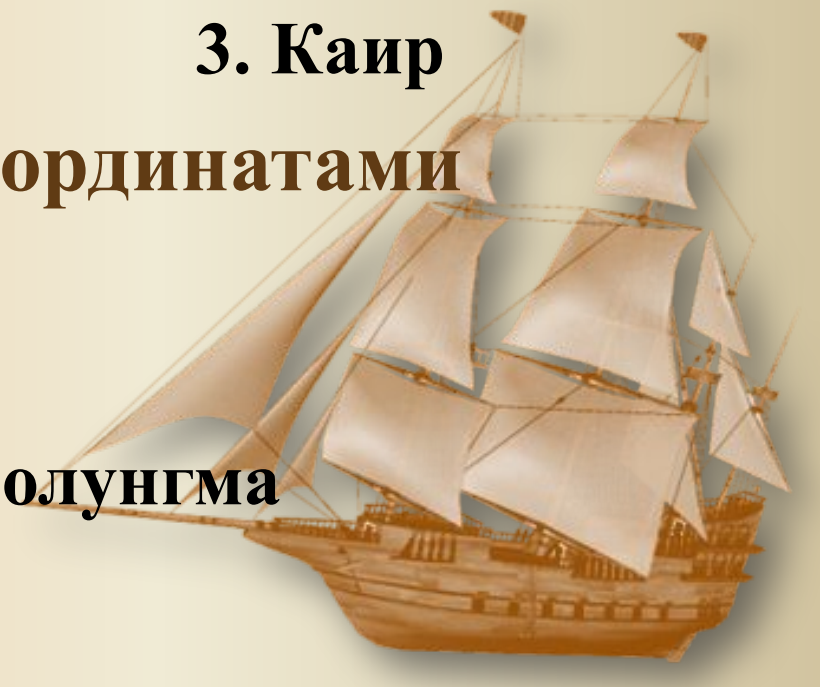

Где находится точка с координатами 0^0ш. 0^0д.?

а) Лондон б) Тихий океан

в) Гвинейский залив г) Джомолунгма

Ответы

1- а; **2** - б; **3** - б; **4** - г;

5 - б; **6** - г; **7** - а; **8** - г;

9 - а3, б2, в1; **10** - в

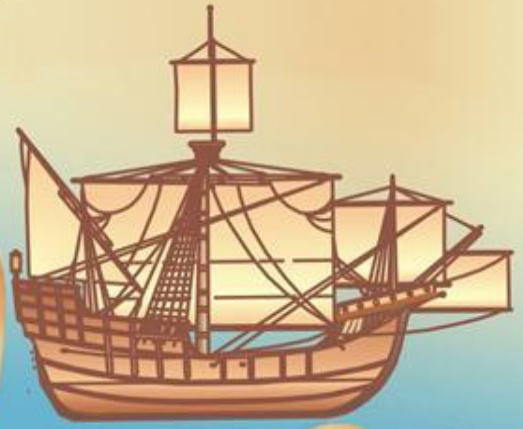

Лондон

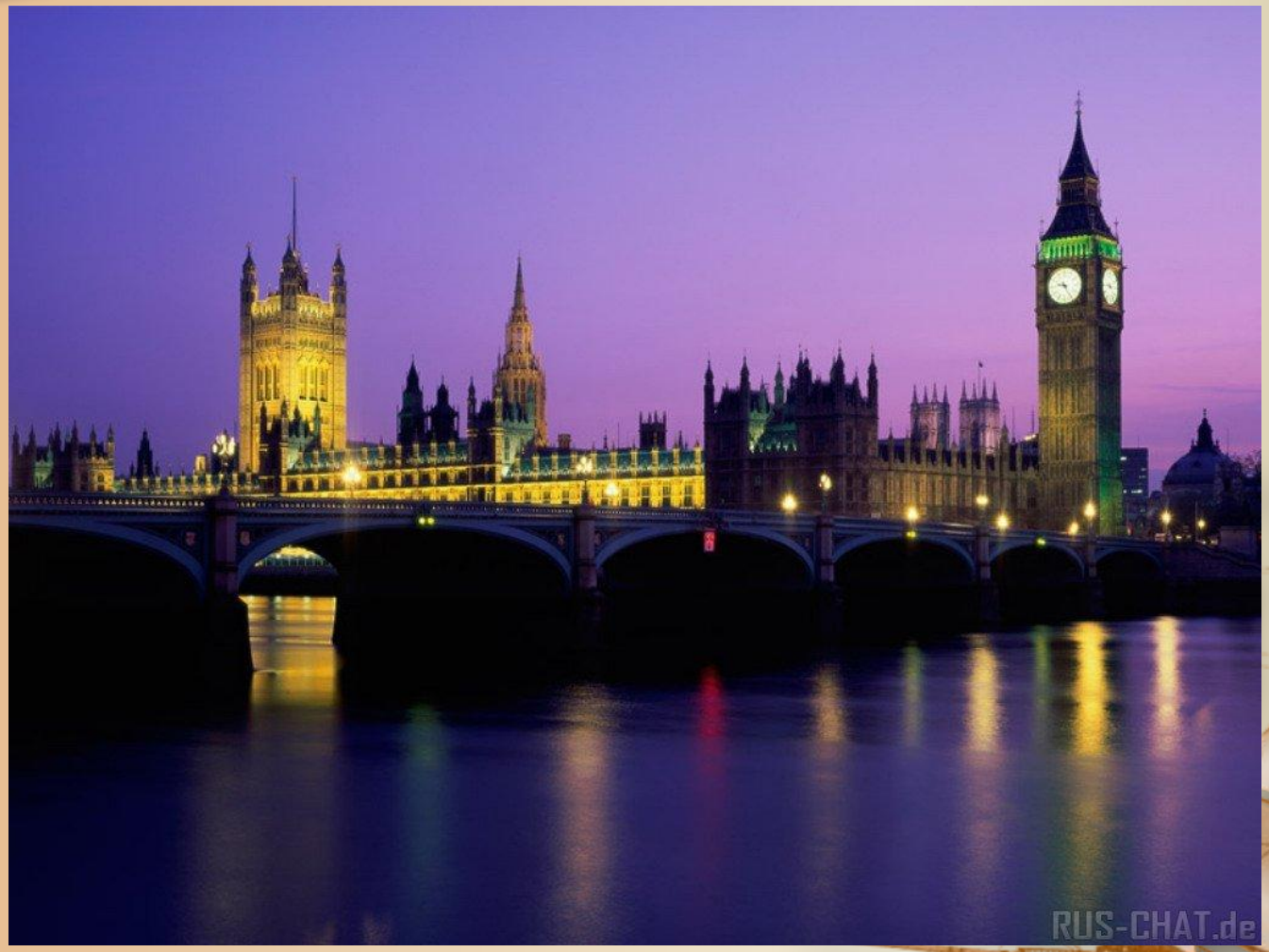

52º с.ш., 0ºд.

35° с.ш., 5° з.д.

Гибралтарский пролив

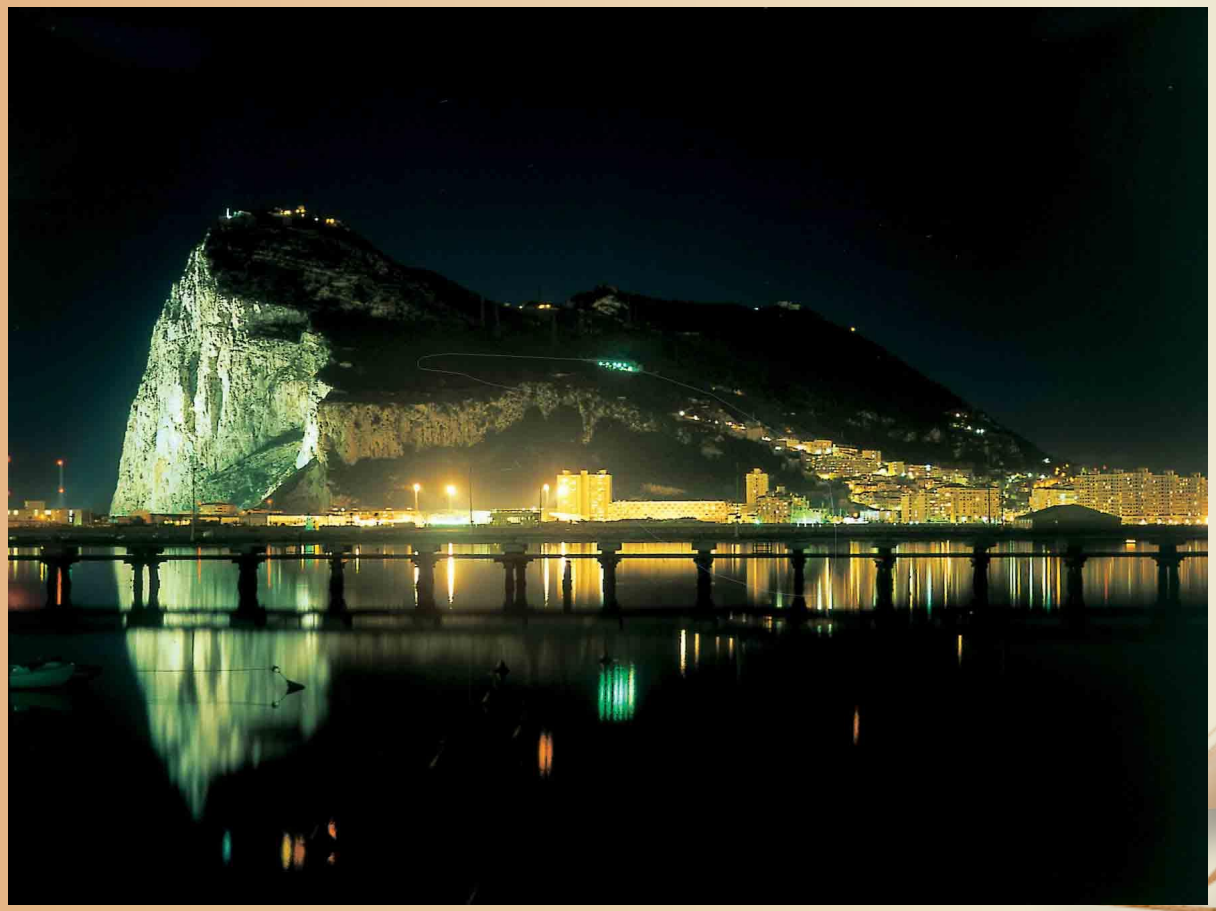

Вулкан Везувий

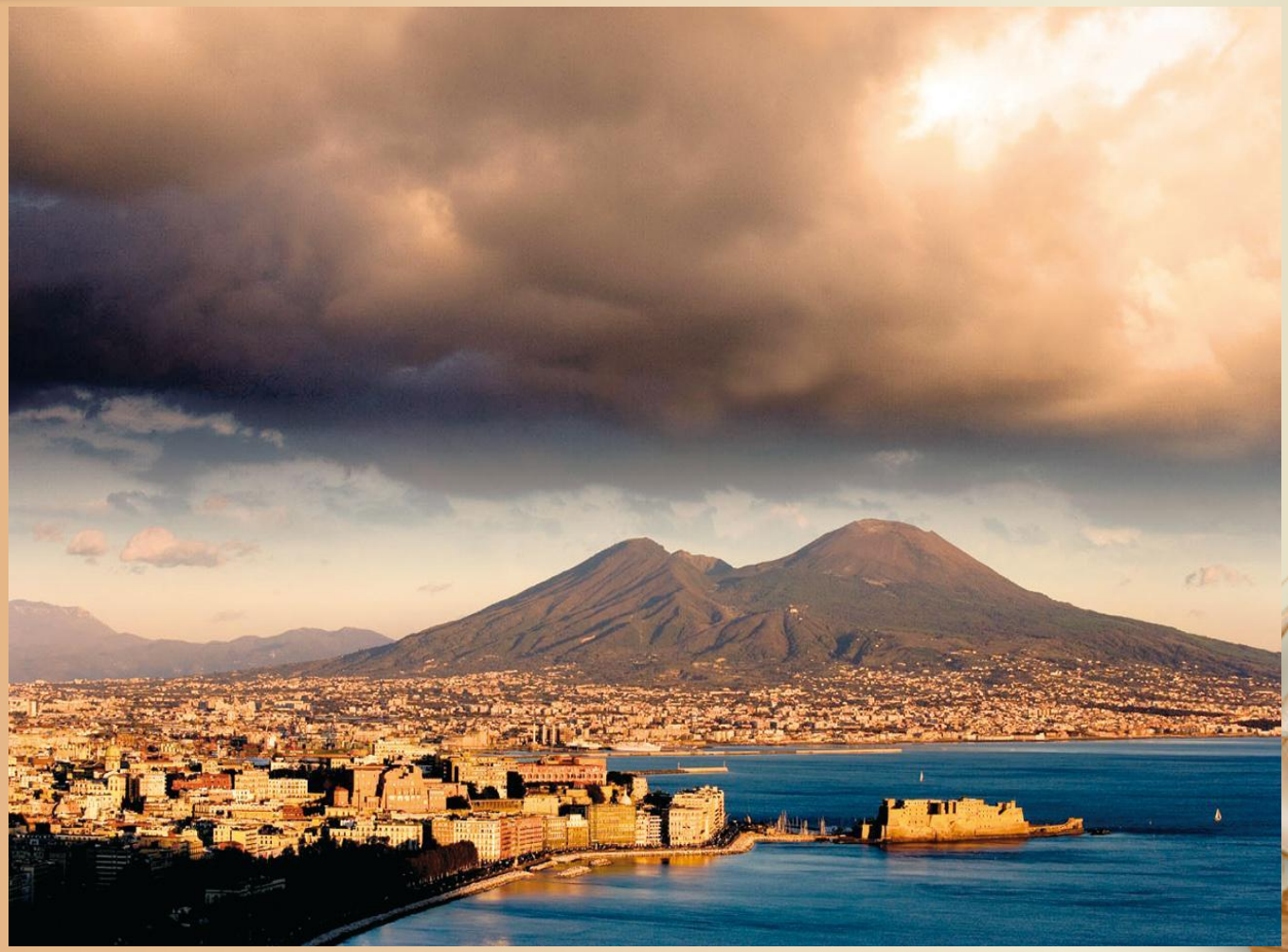

40º с.ш., 16º в.

Африканцы называют эту гору «Горой божества холода». Определите её, если координаты горы 3º ю.ш., 38º в.д.

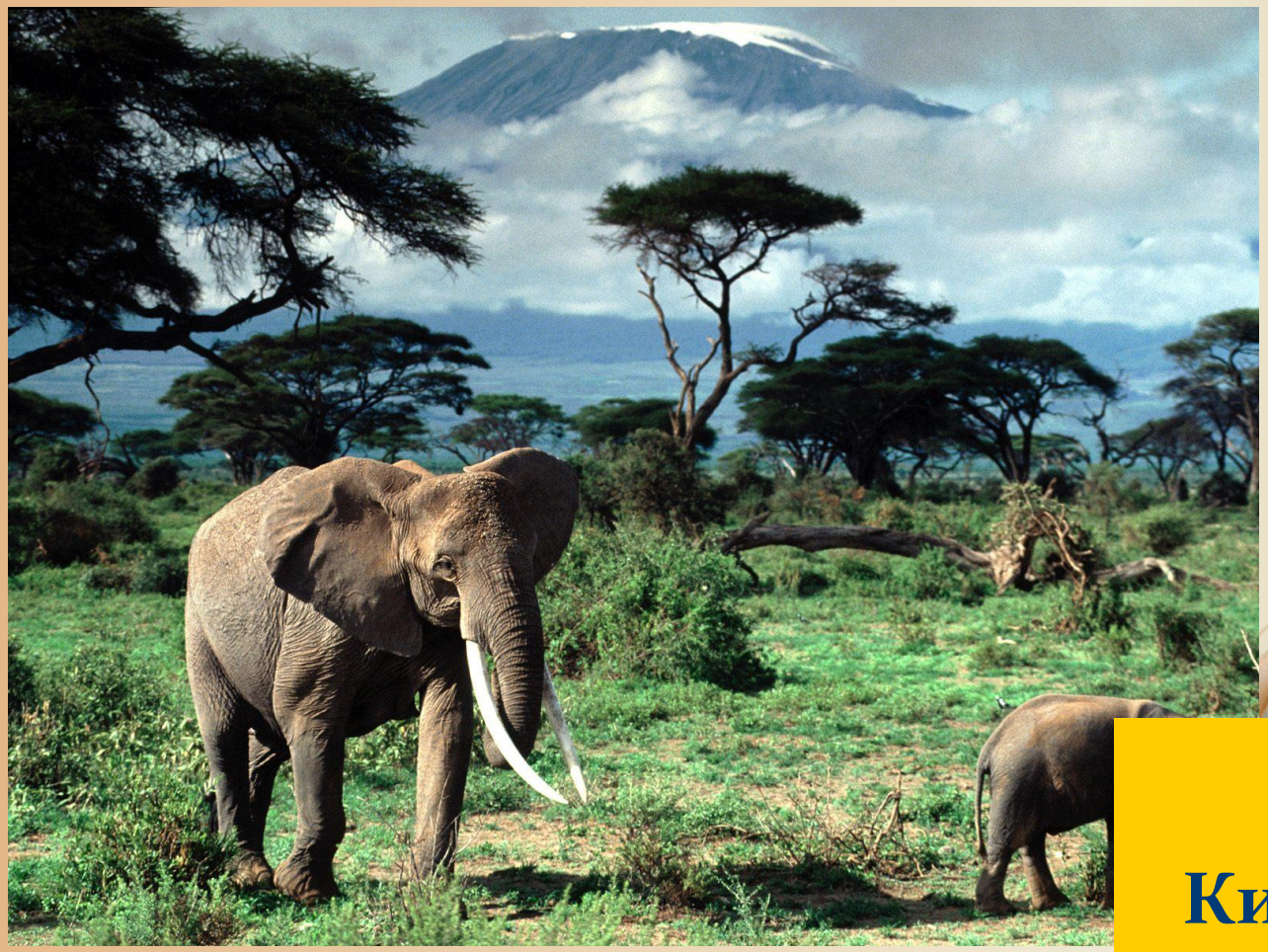

Вулкан Килиманджаро

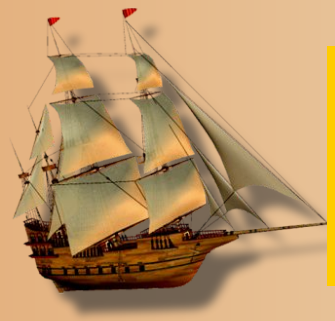

В 1896 г. английский путешественник Давид Ливингстон совершил замечательное открытие в точке 18º ю.ш., 26º в.д.

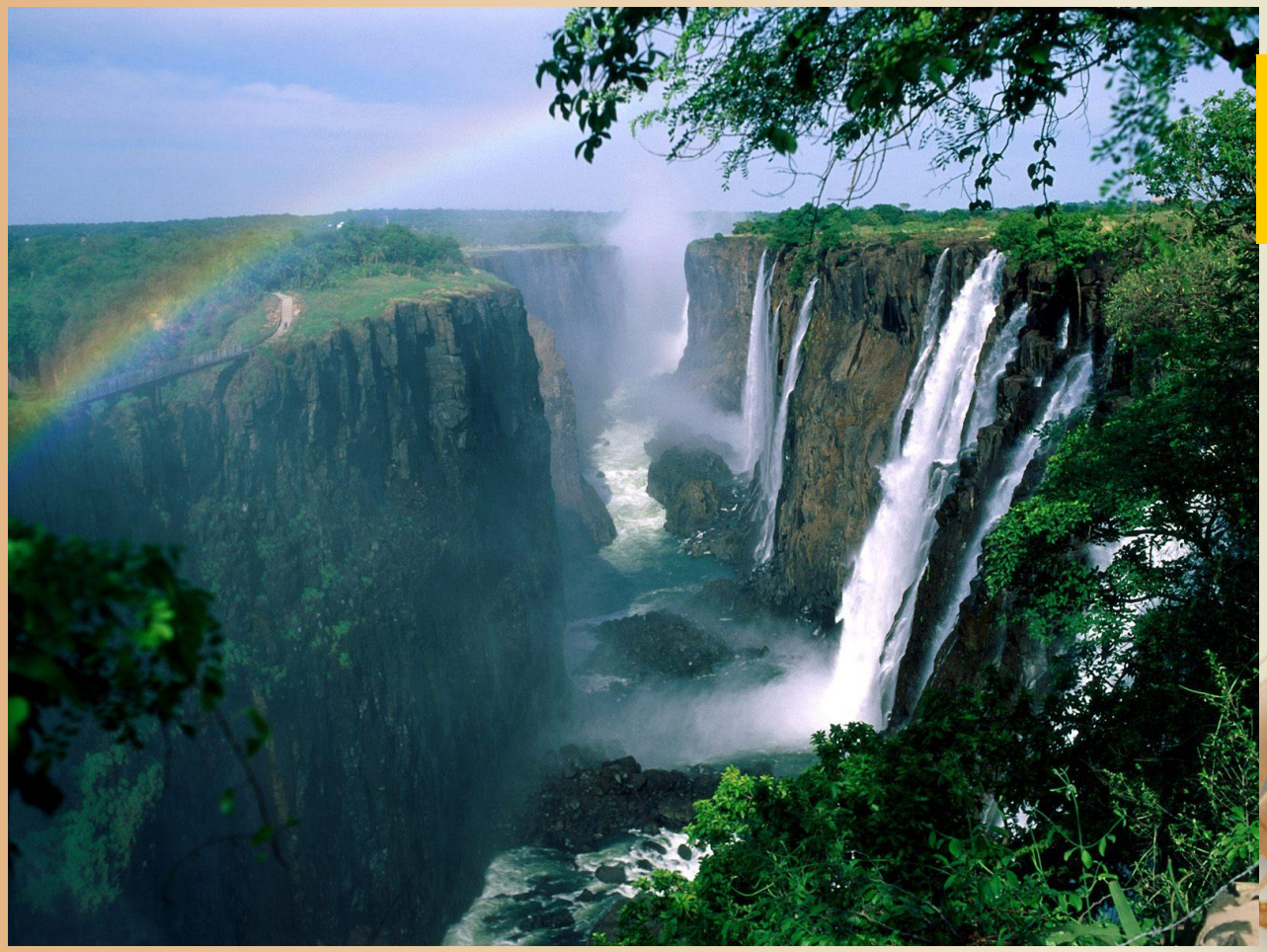

Водопад Виктория

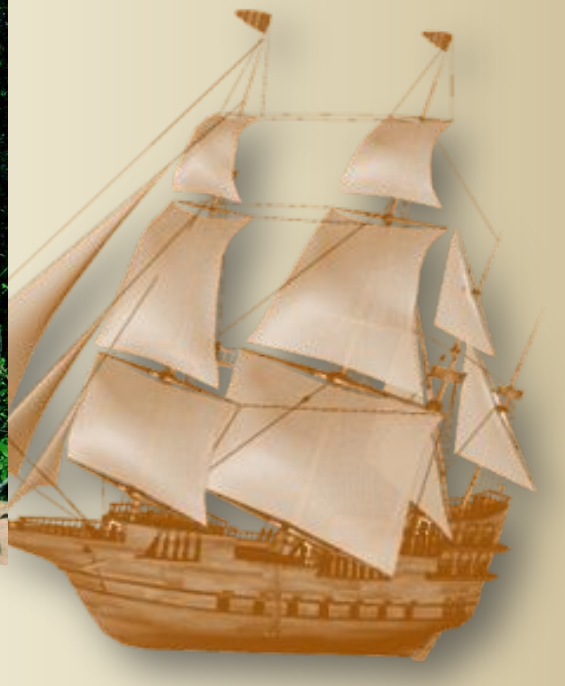

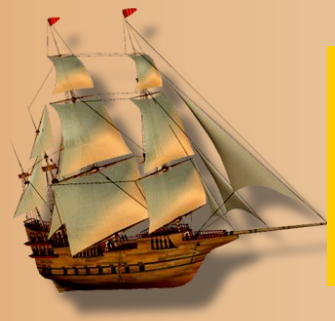

Американец Роберт Пири был первым в этой точке земного шара (90º с.ш.), а норвежец Руаль Амундсен в этой (90ºю.ш.)

Северный и южный полюс

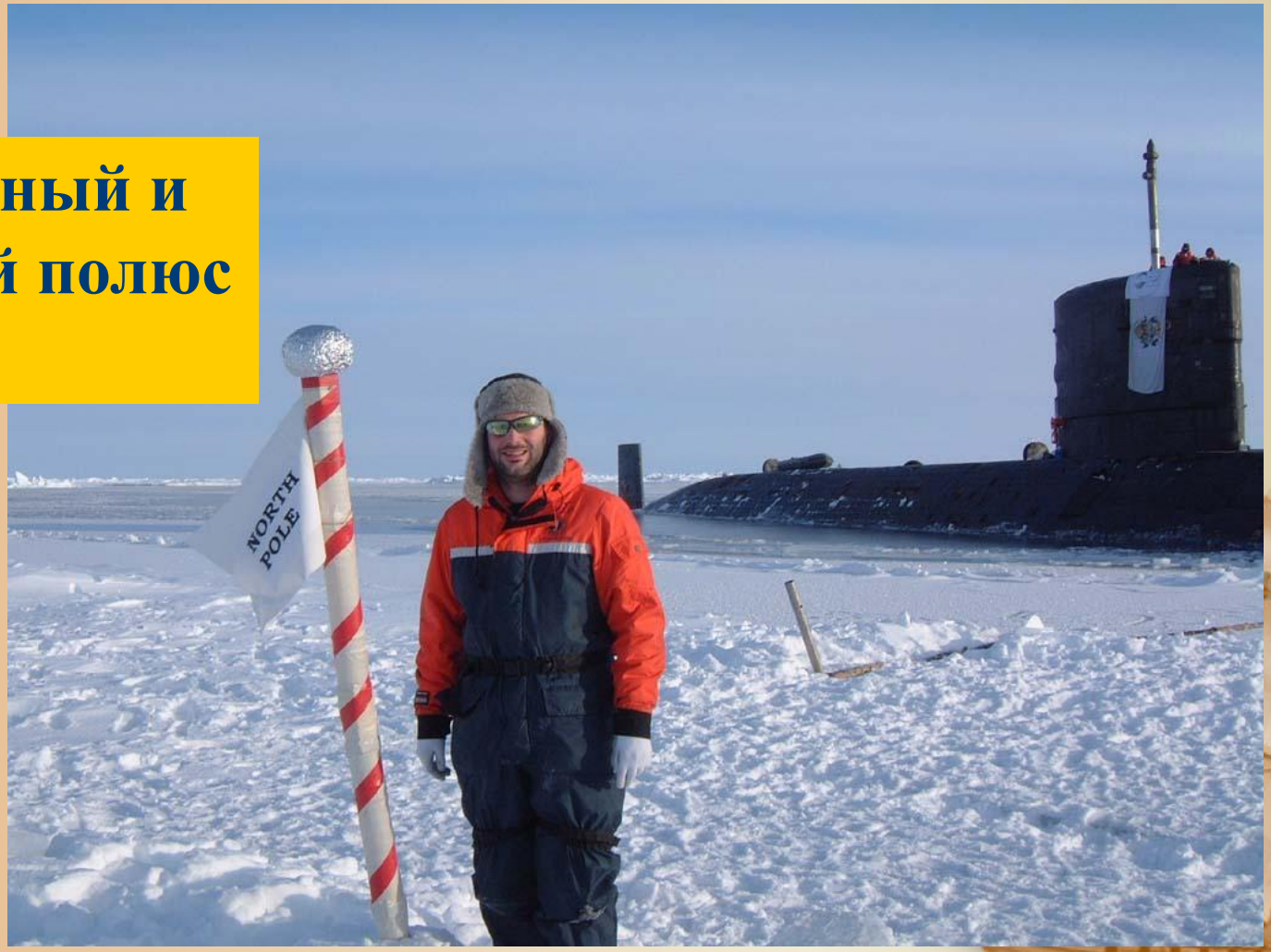

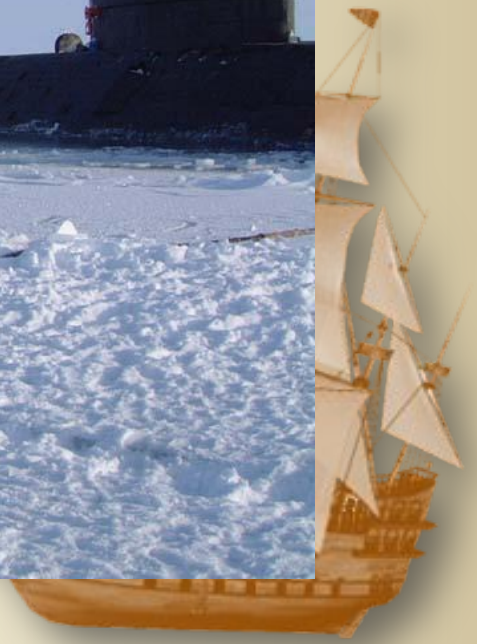

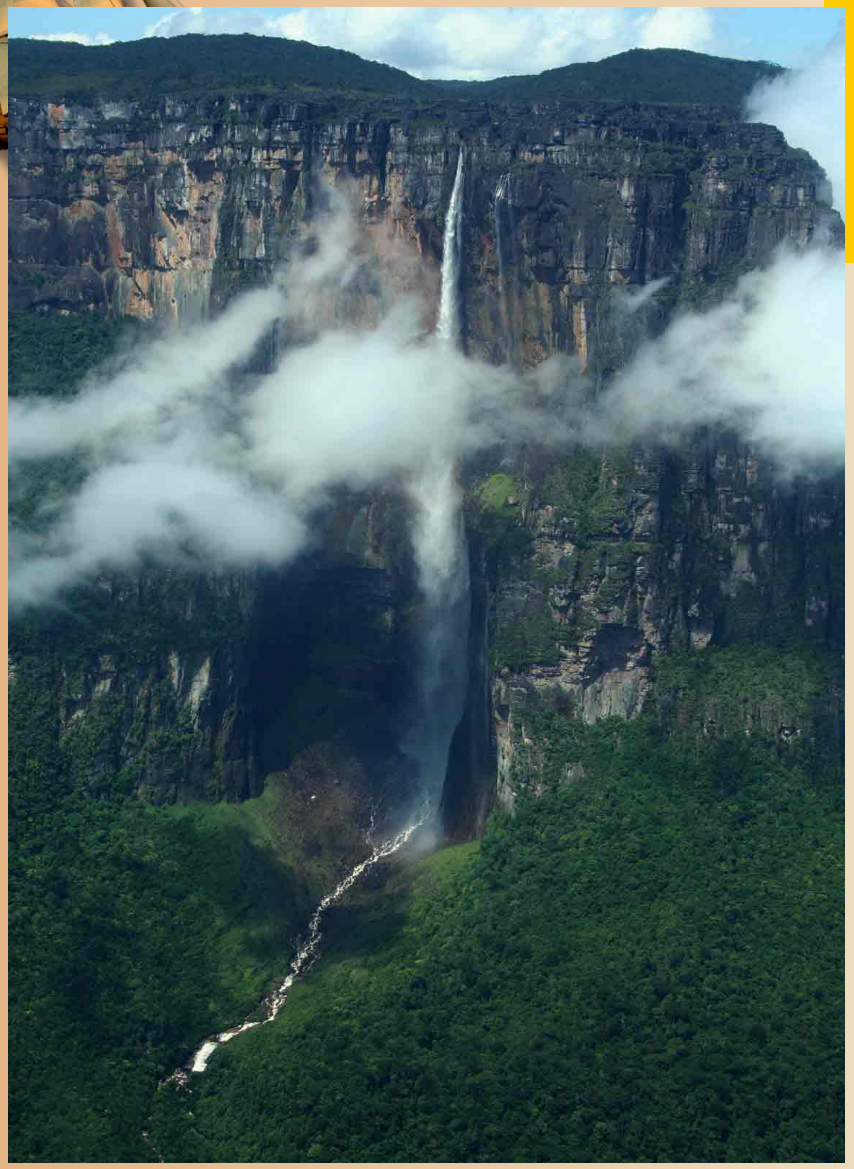

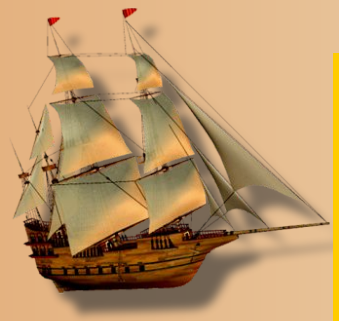

Самый высокий водопад в мире. Его координаты 5º с.ш, 63º з. д.

Водопад Анхель

Этот остров имеет несколько названий – Рапа-Нуи, Вайгу, но чаще его обозначают под другим названием. Каким? Координаты острова 27º ю.ш., 109º з.д.

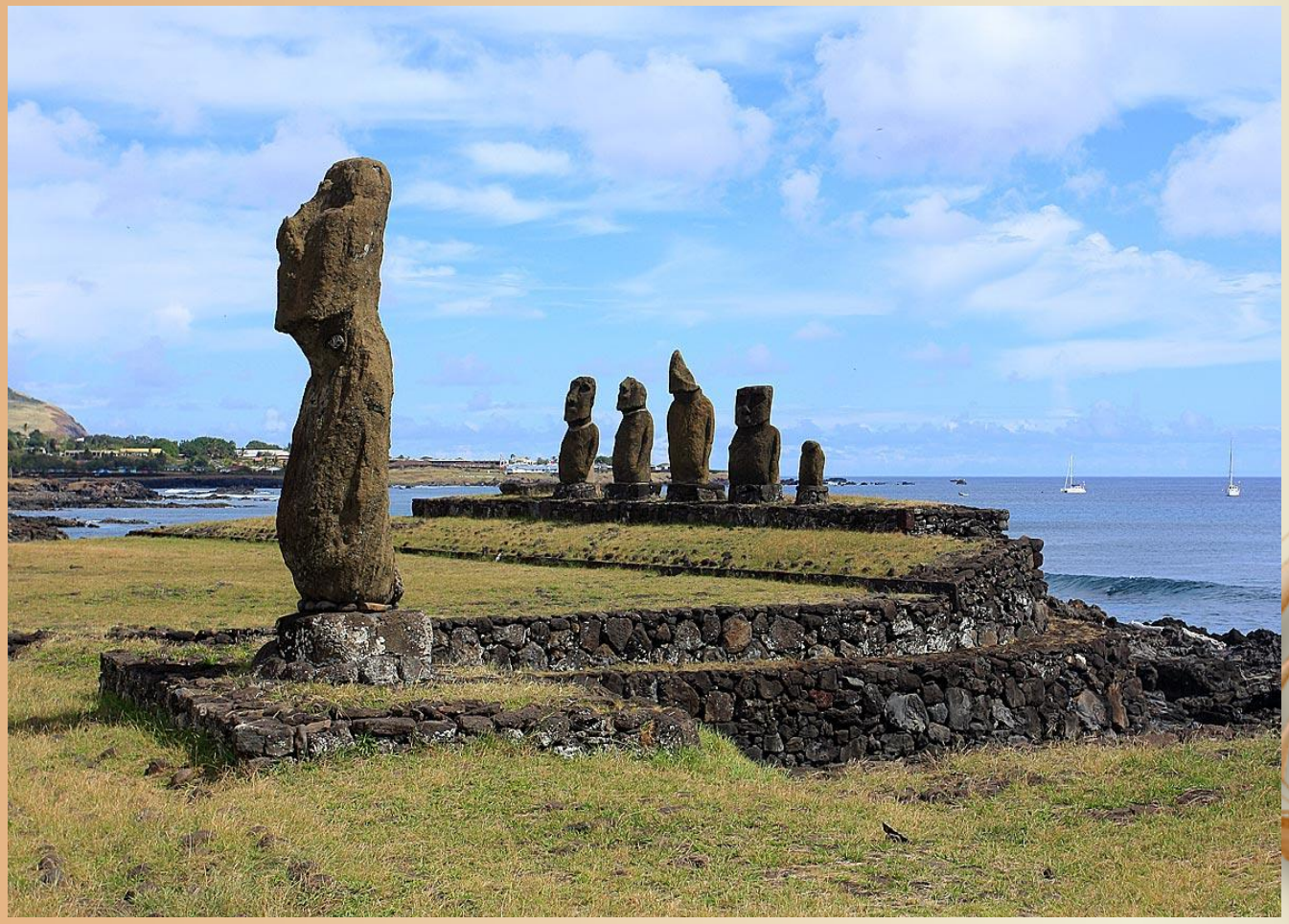

О. Пасхи

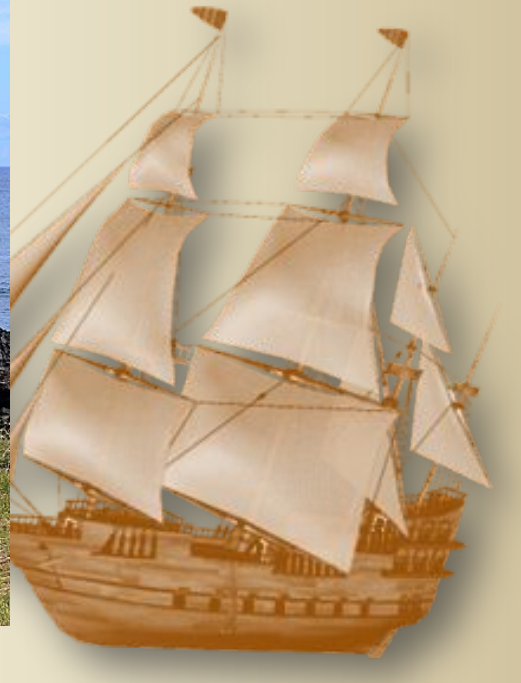

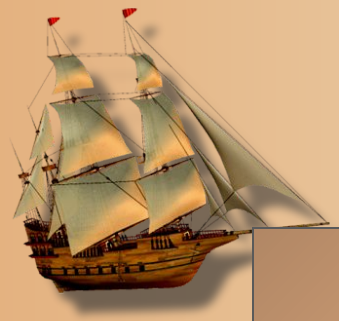

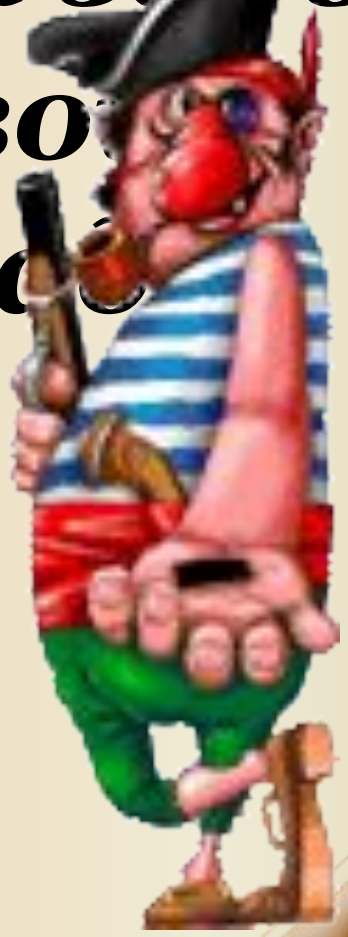

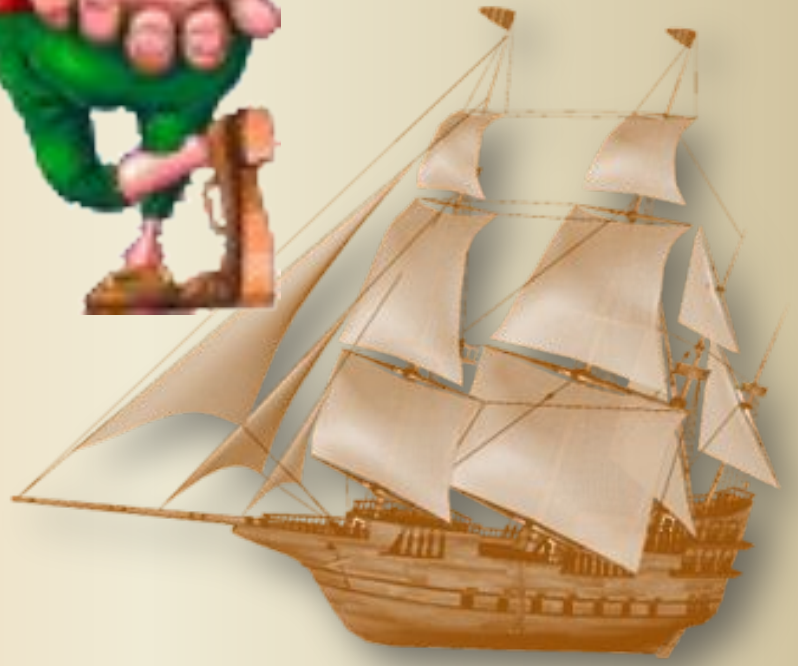

пират зарыл свой клад

Где пират зарыл свой клад?

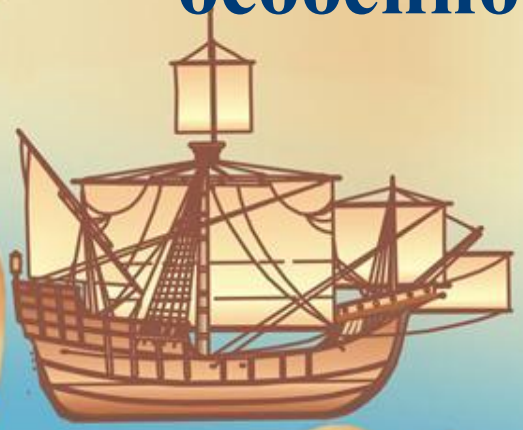

Для чего необходимо уметь определять географические координаты?

- **Людям каких профессий это умение особенно необходимо?**

Домашнее задание

- § 13 пункт 3
- Задание №4

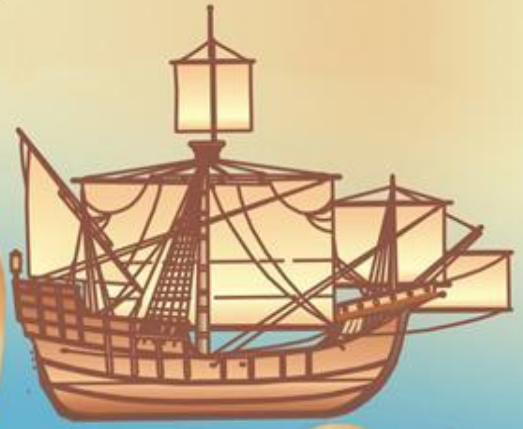

стр. 34